CarGeek.Live

بسم الله الرحمن الرحیم

اَللّٰهُمَّ صَلِّ عَلیٰ مُحَمَّدٍ وَ آلِ مُحَمَّدٍ وَ عَجِّلْ فَرَجَهُمْ

دانش فنی پایه

رشتهٔ الکترونیک

گروه برق و رایانه

شاخهٔ فنی و حرفه‌ای

پایهٔ دهم دورهٔ دوم متوسطه

CarGeek.Live

CarGeek.Live

وزارت آموزش و پرورش
سازمان پژوهش و برنامه‌ریزی آموزشی

نام کتاب: دانش فنی پایه (رشتهٔ الکترونیک) ـ ۲۱۰۲۷۵

پدیدآورنده: سازمان پژوهش و برنامه‌ریزی آموزشی

مدیریت برنامه‌ریزی درسی و تألیف: دفتر تألیف کتاب‌های درسی فنی و حرفه‌ای وکاردانش

شناسه افزوده برنامه‌ریزی وتألیف: سیدمحمود صموتی، رسول ملک محمد، شهرام نصیری سوادکوهی، مهین ظریفیان جولایی، فرشته داودی لعل‌آبادی، سهیلا ذوالفقاری و محمود شبانی (اعضای شورای برنامه‌ریزی) سید محمود صموتی، شهرام نصیری سواد کوهی، مهین ظریفیان جولایی (اعضای گروه تألیف) ـ رسول ملک‌محمد (ویراستار فنی)

مدیریت آماده‌سازی هنری: ادارهٔ کلّ نظارت بر نشر و توزیع مواد آموزشی

شناسه افزوده آماده‌سازی: مجید ذاکری یونسی (مدیر هنری)ـ صبا کاظمی (طراح جلد)ـ مجتبی احمدی (صفحه‌آرا) ـ گروه مؤلفین (رسام)

نشانی سازمان: تهران: خیابان ایرانشهر شمالی ـ ساختمان شمارهٔ ۴ آموزش و پرورش (شهیدموسوی)
تلفن: ۹ـ۸۸۸۳۱۱۶۱، دورنگار: ۸۸۳۰۹۲۶۶ ، کد پستی: ۱۵۸۴۷۴۷۳۵۹
وب سایت: www.chap.sch.ir و www.irtextbook.ir

ناشر : شرکت چاپ و نشر کتاب‌های درسی ایران: تهران ـ کیلومتر ۱۷ جادهٔ مخصوص کرج ـ خیابان ۶۱ (دارو پخش) تلفن :۵ ـ ۴۴۹۸۵۱۶۱، دورنگار: ۴۴۹۸۵۱۶۰،
صندوق پستی: ۱۳۹ـ ۳۷۵۱۵

چاپخانه: شرکت چاپ ونشر کتاب های درسی ایران «سهامی خاص»

سال انتشار و نوبت چاپ: چاپ پنجم ۱۳۹۹

کلیه حقوق مادی و معنوی این کتاب متعلق به سازمان پژوهش و برنامه‌ریزی آموزشی وزارت آموزش و پرورش است و هرگونه استفاده از کتاب و اجزای آن به‌صورت چاپی و الکترونیکی و ارائه در پایگاه‌های مجازی، نمایش، اقتباس، تلخیص، تبدیل، ترجمه، عکس‌برداری، نقاشی، تهیه فیلم و تکثیر به هر شکل و نوع بدون کسب مجوز از این سازمان ممنوع است و متخلفان تحت پیگرد قانونی قرار می‌گیرند.

ISBN 978 – 964 – 05 – 2579–1 شابک ۱- ۲۵۷۹ – ۰۵ – ۹۶۴ – ۹۷۸

CarGeek.Live

CarGeek.Live

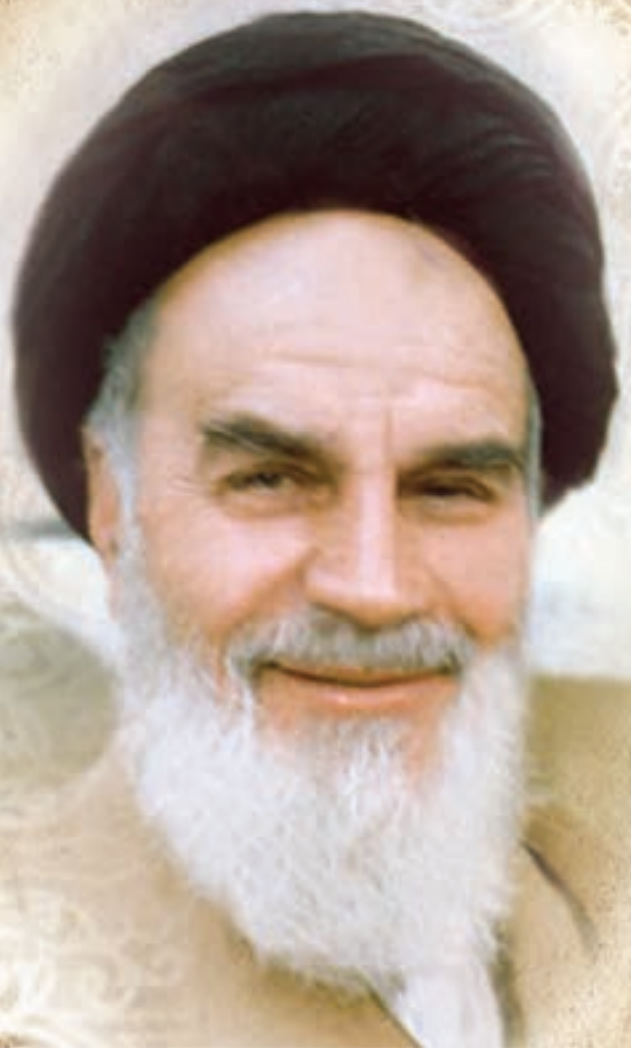

ما باید زحمت بکشیم تا در همهٔ جناح‌ها خودکفا باشیم. امکان ندارد که استقلال به‌دست بیاید، قبل از اینکه استقلال اقتصادی داشته باشیم. اگر ما بنا باشد که در اقتصاد احتیاج داشته باشیم، در چیزهای دیگر هم وابسته خواهیم شد و همین‌طور اگر در فرهنگ، ما وابستگی داشته باشیم، در اساس مسائل وابستگی پیدا می‌کنیم.

امام خمینی «قُدِّسَ سِرُّهُ»

CarGeek.Live

CarGeek.Live

فهرست

پودمان اوّل ـ مبانی الکتریسیته ۹

کلیات ۹

واحدیادگیری ۱: تاریخچه و معرفی دانشمندان ۱۰

۱ـ۱ـ تاریخچه ۱۰

واحدیادگیری ۲: ضرورت‌ها و نکات مرتبط با آموزش رشته ۱۲

۱ـ۲ـ ضرورت آموزش رشتهٔ الکترونیک ۱۲

۲ـ۲ـ الهام از طبیعت ۱۲

۳ـ۲ـ مشاغل، توصیف شغلی و وظایف شاغلین ۱۳

۴ـ۲ـ توجه به محیط‌زیست ۱۳

۵ـ۲ـ روش‌های استفاده مجدد از ضایعات ۱۶

۶ـ۲ـ شایستگی‌های غیرفنی و بهداشت و ایمنی ۱۶

۷ـ۲ـ محتوای کتاب دانش فنی ۱۶

کمیت‌ها و مفاهیم الکتریکی ۲۱

واحدیادگیری ۳: کمیت‌ها و یکاها (واحدها) ۲۲

۱ـ۳ـ استاندارد و یکاها ۲۲

۲ـ۳ـ یکاهای بین‌المللی استاندارد ۲۲

۳ـ۳ـ تبدیل یکاها (واحدها) ۲۵

۴ـ۳ـ روش تبدیل یکاها (واحدها) ۲۷

واحد یادگیری ۴: قوانین الکتریسیته ۳۰

۱ـ۴ـ مدار الکتریکی ۳۰

۲ـ۴ـ قانون اهم ۳۰

۳ـ۴ـ یادآوری اتصال سری مقاومت اهمی ۳۲

۴ـ۴ـ جریان، ولتاژ، و مقاومت معادل در مدار سری ۳۳

۵ـ۴ـ اثبات مقاومت معادل در مدار سری ۳۳

۶ـ۴ـ تقسیم ولتاژ بین دو مقاومت سری ۳۴

۷ـ۴ـ کاربرد بستن مقاومت‌ها به صورت سری ۳۵

۸ـ۴ـ رئوستا و پتانسیومتر ۳۶

۹ـ۴ـ کاربرد مقاومت‌های متغیر ۳۸

۱۰ـ۴ـ اتصال مقاومت‌ها به‌طور موازی ۳۹

۱۱ـ۴ـ ولتاژها در مدار موازی ۳۹

۱۲ـ۴ـ جریان در مدار موازی ۳۹

۱۳ـ۴ـ مقاومت در مدار موازی ۴۰

پودمان دوم ـ مدارهای الکتریکی DC ۴۵

واحد یادگیری ۵: مدارهای "سری ـ موازی" و ترکیبی ۴۶

۱ـ۵ـ مدارهای ترکیبی (سری ـ موازی) ۴۶

واحد یادگیری ۶: قوانین حاکم بر مدارهای الکتریکی ۵۱

۱ـ۶ـ قوانین کیرشهف ۵۱

۲ـ۶ـ قانون ولتاژها (KVL) ۵۳

۳ـ۶ـ قانون جریان‌ها (KCL) ۵۴

واحد یادگیری ۷: پیل و باتری ۶۰

۱ـ۷ـ تعریف پیل و باتری ۶۰

۲ـ۷ـ اتصال پیل‌ها ۶۱

۳ـ۷ـ مقاومت داخلی پیل‌ها (باتری) ۶۳

۴ـ۷ـ اتصال متقابل پیل‌ها ۶۵

واحد یادگیری ۸: سلف و خازن در جریان مستقیم ۶۷

۱ـ۸ـ ذرات و میدان‌های مغناطیسی ۶۷

CarGeek.Live

CarGeek.Live

۲ـ۸ـ روش‌های به وجود آوردن خاصیت مغناطیسی آهن‌ربا (آهن‌ربای مصنوعی) ۶۹
۳ـ۸ـ روش‌های از بین بردن خاصیت مغناطیسی آهن‌ربا ۷۰
۴ـ۸ـ پوشش مغناطیسی ۷۰
۵ـ۸ـ میدان مغناطیسی ۷۱
۶ـ۸ـ میدان مغناطیسی ناشی از سیم حامل جریان ۷۱
۷ـ۸ـ اثر الکترومغناطیسی در پیچه ۷۳
۸ـ۸ـ ژنراتور ساده ۷۵
۹ـ۸ـ میدان مغناطیسی حاصل از یک جریان مستقیم و متناوب ۷۶
۱۰ـ۸ـ خودالقائی ۷۷
۱۱ـ۸ـ مقدار نیروی محرکه خودالقاء ۷۸
۱۲ـ۸ـ جهت نیروی محرکه خودالقاء ۷۸
۱۳ـ۸ـ قانون لنز ۷۹
۱۴ـ۸ـ اندوکتانس یا ضریب خودالقاء ۷۹
۱۵ـ۸ـ عوامل مؤثر در ضریب خودالقاء یا (اندوکتانس) ۸۰
۱۶ـ۸ـ ثابت زمانی ۸۱
۱۷ـ۸ـ خازن ۸۳
۱۸ـ۸ـ میدان الکتریکی ۸۳
۱۹ـ۸ـ شارژ خازن با ولتاژ DC ۸۳
۲۰ـ۸ـ دشارژ (تخلیه) خازن ۸۴
۲۱ـ۸ـ ظرفیت خازن ۸۴
۲۲ـ۸ـ عوامل مؤثر بر ظرفیت خازن ۸۵
۲۳ـ۸ـ نشت در خازن‌ها ۸۶
۲۴ـ۸ـ ثابت‌زمانی خازن ۸۶
۲۵ـ۸ـ انرژی ذخیره‌شده در خازن ۸۷
۲۶ـ۸ـ اتصال خازن‌ها ۸۸
۲۷ـ۸ـ جمع‌بندی ویژگی‌ها و قوانین سری و موازی در مدارهای DC ۹۰

پودمان سوم ـ مدارهای الکتریکی AC ۹۵

واحد یادگیری ۹: مقاومت و بوبین در جریان متناوب ۹۶
۱ـ۹ـ مقاومت در جریان متناوب ۹۶
۲ـ۹ـ بوبین در جریان متناوب ۹۶
۳ـ۹ـ مقاومت القایی ۹۶
۴ـ۹ـ اتصال بوبین‌ها ۹۷
۵ـ۹ـ القاء متقابل ۹۸
۶ـ۹ـ منحنی تغییرات جریان و ولتاژ بوبین در جریان متناوب ۹۸
۷ـ۹ـ انرژی ذخیره شده در سلف ۹۸
واحد یادگیری ۱۰: خازن درجریان متناوب ۱۰۰
۱ـ۱۰ـ مدارهای جریان متناوب خازنی ۱۰۰
۲ـ۱۰ـ عوامل مؤثر بر عکس‌العمل خازنی ۱۰۰
۳ـ۱۰ـ نحوه محاسبه مقاومت خازنی معادل ۱۰۱

پودمان چهارم ـ کار و توان الکتریکی ۱۰۷

واحد یادگیری ۱۱: انرژی و توان ۱۰۸
۱ـ۱۱ـ کار الکتریکی ۱۰۸
۲ـ۱۱ـ توان الکتریکی ۱۰۸
۳ـ۱۱ـ ضریب بهره (راندمان الکتریکی) ۱۱۱
۴ـ۱۱ـ محاسبه هزینه برق مصرفی ۱۱۳

CarGeek.Live

CarGeek.Live

واحد یادگیری ۱۲: انرژی‌های نو ۱۱۵
۱ـ۱۲ـ انرژی‌های نو ۱۱۵
۲ـ۱۲ـ انرژی خورشیدی ۱۱۵
۳ـ۱۲ـ انرژی باد ۱۱۸
۴ـ۱۲ـ انرژی زمین گرمایی ۱۱۹
۵ـ۱۲ـ انرژی زیست توده ۱۲۱
۶ـ۱۲ـ انرژی آبی ۱۲۲

پودمان پنجم ـ الکترونیک و کاربرد آن ۱۲۷

واحد یادگیری ۱۳: دیود ۱۲۸
۱ـ۱۳ـ نیمه‌هادی‌ها ۱۲۸
۲ـ۱۳ـ ساختمان اتمی سیلیکون و ژرمانیوم ۱۲۸
۳ـ۱۳ـ پیوند اشتراکی (کووالانس) در اتم‌های سیلیکون و ژرمانیوم ۱۲۸
۴ـ۱۳ـ ایجاد حفره ۱۲۹
۵ـ۱۳ـ جریان الکترون‌های آزاد ۱۲۹
۶ـ۱۳ـ جریان حفره‌ها ۱۲۹
۷ـ۱۳ـ افزودن ناخالصی به کریستال نیمه‌هادی ۱۲۹
۸ـ۱۳ـ ناخالص کردن کریستال نیمه‌هادی با اتم پنج ظرفیتی ۱۳۰
۹ـ۱۳ـ اتصال PN (دیود پیوندی) ۱۳۱
۱۰ـ۱۳ـ ولتاژبندی یا بایاس (Bias) دیود ۱۳۱
۱۱ـ۱۳ـ رفتار دیود در بایاس مستقیم ۱۳۲
۱۲ـ۱۳ـ منحنی مشخصه ولت آمپر دیود در بایاس مستقیم ۱۳۲
۱۳ـ۱۳ـ منحنی مشخصه ولت آمپر دیود در بایاس معکوس ۱۳۳
۱۴ـ۱۳ـ علامت اختصاری و شکل ظاهری دیود معمولی ۱۳۴
۱۵ـ۱۳ـ بررسی دیود در حالت ایده‌آل ۱۳۴
۱۶ـ۱۳ـ انواع دیود نیمه‌هادی و نمایشگرها ۱۳۴
۱۷ـ۱۳ـ کاربرد دیودها ۱۴۳
۱۸ـ۱۳ـ مدارهای یکسو کننده دیودی ۱۴۳
۱۹ـ۱۳ـ صافی‌ها ۱۴۶
۲۰ـ۱۳ـ چندبرابر کننده‌ها ۱۴۷
۲۱ـ۱۳ـ برش‌دهنده‌ها ۱۴۸
۲۲ـ۱۳ـ مدارهای مهارکننده ۱۴۹
۲۳ـ۱۳ـ نام‌گذاری دیودها ۱۴۹
واحد یادگیری ۱۴: ترانزیستور ۱۵۲
۱ـ۱۴ـ ساختمان ترانزیستور ۱۵۲
۲ـ۱۴ـ معادل دیودی ترانزیستور ۱۵۳
۳ـ۱۴ـ عملکرد ترانزیستور ۱۵۳
۴ـ۱۴ـ نماد فنی ترانزیستور ۱۵۵
۵ـ۱۴ـ جهت جریان‌ها در ترانزیستور ۱۵۵
۶ـ۱۴ـ نام‌گذاری ولتاژهای ترانزیستور ۱۵۶
۷ـ۱۴ـ ترانزیستور در حالت قطع ۱۵۶
۸ـ۱۴ـ ترانزیستور در حالت اشباع ۱۵۶
۹ـ۱۴ـ کاربرد ساده ترانزیستور به عنوان کلید ۱۵۷
۱۰ـ۱۴ـ شکل ظاهری چند نمونه ترانزیستور و پایه‌های آن ۱۵۷
۱۱ـ۱۴ـ چگونگی عمل تقویت‌کنندگی در ترانزیستور ۱۵۷
۱۲ـ۱۴ـ معرفی دو نمونه آی‌سی آمپلی‌فایر ۱۵۹
۱۳ـ۱۴ـ نام‌گذاری ترانزیستورها ۱۶۰
ـ منابع و مآخذ مورد استفاده ۱۶۴

CarGeek.Live

CarGeek.Live

سخنی با هنرآموزان گرامی

در راستای تحقق اهداف سند تحول بنیادین آموزش و پرورش و برنامه درسی ملی جمهوری اسلامی ایران و نیازهای متغیر دنیای کار و مشاغل، برنامه درسی رشته الکترونیک طراحی و بر اساس آن محتوای آموزشی نیز تألیف گردید. کتاب حاضر از مجموعه کتاب‌های دانش فنی است که برای سال دهم تدوین و تألیف گردیده است این کتاب دارای ۵ پودمان است که هر پودمان از یک یا چند واحد یادگیری تشکیل شده است. همچنین ارزشیابی مبتنی بر شایستگی از ویژگی‌های این کتاب می‌باشد که در پایان هر پودمان شیوه ارزشیابی آورده شده است. هنرآموزان گرامی می‌بایست برای هر پودمان یک نمره در سامانه ثبت نمرات برای هر هنرجو ثبت کنند. نمره قبولی در هر پودمان حداقل ۱۲ می‌باشد و نمره هر پودمان از دو بخش تشکیل می‌گردد که شامل ارزشیابی پایانی در هر پودمان و ارزشیابی مستمر برای هر یک از پودمان‌ها است. از ویژگی‌های دیگر این کتاب طراحی فعالیت‌های یادگیری ساختار یافته در ارتباط با شایستگی‌های فنی و غیرفنی از جمله مدیریت منابع، اخلاق حرفه‌ای و بحث‌های زیست‌محیطی است. این کتاب جزئی از بسته آموزشی تدارک دیده شده برای هنرجویان است که لازم است از سایر اجزای بستهٔ آموزشی مانند کتاب همراه هنرجو و نرم‌افزار و فیلم آموزشی در فرایند یادگیری استفاده شود. شما می‌توانید برای آشنایی بیشتر با اجزای بسته یادگیری، روش‌های تدریس کتاب، شیوه ارزشیابی مبتنی بر شایستگی، مشکلات رایج در یادگیری محتوای کتاب، بودجه‌بندی زمانی، نکات آموزشی شایستگی‌های غیرفنی، آموزش ایمنی و بهداشت و دریافت راهنما و پاسخ فعالیت‌های یادگیری و تمرین‌ها به کتاب راهنمای هنرآموز این درس مراجعه کنید.

کتاب شامل پودمان‌های زیر است:

پودمان اول، مبانی الکتریسیته: در این پودمان تاریخچه، نکات زیست‌محیطی، مشاغل مرتبط، شایستگی‌های غیرفنی و بهداشت و ایمنی، کمیت‌ها و مفاهیم الکتریکی مورد بحث و بررسی قرار می‌گیرد.

پودمان دوم، مدارهای الکتریکی DC: در این پودمان مدارهای ساده الکتریکی DC تجزیه و تحلیل می‌شود و نمونه‌های ساده مسائل مرتبط با قوانین KCL و KVL حل شده و شایستگی‌های مورد نظر در زمینه‌های مرتبط آموزش داده می‌شود.

پودمان سوم: مدارهای الکتریکی AC: در این پودمان رفتار مقاومت خازن و سلف در جریان متناوب و چگونگی سری، مداری و ترکیب کردن آنها با هم آموزش داده می‌شود.

پودمان چهارم، کار و توان الکتریکی: در این پودمان شایستگی‌های مرتبط با توان، کار، انرژی الکتریکی، راندمان، محاسبه هزینهٔ برق مصرفی، انرژی‌های نو، انرژی خورشیدی، انرژی باد، انرژی زمین‌گرمایی، انرژی زیست‌توده و انرژی آبی کسب می‌شود.

پودمان پنجم، الکترونیک و کاربرد آن: این پودمان به اصول کار نیمه‌هادی‌ها، ساختمان رفتار دیود و ترانزیستور در مدار، چگونگی تقویت در ترانزیستورها و کاربرد ترانزیستور به عنوان کلید و آی‌سی‌های آمپلی‌فایر می‌پردازد.

دفتر تألیف کتاب‌های درسی فنی وحرفه‌ای و کاردانش

CarGeek.Live

CarGeek.Live

سخنی با هنرجویان عزیز

شرایط در حال تغییر دنیای کار در مشاغل گوناگون، توسعه فناوری‌ها و تحقق توسعه پایدار، ما را برآن داشت تا برنامه‌های درسی و محتوای کتاب‌های درسی را در ادامه تغییرات پایه‌های قبلی براساس نیاز کشور و مطابق با رویکرد سند تحول بنیادین آموزش و پرورش و برنامه درسی ملی جمهوری اسلامی ایران در نظام جدید آموزشی بازطراحی و تألیف کنیم. مهم‌ترین تغییر در کتاب‌ها، آموزش و ارزشیابی مبتنی بر شایستگی است. شایستگی، توانایی انجام کار واقعی به‌طور استاندارد و درست تعریف شده است. توانایی شامل دانش، مهارت و نگرش می‌شود. در رشته تحصیلی حرفه‌ای شما، چهار دسته شایستگی درنظر گرفته شده است:

۱ـ شایستگی‌های فنی برای جذب در بازار کار مانند توانایی حل مدارهای ساده الکتریکی

۲ـ شایستگی‌های غیرفنی برای پیشرفت و موفقیت در آینده مانند نوآوری و مصرف بهینه

۳ـ شایستگی‌های فناوری اطلاعات و ارتباطات مانند کار با نرم‌افزارها

۴ـ شایستگی‌های مربوط به یادگیری مادام‌العمر مانند کسب اطلاعات از منابع دیگر

بر این اساس دفتر تألیف کتاب‌های درسی فنی و حرفه‌ای و کاردانش مبتنی بر اسناد بالادستی و با مشارکت متخصصان برنامه‌ریزی درسی فنی‌وحرفه‌ای و خبرگان دنیای کار مجموعه اسناد برنامه درسی رشته‌های شاخه فنی‌وحرفه‌ای را تدوین نموده‌اند که مرجع اصلی و راهنمای تألیف کتاب‌های درسی هر رشته است.

این کتاب اولین کتاب دانش فنی ویژه رشتهٔ الکترونیک است که با نام دانش فنی پایه ارائه می‌شود. در پایه دوازدهم ادامه این مباحث را با نام دانش فنی تخصصی آموزش خواهید دید. کسب شایستگی‌های این کتاب برای موفقیت در شغل و حرفه برای آینده ضروری است. هنرجویان عزیز سعی نمایید؛ تمام شایستگی‌های آموزش داده شده در این کتاب را کسب کنید و در فرایند ارزشیابی به اثبات برسانید.

کتاب درسی دانش فنی پایه شامل پنج پودمان است و هر پودمان دارای تعدادی واحد یادگیری است و هر واحد یادگیری از چند مرحله کاری تشکیل شده است. شما هنرجویان عزیز پس از یادگیری هر پودمان می‌توانید شایستگی‌های مربوط به آن را کسب نمایید. هنرآموز محترم شما ، برای هر پودمان یک نمره در سامانه ثبت نمرات منظور می‌نماید و نمره قبولی در هر پودمان حداقل ۱۲ می‌باشد.

همچنین علاوه بر کتاب درسی شما امکان استفاده از سایر اجزای بسته آموزشی مانند استفاده از نرم‌افزارهای مختلف، وجود دارد. یکی از این اجزای بسته آموزشی کتاب همراه هنرجو است که برای انجام فعالیت‌های موجود در کتاب درسی باید استفاده کنید. سایر اجزای بسته آموزشی دیگری نیز برای شما درنظر گرفته شده است که با مراجعه به وبگاه رشته خود به نشانی www.tvoccd.medu.ir می‌توانید از عناوین آن مطلع شوید.

فعالیت‌های یادگیری در ارتباط با شایستگی‌های غیرفنی از جمله مدیریت منابع، اخلاق حرفه‌ای، حفاظت از محیط‌زیست و شایستگی‌های یادگیری مادام‌العمر و فناوری اطلاعات و ارتباطات همراه با شایستگی‌های فنی طراحی و در کتاب درسی و بستهٔ آموزشی ارائه شده است. شما هنرجویان عزیز کوشش نمایید این شایستگی‌ها را در کنار شایستگی‌های فنی آموزش ببینید، تجربه کنید و آنها را در انجام فعالیت‌های یادگیری به‌کار گیرید.

رعایت نکات ایمنی، بهداشتی و حفاظتی از اصول انجام کار است لذا توصیه‌های هنرآموز محترمتان در خصوص رعایت مواردی که در کتاب آمده است، در انجام کارها جدی بگیرید.

امیدواریم با تلاش و کوشش شما هنرجویان عزیز و هدایت هنرآموزان گرامی، گام‌های مؤثری در جهت سربلندی و استقلال کشور و پیشرفت اجتماعی و اقتصادی و تربیت مؤثر و شایسته جوانان برومند میهن اسلامی برداشته شود.

دفتر تألیف کتاب‌های درسی فنی و حرفه‌ای و کاردانش

CarGeek.Live

CarGeek.Live

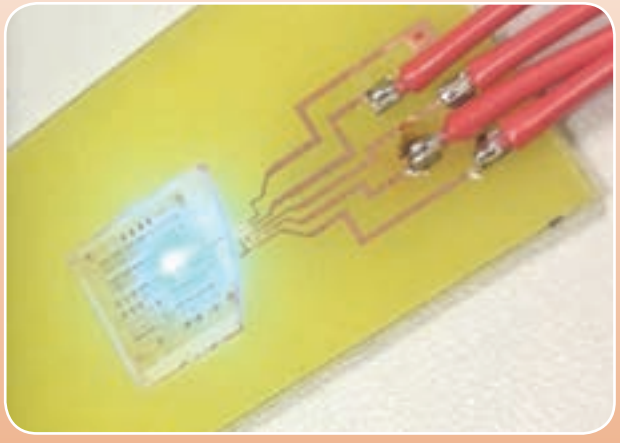

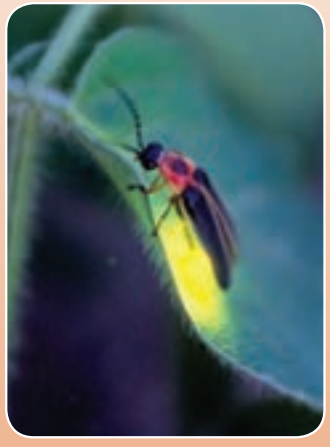

پودمان اول

مبانی الکتریسیته

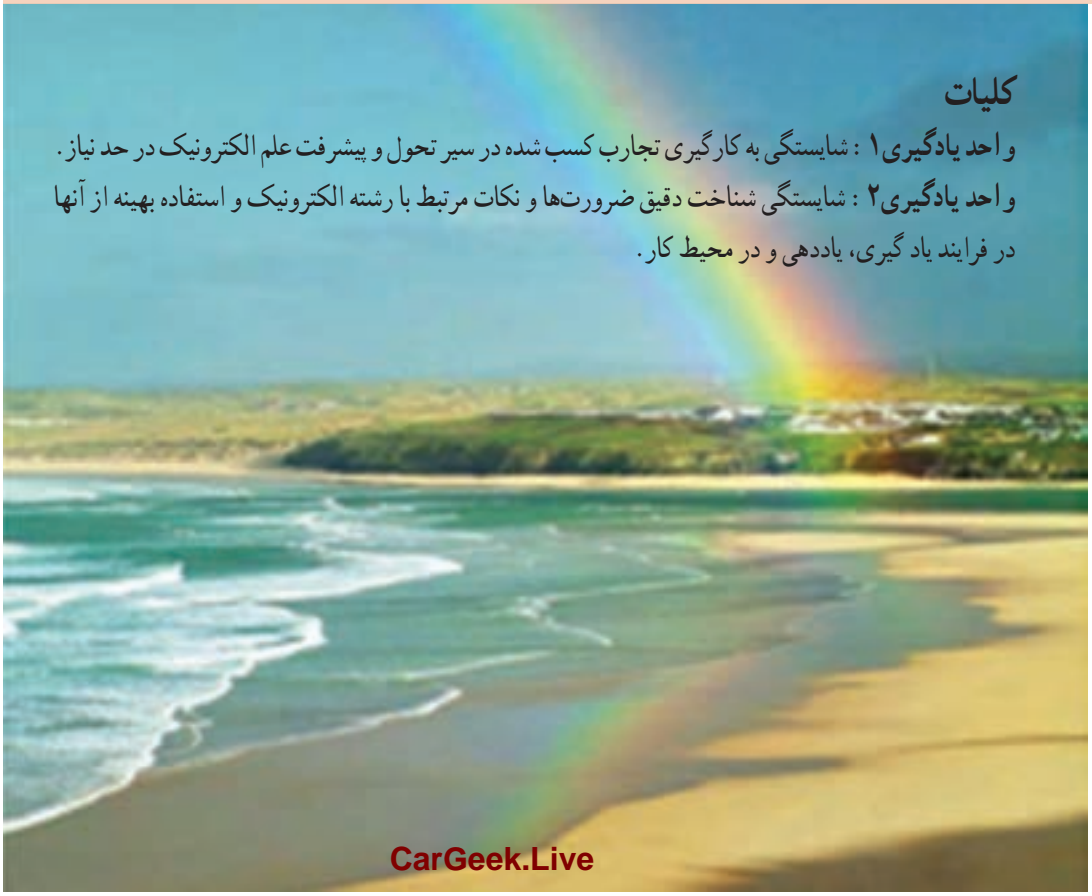

کلیات

واحد یادگیری ۱ : شایستگی به کارگیری تجارب کسب شده در سیر تحول و پیشرفت علم الکترونیک در حد نیاز.

واحد یادگیری ۲ : شایستگی شناخت دقیق ضرورت‌ها و نکات مرتبط با رشته الکترونیک و استفاده بهینه از آنها در فرایند یاد گیری، یاددهی و در محیط کار.

CarGeek.Live

CarGeek.Live

واحد یادگیری ۱

تاریخچه و معرفی دانشمندان

۱ــ۱ــ تاریخچه :

تاریخچهٔ گسترش رشته الکترونیک به تجربه آقای توماس الوا ادیسون (Tomas Elva Edison) برمی‌گردد. او در سال ۱۸۷۹ به دنبال ساخت لامپ روشنایی بود که بر حسب تصادف پدیده لامپ خلاء را کشف کرد. ولی این پدیده را دنبال نکرد. در سال ۱۸۶۷ آقای کارل فردیناند براون (Karl Ferdinand Broun) موفق به ساخت اولین لامپ دیود خلأ شد. در سال ۱۸۹۸ لامپ دیود و لامپ‌های دیگر که تریود (Triode)، تترود (Tetrode) و پنتود (Pentode) نامیده شد، توسط آقای مارکونی مورد استفاده قرارگرفت و اولین سیستم تلگراف بین دو نقطه برقرار شد. بعدها یک گروه از دانشمندان به نام‌های ویلیام شاکلی (William Shockly) ، جان باردین (John Bardeen)، والتر براتین(Walter Brattain)، لئون نیل کوپر(Leon Nail Kooper) و جان روبرت شریفر (John Robert Shriffer) توانستند اولین دیود نیمه‌هادی و ترانزیستور نیمه‌هادی را بسازند. اولین دیود و ترانزیستور نیمه‌هادی در سال ۱۹۵۶ ساخته شد که به خاطر آن به دانشمندان ذکر شده جایزه نوبل تعلق گرفت.

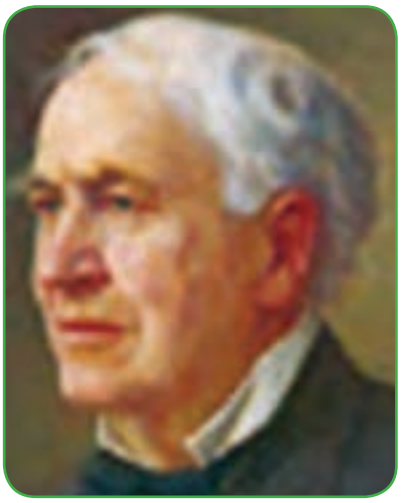

■ توماس آلوا ادیسون

تولد ۱۸۴۷ ، وفات ۱۹۳۱

شکل ۱ــ۱ ــ توماس ادیسون

از او اختراعات زیادی به جا مانده است. لامپ خلأ، لامپ روشنایی، نیروگاه برق، دستگاه تلفن ساده، دستگاه تلگراف ساده از جمله اختراعات او است. ادیسون زندگی بسیار سختی را گذراند و با کار وتلاش توانسته است به اهداف خود برسد. برای کسب اطلاعات بیشتر در مورد زندگینامه و فعالیت‌های این دانشمند می‌توانید از طریق درج نام وی در یکی از موتورهای جست‌وجو مانند Yahoo یا Google اقدام کنید.

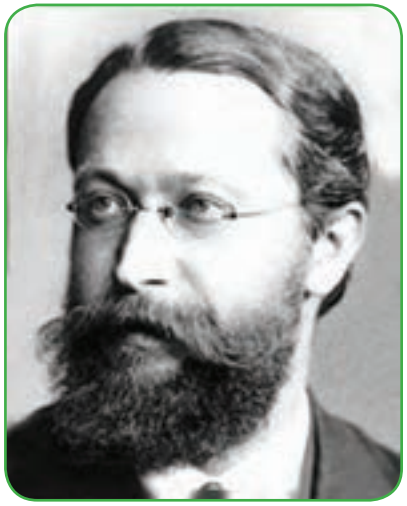

■ کارل فردیناند براون

کارل فردیناند براون دانشمند آلمانی سازنده لامپ خلأ و لامپ اشعه کاتدیک است.

شکل ۲ــ۱ــ کارل فردیناند براون

CarGeek.Live

CarGeek.Live

مارسیان هاف و جک کیلبی

در ادامه این فعالیت‌ها آقای مارسیان هاف دانشمند آمریکایی(Marcian Hoff) و جک کیلبی (Jack Kilby) دانشمند انگلیسی توانستند در سال ۱۹۸۵ اولین مدار مجتمع (IC) را در صنایع الکترونیک پدید آورند.

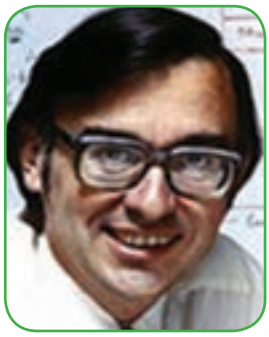

Marcian Hoff

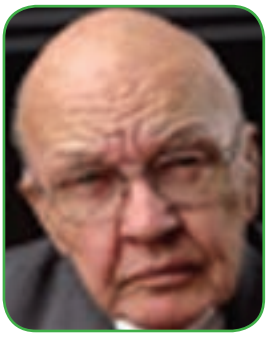

jack kilby

شکل ۳ــ۱ــ مارسیان هاف و جک کیلبی

روبرت نورتن نویس

در سال ۱۹۸۶ اولین ریز تراشه قابل برنامه‌ریزی توسط آقای روبرت نورتن نویس (Robert Norton Noyce) با کمک جک کیلبی ساخته شد و فرایند آن به وسیله آقایان استانلی میزر (Stanley Mazor) دانشمند آمریکایی و ماساتوشی شیما دانشمند ژاپنی (Masatoshi Shima) تکمیل و در سال ۲۰۰۲ اولین ریزپردازنده اینتل ساخته شد و کامپیوترهای امروزی شکل گرفت.

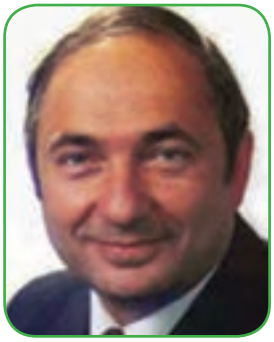

Stanley Mazor

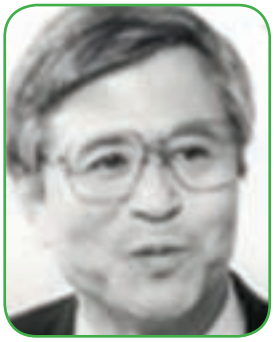

Robert Norton

شکل ۴ــ۱ــ استانلی میزر و روبرت نورتن نویس

آقای دکتر جان باردین **John Bardeen** در سال ۱۹۰۸ در آمریکا متولد شد. او دو بار توانست جایزهٔ نوبل را دریافت کند. بار اول در سال ۱۹۵۶ به اتفاق آقایان ویلیام شاکلی **William Shochly** و والتر براتین **Walter Brattain** به‌خاطر اختراع ترانزیستور موفق به دریافت جایزهٔ نوبل شد. برای بار دوم درسال ۱۹۷۲ مجدداً به اتفاق آقایان لئون نیل کوپر **Leon Neil Kooper** و جان روبرت شریفر **John Robert Shriffer** به‌خاطر اختراع ابر رسانا جایزهٔ نوبل را اخذ نمود. آقای باردین در سال ۱۹۹۱ دار فانی را وداع گفت.

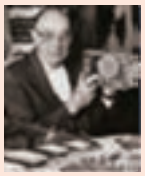

جان باردین

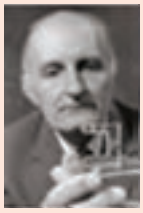

ویلیام شاکلی

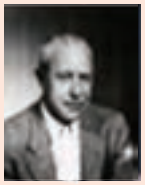

والتر برایتن

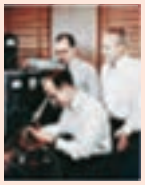

نفر نشسته شاکلی و دو نفر ایستاده باردین و براتین در آزمایشگاه

شکل ۵ــ۱ــ برخی دانشمندان الکترونیک و فعالیت‌های علمی ایشان

CarGeek.Live

CarGeek.Live

واحد یادگیری ۲

ضرورت‌ها و نکات مرتبط با آموزش رشته

۱ــ۲ــ ضرورت آموزش رشته الکترونیک

رشته الکترونیک از جمله رشته‌هایی است که با توجه به نیاز به تقویت بنیه علمی، توسعه اقتصادی، فرهنگی و صنعتی کشور نیاز به گسترش در سطوح مختلف دارد. با توجه به نفوذ این علم در همه زمینه‌ها از جمله صنایع طراحی و دوخت، صنایع چوب، تأسیسات، متالورژی، قطعه‌شناسی مکانیک، هوا و فضا، ارتباطات و کلیه لوازم خانگی، نیاز مبرم به کارگران ماهر و تکنسین‌های ورزیده در این زمینه غیرقابل انکار است. پدیده استفاده از ارتباطات الکترونیکی در زمینه‌های مختلف از جمله مستندسازی اسناد و کتاب‌ها از دیگر زمینه‌هایی است که انگیزه و علاقه را در زمینه آموزش در این رشته محرز می‌سازد.

با یک نگاه اجمالی به اطراف خود و وسایلی که استفاده می‌کنیم در می‌یابیم که در دنیای کنونی هرگز نمی‌توانیم بدون استفاده از علم الکترونیک زندگی کنیم. از این رو علاقه و انگیزه برای ورود به این رشته در حد گسترده و وسیعی وجود دارد.

۲ــ۲ــ الهام از طبیعت

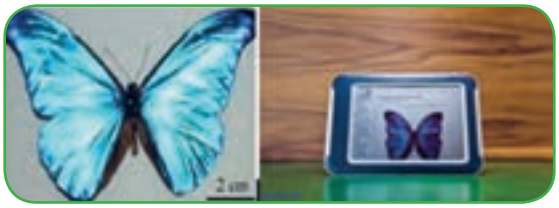

یادآور می‌شود که تقریباً تمام پدیده‌های صنعتی با الهام از طبیعت رخ می‌دهد. مثلاً لایه‌های ریز بر روی بال پروانه آبی (Morpho) نور را در زوایای مختلف منعکس می‌کنند و پدیده‌ای مشابه رنگین کمان به وجود می‌آورند. برچسب‌های RFID که امروزه بسیار متداول است می‌تواند با استفاده از این پدیده در زیر آب نیز مورد استفاده قرار گیرد. (شکل ۱ــ۲)

شکل ۱ــ۲ــ پروانه آبی برای RFID زیر آب

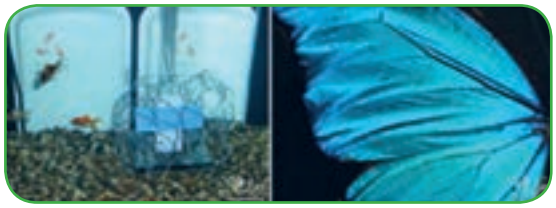

همچنین پروانه دیگری به نام میراسل (Mirasol) می‌تواند رفتاری مشابه انعکاس نور در مانیتورهای رنگی از تست صفحه داشته باشد که خود پدیده دیگری در اختراع صفحات نورانی رنگی قابل خواندن در نور زیاد است. (شکل ۲ــ۲)

شکل ۲ــ۲ــ درخشش بال پروانه

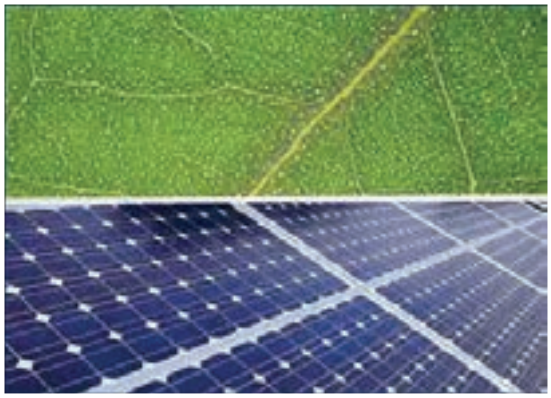

برگ درختان نور خورشید را جذب می‌کنند و در رگبرگ‌ها و انشعابات خود حرکت می‌دهند و در اثر برخورد با سبزینه، کربن و آب، آن را به نیروی شیمیایی تبدیل می‌کنند. این پدیده مشابه عملکرد سلول‌های نوری است که در اثر برخورد نور به لایه‌های سیلیکونی،الکتریسیته یا برق تولید می‌نماید. (شکل ۳ــ۲)

یادآور می‌شود که آموزش در این دوره تحصیلی مبتنی بر شایستگی بوده و هر یک از فراگیران پس از طی دوره آموزش در هر پایه و هر درس گواهینامه شایستگی را کسب می‌کنند.

CarGeek.Live

CarGeek.Live

شکل ۳ــ۲ــ برگ‌های درخت الهامی برای پیل نوری

۳ــ۲ــ مشاغل، توصیف شغلی و وظایف شاغلین

فرآیند اجرای آموزش به گونه‌ای است که فراگیرنده پس از گذراندن هر واحد یادگیری به یکی از مشاغل دنیای کار مرتبط می‌شود. هم‌چنین هر واحد یادگیری که مبنای آموزش یک شایستگی است، به یک یا چند تکلیف کاری مربوط می‌شود.

در درس اول پایه دهم متوسطه فنی و حرفه‌ای جمعاً تعداد هفت واحد یادگیری یا هفت تکلیف کاری به شرح زیر آموزش داده می‌شود :

ــ آزمایش قطعات الکتریکی و الکترونیکی (T۰۱۰۱)

ــ پیچیدن یک نمونه بوبین ساده در mH و μH (T۰۱۰۷)

ــ اندازه‌گیری ولتاژ و جریان DC و AC (T۰۱۰۳)

ــ مشاهده شکل موج و اندازه‌گیری کمیت‌های آن (T۰۱۰۵)

ــ اندازه‌گیری توان و ضریب توان (T۰۱۰۴)

ــ خواندن نقشه‌های الکترونیکی ساده (T۰۳۰۱)

ــ نصب نرم‌افزارهای الکترونیکی (T۰۳۰۳)

هر واحد یادگیری به گونه‌ای برنامه‌ریزی شده است که پیش نیاز واحد یادگیری بعدی است. یادآوری می‌شود که در برخی از موارد امکان برگزاری همزمان دو واحد یادگیری نیز وجود دارد. واحدهای یادگیری در پودمان‌هایی دسته‌بندی شده‌اند که نماینده فصل هر کتاب است. برای مثال با آموزش واحدهای یادگیری T۰۱۰۱ و T۰۱۰۷، فراگیرنده شایستگی لازم را برای ورود به شغل کارمندان انبار فروشگاه و به همین ترتیب با فراگیری سایر واحدها ی یادگیری می‌تواند در مشاغل تدارک و انبارداری قطعات و تجهیزات پزشکی، ویرایشگر صدا، استادکار آزمایشگاه و فروشنده قطعات الکترونیکی مشغول به کار شود. شرح وظایف هر یک از مشاغل در برنامه درسی پایه دهم آمده است[۱].

این فرایند برای سایر دروس پایه دهم نیز اجرا شده که محتوای آن در سند برنامه درسی رشته موجود است. در تمام فرایندها به شایستگی‌های غیرفنی با توجه به عرصه‌ها و عناصر توجه شده و به صورت درهم تنیده در محتوای درس آمده است. دروس پایه دهم شامل کارگاه ۱ و کارگاه ۲ هریک به مدت ۸ ساعت، الزامات محیط کار به مدت ۲ ساعت، دانش فنی پایه به مدت ۳ ساعت و نقشه‌کشی رایانه‌ای به مدت ۴ ساعت در هفته تدریس می‌شود. برنامه اجرایی هفتگی ۴۰ ساعت در هفته است[۱].

یادآور می‌شود که دروس کارگاه ۱ و ۲ به صورت تلفیقی یعنی آموزش نظری و عملی به صورت همزمان و در محیط کارگاه اجرا می‌شود.

۴ــ۲ــ توجه به محیط زیست

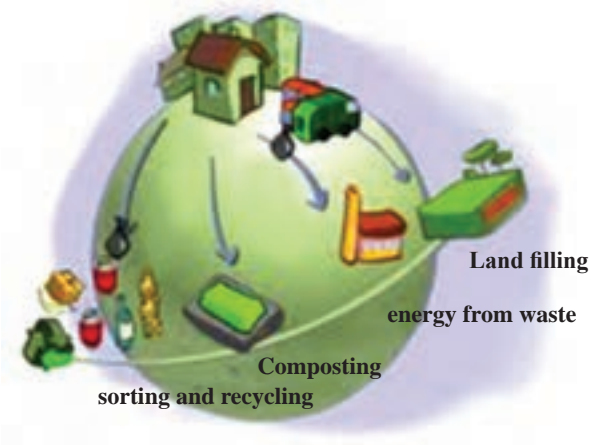

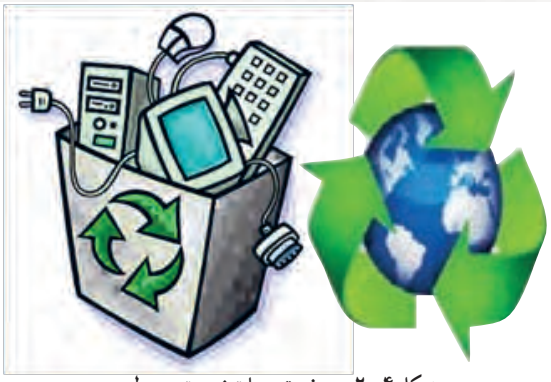

می‌دانید زباله‌های الکترونیکی دارد زمین را نابود می‌کند. وظیفه ما انسان‌ها حفاظت از زمین است. برای این منظور لازم است کمتر زباله تولید کنیم و زباله‌ها را تفکیک نماییم. در فرایند برنامه‌ریزی آموزشی، نگاه به محیط زیست از اولویت‌های اصلی بوده و در هر مرحله به آن توجه ویژه شده است. در شکل ۴ــ۲ برخی توجهات زیست محیطی را مشاهده می‌کنید.

---

۱. این جداول از سایت دفتر برنامه‌ریزی و تألیف سازمان پژوهش و برنامه‌ریزی آموزشی وزارت آموزش و پرورش با نشانی www.tvoccd.medu.ir قابل بارگیری است.

CarGeek.Live

CarGeek.Live

شکل ۴ــ۲ــ برخی توجهات زیست محیطی

بحث کنید

کلمات انگلیسی داده شده در شکل ۴ــ۲ چه مفاهیمی را انتقال می‌دهد؟ دربارهٔ آن گفت‌وگو کنید.

پس‌ماندهای الکترونیکی (Electronics Residual)

بنا به نظر سازمان محیط زیست جهانی و سازمان محیط زیست ایران، هر نوع ماده جامد، گاز و مایع به غیر از فاضلاب که به طور مستقیم یا غیر مستقیم از فعالیت انسان حاصل می‌شود و از نظر فرایند تولید، زائد تلقی می‌گردد، جزء پس‌ماند محسوب می‌شود.

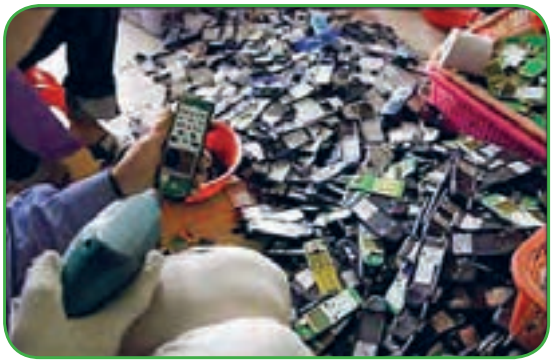

زباله‌های الکترونیکی مانند اجزای رایانه، تلفن همراه و برخی اجزای وسایلی مانند مایکروویو، ماشین لباسشویی، تلویزیون، مانیتور، تلفن‌های بی‌سیم، فکس و دستگاه کپی که به دلایلی غیرقابل استفاده هستند، سریع‌ترین منبع تولید زباله ترکیبی الکترونیکی شناخته شده‌اند. شکل ۵ــ۲ این نوع زباله‌ها را نشان می‌دهد.

شکل ۵ــ۲ــ برخی زباله‌های الکترونیکی

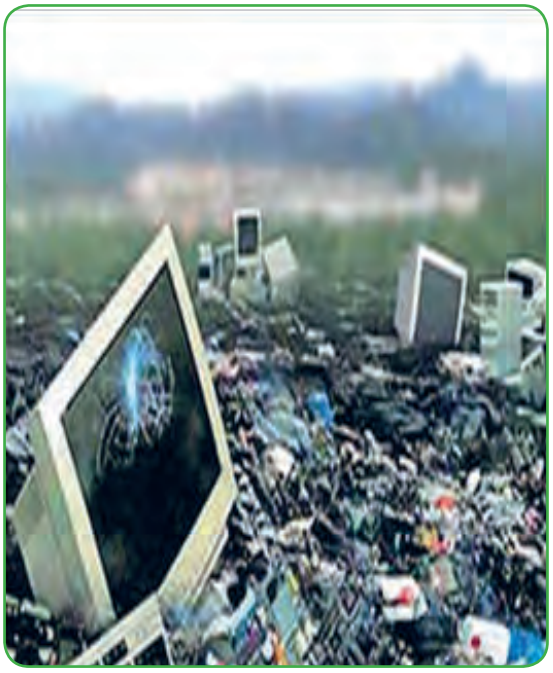

پس‌ماندهای الکترونیکی خاص، شامل خازن، ترانزیستور، دیود، مقاومت، آی‌سی و مواد پلاستیکی بدنه دستگاه‌های الکترونیکی که حاوی سرب، مس، آلومینیوم، آهن و فلزات سنگین نظیر کادمیوم، جیوه و آرسنیک هستند، سبب آلودگی محیط زیست می‌شوند. در شکل ۶ــ۲ تصویر نمونه‌ای از ضایعات صنعت الکترونیک را مشاهده می‌کنید.

شکل ۶ــ۲ــ تصویر نمونه‌ای از ضایعات صنعت الکترونیک

لامپ‌هایی مانند فلورسنت، نئون و لامپ‌های کم مصرف از گازهای نادر و فلزات سنگین مانند جیوه، نئون، زنون و سدیم

CarGeek.Live

CarGeek.Live

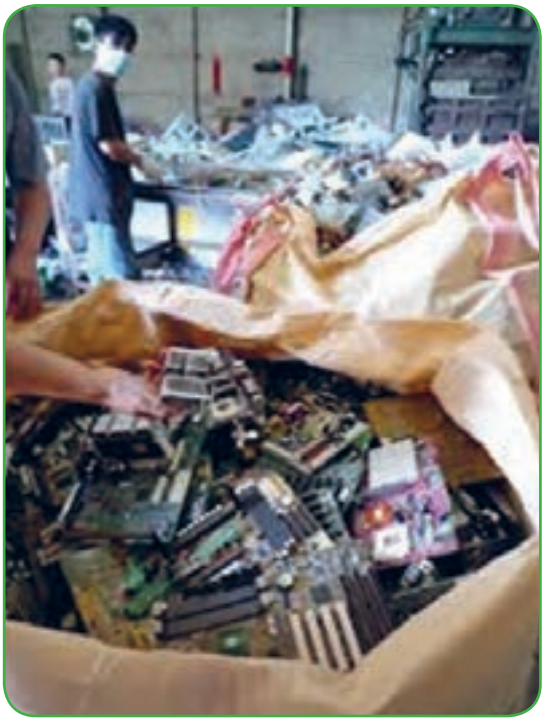

ساخته شده‌اند و پس از مصرف در رده زباله‌های ویژه به شمار می‌آیند و باید طبق فرایند خاصی معدوم یا بازیافت شوند. شکل ۷ــ۲ برخی دیگر از این زباله‌ها را نشان می‌دهد.

شکل ۷ــ۲ــ برخی دیگر از زباله‌های الکترونیکی

باتری‌های فرسوده مانند باتری تلفن همراه حاوی کادمیوم و باتری‌های رایانه حاوی اکسید سرب و کادمیوم است، که می‌تواند محیط زیست را آلوده کند و سبب بیماری‌های خطرناک شود. باید توجه داشت تنها راه مقابله با آلودگی محیط زیست، مدیریت درست این نوع پس‌ماندها از ابعاد بازیافت و معدوم کردن آنهاست. اگر این زباله‌ها به طور مستقیم دفن شوند، به دلیل تجدیدپذیری بسیار طولانی، محیط زندگی، شامل آب، خاک و هوا را آلوده می‌سازند. همچنین اگر سوزانده شوند مواد سمی تولید می‌کنند. در شکل‌های الف و ب ۸ــ۲ تاثیر تخریبی زباله‌های الکترونیکی را بر محیط زیست مشاهده می‌کنید.

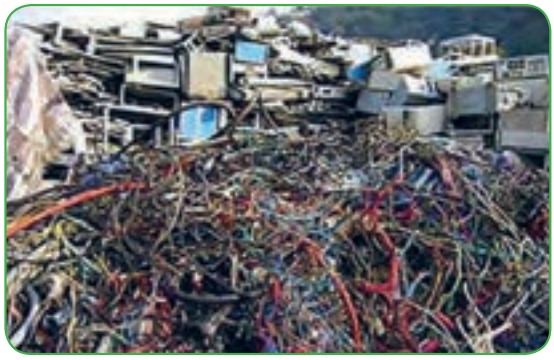

الف ــ در اطراف ما

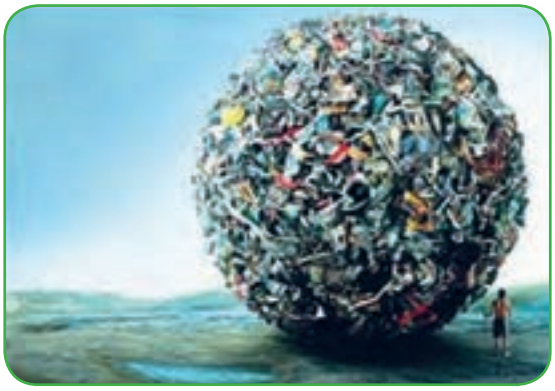

ب ــ بر کره زمین

شکل ۸ــ۲ــ تأثیر تخریب زباله‌های الکترونیکی بر محیط زیست

راهکارهای پیشنهادی که توسط سازمان محیط زیست ایران توصیه می‌شود، شامل موارد زیر است :

- تلاش برای تبدیل دیرتر به زباله
- اهدای دستگاه‌های قابل استفاده برای کاربرد مجدد به مناطق کم برخوردار
- ارتقا یا نوسازی و استفاده مجدد از دستگاه
- پیاده کردن قطعات دستگاه‌های از کار افتاده و استفاده مجدد از آنها
- در صورت غیرقابل استفاده بودن زباله، تفکیک در مبدأ به نحو مقتضی
- اطلاع رسانی، آموزش و تبلیغات به صورت فراگیر توسط همه نهادها در سطوح مختلف از دوران کودکی، نوجوانی، جوانی، میان‌سالی و کهن‌سالی

CarGeek.Live

CarGeek.Live

۵ــ۲ــ روش‌های استفاده مجدد از ضایعات

برای استفاده مجدد از زباله‌های الکترونیکی از روش‌های زیر می‌توان استفاده نمود :

الف ــ بهره‌گیری دوباره (Reuse) :

وسایل الکترونیکی و الکتریکی مانند تلفن همراه، تلویزیون و رایانه پس از تعمیر و بازسازی می‌توانند با کارایی قبلی برای مدت بیشتری مورد استفاده قرار گیرند.

ب ــ بازگرداندن (Reduce) :

دستگاه‌های الکترونیکی و الکتریکی بر حسب ضرورت و نیاز می‌توانند برای ایجاد یک بسته (package) جدید دوباره وارد چرخه کاربرد شوند. مثلاً از قطعاتی مانند RAM و مودم یک رایانه از کار افتاده می‌توان در رایانه دیگر استفاده کرد.

پ ــ بازیافت (Recycle) :

قطعات الکترونیکی و الکتریکی که غیرقابل استفاده هستند و به صورت زباله در می‌آیند پس از خرد شدن می‌توانند به مواد اولیه قابل استفاده در تولید تبدیل و در صنعت مرتبط یا صنایع دیگر مورد استفاده قرار گیرند. یکی از این موارد استفاده مجدد از طلای موجود در قطعات تلفن همراه است.

مسئله‌ای که باقی می‌ماند نابودی (امحاء ــ دفن ــ از بین بردن) زباله‌های صنعتی مانند اسید مدار چاپی است. لذا هنگام کار با بردهای مدار چاپی و اسیدکاری توصیه شده است، زباله‌ها را به گونه‌ای امحاء کنند تا به محیط زیست آسیبی وارد نشود.

در صورت رعایت نکات زیست محیطی در ارتباط با زباله‌های الکترونیکی، آب، خاک و هوا آلوده نمی‌شوند. به این ترتیب، ما و نسل‌های آینده می‌توانیم زندگی سالمی داشته باشیم. (شکل ۹ــ۲)

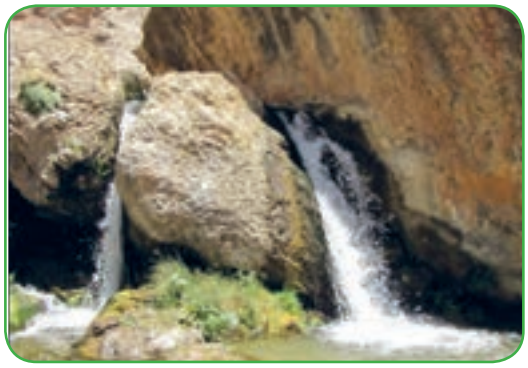

الف ــ آب پاک

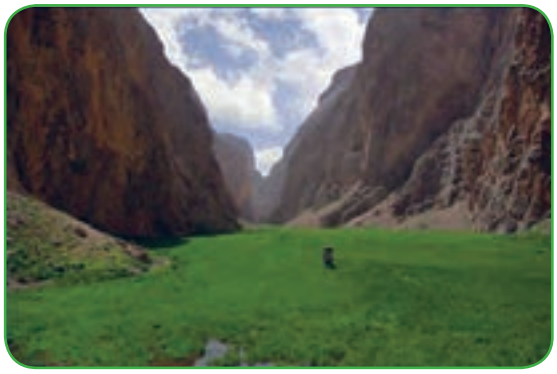

ب ــ هوا و خاک پاک

شکل ۹ــ۲ــ طبیعت پاک، مناظری از تنگه واشی در ایران

۶ــ۲ــ شایستگی‌های غیرفنی و بهداشت و ایمنی

در فرایند برنامه‌ریزی به مسائل مهمی مانند مسئولیت‌پذیری، رعایت حقوق دیگران، جلوگیری از هدر دادن سرمایه ملی، صرفه‌جویی، مدیریت زمان و موارد مشابه آن توجه شده و به صورت در هم تنیده آمده است. مسئله بهداشت فردی، جمعی و اجتماعی و رعایت نکات ایمنی نیز با توجه به ضرورت در جای جای کتاب درج شده و در تمام فرایندها مورد ارزشیابی قرار می‌گیرد.

۷ــ۲ــ محتوای کتاب دانش فنی

محتوای کتاب دانش فنی نیز مشتمل بر پنج فصل و چهارده واحد یادگیری است که نیازهای دانش فنی پایه مورد نیاز را برای تکمیل فرایندهای اجرایی در کارگاه‌ها مهیا می‌سازد و آن را عمق می‌بخشد. این کتاب نیز مانند کتاب‌های کارگاهی به صورت تعاملی بوده و استفاده از فیلم‌ها و نرم‌افزارهای مرتبط توصیه می‌شود.

کار گروهی

درباره روش تولید الکتریسیته از زباله Energy from waste پژوهش کنید و نتیجه را به کلاس ارائه دهید.

CarGeek.Live

CarGeek.Live

الگوی پرسش (ارزشیابی واحد یادگیری ۲ از فصل اول) :

۱ با مراجعه به سایت‌های اینترنتی، زندگی نامه مخترعین IC را بیابید و آن را خلاصه کنید.

۲ بررسی کنید، در چه زمینه‌هایی در زندگی، رشته الکترونیک کاربرد ندارد. حداقل دو نمونه را با ذکر دلیل شرح دهید.

۳ آیا در طبیعت جاندارانی وجود دارند که مولد الکتریسیته هستند و آن را تبدیل به نور می‌کنند؟ با مراجعه به اینترنت موارد را بیابید.

۴ آقای کارل فردیناند براون دانشمند آلمانی چه نقشی در تولید و اختراع قطعات الکترونیکی داشت؟ با مراجعه به اینترنت، خلاصه زندگی او را بنویسید.

۵ آیا می‌توانیم از برچسب RFID در زیر آب استفاده کنیم؟ چرا؟ آیا در طبیعت نمونه‌ای از آن وجود دارد؟ شرح دهید.

۶ با مراجعه به اینترنت، عناوین محتوای درس کارگاه ۲ در پایه دهم را بیابید و ارتباط آن را با درس کارگاه ۱ شرح دهید. در این درس چه شایستگی‌ها و آموزش‌های فنی، آموزش داده می‌شود؟

۷ با مراجعه به کتاب دانش فنی، بررسی کنید کدام یک از شایستگی‌های غیرفنی مانند مدیریت زمان، رعایت نکات ایمنی، تصمیم‌گیری و مسئولیت‌پذیری مطرح شده است؟

۸ چه راهکارهایی جهت تولید کمتر زباله الکترونیکی وجود دارد؟ شرح دهید.

۹ Reuse به معنی ..... و Recycleبه معنی ..... است.

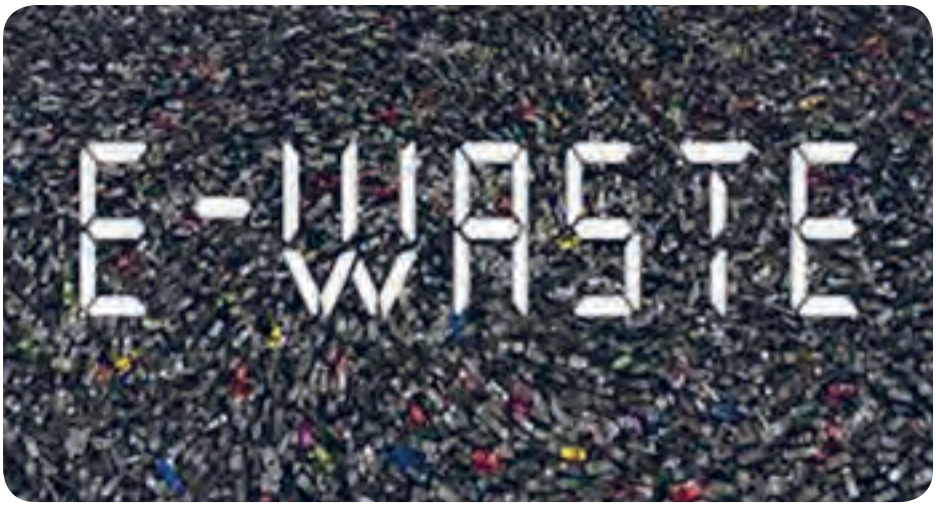

۱۰ از شکل ۱۰ــ۲ چه برداشتی می‌کنید؟ توضیح دهید.

شکل ۱۰ــ۲ــ شکل سؤال ۱۰

CarGeek.Live

CarGeek.Live

۸ــ۲ــ مشاغل قابل احراز برای دانش‌آموختگان

جدول ۱ــ۲ــ معرفی برخی از مشاغل رشته الکترونیک در مقطع هنرستان

کارمند انبار فروشگاه قطعات و تجهیزات الکترونیکی	تدارک و انبارداری قطعات و تجهیزات الکترونیکی	ویرایشگر صدا
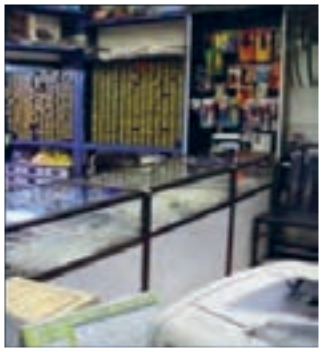	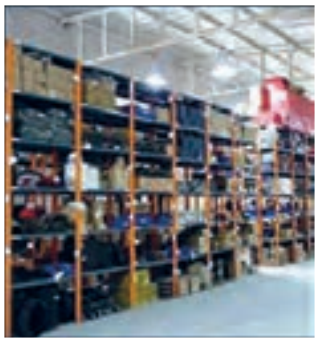	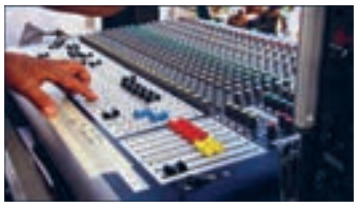
استادکار آزمایشگاه الکترونیک	فروشنده قطعات الکترونیکی	کمک تکنسین محصولات نیمه‌هادی
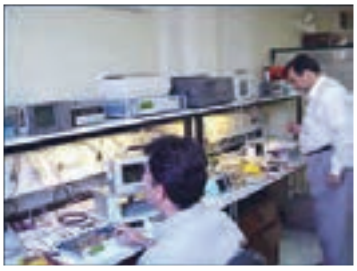	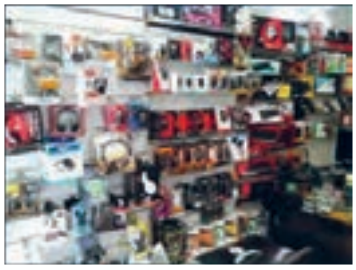	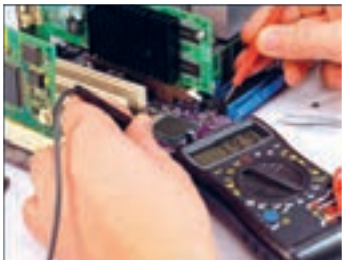
متصدی کنترل آزمایش قطعات الکترونیکی	طراح مدارهای الکترونیکی به کمک نرم‌افزار	مونتاژکار تجهیزات الکترونیکی
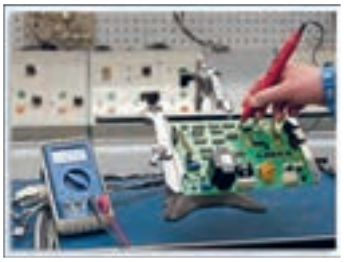	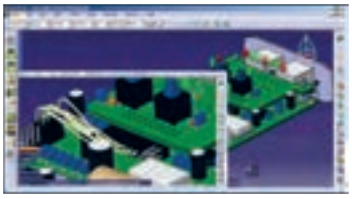	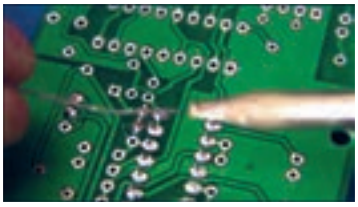

CarGeek.Live

CarGeek.Live

ادامه جدول ۱ــ۲ــ معرفی برخی از مشاغل رشته الکترونیک در مقطع هنرستان

مونتاژکار بردهای الکترونیکی	طراح نقشه‌های pcb با نرم‌افزار	طراح بردهای ساده مدار چاپی الکترونیکی
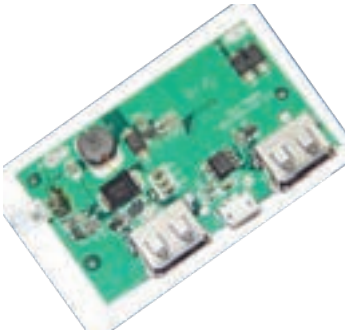	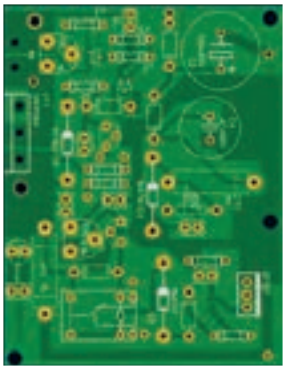	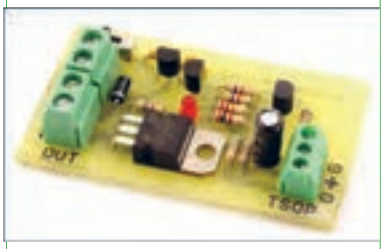

تحلیل گرمدارهای الکترونیکی با نرم‌افزار	مونتاژکار قطعات و بردهای کنترل	نگهداری و تعمیر بردهای الکترونیکی وسایل خانگی
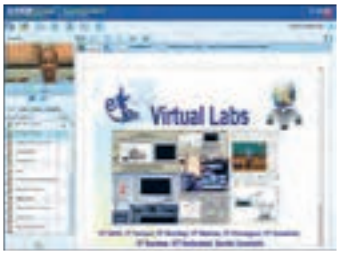	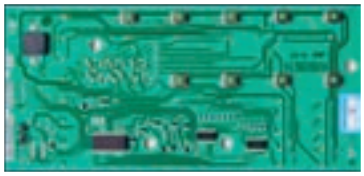	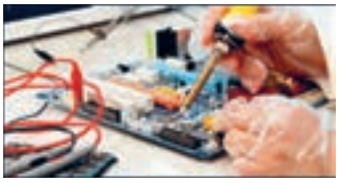

متصدی خط مونتاژ خودکار	سرپرست خط مونتاژ	مسئول فنی تعمیرگاه لوازم الکترونیکی
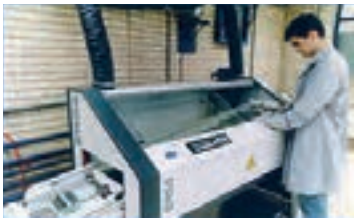	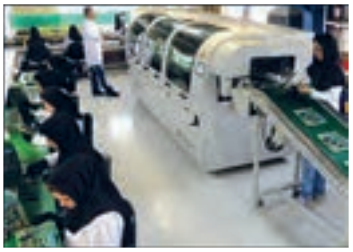	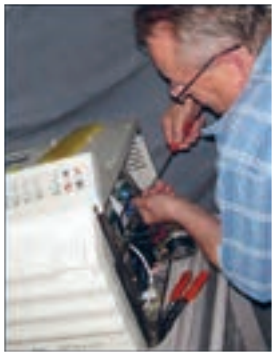

CarGeek.Live

CarGeek.Live

ادامه جدول ۱ــ۲ــ معرفی برخی از مشاغل رشته الکترونیک در مقطع هنرستان

متصدی خدمات پس از فروش	سرویس و نگهداری بردهای الکترونیکی لوازم خانگی، اداری یا صنعتی	تعمیرکار دستگاه‌های الکترونیکی خانگی اداری یا صنعتی
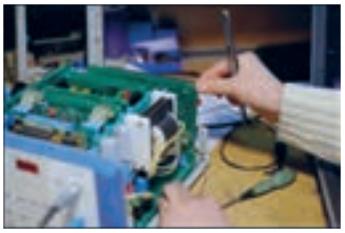	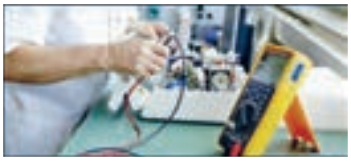	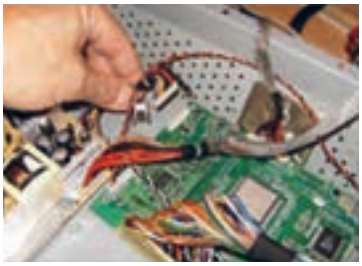

متصدی تحویل دستگاه‌های الکترونیکی خانگی اداری یا صنعتی	نصاب و راه‌انداز دستگاه‌های الکترونیکی اداری یا صنعتی	متصدی رفع عیوب دستگاه‌های الکترونیکی خانگی اداری یا صنعتی
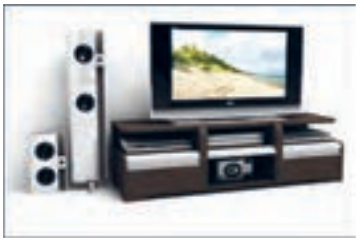	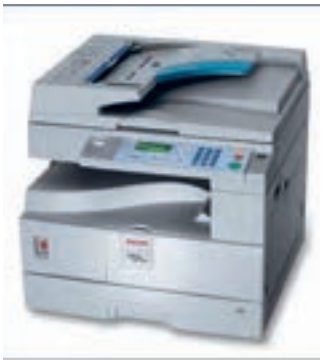	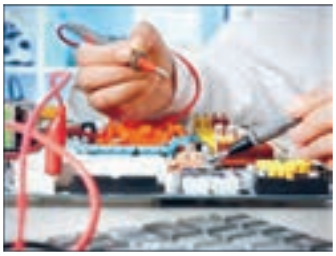

نصاب و سرویس‌کار دستگاه‌های چند منظوره خانگی
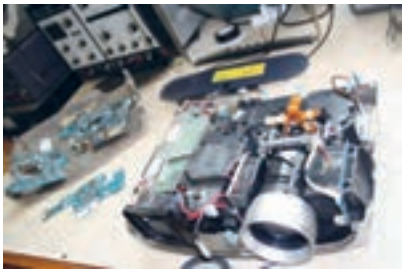 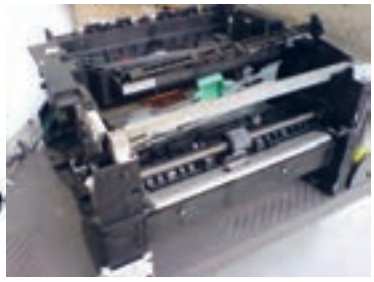 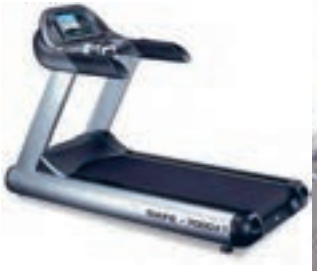

CarGeek.Live

CarGeek.Live

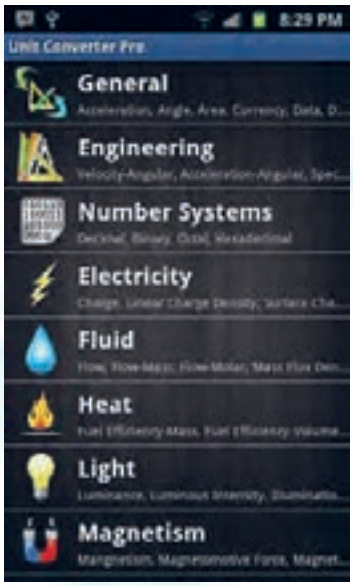

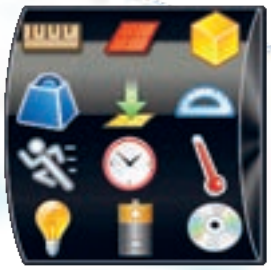

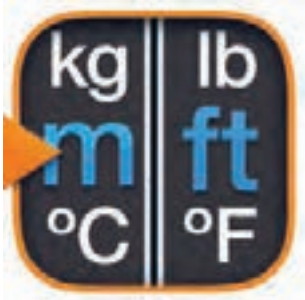

کمیت‌ها و مفاهیم الکتریکی

واحد یادگیری ۳ : شایستگی شناخت یکاهای مربوط به کمیت‌های الکتریکی و غیرالکتریکی مرتبط، چگونگی تبدیل آنها به یکدیگر و استفاده از آنها در محاسبات الکتریکی.

واحد یادگیری ۴ : شایستگی تعریف قوانین و روابط به‌کار رفته در الکتریسیته و چگونگی به‌کار گیری آنها.

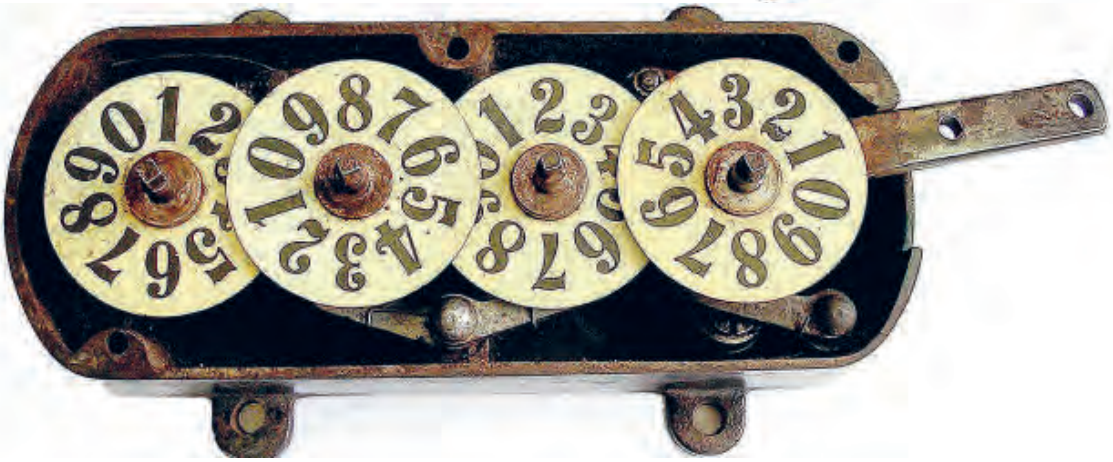

CarGeek.Live

CarGeek.Live

واحد یادگیری ۳

کمیت‌ها و یکاها (واحدها)

در علوم مهندسی و پایه نقش اندازه‌گیری بسیار مهم و اثرگذار است. وقتی صحبت از پدیده قابل اندازه‌گیری می‌کنیم، تا زمانی که آن را با عدد مشخص نکرده‌ایم، شناختی از آن نخواهیم داشت. اما اگر آن را با عدد و رقم معرفی کنیم، می‌توانیم شناخت نسبتاً قابل قبولی از آن داشته باشیم. برای هر فرد فنی به‌خصوص فراگیری روش‌های اندازه‌گیری کمیت‌هایی که در علوم مهندسی نقش دارند، در زمینه الکترونیک اهمیت دارد. از جمله این کمیت‌ها می‌توانیم زمان، طول، جرم، دما، مقاومت، ولتاژ، جریان و توان‌الکتریکی را نام ببریم. در این واحد یادگیری یکاهای متداول را که برای توصیف کمیت‌های فیزیکی و الکتریکی به‌کار می‌روند، معرفی می‌کنیم.

فیلم

فیلم استاندارد یکاها و واحدها را ببینید.

۱ـ۳ـ استانداردها و یکاها

کمیت‌های فیزیکی پدیده‌هایی هستند که آنها را با مقادیر عددی توصیف می‌کنیم. مثلاً دو کمیت فیزیکی وزن و قد را با یکاهای مخصوص می‌سنجیم و آنها را از طریق مقایسه با یک استاندارد اندازه‌گیری می‌کنیم. «یکا» یا «واحد» نامی است که معیار و ارزش کمیت را مشخص می‌کند. مثلاً، ثانیه(S) یکا یا واحدی است که آن را برای اندازه‌گیری کمیت زمان به‌کار می‌بریم.

پرسش : *آیا می‌توانیم یک عدد معمولی و بدون واحد را برای اندازه‌گیری یک کمیت فیزیکی استفاده کنیم؟ آیا اصولاً توصیف یک کمیت بدون یکا معنایی دارد؟*

تعداد کمیت‌های فیزیکی به‌حدی زیاد است که سازمان‌دادن آنها در یک مجموعه بسیار دشوار و گاهی غیرممکن است. لذا ضرورت دارد با توجه به نیاز در هر موضوع یا مبحث،کمیت‌ها و یکاهای آن‌را بررسی کنیم. برای مثال زمان، طول و جرم بر اساس یک توافق بین‌المللی انتخاب شده و برای آنها استاندارد تعیین‌کرده‌اند. این کمیت‌ها، کمیت‌های اصلی نامیده می‌شوند. سایر کمیت‌های فیزیکی با توجه به این کمیت‌ها و استانداردهای مربوط به آنها تعریف می‌شود. این کمیت‌ها را کمیت‌های فرعی می‌نامند.

بحث گروهی

درباره انواع کمیت‌هایی که با آنها سروکار دارید بحث‌کنید و حداقل تعداد ۵ کمیت فرعی را بیابید و در کلاس به بحث بگذارید، نتیجه کاررا جمع‌بندی کنید.

۲ـ۳ـ یکاهای بین‌المللی استاندارد

اندازه‌گیری صحیح و قابل اطمینان یک کمیت زمانی میسر است که یکاهای اندازه‌گیری مورد نظر تغییر نکند و شرایط بازتولید را در موقعیت‌های متفاوت داشته باشد.دستگاه یکاهایی که به‌طور متداول در علوم مهندسی در جهان به‌کار می‌رود دستگاه متریک(metric) است. این دستگاه از سال ۱۹۶۰ میلادی به‌طور رسمی به‌نام دستگاه بین‌المللی یا SI (International Standard) معرفی شده است. در سال ۱۳۵۰ ه.ش (۱۹۷۱ میلادی) مجمع عمومی بین‌المللی

CarGeek.Live

CarGeek.Live

وزن‌ها و مقیاس‌ها، هفت کمیت را به عنوان کمیت‌های اصلی انتخاب کرد که اساس دستگاه بین‌المللی یکاها را تشکیل می‌دهند. در جدول ۱ــ۳ یکاهای سه کمیت اصلی زمان، طول و جرم را ملاحظه می‌کنید.

جدول ۱ــ۳ سه‌کمیت اصلی SI و یکاهای آن

کمیت	نام یکا	نماد یکا	کلمه به زبان اصلی
زمان	ثانیه	S	Second
طول	متر	m	meter
جرم	کیلوگرم	Kg	Kilogram

تعریف یکاهای اصلی در دستگاه متریک در گذر زمان دستخوش تحول‌های بسیار زیادی شده است. هنگامی که دستگاه متریک در سال ۱۷۹۱ میلادی توسط آکادمی علوم فرانسه تثبیت شد، متر را برابر با یک‌ده‌میلیونیم فاصله بین قطب شمال تا استوا در نظر گرفتند. همچنین برای ثانیه نیز از زمان حرکت آونگی به طول یک متر استفاده نمودند.

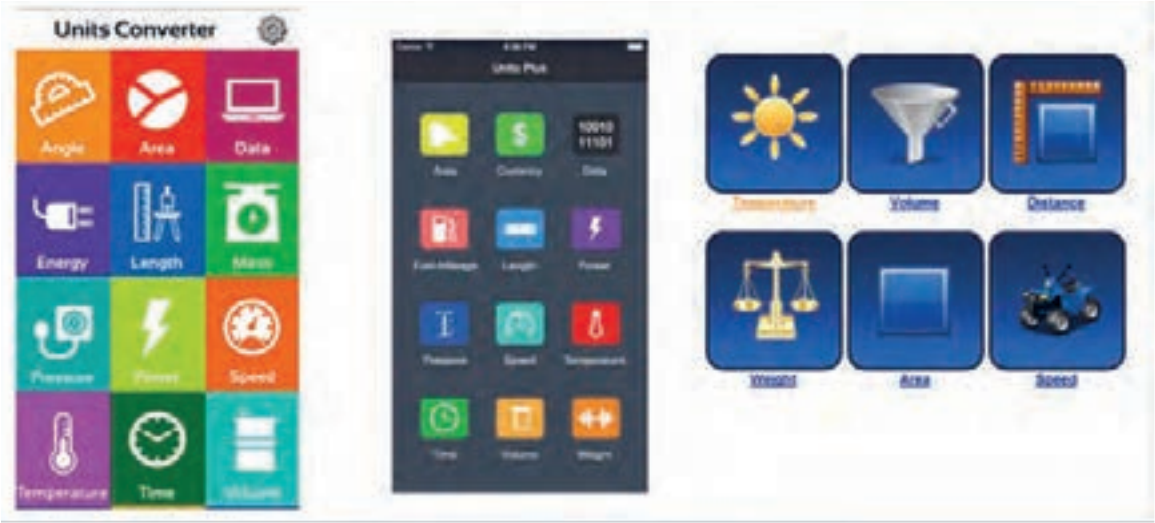

بحث گروهی

در گروه‌های کار تیمی واحدهای کمیت‌های مندرج در شکل ۱ــ۳ را مشخص کنید و پس از مستندسازی، نتایج را در کلاس به بحث بگذارید.

شکل ۱ــ۳ــ یکاها و کمیت‌ها

زمان

زمان یکی از کمیت‌های پُرکاربرد است که همه افراد بشر با آن سروکار دارند. در فاصله سال‌های ۱۸۸۹ تا ۱۹۶۷ میلادی واحد(یکای) زمان را باکسری از روز تعریف می‌کردند. در سال ۱۹۶۷ تعریف جدیدی برای زمان بیان شده که بسیار دقیق‌تر است.

جست و جو کنید

با مراجعه به رسانه‌های مختلف آخرین تعریف زمان را بیابید و در کلاس به بحث بگذارید.

در بسیاری موارد علاوه بر دانستن لحظه شروع یا پایان یک رویداد لازم است مدت زمان آن رویداد را نیز اندازه بگیریم، مدت زمان بین شروع و پایان یک رویداد را بازه زمانی می‌نامند. در جدول ۲ــ۳ برخی بازه‌های زمانی نشان داده شده است.

CarGeek.Live

CarGeek.Live

جدول ۲ـ۳ـ برخی بازه‌های زمانی به طور تقریبی

اندازه	بازه زمانی(S)
عمر کیهان	5×10^{17}
عمر زمین	$1/4\times10^{17}$
زمان متوسط بین دو تپش قلب انسان	8×10^{-1}
زمان اجرای یک دستور توسط پردازنده فعلی	3×10^{-9}

نکته

اعداد جدول ۲ـ۳ را نباید به‌خاطر بسپارید. هنگام طرح سؤال باید این جدول و اعداد فوق در اختیار هنرجویان قرار گیرد.

مثال ۱ : *با توجه به جدول ۲ـ۳ سن تقریبی زمین را برحسب سال محاسبه کنید. سن تقریبی زمین $1/4\times10^{17}$ ثانیه است.*

حل : با توجه به اینکه هر سال برابر $3/1\times10^{7}$ ثانیه است، داریم :

سن تقریبی $\frac{1/4\times10^{17}}{3/1\times10^{7}} \rightarrow 4/5\times10^{9} =$ ۴/۵ میلیارد سال

محاسبه‌کنید

درصورتی‌که هر ساعت را معادل ۶۰ دقیقه و هر دقیقه را معادل ۶۰ ثانیه درنظر بگیریم، مدت زمان یک روز و یک سال را برحسب ثانیه حساب کنید.

طول

در اولین استاندارد بین‌المللی طولِ میله‌ای از جنس پلاتین ـ ایریدیوم که به لحاظ تاریخی یک‌ده‌میلیونیم فاصله قطب شمال تا استوا در امتداد نصف‌النهار است را واحد طول یا متر در نظر گرفتند. این میله در موزه‌ای در فرانسه نگهداری می‌شود. کلمه متر (meter) به معنی اندازه‌گیر است. به همین جهت وقتی به انتهای کمیتی اضافه می شود، دستگاه اندازه‌گیری آن کمیت را معرفی می‌کند. مثلاً ولت‌متر به معنی دستگاهی است که ولتاژ را اندازه می‌گیرد.

پژوهش‌کنید

در موردآخرین تعریف "متر" پژوهش کنید و نتایج آن را به کلاس ارائه دهید.

جدول۳ـ۳ تعدادی از فاصله‌ها مانند شعاع خورشید، اندازه شعاع زمین و ابعاد اجسام بسیار ریز مانند شعاع پروتون را نشان می‌دهد.

جدول ۳ـ۳ برخی طول‌ها به طور تقریبی

اندازه	طول (m)
شعاع خورشید	7×10^{8}
شعاع زمین	6×10^{6}
ارتفاع برج میلاد	4×10^{2}
ضخامت هر برگ این کتاب	1×10^{-4}
اندازه یک ویروس	1×10^{-6}
قطر ترانزیستور در ریزپردازنده‌های کنونی	3×10^{-8}
شعاع پروتون	1×10^{-15}

نکته

اعداد جدول ۳ـ۳ را نباید به‌خاطر بسپارید. هنگام طرح سؤال باید این جدول و اعداد فوق در اختیار هنرجویان قرار گیرد.

پژوهش‌کنید

در مورد ابعاد کوچک‌ترین ریزپردازنده‌های جدید پژوهش‌کنید و پس از مستندسازی، نتایج آن‌را به‌کلاس ارائه دهید.

مثال۲ : درصورتی‌که طول یک ترانزیستور در یک ریزپردازنده برابر 3×10^{-8} متر باشد، چه‌تعداد ترانزیستور در یک ردیف تراشه‌ای با طول ۳ میلی‌متر جای می‌گیرد؟

CarGeek.Live

CarGeek.Live

حل : $\frac{۳\times۱۰^{-۳}}{۳\times۱۰^{-۸}}$ = تعدادترانزیستور در یک ردیف

۱۰۰۰۰۰= تعداد ترانزیستور

تمرین : درصورتی‌که شعاع پروتون با توجه به جدول۳ـ۳ برابر ۱×۱۰^{-۱۵} متر باشد، در فاصله ۰/۱ میلی‌متر چند پروتون جای می‌گیرد؟

جرم

برای جرم نیز مانند سایر کمیت‌ها از استاندارد SI استفاده می‌شود. در استاندارد SI جرم استوانه‌ای از جنس پلاتین ـ ایریدیوم را که به جرم ۱ کیلوگرم است به‌عنوان استاندارد در نظر گرفته‌اند. جدول ۴ـ۳ جرم برخی از اجسام را به کیلوگرم نشان می‌دهد.

جدول ۴ـ۳ بعضی جرم‌های تقریبی

جسم	جرم (Kg)
زمین	۶×۱۰^{۲۴}
فیل	۵×۱۰^{۳}
حبه انگور	۳×۱۰^{-۳}
اتم اورانیوم	۴×۱۰^{-۲۵}
الکترون	۹×۱۰^{-۳۱}

مثال۳ : با توجه به جدول ۴ـ۳، جرم یک حبه‌انگور چند برابر جرم یک الکترون است؟

حل :

$$\frac{\text{جرم حبه انگور}}{\text{جرم الکترون}}=\frac{۳\times۱۰^{-۳}}{۹\times۱۰^{-۳۱}}=\frac{۱}{۳}\times۱۰^{۲۸}=۳/۳۳\times۱۰^{۲۷}$$

پژوهش کنید

درباره جرم تراشه ریزپردازنده Intel پژوهش کنید و پس از مستندسازی نتیجه را درکلاس به بحث بگذارید.

۳ـ۳ـ تبدیل یکاها (واحدها)

تاکنون با تعدادی از واحدها (یکاهای) اصلی در استاندارد SI آشنا شدید. از آنجا که کمیت‌های مورد استفاده در رشته الکترونیک متفاوت بوده و با توجه به نیاز ممکن است به مقادیر زیاد (اعداد بزرگ) یا مقادیر کم (اعداد کوچک) برخورد کنیم، از این‌رو لازم است برای واحدها، پیشوندهایی(Prefix) را تعریف کنیم. در استانداردSI این یکاها را با نماد علمی با پایه ۱۰ مانند $۱۰^{۳}$ یا $۱۰^{-۶}$مشخص می‌کنیم و برای هر ضریب پیشوندی را تعریف می‌کنیم. برای مثال یک‌کیلومتر(۱Km) برابر ۱۰۰۰متر یا $۱۰^{۳}$متر و یک سانتی‌متر(۱Cm) برابر $\frac{۱}{۱۰۰}$ متر یا $۱۰^{-۲}$متر است. همان‌طورکه مشاهده می‌شود برای کیلومتر ازپیشوند K و برای سانتی‌متر از پیشوند C استفاده می‌کنیم. به این‌ترتیب می‌توانیم بنویسیم :

یک کیلومتر= ۱Km = متر$۱۰^{۳}$ = $۱۰^{۳}$ m

یک سانتی‌متر = ۱cm = متر$۱۰^{-۲}$ =$۱۰^{-۲}$ m

به این ترتیب نماد k نشان‌دهنده کیلو(۱۰۰۰برابر) یعنی عدد بزرگ‌تر و نمادc نشان‌دهندهٔ سانتی یا اعداد کوچک‌تر(یک‌صدم) است. این پیشوندها را می‌توانیم برای سایر کمیت‌ها نیز به‌کار ببریم، مثلاً ولت را برحسب کیلوولت و آمپر را برحسب میلی‌آمپر بیان کنیم. بنابراین ، برای راحتی کار ، هنگامی که با اندازه‌های بسیاربزرگ یا بسیار کوچک سروکارداریم، از پیشوندهایی که در جدول ۵ـ۳ آمده است استفاده می‌کنیم. همان‌طور که می‌بینید، هر پیشوند نشانه نماد علمی (توان) مشخصی از ۱۰ است که به عنوان ضریب در نظر گرفته می‌شود. استفاده از هر پیشوند در استاندارد SI به عنوان ضریبی برای واحد مورد نظر است. مثلاً اگر پیشوند میلی را داشته باشیم باید آن یکا را در عدد $۱۰^{-۳}$ یا $\frac{۱}{۱۰۰۰}$ ضرب کنیم.

مثال۴ : درصورتی‌که با توجه به جدول ۳ـ۳ ضخامت یک برگ کتاب $۱۰^{-۴}$متر باشد، با توجه به جدول ۵ـ۳ ضخامت یک برگ کتاب برحسب میکرومتر چقدر است؟

حل :

یک متر = ۱m = میکرومتر$۱۰^{۶}$ = $۱۰^{۶}$ μm

ضخامت یک برگ = متر$۱۰^{-۴}\times۱۰^{۶}$ =۱۰۰ μm

CarGeek.Live

CarGeek.Live

جدول ۵ــ۳ تبدیل واحدهای اصلی الکتریکی

چگونگی تبدیل ضرایب		حرف اختصاری	نام ضریب	ضریب به زبان اصلی	نماد علمی ضریب	مقدار ضریب
در تبدیل واحد کوچک‌تر به واحد بزرگ‌تر در ضرایب دارای توان منفی ضرب یا بر ضرایب دارای توان مثبت تقسیم می‌کنیم	در تبدیل واحد بزرگ‌تر به واحد کوچک‌تر در ضرایب دارای توان مثبت ضرب یا بر ضرایب دارای توان منفی تقسیم می‌کنیم	T	ترا	Tera	$۱۰^{۱۲}$	۱۰۰۰۰۰۰۰۰۰۰۰۰
		G	گیگا	Giga	$۱۰^{۹}$	۱۰۰۰۰۰۰۰۰۰
		M	مگا	Mega	$۱۰^{۶}$	۱۰۰۰۰۰۰
		K	کیلو	Kilo	$۱۰^{۳}$	۱۰۰۰
		H	هگتو	Hegto	$۱۰^{۲}$	۱۰۰
		da	دکا	Deka	$۱۰^{۱}$	۱۰
		واحد اصلی		Main Unit	$۱۰^{۰}$	۱
		D	دسی	Deci	$۱۰^{-۱}$	۰/۱
		C	سانتی	Centi	$۱۰^{-۲}$	۰/۰۱
		m	میلی	Mili	$۱۰^{-۳}$	۰/۰۰۱
		μ	میکرو	Micro	$۱۰^{-۶}$	۰/۰۰۰۰۰۱
		n	نانو	Nano	$۱۰^{-۹}$	۰/۰۰۰۰۰۰۰۰۱
		p	پیکو	Pico	$۱۰^{-۱۲}$	۰/۰۰۰۰۰۰۰۰۰۰۰۱

CarGeek.Live

CarGeek.Live

در جدول ۵ــ۳ ضرایب پیشوند واحدهای کوچک‌تر و بزرگ‌تر را با نام ضریب، نماد، نمادعلمی و مقدار ضریب مشاهده می‌کنید. در کنار جدول پیکانی وجود دارد که چگونگی تبدیل ضریب‌ها را نشان می‌دهد.

فعالیت

با مراجعه به سایت رشد و اینترنت، بررسی‌کنید آیا موتور محاسبه‌گر برای تبدیل واحدها وجود دارد. در صورتی‌که نمونه‌ای از آن را یافتید، با آن تمرین‌کنید و گزارشی را مستندسازی کنید و نتایج را به کلاس ارائه دهید.

۴ــ۳ــ روش تبدیل یکاها (واحدها)

اغلب لازم‌است واحد (یکا) مربوط به یک کمیت را به واحد بزرگ‌تر یا کوچک‌تر همان یکا تبدیل‌کنیم. در این حالت کافی است واحد مورد نظر را در ضریب تبدیل ضرب کنیم.

مثال۵ : ۲۰ دقیقه برابر با چند ثانیه است؟

حل : چون یک دقیقه برابر با ۶۰s (شصت ثانیه) است، پس عدد بیست را در عدد ۶۰ ضرب می‌کنیم.

۲۰ دقیقه = ۲۰ × ۶۰ = ۱۲۰۰ S

تمرین : *یک شبانه‌روز (۲۴ ساعت) معادل چند دقیقه و چند ثانیه است؟*

مثال۶ : قطار سریع‌السیری دارای سرعت ۵۸۰ Km/h (کیلومتر بر ساعت) است، این سرعت را بر حسب متربرثانیه محاسبه‌کنید.

حل : باید واحد سرعت کیلومتر بر ساعت (Km/h) را به متربرثانیه (m/s) تبدیل‌کنیم. هرکیلومتر برابر ۱۰۰۰ متر است (پیشوند k کیلو). کافی‌است عدد ۵۸۰ را در عدد ۱۰۰۰ ضرب‌کنیم. به عبارت دیگر با توجه به جدول ۵ــ۳ در تبدیل عدد بزرگ‌تر به عدد کوچک‌تر باید از نماد علمی مثبت استفاده کنیم. از طرف دیگر چون ساعت (h) در مخرج کسر قرار دارد و هر ساعت برابر ۳۶۰۰ ثانیه است، باید عدد ۳۶۰۰ در مخرج کسر ضرب شود.

$$۵۸۰\frac{km}{h}=۵۸۰\times\frac{۱۰۰۰}{۳۶۰۰}=۱۶۱\,m/s$$ کیلومتر بر ساعت

مثال ۷ : تراشه CPU قطعه‌ای است که پردازش اطلاعات را در رایانه برعهده دارد. این تراشه متناسب با نوع رایانه می‌تواند شامل میلیون‌ها تا میلیاردها ترانزیستور بسیار کوچک و ظریف باشد که در یک بسته سرامیکی پلمب‌شده قرار می‌گیرد. شکل ۲ــ۳ تصویر داخلی یکی از پردازنده‌های سریع و هوشمند را نشان می‌دهدکه در آن حدود ۲/۵ میلیارد ترانزیستور وجود دارد. این پردازنده می‌تواند در حالت مطلوب ۳/۵ میلیارد دستور را در یک ثانیه اجرا کند. در صورتی‌که ترانزیستور به صورت مربع شکل باشد و طول آن حدود ۳۰ نانومتر در نظر گرفته شود، هر ترانزیستور حداکثر چه سطحی را روی تراشه اشغال می‌کند؟ پاسخ خود را برحسب سانتی‌مترمربع بیان‌کنید.

حل : باتوجه به اینکه طول هر ضلع مربع برای هر ترانزیستور برابر ۳۰nm است، مساحت هر ترانزیستور برابر است با :

$$S=۳۰nm\times۳۰nm$$

از طرفی هر نانومتر برابر $۱۰^{-۷}$سانتی‌متر است، بنابراین

$$S=۳۰\times۱۰^{-۷}cm\times۳۰\times۱۰^{-۷}cm=۹\times۱۰^{-۱۲}cm^{۲}$$

همان‌طورکه مشاهده می‌شود عدد به دست‌آمده بسیار کوچک است، یعنی به راحتی می‌توانیم با فنّاوری‌های جدید میلیاردها ترانزیستور را در یک یا چند سانتی‌متر مربع جای دهیم.

پژوهش

با مراجعه به منوی Control panel رایانه خود مشخصات سیستم را بیابید و نوع ریز پردازنده آن را تعیین کنید. سپس با مراجعه به فضای مجازی تعداد ترانزیستورهای ریز پردازنده رایانه خود را مشخص کنید.

CarGeek.Live

CarGeek.Live

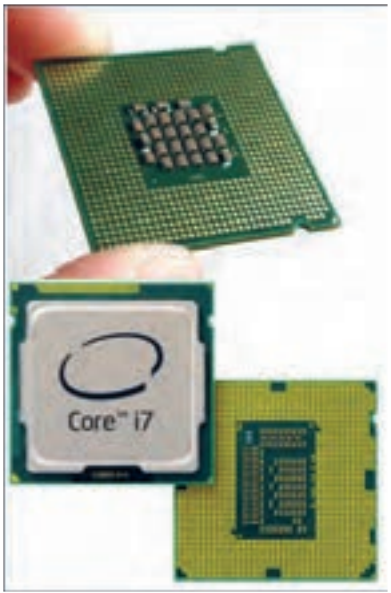

شکل۲ــ۳ــ تصویر پردازنده Corei۷

- یک ریزپردازنده سوخته شده را بازکنید و ابعاد آن را بیابید. درصورت امکان با استفاده از ذره‌بین یا میکروسکوپ داخل آن را مشاهده کنید.

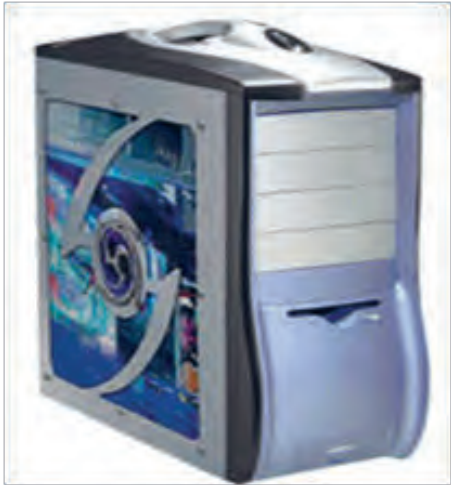

- در درس ریاضی درباره واحدهای (یکاهای) انگلیسی بحث شده است. معمولاً ابعاد محفظه(کیس)های کامپیوتر مانند شکل۳ــ ۳ بر حسب اینچ است. با توجه به این‌که یک اینچ برابر ۲/۵۴ سانتی‌متر و یک فوت برابر ۱۲ اینچ است، فعالیت زیر را انجام دهید.

شکل ۳ــ۳ــ تصویری از CD درایو

فعالیت

ابعاد یک CD درایو را با استفاده از خط‌کش به سانتی‌متر اندازه بگیرید و آن‌را به اینچ و فوت تبدیل کنید.

الگوی پرسش(ارزشیابی واحد یادگیری ۳ از فصل اول) :

۱ اولین پردازنده ساخته شده برای رایانه خانگی Intel ۸۰۸۰ است، (شکل الف ۴ــ۳) که در سال ۱۹۷۴ تولید شد و شامل ۴۵۰۰ ترانزیستور بود. درسال ۲۰۰۶ پردازنده دیگری با نام تجاری Core ۲ Duo توسط شرکت اینتل تولید شد (شکل ب ۴ــ۳) که از ۵۹۱ میلیون ترانزیستور تشکیل شده است. تعداد ترانزیستورهای این پردازنده چند برابر تعداد ترانزیستورهای پردازنده Intel ۸۰۸۰است؟

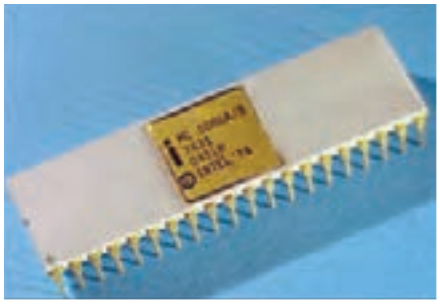

(الف)

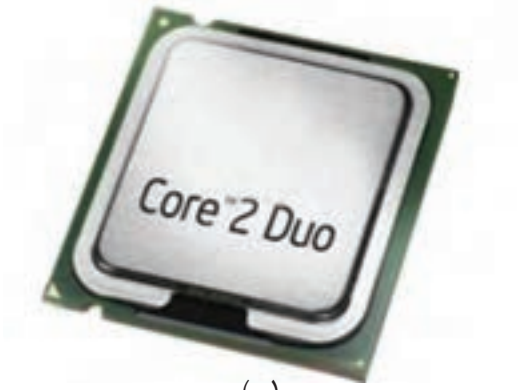

(ب)

شکل ۴ــ۳ــ دو نوع پردازنده

CarGeek.Live

CarGeek.Live

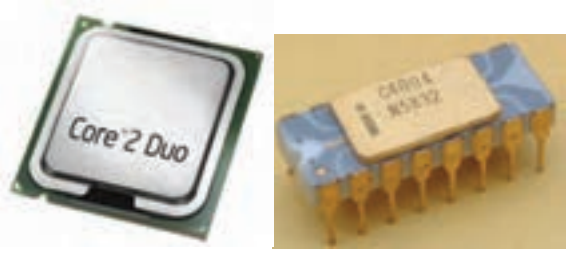

۲ فنّاوری ساخت ترانزیستورهای اولین پردازنده که در سال ۱۹۷۱ و با نام تجاری Intel ۴۰۰۴ معرفی شد، ۱۰ میکرون و فنّاوری ساخت ترانزیستورهای پردازنده سریع و هوشمندی که در سال ۲۰۱۰ با نام تجاری Core i۷ـ۹۸۰X توسط شرکت اینتل عرضه شد، برابر ۳۲ نانومتر است. این دو پردازنده را در شکل الف و ب ۵ـ۳ مشاهده می‌کنید. نسبت ابعاد ترانزیستورهای به‌کاررفته در این دو پردازنده چقدر است؟

(الف) (ب)

شکل ۵ـ۳ دو نوع پردازنده

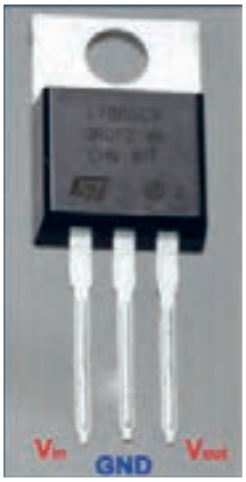

۳ اگر ابعاد یک تراشه آی‌سی ۷۸۰۵ برابر ۵ mm × ۵ mm باشد و در آن ۵۰ ترانزیستور مربع شکل قرار گیرد، طول ضلع مربع هر ترانزیستور چند نانومتر است؟ (شکل ۶ـ۳).

شکل ۶ـ۳ـ آی‌سی ۷۸۰۵

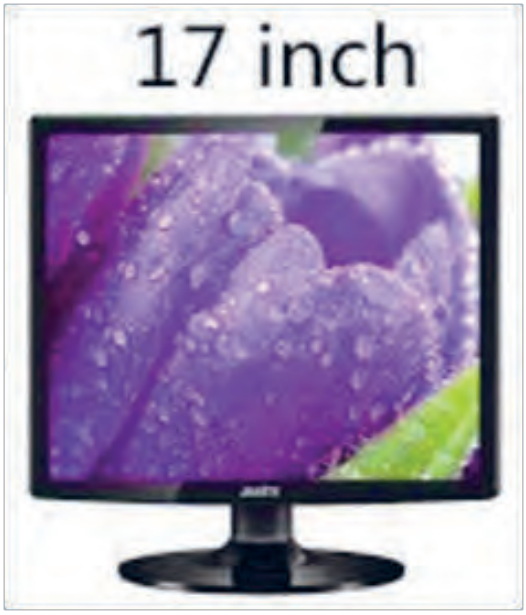

۴ اگر قطر نمایشگر رایانه‌ای برابر با Inch ۱۷ باشد (شکل ۷ـ۳). قطر آن را برحسب میلی‌متر، کیلومتر، میکرومتر و سانتی‌متر محاسبه کنید. به نظر شما کدام اعداد از نظر کاربرد برای معرفی قطر نمایشگر مناسب‌تر است؟

شکل ۷ـ۳ـ نمایشگر رایانه

۵ با توجه به جدول ۵ـ۳، اگر بخواهیم یک کمیت که عدد بزرگی است را تبدیل به کمیتی با عدد کوچک‌تر کنیم، از کدام پیشوندها و ضرایب استفاده می‌کنیم؟

CarGeek.Live

CarGeek.Live

واحد یادگیری ۴

قوانین الکتریسیته

به منظور تعمیق آموزش، قسمت‌هایی از این واحد یادگیری، یادآوری مفاهیم اساسی الکتریسیته است. در صورت تسلط هنرجویان بر محتوا می‌توانید از آموزش این قسمت صرف نظر کنید.

فیلم

فیلم قوانین اهم، مدارهای سری و موازی را مشاهده کنید.

۱ــ۴ــ مدار الکتریکی

مسیر عبور جریان الکتریکی را « **مدار الکتریکی** » می‌نامند. اجزای اصلی یک مدار الکتریکی ساده عبارت‌اند از :

- منبع تغذیه
- سیم‌های رابط
- مصرف کننده

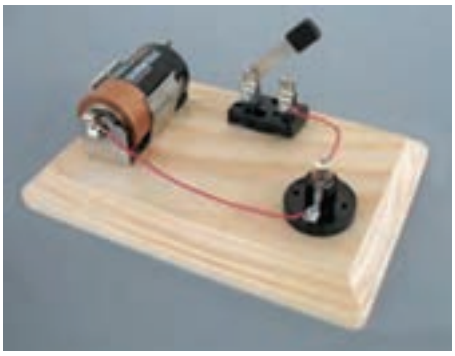

در شکل ۱ــ۴ــ یک مدارالکتریکی ساده نشان داده شده است.

شکل ۱ــ ۴ــ یک مدار الکتریکی ساده

نکته مهم

توجه داشته باشید زمانی در یک مدار جریان برقرار می‌شود که مدار بسته باشد. اگر با وجود منبع انرژی در مدار جریان برقرار نباشد، می‌گوییم مدار باز است.

۲ــ۴ــ قانون اهم

رابطه بین مقاومت، شدت جریان و اختلاف پتانسیل را نخستین بار فیزیک‌دان آلمانی به نام اهم بیان کرد. بر اساس قانون اهم، مقدار مقاومت نسبت مستقیم با ولتاژ و نسبت معکوس با جریان دارد.

$$\text{مقاومت} = \frac{\text{ولتاژ}}{\text{جریان}} \Rightarrow R=\frac{V}{I}$$

در رابطه قانون اهم، مقدار ولتاژ برحسب ولت، جریان برحسب آمپر و مقاومت برحسب اهم است. به عبارت دیگر در یک مدار اگر ولتاژ ثابت باشد، هرقدر مقدار مقاومت بیشتر شود، مقدار جریان عبوری از آن کمتر می‌شود.

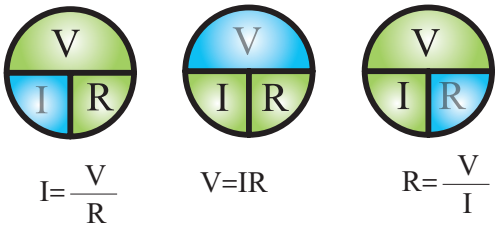

در شکل ۲ــ۴، برای محاسبه هر یک از کمیت‌ها، انگشت را روی کمیت مجهول می‌گذاریم. آنچه که باقی می‌ماند، رابطه کمیت مجهول است.

شکل ۲ــ ۴ــ نمودار دایره‌ای قانون اهم در حالت‌های مختلف

CarGeek.Live

CarGeek.Live

در کتاب‌های مختلف نماد اختلاف سطح را با علائم متفاوت نشان می‌دهند. در این کتاب اختلاف سطح منبع ولتاژ و منبع تغذیه را با V_{BB}, V_{CC}, V_S یا E و افت ولتاژ دو سر عناصر مختلف را با V_1, V_2 یا V_n نشان داده‌ایم.

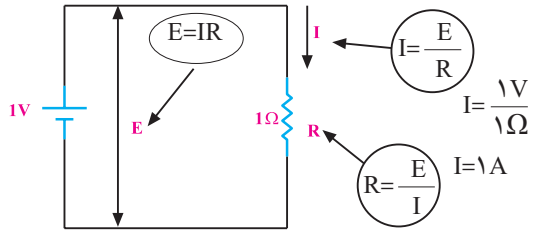

مطابق شکل ۳ـ۴، در مداری که اختلاف پتانسیل یک ولت بین دو سر مقاومت یک اهمی برقرار باشد، جریانی به شدت یک آمپر از مدار می‌گذرد.

شکل ۳ـ۴ـ نمایش قانون اهم

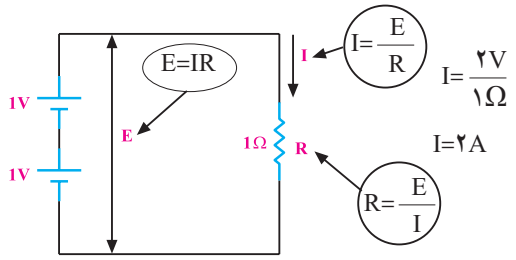

مطابق شکل ۴ـ۴ با ۲ برابر شدن ولتاژ (اختلاف پتانسیل) و ثابت ماندن مقاومت، شدت جریان ۲ برابر می‌شود.

$$I=\frac{V}{R}=\frac{۲V}{۱\Omega}=۲A$$

شکل ۴ـ۴ـ دو برابر شدن ولتاژ و ثابت ماندن مقاومت

اگر اختلاف پتانسیل دو سر مدار را نصف کنیم مقدار جریان نصف می‌شود.

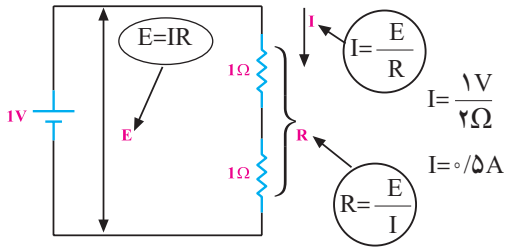

مطابق شکل ۵ـ۴، با دوبرابر شدن مقاومت، جریان نصف می‌شود.

شکل ۵ـ۴ـ دو برابر شدن مقاومت در مدار

مثال ۱

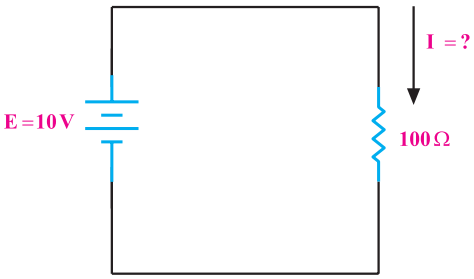

: به دو سر یک مقاومت ۱۰۰ Ω، ولتاژی برابر با ۱۰ ولت مطابق شکل ۶ـ۴ اعمال می‌کنیم، جریان گذرنده از مدار چند میلی‌آمپر است؟

شکل ۶ـ۴ـ مدار مثال ۱

راه‌حل :

$$I=\frac{E}{R}=\frac{۱۰}{۱۰۰}=۰/۱A=۱۰۰\ mA$$

تمرین : به دو سر یک مقاومت ۵۰۰ Ω، ولتاژی برابر با ۲۰ ولت می‌دهیم، جریان گذرنده از مدار چند آمپر است؟

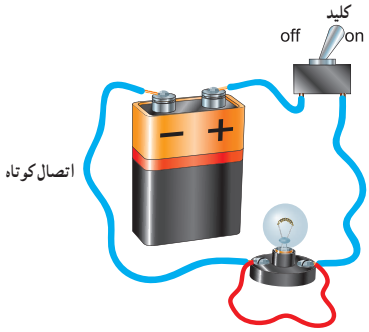

مطابق شکل۷ـ۴ اگر سیمی را به دو سر لامپ وصل کنیم، آیا لامپ روشن می‌شود؟ با بستن کلید چه اتفاق‌هایی ممکن است، رخ دهد؟ با ذکر دلیل شرح دهید.

شکل ۷ـ۴ـ مدار در حالت اتصال کوتاه

CarGeek.Live

CarGeek.Live

نکته مهم

یکی از حالات خطرناکی که ممکن است در مدار الکتریکی به وجود آید، حالت «اتصال کوتاه» است. حالت اتصال کوتاه در مدار به شرایطی گفته می‌شود که مقاومت مصرف‌کننده (بار) به صفر برسد. در صورت وقوع چنین حالتی جریان بسیار زیادی از مدار خواهد گذشت.

الگوی پرسش (ارزشیابی واحد یادگیری ۴ از فصل اول) :

۱ اگر در مداری مقاومت ثابت باشد، چنانچه ولتاژ منبع دو برابر شود، جریان مدار نصف ☐ دوبرابر ☐ می‌شود.

۲ اگر در مداری مقاومت ۲ برابر و جریان مدار نصف شود، ولتاژ چه تغییری می‌کند؟

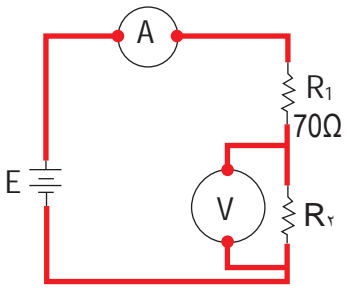

۳ در مدار شکل ۸ــ۴ ولت‌متر ۶ ولت و آمپرمتر مقدار ۵۰۰ میلی‌آمپر را نمایش می‌دهد.

مطلوبست :

۱) مقدار ولتاژ دو سر R_1

۲) مقدار E

۳) مقدار مقاومت R_2

شکل ۸ــ ۴ شکل سؤال ۳

۳ــ۴ــ یادآوری اتصال سری مقاومت اهمی[1]

قبلاً با اتصال سری مقاومت‌ها آشنا شدید. مدار سری را می‌توان مشابه واگن‌های قطار دانست. گنجایش و حجم واگن‌ها نسبت به یکدیگر ممکن است مشابه، بزرگ یا کوچک باشند. در صورت نامساوی بودن واگن‌ها، گنجایش حمل بار یا مسافر برای هر واگن متفاوت است.

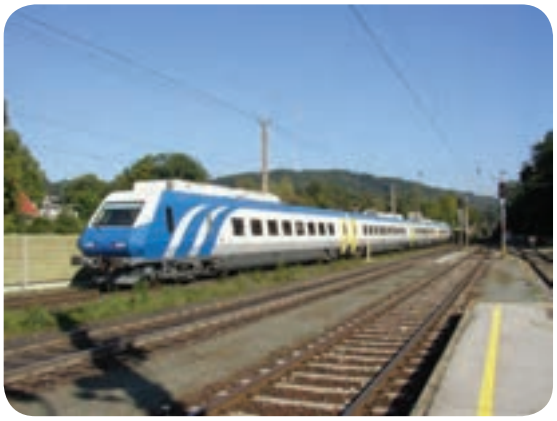

اتصال واگن‌ها به صورت پشت سرهم (سری) است، یعنی ابتدای یک واگن به انتهای واگن دیگر وصل است. مطابق شکل ۹ــ۴، هنگام حرکت، سرعت در همه واگن‌ها یکسان است.

شکل ۹ــ ۴ــ در قطار، واگن‌ها به طور سری بسته می‌شوند.

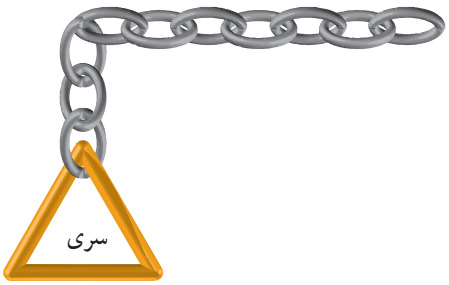

پاسخ دهید

آیا حلقه‌های زنجیر در شکل ۱۰ــ۴ با هم به صورت سری بسته شده‌اند؟ چه تشابهی بین این زنجیر با مدارهای سری وجود دارد ؟ توضیح دهید.

شکل ۱۰ــ ۴ــ نمایش سری بودن حلقه‌های زنجیر

مقاومت را با حرف R حرف اول Resistor نشان می‌دهند و آنها را با اندیس‌های ۱ تا n مشخص می‌کنند.

۱ــ Serial (سری) در زبان انگلیسی به معنی اشیا یا وقایع پشت سرهم و پی‌درپی است و کلمه series به معنی مجموعه، دوره، ردیف، سلسله، سری، زنجیره و متوالی آمده است.

CarGeek.Live

CarGeek.Live

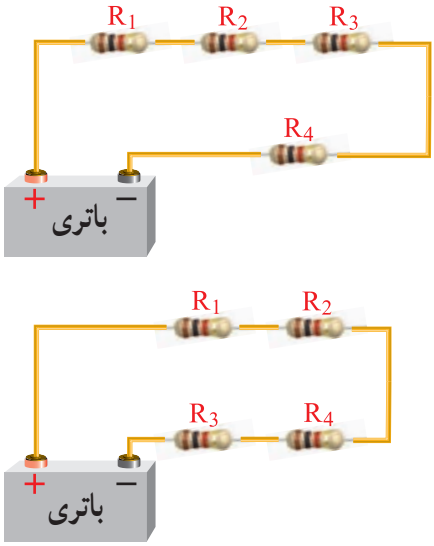

ترتیب قرار گرفتن مقاومت‌ها در مدار سری، تأثیری در مقدار مقاومت کل (معادل) مدار ندارد. شکل ۱۱ــ۴ جابه‌جایی مقاومت‌ها در مدار سری را نشان می‌دهد.

شکل ۱۱ــ۴ــ جابه‌جایی مقاومت‌ها در اتصال سری

نرم افزار

با استفاده از یکی از نرم‌افزارهایی که در اختیار دارید، قوانین اهم و مدارهای سری را به صورت گام به گام تمرین کنید.

۴ــ۴ جریان، ولتاژ و مقاومت معادل در مدار سری

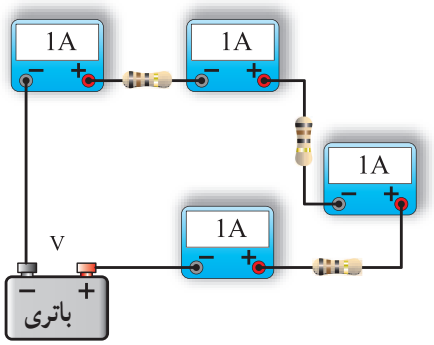

بحث گروهی

با توجه به آموخته‌های خود در باره مدار سری، مدار موجود در شکل ۱۲ــ۴ را بررسی و در باره آن بحث کنید.

شکل ۱۲ــ۴ــ مدار سری

۵ــ۴ اثبات مقاومت معادل در مدار سری

به جای چند مقاومت سری می‌توان مقاومتی را انتخاب کرد که مقدار آن با مجموع چند مقاومت سری برابر باشد.

مقاومتی که به جای چند مقاومت سری قرار می‌گیرد، مقاومت کل یا مقاومت معادل آن چند مقاومت نامیده می‌شود و آن را با R_T نمایش می‌دهند. چنانچه مقاومت معادل جایگزین مقاومت‌های مدار شود، جریان مدار تغییری نخواهد کرد.

بارش فکری

حرف T مخفف چه کلمه‌ای است؟ از طریق بارش فکری و مراجعه به فرهنگ لغت فارسی ــ انگلیسی پاسخ را بیابید.

در مدار سری اگر یک یا چند مقاومت را به مدار اضافه کنیم، شدت جریان مدار کم می‌شود. لذا برای ثابت نگه‌داشتن جریان، درحد قبلی باید مقدار نیروی محرکه مدار را افزایش دهیم.

بنابراین در مدار سری با اضافه کردن تعداد مقاومت‌ها و ثابت بودن ولتاژ منبع، شدت جریان کم می‌شود و این نشان می‌دهد که مقاومت معادل یا مقاومت کل مدار، افزایش یافته‌است.

برای محاسبه مقاومت معادل، یعنی مقاومتی که می‌توان آن را جایگزین مجموعه مقاومت‌ها کرد، به طوری که در شدت جریان مدار تغییری ایجاد نشود، به صورت زیر عمل می‌کنیم.

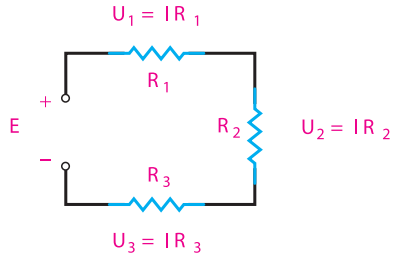

مدار شکل ۱۳ــ۴ را با سه مقاومت R_1 , R_2 و R_3 در نظر می‌گیریم.

در مدار سری شدت جریان در تمام نقاط مدار یکسان است.

شکل ۱۳ــ۴ــ مدار سری با سه مقاومت

CarGeek.Live

CarGeek.Live

در مدار شکل ۱۳ــ۴ ولتاژ منبع با جمع افت ولتاژهای دو سر مقاومت‌ها برابر است.

بنابراین می‌توانیم بنویسیم :

$$E=U_1+U_2+U_3 \qquad (1)$$

با توجه به قانون اهم داریم :

$$E=I.R_T \ , \ U_1=IR_1 \ , \ U_2=IR_2 \ , \ U_3=IR_3 \qquad (2)$$

مقادیر روابط ۲ را در رابطه‌ی ۱ قرار می‌دهیم.

$$IR_T=IR_1+IR_2+IR_3$$

با حذف جریان‌ها از طرفین تساوی به رابطه مقاومت معادل می‌رسیم.

$$\cancel{I}(R_T)=\cancel{I}(R_1+R_2+R_3) \qquad R_T=R_1+R_2+R_3$$

با توجه به اثبات رابطه ذکر شده، مقاومت معادل در یک مدار سری از جمع مقاومت‌های تشکیل دهنده آن مدار به دست می‌آید. شکل ۱۴ــ۴ حالت کلی رابطه فوق را برای n مقاومت نشان می‌دهد.

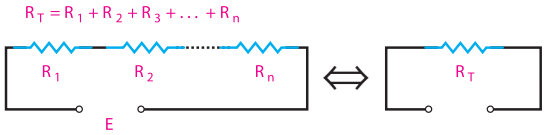

شکل ۱۴ــ۴ ــ مدار سری با n مقاومت

تمرین تعاملی : با توجه به تجربه آموخته‌های خود، تمرین‌های زیر را حل کنید و نتایج را در کلاس به بحث بگذارید.

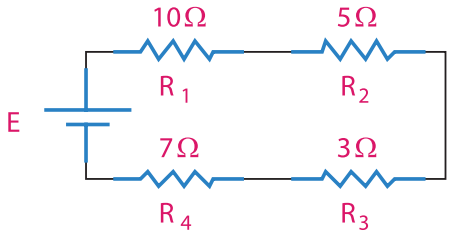

تمرین ۱ : مقاومت معادل مدار شکل ۱۵ــ۴ را به دست آورید.

شکل ۱۵ــ۴ــ مدار تمرین ۱

پاسخ : ۲۵ اهم

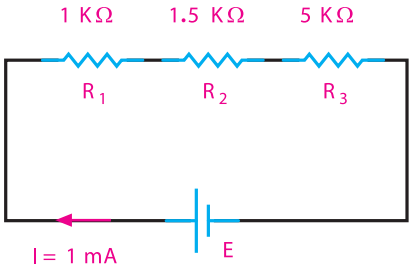

تمرین ۲ : در مدار شکل ۱۶ــ۴ ولتاژ منبع تغذیه (E) و افت ولتاژ دوسر مقاومت‌ها را به دست آورید.

شکل ۱۶ــ۴ ــ مدار تمرین ۲

پاسخ : E = ۷/۵ V

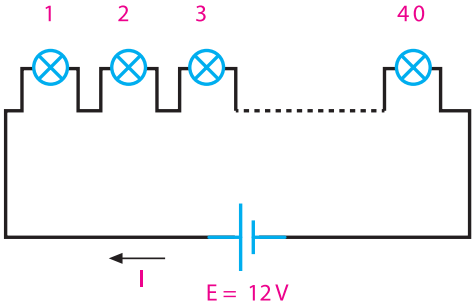

فکر کنید

تعداد ۴۰ لامپ مشابه ۶ ولت ۰/۳ آمپری را مطابق شکل ۱۷ــ۴ به طور سری به منبع ولتاژ ۱۲ ولتی اتصال داده‌ایم. لامپ‌ها روشن نمی‌شوند. با توجه به اینکه همه آنها سالم و اتصالات نیز سالم هستند، علت را شرح دهید.

شکل ۱۷ــ۴ ــ مدار لامپ‌های سری

۶ــ۴ــ تقسیم ولتاژ بین دو مقاومت سری

می‌دانیم که در یک مدار سری، ولتاژ کل به نسبت مستقیم بین مقاومت‌های مدار تقسیم می‌شود، یعنی، هرچه مقدار مقاومت کمتر باشد، افت ولتاژ دوسر آن کمتر و هرچه مقدار مقاومت زیادتر باشد، افت ولتاژ دوسر آن بیشتر

CarGeek.Live

CarGeek.Live

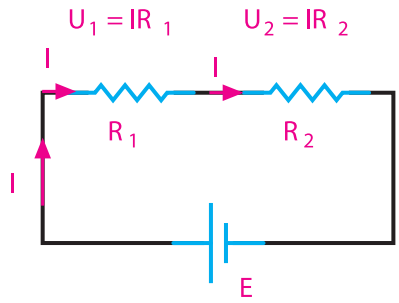

است. برای محاسبه افت ولتاژ در مقاومت‌های یک مدار سری، مدار شکل ۱۸ــ۴ را در نظر می‌گیریم

شکل ۱۸ــ۴ ــ مدار سری

ولتاژ دوسر R_1 برابر است با مقدار جریان ضربدر مقدار مقاومت R_1.

$$U_1 = IR_1 \qquad (1)$$

جریان کل مدار برابر است با :

$$I = \frac{E}{R_1 + R_2} \qquad (2)$$

رابطه ۲ را در رابطه ۱ قرار می‌دهیم.

$$U_1 = \frac{E}{R_1 + R_2} \times R_1$$

اکنون U_1 را می‌توان به صورت رابطه ۳ نوشت :

$$U_1 = E\frac{R_1}{R_1 + R_2} \qquad (3)$$

رابطه ۳ ولتاژ دوسر مقاومت R_1 را نسبت به ولتاژ کل در مدار سری مشخص می‌کند.

همچنین، به روش مشابه مقدار ولتاژ دوسر R_2 برابر است با :

$$U_2 = E\frac{R_2}{R_1 + R_2} \qquad (4)$$

از مشاهده روابط ۳ و ۴ معلوم می‌شود که تقسیم ولتاژ روی مقاومت‌ها با مقادیر آنها نسبت مستقیم دارد.

۷ــ۴ــ کاربرد بستن مقاومت‌ها به صورت سری

با توجه به مطالبی که تاکنون فراگرفته‌اید، می‌توانیم نتیجه بگیریم که در اتصال سری مقاومت‌های اهمی، زمینه‌هایی مانند ساختن مقاومت معادل، کاهش جریان مدار و تقسیم ولتاژ فراهم می‌شود.

اگر بخواهیم از یک ولتاژ مشخص ولتاژ کمتری داشته باشیم، راه عملی آن است که با استفاده از دو مقاومت، افت ولتاژ لازم را تهیه کنیم و مورد استفاده قرار دهیم، مثلاً از ولتاژ ۱۰ ولت، ۶ ولت آن مورد نیاز است. برای تأمین این ولتاژ، مطابق شکل ۱۹ــ۴ منبع ۱۰ ولتی را با دو مقاومت ۴ و ۶ کیلو اهمی سری می‌کنیم. سپس از افت ولتاژ روی مقاومت ۶ کیلو اهمی که ۶ ولت است، می‌توانیم استفاده نماییم.

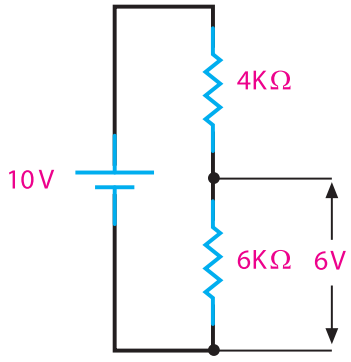

شکل ۱۹ــ۴ – تقسیم ولتاژ

کارگروهی

در مدار شکل ۱۹ــ۴ اگر در دو سر مقاومت ۶ کیلو اهمی مقاومت ۱۰ اهمی قرار دهیم، آیا مقدار ولتاژ خروجی همان ۶ ولت است؟ پاسخ دهید.

فیلم

فیلم کاربرد رئوستا و پتانسیومتر را ببینید.

CarGeek.Live

CarGeek.Live

۸ــ۴ــ رئوستا و پتانسیومتر

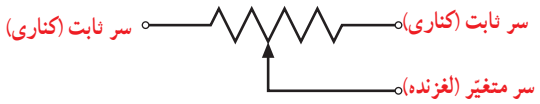

همان‌طور که اشاره شد، برای تقسیم ولتاژ و به دست آوردن ولتاژ دلخواه می‌توانیم از مقاومت‌های ثابت استفاده کنیم. در عمل، بیشتر از مقاومت‌های متغیر استفاده می‌شود، که به‌وسیلهٔ این مقاومت‌های متغیر می‌توان ولتاژهای متغیری از حداقل تا حداکثر ولتاژ منبع به دست آورد. مقاومت‌های متغیر به صورت رئوستا و پتانسیومتر در مدار بسته می‌شود. شکل ۲۰ــ۴ نمای فنی یک مقاومت متغیر را نشان می‌دهد.

شکل ۲۰ــ۴ــ نماد الکتریکی مقاومت متغیر

سر لغزنده یا متغیر سری است که می‌تواند روی سطح خارجی مقاومت حرکت کند و مقدار مقاومت را نسبت به سرهای ثابت تغییر دهد. اگر از دوسر مقاومت متغیر (یک سر ثابت و یک سر لغزنده) در مدار استفاده شود، در این حالت مقاومت متغیر به صورت رئوستا در مدار قرار می‌گیرد. با حرکت سر لغزنده، مقدار مقاومت رئوستا (مقاومت مدار) تغییر می‌کند. با تغییر مقاومت مدار، می‌توانیم شدت جریان مدار را تغییر دهیم.

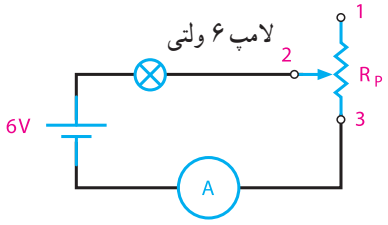

رئوستا برای کنترل شدت جریان مدار به کار می‌رود و در مدار به صورت سری بسته می‌شود. شکل ۲۱ــ۴ اتصال رئوستا را در مدار نشان می‌دهد.

شکل ۲۱ــ۴ــ اتصال رئوستا در مدار

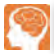

با تغییر سر لغزنده از شماره ۲ به ۳ مقدار مقاومت مدار کاهش می‌یابد. با کاهش مقاومت مدار جریان آن افزایش می‌یابد و روشنایی لامپ بیشتر می‌شود. در نقطه ۳ مقاومت R_P حداقل می‌شود و شدت جریان به حداکثر مقدار خود می‌رسد.

بارش فکری

در صورتی که سر لغزنده شماره ۲ را به پایه یک نزدیک کنیم، چه اتفاقی در مدار می‌افتد؟ از طریق بارش فکری بحث را جمع‌بندی کنید.

مثال ۲

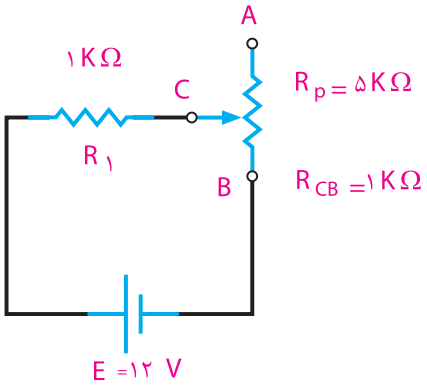

: شدت جریان مدار شکل ۲۲ــ۴ را در حالت‌های زیر به دست آورید.

۱ــ سر لغزنده C در نقطه A قرار دارد.

۲ــ سر لغزنده C در نزدیکی نقطه B قرار دارد، به‌طوری که $R_{CB}=1k\Omega$ می‌شود.

۳ــ سر لغزنده بین A و B قرار دارد و آن را دو قسمت می‌کند.

شکل ۲۲ــ۴ــ مدار مثال ۲

راه‌حل :

حالت ۱ : $R_T = R_1 + R_P = 1k\Omega + 5k\Omega = 6k\Omega$

$$I = \frac{12V}{6\times10^3} = 2mA$$

حالت ۲ : $R_T = R_1 + R_{CB} = 1k\Omega + 1k\Omega = 2k\Omega$

$$I = \frac{12V}{2\times10^3} = 6mA$$

CarGeek.Live

CarGeek.Live

حالت ۳ :

$$R_T = R_۱ + \frac{R_p}{۲} = ۱ + ۲/۵ = ۳/۵ k\Omega$$

$$I = \frac{۱۲}{۳/۵} = ۳/۴ mA$$

از مثال فوق مشخص می‌شود که مقاومت مدار در حالت ۱ برابر ۶kΩ و شدت جریان ۲ m A است. در حالت ۲ مقاومت مدار کاهش یافته و به ۲kΩ رسیده‌است، در نتیجه، شدت جریان افزایش می‌یابد و به ۶ mA می‌رسد. در حالت ۳ مقدار مقاومت بین حالت ۱ و ۲ قرار دارد و جریان مدار ۳/۴ میلی‌آمپر است.

بنابراین، با قرار گرفتن یک رئوستا به طور سری در مدار، شدت جریان کنترل می‌شود.

بحث کنید

در مدار شکل ۲۲ــ۴ اگر پایه C را به A اتصال کوتاه کنیم، چه تغییری در کار مدار ایجاد می‌شود؟ نتایج را به کلاس ارائه کنید.

اگر از هر سه سر مقاومت متغیر(دوسر ثابت و یک سر لغزنده) در مدار استفاده شود، مقاومت متغیر به صورت پتانسیومتر در مدار قرار می‌گیرد. با حرکت سر لغزنده، مقدار مقاومت آن نسبت به سرهای ثابت تغییر می‌کند. با قرار دادن ولتاژی به دو سر ثابت می‌توان از سر لغزنده و یکی از سرهای کناری، ولتاژهای متغیر مورد نیاز را دریافت کرد.

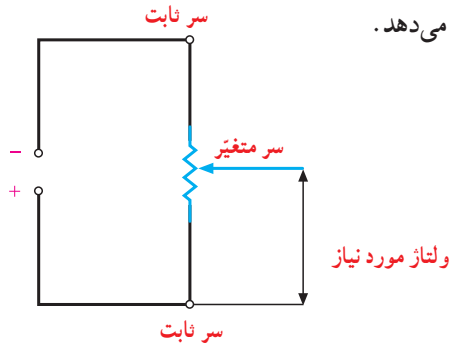

پتانسیومتر را برای دریافت ولتاژهای کمتر از ولتاژ منبع به کار می‌برند. شکل ۲۳ــ۴ اتصال پتانسیومتر را به مدار نشان می‌دهد.

شکل ۲۳ــ ۴ ــ اتصال پتانسیومتر در مدار

با وصل کردن ولتاژ منبع به دو سر مقاومت متغیر (پتانسیومتر)، و تنظیم سر لغزنده، ولتاژ مورد نیاز را از سر ثابت و سر لغزنده دریافت می‌کنیم.

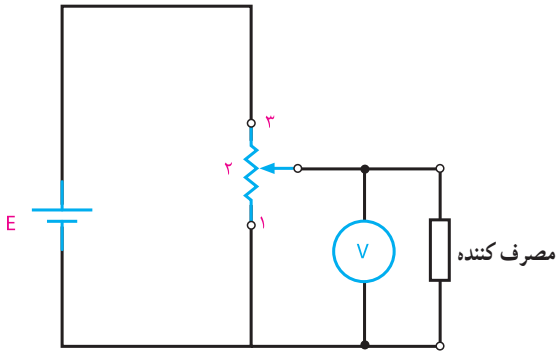

پتانسیومتر در مدار به صورت موازی بسته می‌شود و مقدار ولتاژ مورد نیاز به مصرف‌کننده را تأمین می‌کند.

شکل ۲۴ــ۴ــ دریافت ولتاژ متغیر

طبق شکل ۲۴ــ۴ هر قدر سر لغزنده شماره ۲ به پایهٔ شماره ۳ نزدیک‌تر شود، ولت‌متر ولتاژ بیشتری را نشان می‌دهد. بنابراین متناسب با ولتاژ مورد نیاز مصرف‌کننده، می‌توان سر لغزنده شماره ۲ را در محل مناسب قرار داد.

پاسخ دهید

آیا مشکلی که در ارتباط با تقسیم ولتاژ با مقاومت ثابت مطرح کردیم، با استفاده از پتانسیومتر برطرف شده است؟ چرا؟

مثال ۳

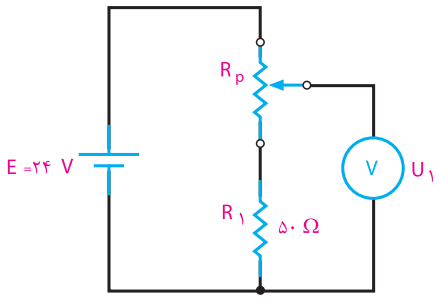

: در شکل ۲۵ــ۴ برای دریافت ولتاژ از ۶ تا ۲۴ ولت، چه پتانسیومتری را در مدار قرار می‌دهید؟

شکل ۲۵ــ ۴ ــ مدار مثال ۳

CarGeek.Live

CarGeek.Live

راه حل :

$$U_1 = E\frac{R_1}{R_1 + R_P}$$

$$U_1(R_1 + R_P) = ER_1 \Rightarrow U_1R_1 + U_1R_P = ER_1$$

$$U_1R_P = ER_1 - U_1R_1$$

$$R_P = \frac{R_1(E - U_1)}{U_1}$$

$$R_P = ۵۰ \times \frac{(۲۴ - ۶)}{۶} = \frac{۵۰ \times ۱۸}{۶} = ۱۵۰\Omega$$

بارش فکری

آیا روش ساده‌تری برای حل مثال ۳ وجود دارد؟ از طریق بارش فکری پاسخ دهید.

۹ــ۴ــ کاربرد مقاومت‌های متغیر

شدت صدای رادیو و فرستنده‌ها و گیرنده‌های دیگر و نیز روشنایی تصویر تلویزیون به کمک ولوم‌هایی که در جلوی دستگاه تعبیه شده‌است، کم و زیاد می‌شود.

این ولوم‌ها چیزی جز مقاومت‌های متغیر نیستند که به صورت رئوستا و پتانسیومتر در مدار قرار گرفته‌اند.

نرم افزار

با استفاده از نرم‌افزاری که در اختیار دارید، مدارهای رئوستا و پتانسیومتر را تمرین کنید.

فعالیت

ویژگی‌های مدارهای سری را بنویسید و در کلاس به بحث بگذارید.

بارش فکری

مفهوم کلمه ولوم (volume) را با استفاده از فرهنگ لغت بیابید و از طریق بارش فکری مفهوم آن را نهادینه کنید.

الگوی پرسش (ارزشیابی واحد یادگیری ۴ از فصل اول) :

۱ یک مدار سری مقاومتی چگونه شکل می‌گیرد؟

۲ ویژگی‌های مدار سری را نام ببرید.

۳ ولتاژ کل در مدار سری با توجه به مقدار مقاومت‌ها به چه نسبتی بین آنها تقسیم می‌شود؟

۴ چگونگی استفاده از رئوستا و پتانسیومتر را در مدار با رسم شکل شرح دهید.

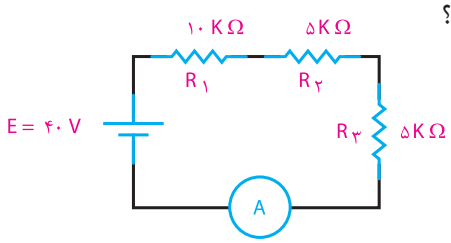

۵ در مدار ۲۶ــ۴ مقدار مقاومت کل و جریان مدار چقدر است؟

شکل ۲۶ــ۴ ــ مدار سؤال ۵

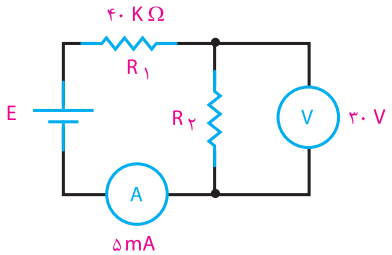

۶ در مدار شکل ۲۷ــ۴ مقدار R_2 و E چقدر است؟

شکل ۲۷ــ۴ــ مدار سؤال ۶

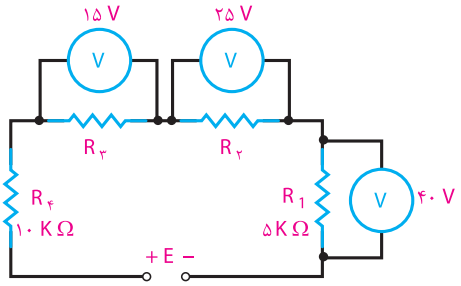

۷ در مدار شکل ۲۸ــ۴ مقدار E چقدر است؟

شکل ۲۸ــ۴ــ مدار سؤال ۷

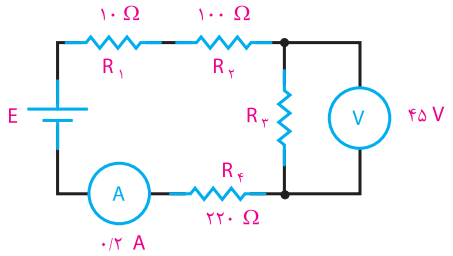

۸ مقاومت معادل مدار شکل ۲۹ــ۴ چقدر است؟

شکل ۲۹ــ۴ــ مدار سؤال ۸

CarGeek.Live

CarGeek.Live

فیلم

فیلم مدارهای موازی را ببینید.

۱۰ــ۴ــ اتصال مقاومت‌ها به طور موازی

اگر بخواهند چند مصرف‌کننده با ولتاژ مساوی را هم‌زمان به یک منبع ولتاژ اتصال دهند، آنها را به صورت موازی به دو سر منبع ولتاژ متصل می‌کنند.

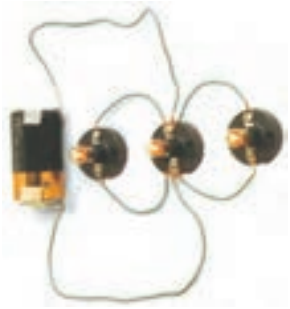

در مدار موازی شکل ۳۰ــ۴ یک طرف همه مصرف‌کننده‌ها به یک قطب منبع و طرف دیگر همه آنها به قطب دیگر منبع وصل شده است.

شکل ۳۰ــ۴ــ اتصال لامپ‌ها به طور موازی

۱۱ــ۴ــ ولتاژها در مدار موازی

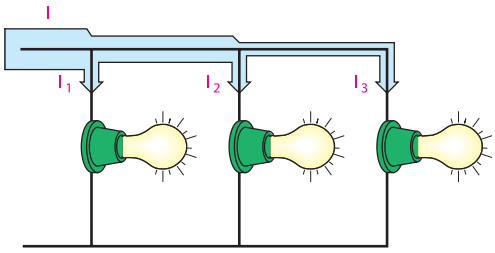

مقدار ولتاژها در دو سر همه مصرف‌کننده‌ها در اتصال موازی، یکسان و برابر با ولتاژ منبع تغذیه است. بدیهی است در صورت متفاوت بودن مقدار مقاومت مصرف‌کننده جریان عبوری از آنها متفاوت خواهد بود. (شکل ۳۱ــ۴)

شکل ۳۱ــ۴ ــ مسیرهای جریان و اندازه آن در مدار موازی

۱۲ــ۴ــ جریان در مدار موازی

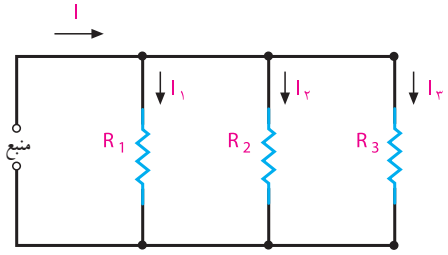

در مدار موازی، بیش از یک مسیر برای عبور جریان وجود دارد. هریک از مسیرهای موازی را **شاخه** می‌گویند. در شکل ۳۲ــ۴ مسیرهای موازی را مشاهده می‌کنید که نقشه فنی آنها در شکل ۳۲ــ۴ رسم شده‌است.

شکل ۳۲ــ۴ــ مدار موازی با چند شاخه

در مدار شکل ۳۲ــ۴، شدت جریان کل، با مجموع شدت جریان‌های شاخه‌های موازی برابر است، در صورتی که ولتاژ دو سر هر شاخه با ولتاژ دو سر شاخه‌های دیگر مساوی و برابر با ولتاژ دو سر منبع است. از این‌رو با استفاده از روابط قانون اهم، شدت جریان هر شاخه و شدت جریان کل را می‌توان به دست آورد.

شدّت جریان شاخهٔ nام $I_n = \frac{E}{R_n}$

شدّت جریان کل مدار $I_t = I_۱ + I_۲ + I_۳$

در صورت مساوی بودن مقاومت‌های هر شاخه در مدار، جریان عبوری از شاخه‌ها با هم برابر است. در صورت نامساوی بودن مقاومت‌ها، جریان عبوری از هر شاخه به نسبت مقدار مقاومت آن شاخه تغییر خواهد کرد.

نکته

مقدار جریان عبوری از هر شاخه در مدار موازی نسبت عکس با مقدار مقاومت آن شاخه دارد. زیرا :

$$I^{\uparrow} = \frac{E}{R_{\downarrow}} \quad \text{یا} \quad I_{\downarrow} = \frac{E}{R^{\uparrow}}$$

CarGeek.Live

CarGeek.Live

۱۳ــ۴ــ مقاومت در مدار موازی

مقاومت معادل : مقاومت کل(معادل) در مدار موازی، مقاومتی است که به جای مقاومت‌های موازی قرار می‌گیرد و شدت جریان کل مدار را تغییر نمی‌دهد. در مدار موازی، با افزایش شاخه‌های مدار تعداد مسیرهای جریان زیادتر می‌شود و شدت جریان کل افزایش می‌یابد. در شکل ۳۲ــ۴ جریان کل و جریان شاخه‌ها مشخص شده‌است.

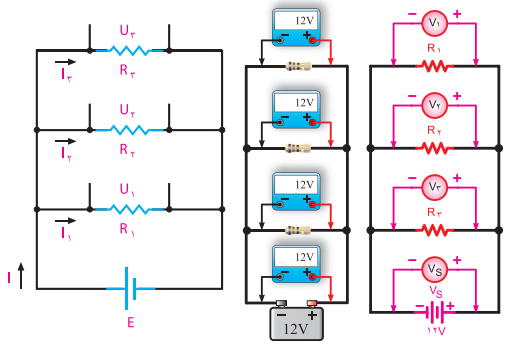

مدار شکل ۳۳ــ۴ را با سه مقاومت R_1 ، R_2 و R_3 در نظر می‌گیریم.

شکل ۳۳ــ ۴ــ مدار با سه مقاومت موازی

در مدار موازی ولتاژ منبع با ولتاژ دو سر شاخه‌ها برابر است و جریان کل از مجموع جریان‌های شاخه‌ها به دست می‌آید. با توجه به این نکات می‌توانیم رابطه مربوط به مقدار مقاومت معادل را به دست آوریم.

$$E = U_1 = U_2 = U_3 \qquad (1)$$

$$I = I_1 + I_2 + I_3 \qquad (2)$$

طبق قانون اهم می‌توان نوشت :

$$I = \frac{E}{R_t} \ , \ I_1 = \frac{E}{R_1} \ , \ I_2 = \frac{E}{R_2} \ , \ I_3 = \frac{E}{R_3}$$

مقادیر معادل جریان‌ها را در رابطه ۲ می‌گذاریم :

$$\frac{E}{R_t} = \frac{E}{R_1} + \frac{E}{R_2} + \frac{E}{R_3}$$

با فاکتورگیری و حذف E از طرفین تساوی، به رابطه ۳ می‌رسیم.

$$\frac{E}{R_t} = E\left(\frac{1}{R_1} + \frac{1}{R_2} + \frac{1}{R_3}\right)$$

$$\boxed{\frac{1}{R_t} = \frac{1}{R_1} + \frac{1}{R_2} + \frac{1}{R_3}} \qquad (3)$$

حالات خاص

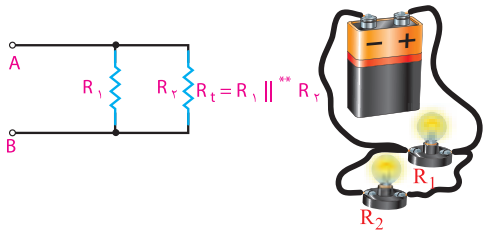

الف) رابطه مقاومت معادل بین دو مقاومت موازی شکل ۳۴ــ۴ به صورت زیر محاسبه می‌شود.[۱و۲]

$$\frac{1}{R_{AB}} = \frac{1}{R_t} = \frac{1}{R_1} + \frac{1}{R_2}$$

$$\frac{1}{R_t} = \frac{R_2 + R_1}{R_1 R_2} \Rightarrow R_t = \frac{R_1 R_2}{R_2 + R_1}$$

شکل ۳۴ــ ۴ــ مدار موازی با دو مقاومت

ب) در صورتی که مقاومت‌های موازی شده باهم مساوی باشند، مقاومت معادل به صورت زیر بدست می‌آید :

$$\frac{1}{R_t} = \frac{1}{R} + \frac{1}{R} + \cdots + \frac{1}{R}$$

تا n

$$\frac{1}{R_t} = \frac{1}{R}(1 + 1 + \cdots + 1)$$

$$\frac{1}{R_t} = \frac{1}{R} \times n = \frac{n}{R}$$

$$R_t = \frac{R}{n}$$

n تعداد مقاومت‌های موازی شده و R یکی از مقاومت‌هاست.

مثال ۴

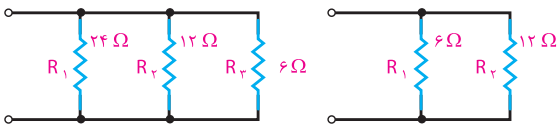

: مقاومت معادل مدارهای شکل ۳۵ــ۴ را به‌دست‌آورید :

ب الف

شکل ۳۵ــ ۴ــ مدار مثال ۴

۱ــ معمولاً مقاومت معادل در مدار موازی را به R_{eq} نشان می‌دهند. eq مخفف کلمه equivalent به معنای معادل است ولی در این کتاب جهت سادگی، مقاومت معادل در مدار موازی نیز با R_t نمایش داده شده‌است.

۲ــ علامت دو خط موازی را برای اختصار در به کار بردن کلمه موازی به کار می‌برند، مثلاً $R_1 || R_2$ یعنی R_1 موازی R_2 است.

CarGeek.Live

CarGeek.Live

مقاومت معادل مدار الف برابر است با :

$$R_t = \frac{R_1R_2}{R_1+R_2} = \frac{6\times12}{6+12} = \frac{72}{18} = 4\Omega$$

همچنین در مدار ب مقاومت معادل برابر است با :

$$\frac{1}{R_t} = \frac{1}{R_1}+\frac{1}{R_2}+\frac{1}{R_3} = \frac{1}{24}+\frac{1}{12}+\frac{1}{6}$$

$$\frac{1}{R_t} = \frac{1+2+4}{24} = \frac{7}{24}\ ,\ R_t = \frac{24}{7} = 3/43\Omega$$

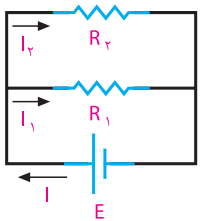

پ ــ با توجه به مدار ۳۶ــ۴ و به کارگیری قانون اهم برای هر شاخه، به این نتیجه می‌رسیم :

رابطه (۱) $E=I_1R_1$

رابطه (۲) $E=I_2R_2$

رابطه (۳) برای مقاومت کل $E=IR_t$

شکل ۳۶ــ۴

مقاومت معادل مدار فوق برابر است با

$$R_t = \frac{R_1R_2}{R_1+R_2} \qquad (4)$$

از رابطه ۱ جریان I_1 را به دست می‌آوریم.

$$I_1 = \frac{E}{R_1} \qquad (5)$$

رابطه ۴ را در رابطه ۳ قرار می‌دهیم :

$$E = I\frac{R_1R_2}{R_1+R_2}$$

حال اگر مقدار E را در رابطه ۵ جایگزین کنیم، خواهیم داشت :

$$I_1 = \frac{I\frac{R_1R_2}{R_1+R_2}}{R_1}$$

$$I_1 = I\frac{R_1R_2}{R_1(R_1+R_2)} \Rightarrow I_1 = I\frac{R_2}{R_1+R_2}$$

نتیجه

جریان کل در شاخه‌های موازی با توجه به مقدار مقاومت‌های هر شاخه تقسیم می‌شود (مقاومت کمتر ــ جریان بیشتر).

I_2 نیز به ترتیب زیر به‌دست می‌آید.

$$I_2 = \frac{E}{R_2}$$

$$I_2 = \frac{I\frac{R_1R_2}{R_1+R_2}}{R_2} = I\frac{R_1R_2}{R_1+R_2}$$

با حذف R_2 از صورت و مخرج داریم :

$$I_2 = I\frac{R_1}{(R_1+R_2)}$$

کارگروهی

با توجه به روش به دست آوردن جریان I_1 بر حسب I و مقادیر مقاومت R_1 و R_2، اثبات کنید که :

$$I_1 = I\frac{R_2}{(R_1+R_2)}$$

مثال ۵

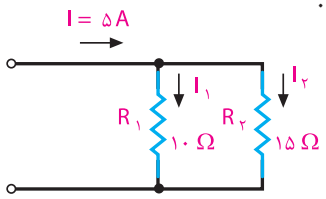

: شدت جریان هر شاخه در مدار شکل ۳۷ــ۴ را به دست آورید.

شکل ۳۷ــ۴ــ مدار مثال ۵

توجه :

رابطه جریان شاخه R_1 :

$$I_1 = I\frac{R_2}{(R_1+R_2)}$$

$$I_1 = \frac{5\times15}{15+10}$$

جریان شاخه R_1 :

$$I_1 = \frac{75}{25} = 3A$$

جریان شاخه R_2 :

$$I_2 = I - I_1 = 5-3 = 2A$$

یا

$$I_2 = I\times\frac{R_1}{R_1+R_2} = 5\frac{10}{25} = 2A$$

CarGeek.Live

CarGeek.Live

مثال ۶

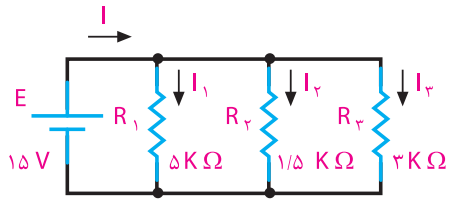

: در مدار شکل ۳۸ـ۴ شدت جریان هر شاخه و شدت جریان کل را به‌دست آورید.

شکل ۳۸ــ ۴ــ مدار مثال ۶

راه‌حل :

$$I_۱ = \frac{E}{R_۱} = \frac{۱۵V}{۵\times ۱۰^{+۳}} = ۳mA$$

$$I_۲ = \frac{E}{R_۲} = \frac{۱۵V}{۱/۵\times ۱۰^{۳}} = ۱۰mA$$

$$I_۳ = \frac{E}{R_۳} = \frac{۱۵V}{۳\times ۱۰^{۳}} = ۵mA$$

$$I = I_۱ + I_۲ + I_۳$$

$$I = ۳ + ۱۰ + ۵ \qquad I = ۱۸mA$$

فعالیت

ویژگی‌های مدارهای موازی را بنویسید و در کلاس به بحث بگذارید.

الگوی پرسش (ارزشیابی واحد یادگیری ۴ از فصل اول) :

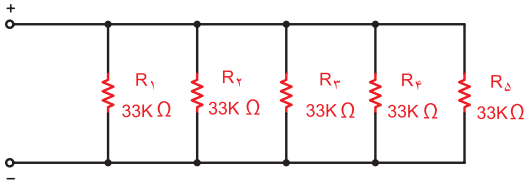

۱ مقاومت معادل را در شکل ۳۹ـ۴ به دست آورید.

شکل ۳۹ــ۴ــ مدار سؤال ۱ الگوی پرسش

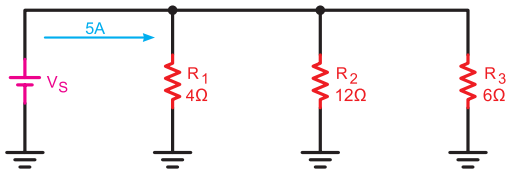

۲ با توجه به مدار شکل ۴۰ـ۴ مقدار ولتاژ منبع تغذیه را محاسبه کنید.

شکل ۴۰ــ۴ــ مدار سؤال ۲ الگوی پرسش

۳ ولتاژ هر یک از مقاومت‌های شکل ۴۰ـ۴ را به‌دست آورید.

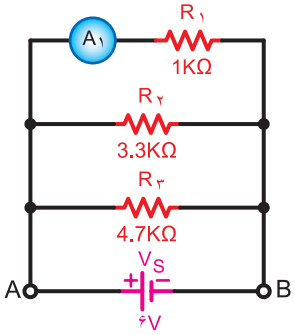

۴ جریان هر یک از مقاومت‌های شکل ۴۱ـ۴ را به دست آورید.

شکل ۴۱ــ۴ــ مدار سؤال ۴ الگوی پرسش

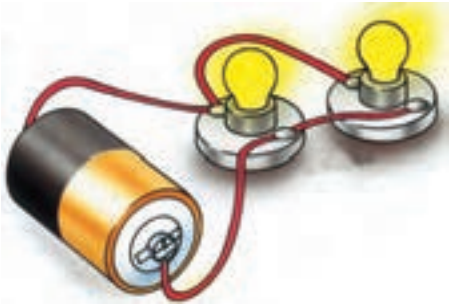

۵ دو لامپ با مقاومت داخلی ۴ اهم مطابق شکل ۴۲ـ۴ با هم موازی شده‌اند و به باتری ۱/۵ ولتی اتصال می‌یابند. جریان کل عبوری از مدار و جریان هر یک از لامپ‌ها چقدر است؟

شکل ۴۲ــ۴ــ مدار سؤال ۵ الگوی پرسش

۶ در مداری با چهار مقاومت مساوی ۱۰ کیلو اهم که به صورت موازی بسته شده‌اند، مقاومت معادل از رابطه ..... به دست می‌آید و مقدار مقاومت معادل برابر با ..... است.

۷ در مدار موازی، مقاومت کل از کوچک‌ترین مقاومت بزرگ‌تر است.

درست ☐ نادرست ☐

۸ در مدار موازی، جریان مقاومت کوچک‌تر از جریان بقیه مقاومت‌ها بزرگ‌تر است.

درست ☐ نادرست ☐

CarGeek.Live

CarGeek.Live

ارزشیابی شایستگی پودمان ۱ : مبانی الکتریسیته

رشته تحصیلی : الکترونیک		پایه : دهم			سال تحصیلی : ۹۷ــ۱۳۹۶	
کد رشته : ۷۱۴۱۰		کد درس :			کد کتاب : ۲۱۰۲۷۵	
عنوان پودمان	تکالیف عملکردی (واحدهای یادگیری)	استاندارد عملکرد	نتایج ممکن	شاخص تحقق		نمره
پودمان ۱ : مبانی الکتریسیته	۱ــ کلیات، کمیت‌ها و مفاهیم الکتریکی	۱ــ فعالیت‌های علمی دانشمندان مرتبط با رشته		بالاتر از حد انتظار	اجرای کلیه بندها و طرح مسئله‌های چالش برانگیز درباره قانون اهم	۳
		۲ــ وظایف شاغلین مرتبط با رشته				
		۳ــ پس‌ماندهای رشته الکترونیکی و راه‌های کاهش آن		در حد انتظار	اجرای بندهای ۲، ۳، ۴ و ۵	۲
	۲ــقوانین‌الکتریسیته	۴ــ تبدیل یکاها				
		۵ــ به‌کارگیری قانون اهم و انجام محاسبه در مدارهای سری و موازی		پایین‌تر از حد انتظار	اجرای بندهای ۱، ۲ و ۳	۱
	نمره مستمر از ۵					
	نمره شایستگی پودمان					
	نمره پودمان از ۲۰					

ــ نمره شایستگی پودمان منحصراً شامل نمرات ۱، ۲ یا ۳ است.

ــ زمانی هنرجو شایستگی کسب می‌کند که در ارزشیابی پودمان حداقل نمره شایستگی ۲ را اخذ کند.

ــ حداقل نمره قبولی پودمان ۱۲ از ۲۰ است.

ــ نمره کلی درس زمانی لحاظ می شود که هنرجو در کلیه پودمان‌ها، شایستگی مورد نیاز را کسب نماید.

CarGeek.Live

CarGeek.Live

CarGeek.Live

CarGeek.Live

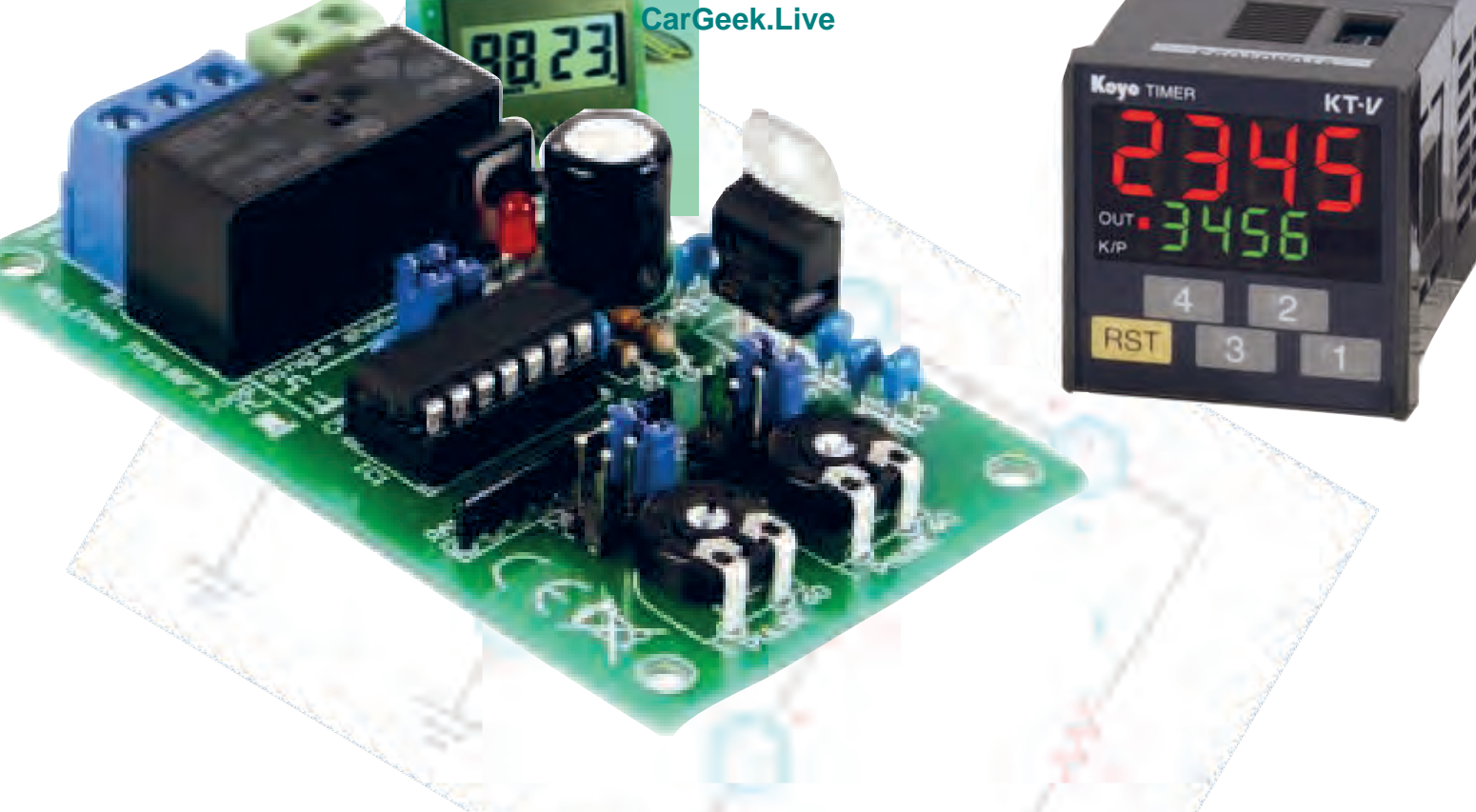

پودمان دوم

مدارهای الکتریکی DC

واحد یادگیری۵ : کسب شایستگی در حل مسائل مدارهای سری، موازی، «سری موازی».

واحد یادگیری۶ : کسب شایستگی در استفاده از قوانین کلیدی حاکم بر مدارهای الکتریکی در حل مسائل مرتبط با مدارهای الکتریکی با توجه به استاندارد عملکرد در دنیای کار.

واحد یادگیری۷ : کسب شایستگی در اتصال پیل‌ها و باتری‌ها و اجرای محاسبات مربوطه.

واحد یادگیری۸ : کسب شایستگی در تحلیل رفتار سلف و خازن در جریان مستقیم و انجام محاسبات مربوطه.

CarGeek.Live

CarGeek.Live

واحد یادگیری ۵

مدارهای سری ــ موازی و ترکیبی

۱ــ۵ــ مدارهای ترکیبی (سری ــ موازی)

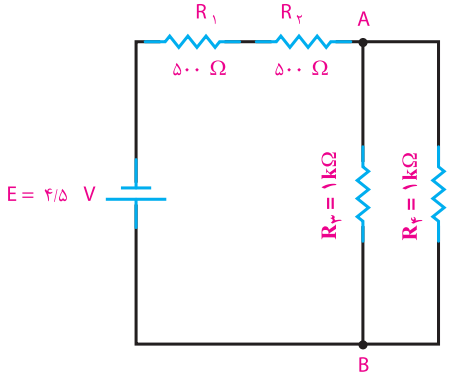

مدار ترکیبی «سری موازی» به مداری گفته می‌شود که در آن ترکیبی از مقاومت‌های سری و موازی وجود داشته باشد. در شکل ۱ــ۵ نقشه فنی مدار «سری ــ موازی» اهمی را مشاهده می‌کنید.

شکل ۱ــ۵ــ مدار مختلط (سری ــ موازی)

مدارهای «سری ــ موازی» از قوانین مربوط به مدار سری و موازی تبعیت می‌کنند. مثلاً در شکل ۱ــ۵ مقاومت‌های $R_۱$ و $R_۲$ به طور سری و مقاومت‌های $R_۳$ و $R_۴$ به طور موازی بسته شده‌اند.

مقاومت معادل قسمت سری را R_x می‌نامیم. مقدار R_x برابر است با :

$$R_x=R_۱+R_۲$$

$$R_x=۵۰۰+۵۰۰=۱۰۰۰\Omega=۱K\Omega$$

مقاومت معادل قسمت موازی را R_y می‌نامیم. مقدار R_y برابر است با :

$$R_y=R_۳||R_۴$$

$$R_y=\frac{۱۰۰۰}{۲}=۵۰۰\Omega=۰/۵\,k\Omega$$

مقاومت R_x، (معادل مقاومت‌های سری $R_۱$ و $R_۲$) و R_y، (معادل مقاومت‌های موازی $R_۳$ و $R_۴$) با هم به صورت سری بسته شده‌اند، لذا معادل آن دو، یعنی R_t، برابر است با :

$$R_t=R_x+R_y$$

$$R_t=۱+۰/۵=۱/۵\,k\Omega$$

در شکل‌های ۲ــ۵ و ۳ــ۵ مدارهای هر یک از مراحل رسم شده است.

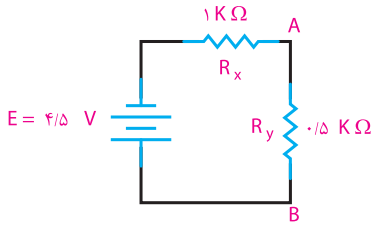

شکل ۲ــ۵ــ مدار اصلی معادل R_x و R_y

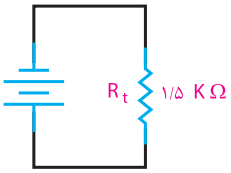

شکل ۳ــ۵ــ مدار معادل نهایی

جریان کل از رابطه زیر به دست می‌آید.

$$I=\frac{E}{R_t}=\frac{۴/۵V}{۱/۵k\Omega}=۳mA$$

در شکل ۲ــ۵ شدت جریان کل از مقاومت معادل R_x عبور می‌کند. با داشتن جریان عبوری از R_x می‌توان افت ولتاژ دو سر آن را حساب کرد.

$$U_{Rx}=I.R_x$$

$$U_{Rx}=۳mA\times۱k\Omega=۳V$$

CarGeek.Live

CarGeek.Live

ولتاژ دو سر بخش موازی (R_Y) یعنی U_{AB} برابر است با :

$U_{AB}=E-U_{Rx}$

$U_{AB}=U_{Ry}=۴/۵V-۳V=۱/۵V$

جریان کل، بعد از عبور از مقاومت‌های $R_۱$ و $R_۲$ در نقطه A تقسیم می‌شود. جریان هر شاخه را محاسبه می‌کنیم.

$$I_{R_۳}=\frac{U_{AB}}{R_۳}=\frac{۱/۵V}{۱k\Omega}=۱/۵mA$$

$$I_{R_۴}=\frac{U_{AB}}{R_۴}=\frac{۱/۵V}{۱k\Omega}=۱/۵mA$$

نکته

برای حل مدارهای ترکیبی معمولاً R_x و R_y را به صورت $R_{۱۲}$ و $R_{۳۴}$ نشان می‌دهند، که منظور از $R_{۱۲}$ مجموعه سری مقاومت $R_۱$ و $R_۲$ و منظور از $R_{۳۴}$ مجموعه موازی مقاومت‌های $R_۳$ و $R_۴$ است.

پاسخ‌دهید

آیا روش دیگری برای محاسبه جریان‌های $I_{R۳}$ و $I_{R۴}$ وجود دارد؟ در صورت مثبت بودن پاسخ، جریان‌ها را با روش پیشنهادی خود محاسبه کنید.

مثال ۱

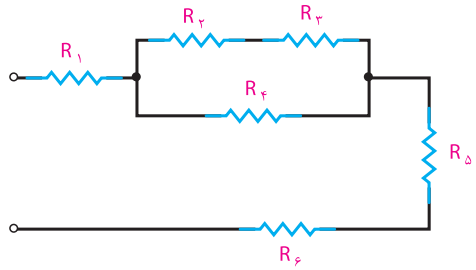

: در مدار شکل ۴ــ۵ مشخص کنید کدام مقاومت‌ها با هم سری و کدام مقاومت‌ها با هم موازی هستند؟

شکل ۴ــ ۵ مدار مثال ۱

حل : $R_۲$ و $R_۳$ با هم سری، $R_{۲,۳}$ با $R_۴$ موازی و $R_۱$ و ($R_{۲,۳,۴}$) و $R_۵$ و $R_۶$ با هم سری‌اند. خلاصه این توضیح را به صورت زیر می‌توان نوشت :

$R_t=R_۱+[(R_۲+R_۳)||R_۴]+R_۵+R_۶$

مثال ۲

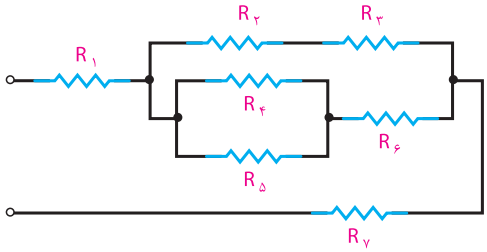

: در مدار شکل ۵ــ۵ مقاومت‌های سری و موازی را با استفاده از نمادهای تعریف شده بنویسید.

شکل ۵ــ۵ــ مدار مثال ۲

حل :

$R_t=R_۱+\{(R_۲+R_۳)||[(R_۴||R_۵)+R_۶]\}+R_۷$

بارش فکری

از طریق بارش فکری، موارد کاربرد مدارهای ترکیبی را در دستگاه‌های الکترونیکی بیابید و نتیجه‌گیری کنید.

مثال ۳

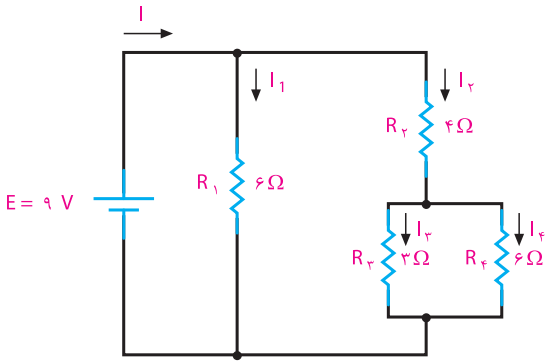

: مقاومت معادل، جریان کل و جریان هر شاخه از مدار شکل ۶ــ۵ را به دست آورید.

شکل ۶ــ۵ مدار مثال ۳

حل :

$$R_{۳,۴}=R_۴||R_۳=\frac{۳\times۶}{۳+۶}=۲\Omega$$

$$R_{۳,۴}+R_۲=۲\Omega+۴\Omega=۶\Omega$$

مقاومت کل

$$R_t=R_۱||R_{۲,۳,۴}=\frac{۶\Omega}{۲}=۳\Omega$$

شدّت جریان کل

$$I=\frac{E}{R_t}=\frac{۹V}{۳\Omega}=۳A$$

CarGeek.Live

CarGeek.Live

بحث گروهی

بررسی کنید چرا مقاومت R_T برابر $\frac{۶}{۲}$ یعنی ۳ اهم به دست آمده است؟ نتیجه را به کلاس ارائه دهید.

شدت جریان $I_۱$ از تقسیم کردن ولتاژ منبع بر $R_۱$ به دست می‌آید.

$$I=\frac{E}{R_۱}=\frac{۹V}{۶\Omega}=۱/۵A$$

شدت جریان $I_۲$ پس از عبور از $R_۲$ به $I_۳$ و $I_۴$ تقسیم می‌شود؛ بنابراین، جریان $I_۲$ برابر است با :

$$I=I_{۲,۳,۴}=\frac{E}{R_{۲,۳,۴}}=\frac{۹V}{۶\Omega}=۱/۵A$$

شدت جریان $I_۳$ را از طریق تقسیم جریان $I_۲$ بین $R_۳$ و $R_۴$ محاسبه می‌کنیم.

$$I_۳=I_۲\frac{R_۴}{R_۴+R_۳}$$

$$I_۳=\frac{۱/۵A\times۶\Omega}{(۶+۳)\Omega}=۱A$$

جریان $I_۴$ از تفاضل شدت جریان‌های $I_۲$ و $I_۳$ به‌دست می‌آید. چرا؟

$$I_۴=I_۲-I_۳$$

$$I_۴=۱/۵A-۱A=۰/۵A$$

مثال ۴

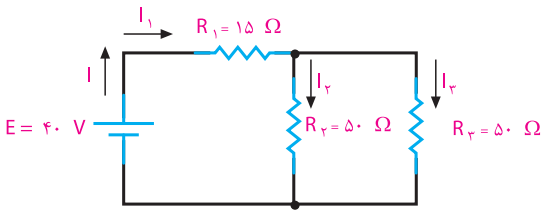

: افت ولتاژ دوسر $R_۲$ و $R_۱$ را در مدار شکل ۷ـ۵ حساب کنید.

شکل ۷ـ۵ مدار مثال ۴

حل : با محاسبه مقاومت معادل، شدت جریان کل را به دست می‌آوریم.

$$R_۲\,||\,R_۳=\frac{۵۰\Omega}{۲}=۲۵\Omega$$

$$R_t=R_۱+R_{۲,۳}$$

$$R_t=۱۵\Omega+۲۵\Omega=۴۰\Omega$$

$$I=\frac{E}{R_t}=\frac{۴۰V}{۴۰\Omega}$$

$$I=۱\ A$$

افت ولتاژ دو سر $R_۱$ از حاصل ضرب شدت جریان عبوری از آن در مقدار $R_۱$ به دست می‌آید.

$$U_{R_۱}=R_۱I_۱$$

$$I=I_۱=۱\ A$$

$$U_{R_۱}=۱۵\Omega\times۱A=۱۵V$$

یا

$$U_{R_{۲,۳}}=U_{R_۲}=U_{R_۳}=E-U_{R_۱}=۴۰-۱۵=۲۵V$$

فکر کنید

آیا روش دیگری برای محاسبه افت ولتاژ $V_{R_{۲۳}}$ وجود دارد؟ در صورت مثبت بودن پاسخ، مسئله را با روش‌های پیشنهادی خود حل کنید.

چون $R_۲$ و $R_۳$ با هم مساوی‌اند، شدت جریان کل به نسبت مساوی بین آن دو تقسیم می‌شود، یعنی :

$$I_۲=\frac{I}{۲}=\frac{۱A}{۲}=۰/۵A$$

$$U_{R_۲}=I_۲R_۲$$

$$U_{R_۲}=۰/۵A\times۵۰\Omega=۲۵V$$

نرم افزار

با استفاده از نرم‌افزاری که در اختیار دارید، مدارهای ترکیبی، سری و موازی را تمرین کنید.

CarGeek.Live

CarGeek.Live

الگوی پرسش (ارزشیابی واحد یادگیری ۵ از فصل دوم) :

۱ چرا مقاومت‌ها را موازی می‌بندند؟

۲ مقاومت معادل مدار موازی را تعریف کنید.

۳ حالت‌های خاص را در محاسبه مقاومت معادل توضیح دهید.

۴ در مدار موازی، جریان کل چگونه بین شاخه‌ها تقسیم می‌شود؟

۵ مدار ترکیبی از چه قوانینی پیروی می‌کند؟

۶ مصرف‌کننده‌های برقی به چه صورت به شبکه بسته می‌شوند؟

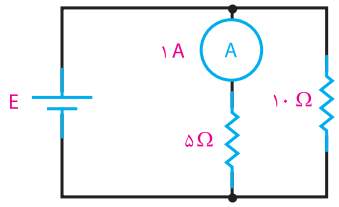

۷ در شکل ۸ـ۵ ولتاژ باتری (E) و جریان کل را محاسبه کنید.

شکل ۸ـ۵ مدار سؤال ۷

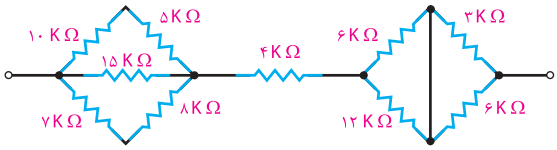

۸ مقاومت معادل مدار شکل ۹ـ۵ را محاسبه کنید.

شکل ۹ـ۵ مدار سؤال ۸

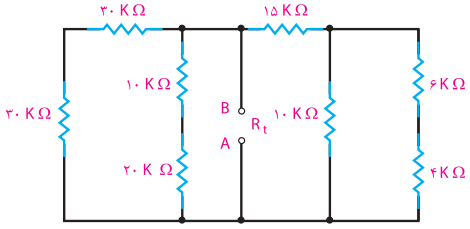

۹ مقاومت معادل مدار R_t بین دو نقطه A و B در مدار شکل ۱۰ـ۵ را محاسبه کنید. اگر بین دو نقطه A و B منبع ولتاژ ۱۰۰ ولتی وصل شود، جریان کل عبوری از مدار چند میلی‌آمپر است؟

شکل ۱۰ـ۵ ـ مدار سؤال ۹

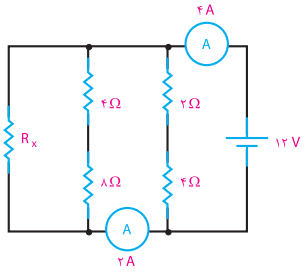

۱۰ مقدار مقاومت R_X در مدار شکل ۱۱ـ۵ را محاسبه کنید.

شکل ۱۱ـ۵ ـ مدار سؤال ۱۰

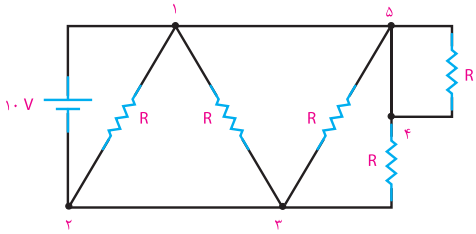

۱۱ در شکل ۱۲ـ۵ اختلاف پتانسیل‌های $U_{۱۲}$، $U_{۱۳}$، $U_{۵۳}$، $U_{۵۴}$، $U_{۴۳}$، $U_{۲۳}$ و $U_{۱۵}$ را محاسبه کنید.

شکل ۱۲ـ۵ ـ مدار سؤال ۱۱

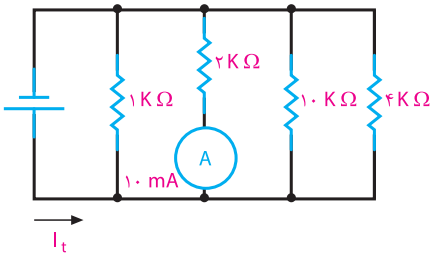

۱۲ در مدار شکل ۱۳ـ۵، جریان کل I_t را محاسبه کنید.

شکل ۱۳ـ۵ ـ مدار سؤال ۱۲

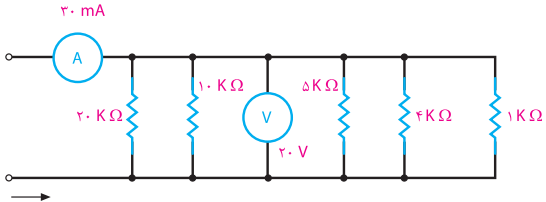

۱۳ در مدار شکل ۱۴ـ۵ کدام مقاومت باز شود (از مدار جدا شود) تا دستگاه‌های اندازه‌گیری مقدار داده شده در شکل را نشان دهند؟ فرایند محاسبات را با ذکر دلیل بنویسید.

شکل ۱۴ـ۵ ـ مدار سؤال ۱۳

CarGeek.Live

CarGeek.Live

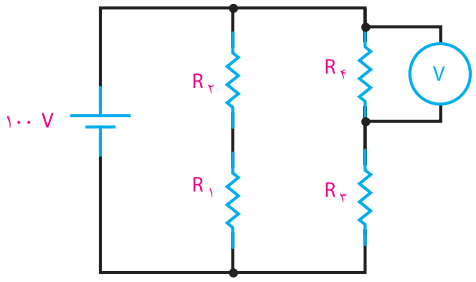

۱۴ در مدار شکل ۱۵ــ۵ در چه صورت ولت‌متر عدد صفر را نشان می‌دهد؟ فرایند محاسبات را با ذکر دلیل بنویسید.

شکل ۱۵ــ۵ ــ مدار سؤال ۱۴

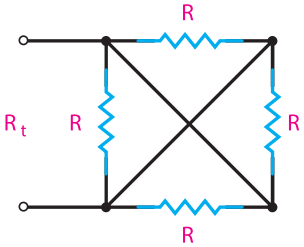

۱۵ در شکل ۱۶ــ۵ مقدار R_t را محاسبه کنید.

شکل ۱۶ــ۵ ــ مدار سؤال ۱۵

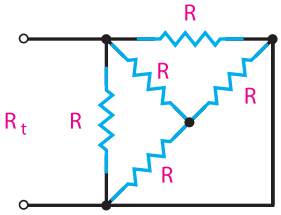

۱۶ مقاومت معادل شکل ۱۷ــ۵ را محاسبه کنید.

شکل ۱۷ــ۵ ــ مدار سؤال ۱۶

نرم افزار

هریک از مدارهای مربوط به این الگوی پرسش را به صورت نرم‌افزاری ببندید و صحت نتایج را با پاسخ‌های خود مقایسه کنید.

CarGeek.Live

CarGeek.Live

واحد یادگیری ۶

قوانین حاکم بر مدارهای الکتریکی

۱ــ۶ــ قوانین کیرشهف

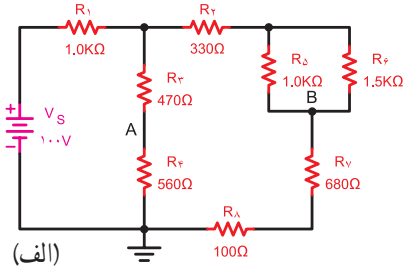

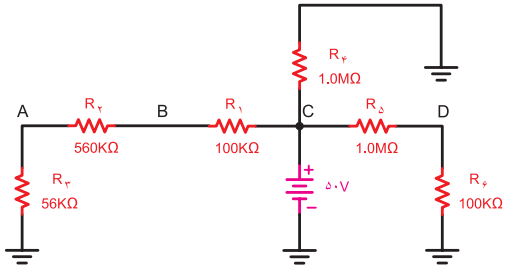

در برخی موارد برای حل مدارهای الکتریکی پیچیده‌ای مانند شکل ۱ــ۶ استفاده از قانون اهم به تنهایی کافی نیست و به کارگیری روش‌ها و قانون دیگر مربوط به الکتریسیته نیز لازم است.

در سال ۱۸۷۵ میلادی کیرشهف براساس آزمایش‌ها و تحقیقاتی که انجام داد نظریات خود را درقالب دو قانون بیان داشت.

پیش از بررسی قوانین کیرشهف باید با تعاریف شاخه، گره و حلقه آشنا شویم.

شکل ۱ــ ۶ــ نمونه‌هایی از مدارهای پیچیده

فیلم

فیلم مربوط به قوانین کیرشهف را ببینید.

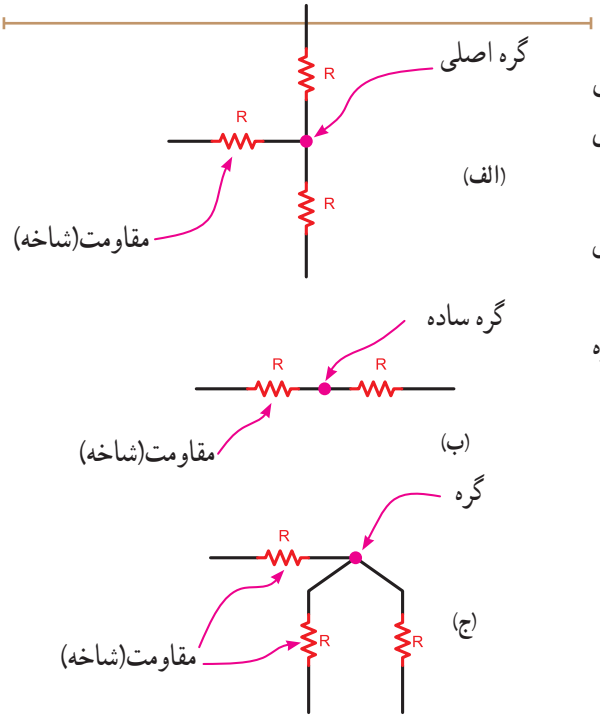

● **تعریف گره :** محل اتصال بیش از دو شاخه در یک مدار الکتریکی را «گره اصلی» می‌نامند. شکل ۲ــ۶ نمونه‌هایی از گره‌های مختلف را نشان می‌دهد. درصورتی که دو قطعه به هم وصل شوند، نقطه اتصال آنها می‌تواند یک گره ساده (فرعی) فرض شود.

شکل ۲ــ ۶ــ گره در مدارهای الکتریکی

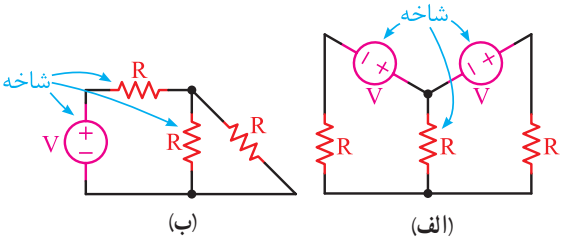

● **تعریف شاخه :** اصطلاحاً در مدارهای الکتریکی مسیری که بین دو گره قرار می‌گیرد را یک «شاخه» می‌نامند، شکل ۳ــ۶. معمولاً در هر شاخه یک قطعه یا چند قطعه به صورت سری قرار می‌گیرد.

شکل ۳ــ ۶ــ شاخه در مدارهای الکتریکی

CarGeek.Live

CarGeek.Live

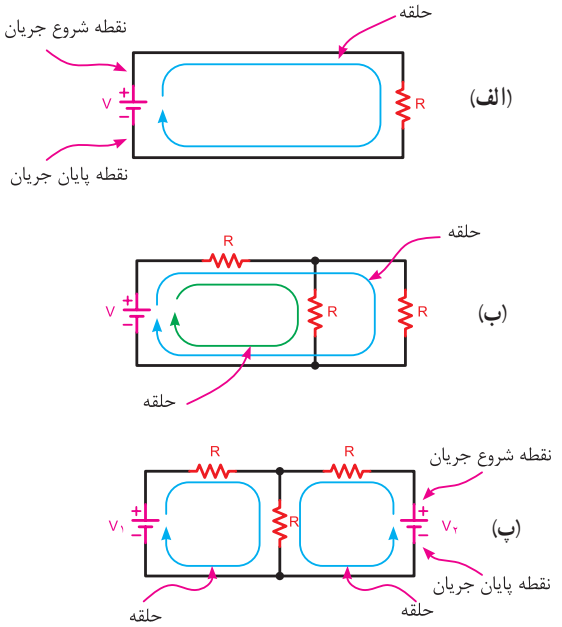

● **تعریف حلقه :** هرگاه در مداری از نقطه‌ای در مسیر جریان شروع به حرکت کنیم و دوباره به آن نقطه برسیم، مسیر طی شده را «مدار کامل» یا «حلقه» می‌نامند. در شکل ۴ــ۶ سه نمونه از انواع حلقه‌های مختلف را مشاهده می‌کنید.

شکل ۴ــ۶ــ نمونه‌هایی از حلقه در مدارهای الکتریکی

مثال ۱

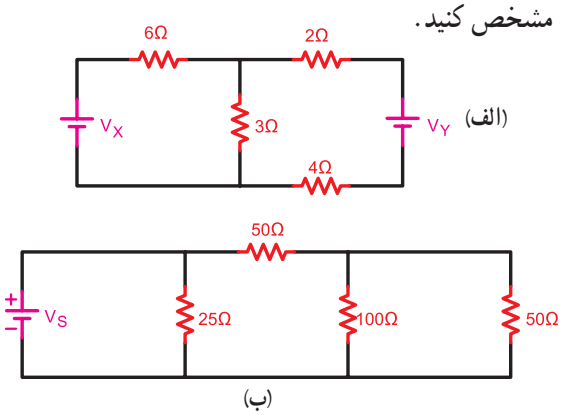

: تعداد گره‌های موجود در تصاویر شکل ۵ــ۶ را مشخص کنید.

شکل ۵ــ۶ــ مدارهای مثال ۱

حل : با توجه به تعریف گره می‌توان گره‌های موجود در مدارهای الف و ب را مطابق شکل ۶ــ۶ مشخص کرد.

تعداد گره‌های مدار الف ۵ گره و مدار ب برابر ۳ گره است.

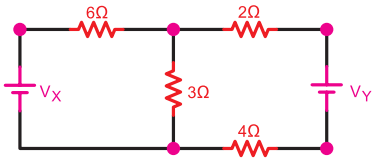

الف) تعداد گره‌های مدار ۵ گره است

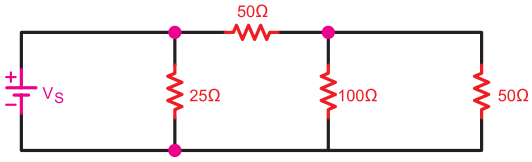

ب) تعداد گره‌های مدار ۳ گره است

شکل ۶ــ۶ ــ حل مدارهای مثال ۱

نکته

توجه داشته باشید که محل اتصال منبع به مدار یا قطعه یک گره محسوب می‌شود.

مثال ۲

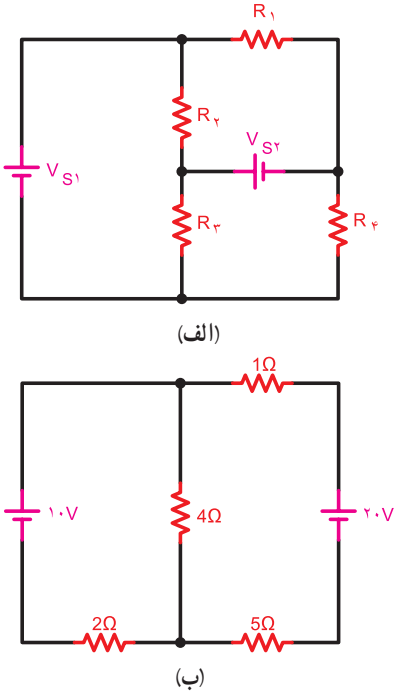

: تعداد (حلقه) مسیرهای عبور جریان در تصاویر ۷ــ۶ را مشخص کنید.

شکل ۷ــ ۶ــ مدارهای مثال ۲

CarGeek.Live

CarGeek.Live

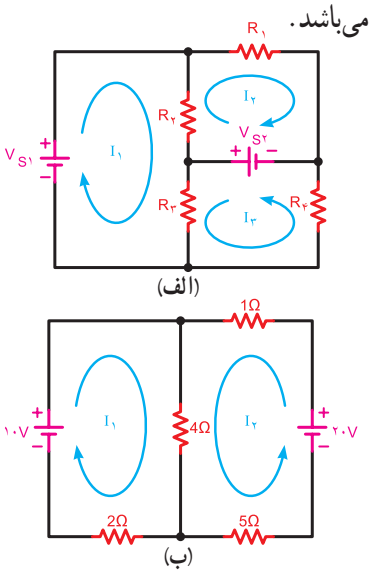

حل : برای مشخص کردن تعداد حلقه‌های هر مداری باید از تعریف حلقه متوجه شویم که در این صورت و مطابق شکل ۸ـ۶ تعداد حلقه‌های مدار الف برابر ۶ و مدار ب معادل ۳ می‌باشد.

شکل ۸ـ۶ـ حل مدارهای مثال ۲

با توجه به تعریف حلقه، در هر مدار می‌توانیم تعدادی حلقه اصلی و تعدادی حلقه مرتبط داشته باشیم. در شکل ۸ـ۶ الف و ب تعداد حلقه‌های اصلی را نشان داده‌ایم.

کار گروهی

در مدارهای شکل ۸ـ۶ سایر حلقه‌ها را مشخص و در باره آن بحث کنید. نتایج را به کلاس درس ارائه دهید.

۲ـ۶ـ قانون ولتاژها (KVL) [۱]

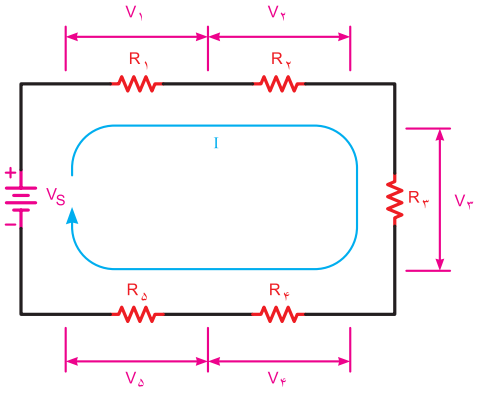

براساس این قانون در یک حلقه بسته مجموع افت ولتاژها برابر با مجموع نیروهای محرکه (ولتاژها) موجود در حلقه است، (شکل ۹ـ۶).

$$\Sigma V = \Sigma RI$$ [۲]

به عبارت دیگر مجموع جبری نیروهای محرکه و افت ولتاژهای موجود در هر حلقه بسته مساوی با صفر است.

$$\Sigma V - \Sigma RI = 0$$

شکل ۹ـ ۶ـ قانون ولتاژها

توجه

در مدارهای الکتریکی منابع تغذیه (باتری‌ها) را نیروی محرکه و ولتاژ دو سر مقاومت‌ها و سایر مصرف‌کننده‌ها را افت ولتاژ در نظر می‌گیرند. در ضمن در صورتی که منابع تغذیه به صورت مخالف بسته شده باشند، باید جمع جبری آن در نظر گرفته شود.

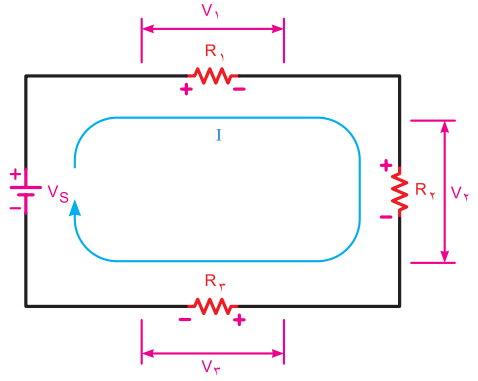

شکل ۱۰ـ۶ـ یک مدار الکتریکی با سه مقاومت را نشان می‌دهد. در این مدار معادله KVL را می‌نویسیم :

شکل ۱۰ـ ۶ـ مداری با سه مقاومت

$$\Sigma V = \Sigma RI$$

$$V = R_1 I + R_2 I + R_3 I$$

یا

$$+R_1 I + R_2 I + R_3 I - V = 0$$

۱ـ KVL ـ Kirchhoff's Voltage Law

۲ـ Σ(زیگما) به معنی مجموع است.

CarGeek.Live

CarGeek.Live

مثال۳

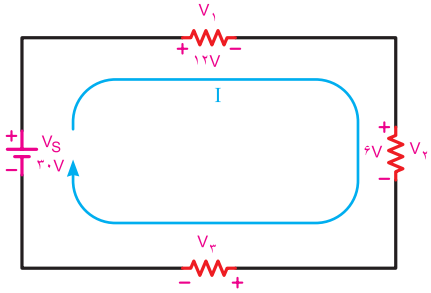

: مقدار ولتاژ $V_۳$ شکل ۱۱ــ۶ چند ولت است.

شکل ۱۱ــ ۶ــ مدار مثال ۳

حل :

$V_۱ + V_۲ + V_۳ - V_s = ۰$

$V_۱ + V_۲ + V_۳ = V_s$

$V_۳ = V_s - (V_۱ + V_۲)$

$V_۳ = ۳۰ - (۶+۱۲)$

$V_۳ = ۱۲V$

کار گروهی

بررسی کنید آیا رابطه :

$V_۱ + V_۲ + V_۳ - V_s = ۰$

و رابطه :

$V_s - V_۱ - V_۲ - V_۳ = ۰$

مشابه است؟ با ذکر دلیل در کلاس درس توضیح دهید.

۳ــ۶ــ قانون جریان‌ها (KCL)[۱]

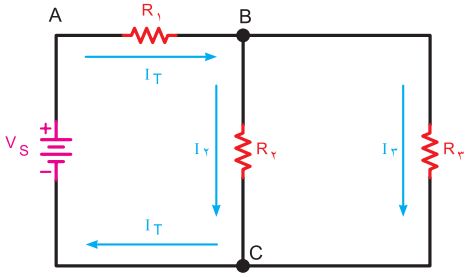

براساس قانون جریان‌ها در هر یک از گره‌های موجود در هر مدارالکتریکی، مجموع جریان‌های وارد شده به گره با مجموع جریان‌های خارج شده از گره برابر است، (شکل ۱۲ــ۶).

$\Sigma I_{in} = \Sigma I_{out}$

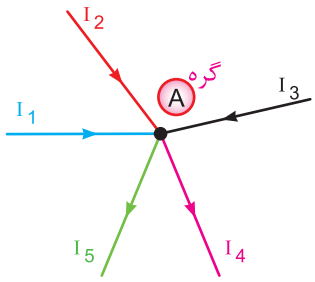

به عبارت دیگر مجموع جبری جریان‌های وارد شده به گره و جریان‌های خارج شده از آن برابر با صفر است. (شکل ۱۳ــ۶).

$\Sigma I = ۰$

۱ــ KCL ــ Kirchhoff's Current Law

شکل ۱۲ــ ۶ــ قانون جریان‌ها برای گره‌های B و C

در شکل ۱۳ــ۶ وضعیت گره A از نظر جریان‌های ورودی و خروجی مشخص شده‌است. معادله KCL برای گره A به صورت زیر نوشته می‌شود.

$\Sigma I_{in} = \Sigma I_{out}$

مجموع جریان‌های خروجی = مجموع جریان‌های ورودی

شکل ۱۳ــ۶ــ قانون جریان‌ها برای گره

$I_۱ + I_۲ + I_۳ = I_۴ + I_۵$

$\Sigma I = ۰$

یا

$I_۱ + I_۲ + I_۳ - I_۴ - I_۵ = ۰$

توجه

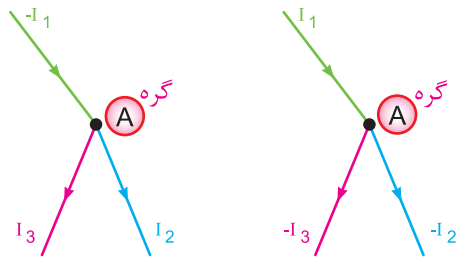

انتخاب علامت مثبت یا منفی برای جریان‌های وارد شده و خارج شده به یک گره، قراردادی است و هیچ‌گونه محدودیتی ندارد. اما باید توجه داشته باشید برای یک گره جریان، باید از یک قانون تبعیت کنید. یعنی همه جریان‌های ورودی مثبت یا منفی باشد، نمی‌توانید یکی از جریان‌های ورودی به گره را مثبت و دیگری را منفی بگیرید. در شکل ۱۴ــ۶ الف و ب هر دو حالت نشان داده شده است.

CarGeek.Live

CarGeek.Live

الف) جریان‌های ورودی مثبت
جریان‌های خروجی منفی

$I_1 - I_2 - I_3 = 0$

ب) جریان‌های ورودی منفی و
جریان‌های خروجی مثبت

$I_3 + I_2 - I_1 = 0$

شکل ۱۴ــ۶ــ انتخاب علامت برای جهت جریان‌ها در یک گره

بحث کنید

آیا در یک گره جریان، همه جریان‌ها می‌توانند وارد گره شوند؟ نتیجه را به کلاس ارائه دهید.

مثال ۴

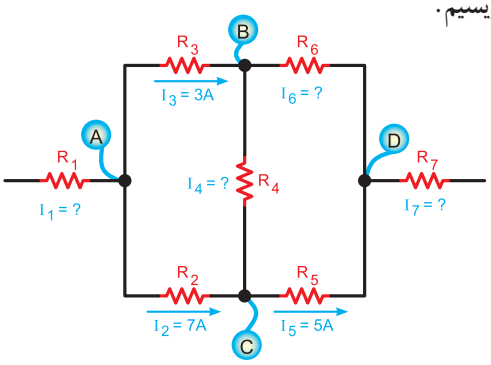

: مقدار و جهت جریان در هریک از مقاومت‌های شکل ۱۵ــ۶ را به دست آورید.

حل : برای مشخص شدن مقدار و جهت جریان‌ها باید معادله KCL را برای هر یک از گره‌های A، B، C، D بنویسیم.

شکل ۱۵ــ ۶ــ حل مدار مثال ۴

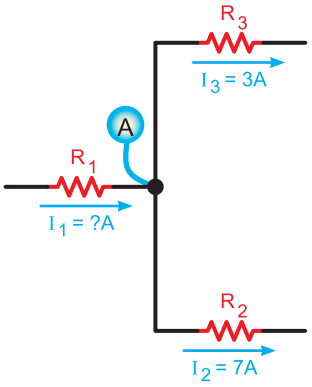

در گره A دو جریان I_2 و I_3 خارج می‌شود. لذا جریان I_1 بر آن وارد می‌شود در شکل ۱۶ــ۶ با نوشتن معادله KCL جریان I_1 قابل محاسبه است :

$I_1 = I_2 + I_3 = 7 + 3$

$I_1 = 10\,A$

شکل ۱۶ــ۶ــ جریان‌های گره A

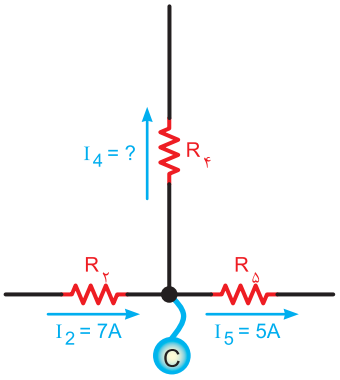

شکل ۱۷ــ۶ جهت جریان‌ها را برای گره C نشان می‌دهد، پس معادله KCL را فقط برای حالتی در گره می‌توان نوشت که جریان I_4 از گره خارج می‌شود.

$I_2 = I_4 + I_5 \Rightarrow I_4 = I_2 - I_5 = 7 - 5 = 2\,A$

شکل ۱۷ــ۶ــ جریان‌های گره C

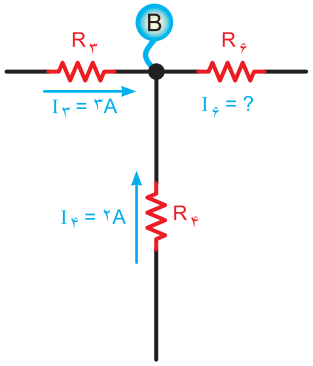

در گره B شکل ۱۸ــ۶ چون جریان‌های I_3 و I_4 وارد می‌شوند. بنابر قاعده KCL جریان I_6 باید از نقطه B خارج شود. پس مقدار I_6 برابر است با :

$I_6 = I_3 + I_2 = 3 + 2 = 5\,A$

$I_6 = 5\,A$

CarGeek.Live

CarGeek.Live

شکل ۱۸ــ۶ــ جریان‌های گره B

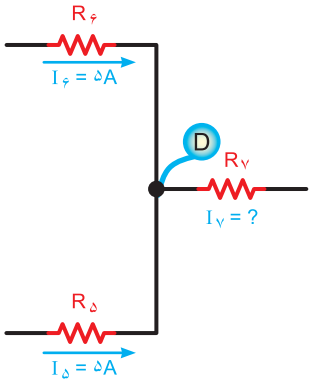

همان‌طوری که در شکل ۱۹ــ۶ مشاهده می‌شود، جریان‌های $I_۶$ و $I_۵$ به گره D وارد می‌شوند. بنابراین با نوشتن KCL برای گره D معلوم می‌شود که جهت جریان $I_۷$ باید به گونه‌ای باشد که از گره خارج شود، بنابراین داریم :

$$I_۷ = I_۵ + I_۶ = ۵+۵ = ۱۰\ A$$

$$I_۷ = ۱۰\ A$$

شکل ۱۹ــ۶ــ جریان‌های گره D

نرم افزار

با استفاده از نرم‌افزاری که در اختیار دارید، مدارهای مربوط به قوانین کیرشهف را ببندید و صحت آن را بررسی کنید.

مثال ۵

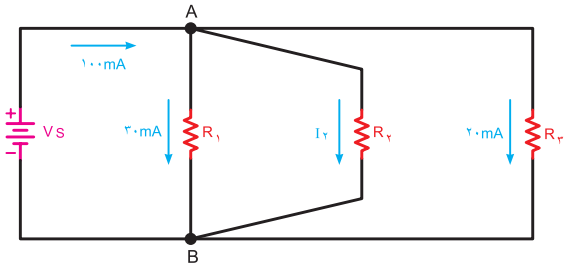

: جریان مقاومت $R_۲$ در شکل ۲۰ــ۶ چند میلی‌آمپر به دست می‌آید :

با نوشتن معادله KCL در گره A مقدار جریان $I_۲$ محاسبه می‌شود.

$$\Sigma I_{in} = \Sigma I_{out}$$

$$I_T = I_۱ + I_۲ + I_۳$$

$$I_۲ = I_T - (I_۱ + I_۳)$$

$$I_۲ = ۱۰۰ - (۳۰ + ۲۰)$$

$$I_۲ = ۵۰\ mA$$

شکل ۲۰ــ۶ مدار مثال ۵

الگوی پرسش(ارزشیابی واحد یادگیری ۶ از فصل دوم) :

۱ــ کدام گزینه تعیین‌کننده اجزای اصلی یک مدار است؟

الف) منبع تغذیه، فیوز، سیم‌های رابط

ب) منبع تغذیه، کلید، فیوز

پ) سیم‌های رابط، بار، منبع تغذیه

ت) سیم‌های رابط، کلید، بار

۲ــ نقش اصلی فیوز در مدارهای الکتریکی..... است.

الف) حفاظت مدار در مقابل قطع برق

ب) حفاظت مدار در مقابل اتصال کوتاه

پ) هدایت جریان الکتریکی

ت) برقراری تعادل بین اجزای مدار

CarGeek.Live

CarGeek.Live

۳ــ نقش اتصال زمین (مشترک) در مدارهای الکتریکی کدام است؟

الف) ایجاد حفاظت در مدار

ب) برقراری مسیر اتصال کوتاه

پ) کنترل و محدود کردن جریان مدار

ت) ساده‌تر رسم کردن مدار

۴ــ با توجه به قانون اهم، ولتاژ یک مدار با جریان مدار رابطه. ..... دارد.

الف) معکوس

ب) مجذوری

پ) مستقیم

ت) نمایی

۵ــ اگر ولتاژ ۵۰ ولت به دو سر یک مقاومت ۵ kΩ اتصال داده شود، چه جریانی از آن می‌گذرد؟

الف) ۷۵ mA

ب) ۱۵ A

پ) ۲ A

ت) ۱۰ mA

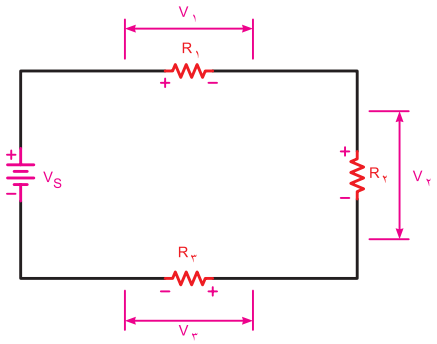

۶ــ کدام یک از معادلات زیر برای شکل ۲۱ــ۶ صحیح است؟

الف) $V_1 - V_2 - V_3 - V_s = 0$

ب) $V_1 + V_2 = V_s + V_3$

پ) $-V_s + V_1 + V_2 + V_3 = 0$

ت) $-V_1 - V_2 + V_3 + V_s = 0$

شکل ۲۱ــ ۶ ــ مدار سؤال ۶

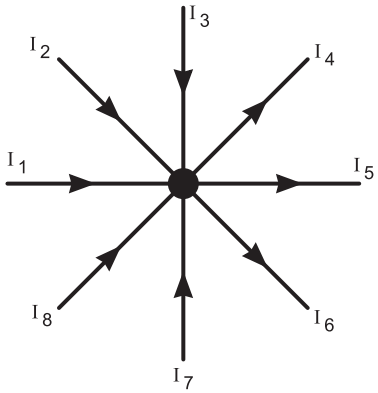

۷ــ کدام معادله برای شکل ۲۲ــ۶ صحیح است؟

الف) $I_1+I_3+I_5+I_7=I_2+I_4+I_6+I_8$

ب) $I_1-I_2+I_3-I_4+I_5-I_6+I_7-I_8=0$

پ) $I_1+I_2+I_3+I_7+I_8=I_4+I_5+I_6$

ت) $-I_1-I_2-I_3-I_4-I_5+I_6+I_7+I_8=0$

شکل ۲۲ــ ۶ ــ مدار سؤال ۷

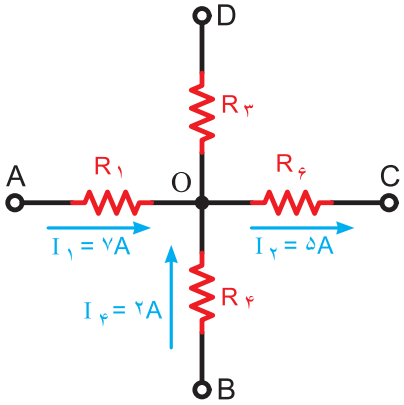

۸ــ کدام گزینه در مورد مقدار و جهت جریان در مقاومت R_3 شکل ۲۳ــ۶ صحیح است؟

الف) ۴A ــ از O به D

ب) ۱۰A ــ از D به O

پ) ۴A ــ از D به O

ت) ۱۰A ــ از O به D

شکل ۲۳ــ ۶ ــ مدار سؤال ۸

CarGeek.Live

CarGeek.Live

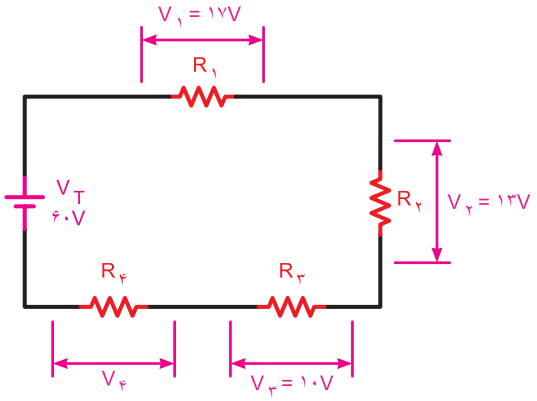

۹ــ با توجه به شکل ۲۴ــ۶ ولتاژ دو سر مقاومت $R_۴$ چند ولت است؟

شکل ۲۴ــ۶ــ مدار سؤال ۹

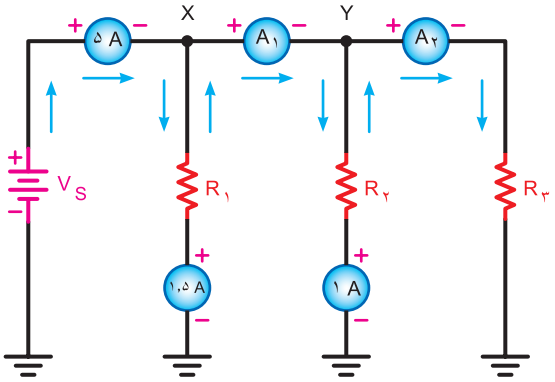

۱۰ــ در مدار شکل ۲۵ــ۶ آمپرمترهای $A_۱$ و $A_۲$ چند آمپر را نشان می‌دهد؟

شکل ۲۵ــ۶ــ مدار سؤال ۱۰

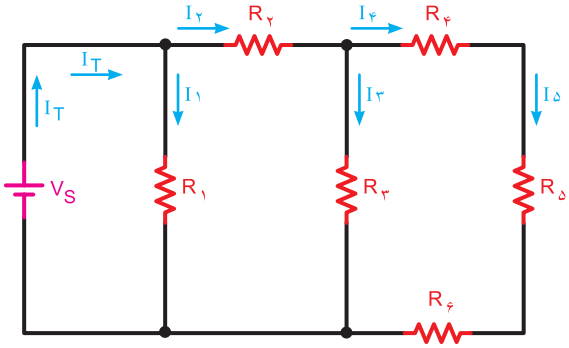

۱۱ــ با توجه به شکل ۲۶ــ۶ کدامیک از روابط زیر صحیح است؟

الف) $I_۱+I_۳+I_۵=I_۲+I_۴$

ب) $I_۱+I_۲=I_۳$

پ) $I_۲+I_۳=I_۴+I_۵$

ت) $I_۲-I_۳=I_۴$

شکل ۲۶ــ۶ــ مدار سؤال ۱۱

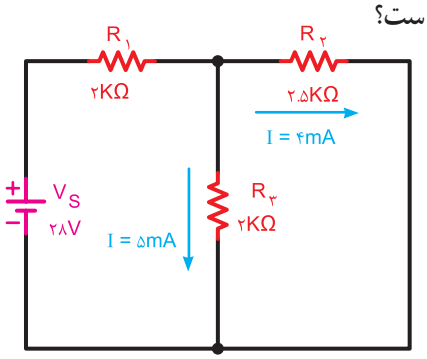

۱۲ــ افت ولتاژ دو سر مقاومت $R_۱$ در شکل ۲۷ــ۶ چند ولت است؟

شکل ۲۷ــ۶ــ مدار سؤال ۱۲

۱۳ــ در مدارهای الکتریکی نیروی محرکه لازم توسط ..... تأمین می‌شود.

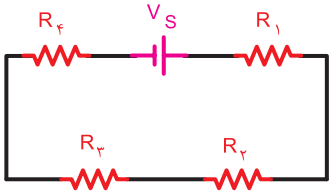

۱۴ــ طرف دوم معادله نوشته شده برای شکل ۲۸ــ۶ را تکمیل کنید.

$V_s-R_۲I-R_۳I = ...$

شکل ۲۸ــ۶ــ مدار سؤال ۱۴

۱۵ــ بر اساس قانون ..... مجموع جبری افت ولتاژها و نیروهای محرکه موجود در هر حلقه بسته مساوی صفر است.

۱۶ــ برای حفاظت مدارها در مقابل اتصال کوتاه از وسیله‌ای به نام. ..... استفاده می‌شود.

CarGeek.Live

CarGeek.Live

۱۷ــ اگر مقاومت یک مدار ثابت باشد، تغییرات جریان با تغییرات ولتاژ منبع رابطه. ..... دارد.

۱۸ــ در حالت اتصال کوتاه شدن مقاومت، جریان در مدار الکتریکی افزایش پیدا می‌کند.

درست ☐ نادرست ☐

۱۹ــ انتقال جریان الکتریکی از منبع تغذیه به مصرف‌کننده در هنگام قطع کلید وجود دارد.

درست ☐ نادرست ☐

۲۰ــ در یک مدار الکتریکی ساده برای محاسبه جریان از رابطه : $I=\frac{V}{R}$ استفاده می‌شود.

درست ☐ نادرست ☐

نرم افزار

مدارهای مربوط به این آزمون را با استفاده از نرم‌افزاری که در اختیار دارید ببندید و صحت پاسخ‌های خود را مورد سنجش قرار دهید و نتیجه را در کلاس به بحث بگذارید.

CarGeek.Live

CarGeek.Live

واحد یادگیری ۷

پیل و باتری (Battery ــ Cell)

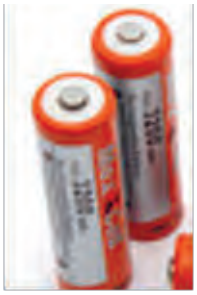

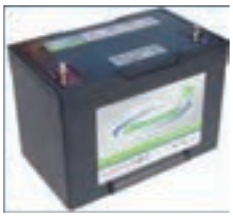

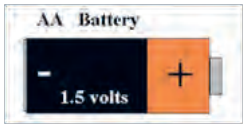

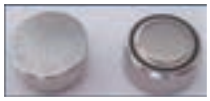

فیلم

فیلم مربوط به پیل‌ها و باتری‌ها را ببینید.

۱ــ۷ــ تعریف پیل و باتری

یکی از منابع تامین انرژی الکتریکی باتری‌ها هستند. باتری‌ها انرژی شیمیایی را به انرژی الکتریکی تبدیل می‌کنند.

نمونه‌ای از باتری ترکیبی، پیل‌های خشک و تر هستند که در چراغ قوه و خودرو به کار می‌روند.

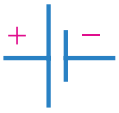

واژه‌ی باتری و پیل را معمولاً به جای یکدیگر به کار می‌برند اما این دو از نظر مفهوم با هم تفاوت دارند. باتری از دو یا چند پیل تشکیل می‌شود که به طور سری یا موازی به هم وصل شده‌اند. به عبارت دیگر، پیل‌ها واحد تشکیل دهنده باتری‌ها هستند. نماد فنی یک پیل در استاندارد IEC به صورت دو خط موازی است که یکی بزرگ‌تر و دیگری کوچک‌تر رسم می‌شود (شکل ۱ــ۷).

شکل ۱ــ۷ــ نمای فنی یک پیل

جست‌و جو

واژه IEC را در فضای مجازی جست‌وجو کنید و بررسی کنید مخفف چه واژه‌هایی است، سپس مفهوم آن را بیابید و به کلاس ارائه دهید.

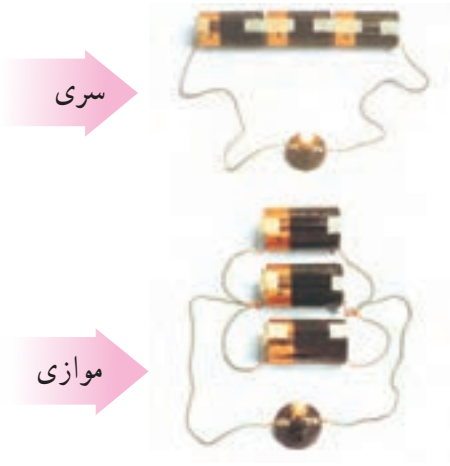

خط بزرگ‌تر را معمولاً قطب مثبت و خط کوچک‌تر را قطب منفی در نظر می‌گیرند. در شکل ۲ــ۷ اتصال سری و موازی چند پیل را مشاهده می‌کنید.

پژوهش

با مراجعه به فضای مجازی انواع پیل‌های خشک را بیابید و گزارش خود را به کلاس ارائه دهید.

شکل ۲ــ۷ــ اتصال سری و موازی پیل‌ها

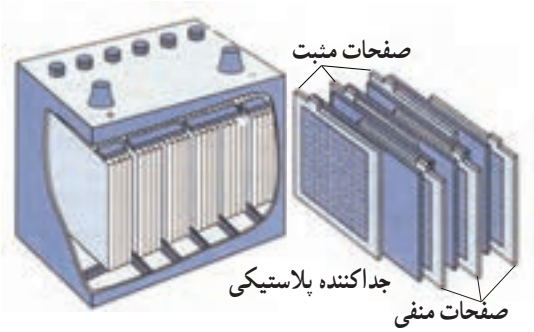

پیل‌های خشک در دو نوع قابل شارژ و غیرقابل شارژ تولید می‌شوند که مشخصه آنها را روی آن درج می‌کنند. یادآور می‌شود که معمولاً پیل‌های تر قابل شارژ هستند. در شکل ۳ــ۷ یک نمونه پیل تر و ساختمان داخلی آن را مشاهده می‌کنید.

CarGeek.Live

CarGeek.Live

شکل ۳ــ۷ــ یک نمونه باتری تر

۲ــ۷ــ اتصال پیل‌ها

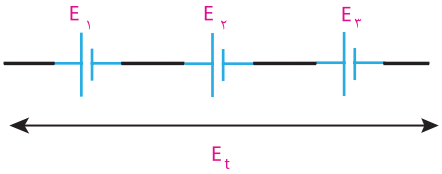

برای به دست آوردن ولتاژهای بیشتر، چند پیل را با هم سری می‌کنند. برای سری کردن پیل‌ها باید قطب مثبت هر پیل به قطب منفی پیل دیگر اتصال یابد. ولتاژ کل یک باتری در صورت اتصال صحیح در مدار سری برابر با مجموع ولتاژ تک تک پیل‌های سری شده است، شکل ۴ــ۷.

شکل ۴ــ ۷ ــ سه پیل به‌صورت سری

$$E_t = E_۱ + E_۲ + E_۳$$

اگر تعدادی پیل (n پیل) با هم سری شود، ولتاژ کل از رابطه زیر محاسبه می‌شود :

$$E_t = E_۱ + E_۲ + \ldots\ldots + E_n$$

لازم به ذکر است در اتصال سری پیل‌ها جریان عبوری از مدار یکسان است.

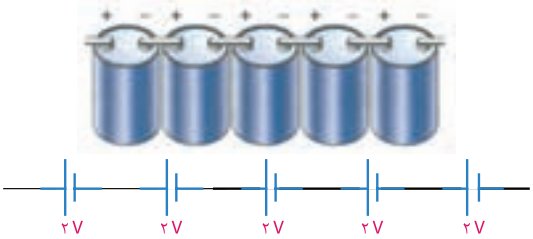

در شکل ۵ــ۷ اتصال سری چند پیل را می‌بینید.

شکل ۵ــ۷ــ اتصال سری پیل‌ها با شکل واقعی

پژوهش‌کنید

اگر دو پیل را به صورت سری مخالف به هم ببندیم چه اتفاقی می‌افتد؟ با ذکرمثال عملی تشریح کنید.

بررسی‌کنید

با مراجعه به سایت رشد و یا سایر فضاهای مجازی، مشخصات باتری‌های تلفن همراه را بیابید. در این باتری‌ها چند پیل با هم سری شده‌اند؟

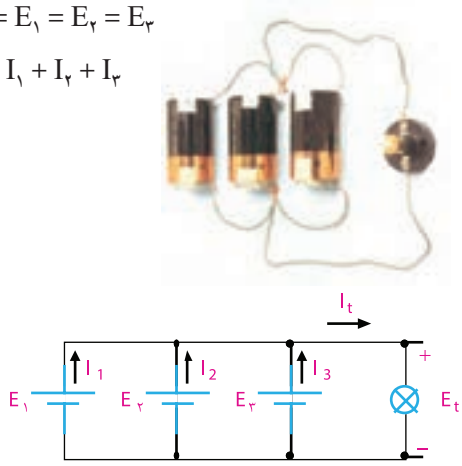

برای بالا بردن جریان‌دهی باتری، پیل‌ها به طور موازی بسته می‌شوند. برای موازی کردن پیل‌ها باید قطب مثبت پیل‌ها را به یکدیگر و قطب منفی آنها را به یکدیگر اتصال دهیم. در شکل ۶ــ۷ نقشه فنی و شکل ظاهری چند پیل که به صورت موازی بسته شده‌اند را مشاهده می‌کنید.

یادآور می‌شود که در مدار شکل ۶ــ۷ ولتاژ دو سر پیل‌ها باید با هم برابر باشد تا ظرفیت جریان‌دهی باتری، متناسب با تعداد پیل‌ها افزایش یابد؛ یعنی :

$$E_t = E_۱ = E_۲ = E_۳$$

$$I_t = I_۱ + I_۲ + I_۳$$

شکل ۶ــ۷ــ شکل ظاهری و نقشه فنی مدار چند پیل موازی

مثال۱

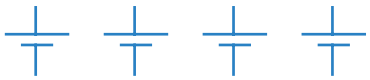

: پیل‌های شکل ۷ــ۷ را طوری وصل کنید که حداکثر ولتاژ از آنها به دست آید.

شکل ۷ــ۷ــ شکل مثال ۱

CarGeek.Live

CarGeek.Live

حل :

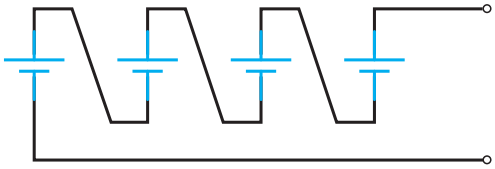

شکل ۸ــ۷ــ پاسخ مثال ۱

مثال۲

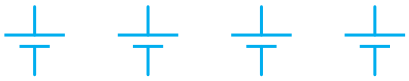

: در صورتی که ولتاژ پیل‌های شکل ۹ــ۷ با هم برابر باشد، آنها را طوری متصل کنید تا بتوان حداکثر ظرفیت جریان‌دهی را به دست آورد.

الف) شکل مثال ۲

حل :

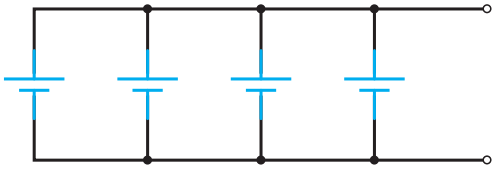

ب) حل مثال ۲

شکل ۹ــ۷ــ باتری‌های مثال ۲ و حل آن

مثال۳

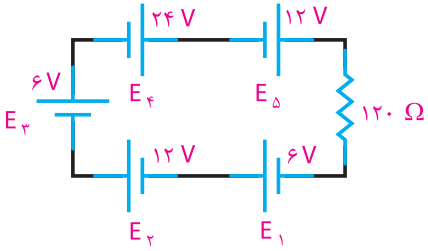

: در مدار شکل ۱۰ــ۷ ولتاژ دو سر مقاومت مصرف‌کننده ۱۲۰ اهم و جریان عبوری از آن را محاسبه کنید.

شکل ۱۰ــ۷ مدار مثال ۳

حل :

$E_t = E_۱ + E_۲ + E_۳ + E_۴ + E_۵$

$E_t = ۶V + ۱۲V + ۶V + ۲۴V + ۱۲V = ۶۰V$

$I = \frac{E_t}{۱۲۰\Omega} = \frac{۶۰V}{۱۲۰\Omega} = ۰/۵A$

مثال۴

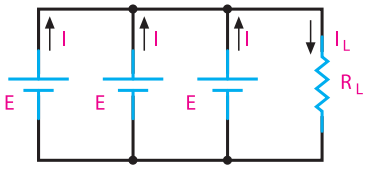

: در مدار شکل ۱۱ــ۷ در صورتی که پیل‌ها مشابه باشند، رابطه ولتاژ دو سر مقاومت R_L و حداکثر جریانی که پیل‌ها می‌توانند به مدار بدهند، را بنویسید.

شکل ۱۱ــ۷ مدار مثال ۴

حل :

$U_L = E_t = E$

$I_L = I+I+I = ۳I$

پژوهش

آیا می‌دانید همه باتری‌ها دارای برگه مشخصات هستند؟ یک نمونه برگه مشخصات باتری پاور بانک را بیابید و آن را با کمک دوستان خود ترجمه کنید و به کلاس ارائه دهید.

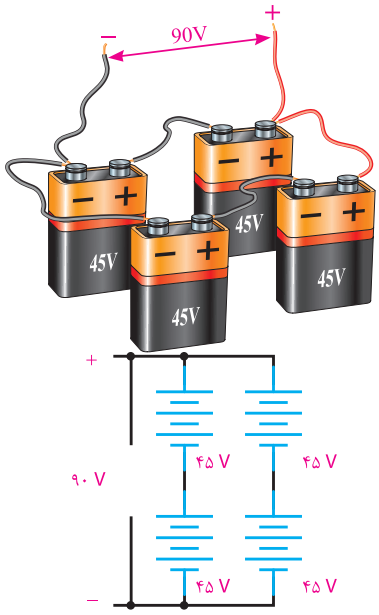

اگر بخواهند ولتاژ باتری و جریان‌دهی آن را افزایش دهند، پیل‌های تشکیل‌دهنده باتری را به صورت ترکیبی سری موازی به هم وصل می‌کنند (شکل ۱۲ــ۷).

شکل ۱۲ــ۷ــ اتصال ترکیبی باتری‌ها

CarGeek.Live

CarGeek.Live

اگر بخواهیم باتری‌ها را به صورت سری، موازی یا ترکیبی به هم ببندیم، باید نکاتی را رعایت کنیم تا نتیجه مطلوب حاصل شود. چنان‌چه بخواهیم ولتاژ کل را بالا ببریم، باتری‌ها را به صورت سری می‌بندیم. در این حالت ولتاژ باتری‌ها می‌تواند مساوی یا نامساوی باشد، اما ظرفیت جریان‌دهی آنها باید با هم برابر باشد.

در صورتی که بخواهیم ظرفیت جریان‌دهی را بالا ببریم، باتری‌ها را موازی می‌بندیم. در این حالت باید ولتاژ باتری‌ها مساوی باشد تا هر باتری بتواند در افزایش ظرفیت جریان کل مشارکت کند. چنانچه ولتاژ یک یا چند باتری از ولتاژ سایر باتری‌ها کمتر باشد، این باتری‌ها مانند مصرف‌کننده عمل می‌کنند و نه تنها در تولید جریان همکاری ندارند، بلکه قسمتی از جریان را نیز تلف می‌کنند.

پژوهش‌کنید

باتری‌های ترکیبی «سری ــ موازی» در لیفت‌تراک‌های برقی به‌کار می‌رود. در چه دستگاه‌های دیگری از اتصال ترکیبی «سری ــ موازی» پیل‌ها استفاده می‌شود؟ نتایج را به کلاس ارائه کنید.

۳ــ۷ــ مقاومت داخلی پیل‌ها (باتری)

ولتاژ دو سر یک مولد (باتری) را در شرایط زیر با ولت‌متر اندازه می‌گیریم. ولتاژ دو سر باتری را بدون اتصال به بار اندازه‌گیری می‌کنیم. سپس یک مقاومت را به دو سر باتری می‌بندیم. در این حالت نیز ولتاژ دو سر آن را اندازه می‌گیریم. از مقایسه ولتاژها، متوجه می‌شویم که ولتاژ اندازه‌گیری شده در مرحله دوم از ولتاژ اندازه‌گیری شده در مرحله اول کمتر است، در حالی‌که انتظار ما این بود که ولتاژ اندازه‌گیری شده در هر دو مرحله باهم برابر باشند.

چرا این حالت اتفاق می‌افتد؟ چون ولتاژ اندازه‌گیری شده در مرحله دوم کمتر است، قسمتی از ولتاژ در داخل باتری افت کرده است. بنابراین باید در داخل باتری مقاومتی وجود داشته باشد تا باعث کاهش ولتاژ شود. این مقاومت را مقاومت داخلی باتری می‌نامند.

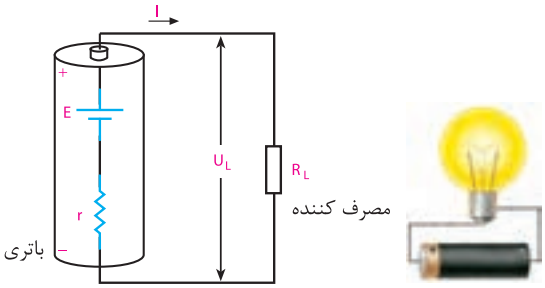

مقاومت داخلی باتری از نظر مصرف انرژی مانند مقاومتی است که به عنوان مصرف‌کننده با باتری سری شده‌است. شکل ۱۳ــ۷ یک باتری را با مقاومت داخلی نشان می‌دهد. مقاومت داخلی باتری را با حرف r نمایش می‌دهند که همیشه با مصرف کننده سری می‌شود.

شکل ۱۳ــ ۷ــ مقاومت داخلی باتری

هر قدر مقاومت داخلی باتری کوچک‌تر باشد، افت ولتاژ دو سر آن کمتر است و می‌توان در شرایط معمولی آن را نادیده گرفت. با ضعیف شدن باتری، مقاومت داخلی آن زیاد می‌شود. در این حالت ولتاژ و شدت جریان تولیدی به وسیله باتری کاهش می‌یابد.

علت کاهش ولتاژ دو سر باتری، افت مقداری از ولتاژ باتری در دو سر مقاومت داخلی آن است. از طرفی چون مقاومت داخلی باتری به مقاومت کل مدار اضافه می‌شود، شدت جریان را نیز کم می‌کند.

با توجه به موارد ذکر شده برای مدار شکل ۱۳ــ۷ می‌توانیم روابط مربوط به ولتاژ و جریانی که به مصرف‌کننده می‌رسد را به دست آوریم :

$$R_t = r + R_L$$

$$I = \frac{E}{R_t} = \frac{E}{r + R_L}$$

$$U_L = E - U_r = E - I.r$$

E ولتاژ باتری، U_r افت ولتاژ دو سر مقاومت داخلی و U_L افت ولتاژ دو سر بار یا مصرف‌کننده است.

CarGeek.Live

CarGeek.Live

با توجه به روابط به دست آمده ولتاژی که به مصرف‌کننده می‌رسد، همیشه به اندازه افت ولتاژ دو سر مقاومت داخلی از ولتاژ باتری کمتر است.

بارش فکری

آیا با استفاده از اهم‌متر می‌توانیم مقاومت داخلی باتری را اندازه بگیریم؟ از طریق بارش فکری پاسخ صحیح را به دست آورید.

مثال۵

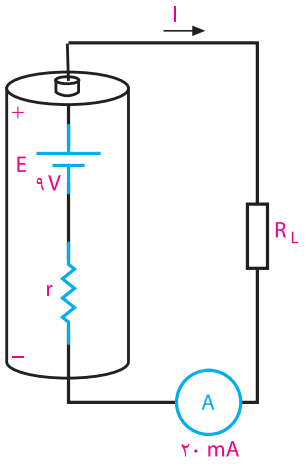

: در مدار شکل ۱۴ــ۷

الف) مقدار مقاومت داخلی r و ولتاژی که به دو سر بار $R_L=۳۰۰\Omega$ می‌رسد، را محاسبه کنید.

شکل ۱۴ــ۷ــ مدار مثال ۵

ب) اگر R_L را به ۳۴۵۰ اهم افزایش دهیم، ولتاژ دو سر بار و شدت جریان مدار را محاسبه کنید.

پ) ولتاژ دو سربار محاسبه شده در مرحله الف و ب را با هم مقایسه کنید و نتایج حاصل را بنویسید.

حل : الف) $R_L=۳۰۰\Omega$

$$R_t=\frac{۹}{۲۰mA}=۰/۴۵K\Omega=۴۵۰\Omega$$

$$R_t=r+R_L$$

$$r=R_t-R_L=۴۵۰-۳۰۰=۱۵۰\ \Omega$$

$$U_L=IR_L=۲۰mA\times۳۰۰\Omega=۶V$$

در بار $R_L=۳۰۰\ \Omega$ از ولتاژ باتری فقط ۶ ولت به بار می‌رسد و ۳ ولت دو سر مقاومت داخلی افت می‌کند.

ب) $R_L=۳۴۵۰\ \Omega$

با معلوم شدن مقاومت داخلی، مقاومت کل برابر است با :

$$R_t=r+R_L=۱۵۰+۳۴۵۰=۳۶۰۰\Omega$$

با داشتن R_t مقدار شدت جریان و ولتاژ قابل محاسبه است.

$$I=\frac{E}{R_t}$$

$$I=\frac{۹V}{۳۶۰۰\Omega}=۲/۵\ mA$$

$$U_L=I.R_L=۲/۵\ mA\times۳۴۵۰\Omega=۸/۶۲۵V$$

پ) با مقایسه مراحل الف و ب می‌توانیم نتیجه بگیریم که در مرحله ب ولتاژ بیشتری به بار می‌رسد و ولتاژ کمتری در دو سر مقاومت داخلی افت می‌کند.

پاسخ دهید

مقدار تفاوت افت ولتاژ در داخل باتری در مراحل الف و ب را به دست آورید.

نتیجه

اگر مقاومت مصرف‌کننده نسبت به مقاومت داخلی مولد خیلی بزرگ باشد، از مقاومت داخلی آن می‌توان صرف‌نظر کرد.

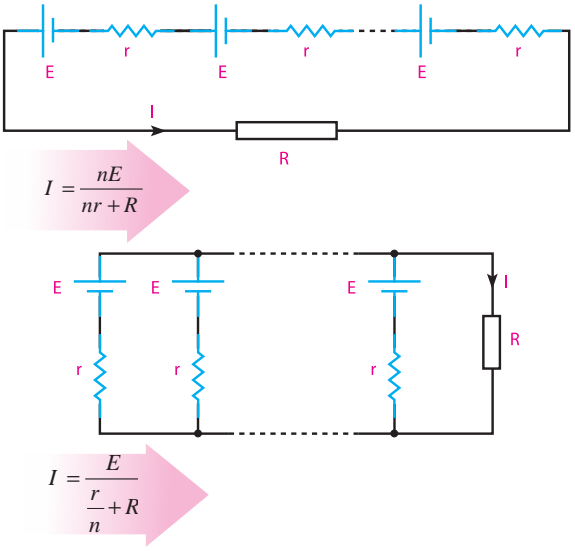

درصورتی‌که چند باتری کاملاً مشابه با مقاومت داخلی معین را با مصرف‌کننده مطابق شکل ۱۵ــ۷ به صورت سری یا موازی ببندیم، شدت جریان کل مدار به ترتیب از روابط نوشته شده در زیر شکل به دست می‌آید.

CarGeek.Live

CarGeek.Live

شکل ۱۵ــ۷ــ اتصال باتری‌ها با مقاومت داخلی به صورت سری و موازی

فکر کنید

چرا هنگامی‌که در یک دستگاه با تغذیه ۴ پیل ۱/۵ ولتی، یکی از پیل‌ها ضعیف شود، می‌گویند باید هر چهار پیل را جایگزین کنیم؟ با ذکر دلیل توضیح دهید.

۴ــ۷ــ اتصال متقابل پیل‌ها

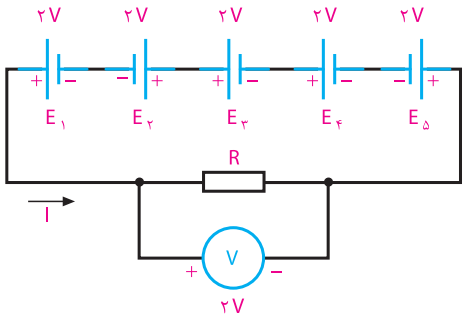

در صورتی که دو یا چند پیل، مطابق شکل۱۶ــ۷ به هم اتصال داده شوند، به آن **اتصال متقابل** می‌گویند. در این حالت، ولتاژ کل کاهش می‌یابد، زیرا پیل‌هایی که قطب‌هایشان به صورت مخالف با بقیه بسته شده است، مانند مصرف‌کننده عمل می‌کنند. رابطه ولتاژ کل در این مدار برابر با تفاوت بین ولتاژهای مخالف و موافق است :

شکل ۱۶ــ ۷ــ اتصال متقابل پیل‌ها

$E_t = E_1 - E_2 + E_3 + E_4 - E_5$

$E_t = 2 - 2 + 2 + 2 - 2 = 2V$

نکته مهم

هرگز نباید پیل‌هایی که ولتاژ متفاوت دارند را به صورت موازی و متقابل به یک‌دیگر اتصال داد، زیرا انرژی الکتریکی پیل‌های با ولتاژ بالاتر در پیل‌های با ولتاژ کمتر تخلیه می‌شوند. اگر باتری‌ها قابل شارژ باشند باتری ضعیف‌تر شارژ می‌شود و اگر باتری‌ها غیرقابل شارژ باشند، انرژی الکتریکی در باتری ضعیف‌تر به حرارت تبدیل می‌شود.

الگوی پرسش(ارزشیابی و احدیادگیری۷از فصل دوم)

۱ پیل را تعریف کنید.

۲ باتری را تعریف کنید.

۳ چند نوع پیل تر و خشک را نام ببرید.

۴ اتصال چند پیل سری در یک باتری را از لحاظ پلاریته (قطب‌های منفی و مثبت) بررسی کنید و نقشه فنی آن را رسم کنید.

پژوهش کنید

درصورتی‌که دو پیل با مقاومت داخلی و ولتاژ مساوی را به صورت موازی ببندیم، چه اتفاقی می‌افتد؟ با ذکر دلیل مستندسازی کنید و به کلاس ارائه دهید.

۵ در اتصال پیل‌ها به صورت موازی، رابطه شدت جریان کل با شدت جریان تولیدی توسط هر پیل را با رسم شکل بنویسید.

۶ برای افزایش ولتاژ و تأمین ولتاژ مورد نیاز، پیل‌ها را چگونه اتصال می‌دهند؟ با رسم شکل نشان دهید.

۷ مقاومت داخلی پیل را تعریف کنید، این مقاومت چه تأثیری در عملکرد مدار دارد؟

CarGeek.Live

CarGeek.Live

۸ اتصال متقابل پیل‌ها را با ذکر مثال شرح دهید.

۹ برای تأمین ولتاژ ۹ ولت حداقل از چند پیل ۱/۵ ولتی و به چه صورت استفاده می‌کنیم؟

۱۰ برای افزایش میزان جریان‌دهی یک پیل به ۵ برابر، باید چند پیل مشابه را و به چه صورت اتصال دهیم؟ با رسم شکل شرح دهید.

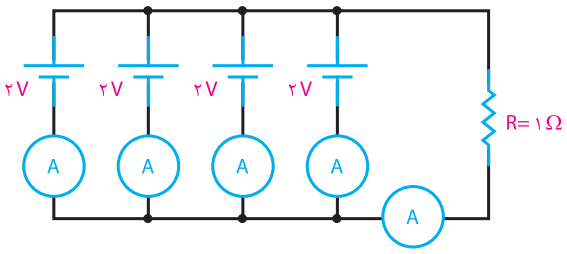

۱۱ در مدار شکل ۱۷ـ۷ شدت جریانی که هر پیل به بار R_L می‌دهد و شدت جریان کل را محاسبه کنید.

شکل ۱۷ـ۷ مدار سؤال ۱۱

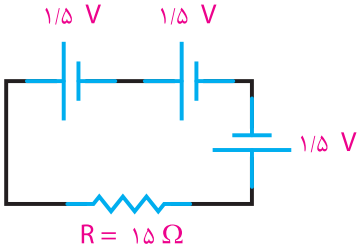

۱۲ در مدار شکل ۱۸ـ۷ ولتاژ و جریان کل را محاسبه کنید. مقاومت‌های مربوط به هر پیل را صفر در نظر بگیرید.

شکل ۱۸ـ۷ مدار سؤال ۱۲

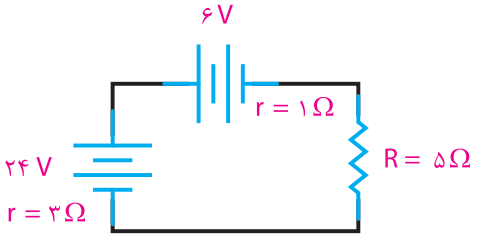

۱۳ در مدار شکل ۱۹ـ۷ شدت جریان عبوری از مدار را محاسبه کنید.

شکل ۱۹ـ۷ مدار سؤال ۱۳

پژوهش کنید

آیا باتری‌های غیرقابل شارژ را می‌توان شارژ کرد؟ نتایج پژوهش را در کلاس به بحث بگذارید.

CarGeek.Live

CarGeek.Live

واحد یادگیری ۸

سلف و خازن در جریان مستقیم

۱ــ۸ ــ ذرات و میدان‌های مغناطیسی

درسال‌های گذشته درباره مغناطیس تا حدودی بحث کرده‌ایم. در این قسمت اشاراتی به تعاریف، مفاهیم وکاربرد مغناطیس خواهیم داشت.

میدان الکترومغناطیسی

نیروهای الکتریکی ومغناطیسی به یکدیگر مربوط‌اند ولی کاملاً با هم تفاوت دارند. نیروهای مغناطیسی و نیروهای الکترواستاتیک تا هنگامی که حرکتی وجود نداشته باشد بریکدیگر بی‌اثرند، ولی درصورتی‌که میدان نیروی هر یک از آنها متحرک باشد، اثرات متقابل برهم می‌گذارند. چون الکترون کوچک‌ترین بخش هر اتم است. برای تشریح رابطه بین الکتریسیته ومغناطیس نظریه‌ای به وجود آمده است که به آن نظریه الکترومغناطیس می‌گویند. به ترکیب دو میدان الکتریکی و مغناطیسی میدان الکترومغناطیسی می‌گویند که کاربرد گسترده‌ای در صنعت برق و الکترونیک دارد. امواجی که از آنتن پخش می‌شود، امواج الکترومغناطیس نام دارد.

مولکول مغناطیسی

عناصر آهن، نیکل، کبالت و کادمیم تنها انواع فلزات مغناطیسی طبیعی هستند که در خود، ذرات مغناطیسی یا مولکول‌های مغناطیسی دارند.

مولکول‌های مغناطیسی عیناً مانند مغناطیس‌های کوچک عمل می‌کنند. اگر چه آهن، نیکل و کبالت تنها اجسام مغناطیسی طبیعی هستند، ولی با به کارگیری روش‌های مخصوص می‌توان ترکیباتی ساخت و به آنها خاصیت آهن‌ربایی داد.

فیلم

فیلم امواج الکترومغناطیسی و ذرات مغناطیسی را ببینید.

خواص مغناطیسی اجسام

اجسام در طبیعت از نظر خواص مغناطیسی به دو دسته تقسیم می‌شوند: الف) اجسام مغناطیسی، ب) اجسام غیرمغناطیسی.

اجسام مغناطیسی: اجسامی که خواص آهن‌ربایی از خود نشان می‌دهند، دارای خاصیت مغناطیسی یا آهن‌ربایی هستند. از جمله این مواد آهن و آلیاژهای آهن هستند که به آنها مواد فرومغناطیسی می‌گویند. فرو در یونانی به معنی آهن است.

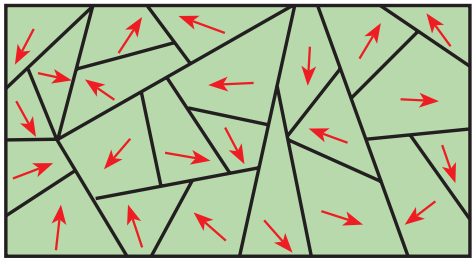

اجسام مغناطیسی مولکول‌های مغناطیسی دارند. پس ظاهراً باید همیشه مانند مغناطیس عمل کنند ولی چنین نیست. این بدان علت است که درشرایط عادی، مولکول‌های مغناطیسی به طور پراکنده و نامرتب در جسم قرار دارند و در نتیجه، میدان‌های مغناطیسی مولکول‌ها یکدیگر را خنثی می‌کنند، بنابراین، فلز خاصیت مغناطیسی ندارد. در شکل ۱ــ۸ مولکول‌های مغناطیسی یک فلز مغناطیس نشده را مشاهده می‌کنید.

شکل ۱ــ۸ــ فلز مغناطیس نشده

CarGeek.Live

CarGeek.Live

اگر همه مولکول‌های مغناطیسی به‌طور هم‌جهت قرار بگیرند. میدان مغناطیسی آنها با یکدیگر جمع شده، در این صورت فلز دارای خاصیت مغناطیسی می‌شود.

اگر فقط بعضی از مولکول‌ها هم‌جهت باشند، میدان مغناطیسی ضعیفی تولید می‌شود. بنابراین، میزان مغناطیس شدن یک جسم مغناطیسی را می‌توان کم یا زیاد کرد.

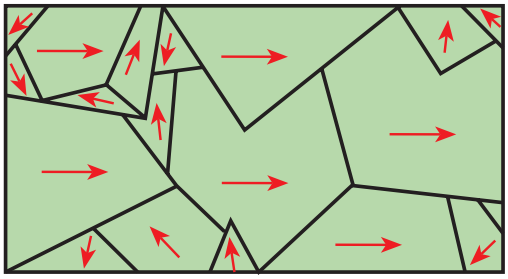

شکل ۲ــ۸ مولکول‌های مغناطیسی منظم شده در یک فلز مغناطیس شده را نشان می‌دهد.

شکل ۲ــ۸ ــ فلز تقریباً مغناطیس شده

اجسام غیرمغناطیسی : برخی از اجسام تقریباً خاصیت مغناطیس ندارند، این اجسام را اجسام غیرمغناطیسی می‌نامند، مانند روی و چوب، اجسام غیرمغناطیس به دو گروه پارامغناطیس و دیامغناطیس تقسیم می‌شوند. هرگاه چند ماده غیرمغناطیسی را به یک آهن‌ربای بسیار قوی نزدیک کنیم. برخی از آنها به‌آرامی جذب و برخی دیگر به‌آرامی دفع می‌شوند. البته این جذب و دفع‌ها ممکن است آن‌قدر ضعیف و کند باشد که به چشم دیده نشود. موادی که فقط به مقدار خیلی جزئی جذب آهن‌ربا می‌شوند به مواد پارامغناطیس موسوم‌اند، مانند چوب، اکسیژن، آلومینیوم و پلاتین. موادی که فقط به مقدار خیلی جزئی از آهن‌ربا دفع می‌شوند، مواد دیامغناطیس نامیده می‌شوند : مانند روی، نمک، طلا و جیوه.

میدان مغناطیسی

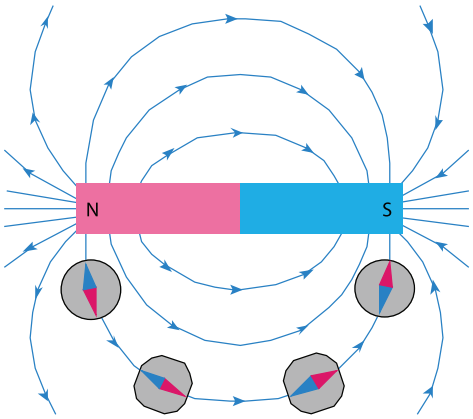

با توجه به جذب و دفع قطب‌های مغناطیسی، می‌توان چنین نتیجه گرفت که نیروهای خارج‌شده از قطب‌های مغناطیسی باعث این اثر می‌شوند. البته این رویداد فقط در قطب‌ها اتفاق نمی‌افتد. بلکه نیروی مغناطیسی، آهن‌ربا را در یک میدان در بر می‌گیرند. این پدیده را طبق شکل ۳ــ۸ می‌توان هنگام حرکت قطب‌نما در اطراف یک آهن‌ربا مشاهده کرد. در هر موقعیت اطراف آهن‌ربا یک انتهای عقربه قطب‌نما در جهت قطب مخالف آهن‌ربا قرار می‌گیرد.

شکل ۳ــ۸ ــ میدان مغناطیسی آهن‌ربا

همچنین، با قرار دادن قطب‌نما در فاصله‌های دورتر از آهن‌ربا می‌توان مشاهده کرد که این میدان مغناطیسی دورتر از آهن‌ربا نیز وجود دارد. چنانچه قطب‌نما را به آرامی از آهن‌ربا دور کنیم، به نقطه‌ای خواهیم رسید که عقربه قطب‌نما دیگر تحت تأثیر میدان مغناطیسی آهن‌ربا نیست و دوباره به طرف قطب شمال زمین جذب می‌شود.

فضایی را که در آن آهن‌ربا بر اجسام مغناطیسی تأثیر می‌گذارد، میدان مغناطیسی می‌گویند.

با پاشیدن براده آهن بر یک سطح صاف و قراردادن آهن‌ربا در زیر آن، براده‌های آهن به طور مرتب در طول خطوط نیرو قرار می‌گیرند و جهت‌گیری میدان مغناطیسی را نشان می‌دهند.

به این خطوط نیرو **فلو** نیز می‌گویند.

CarGeek.Live

CarGeek.Live

اثر متقابل میدان‌های مغناطیسی

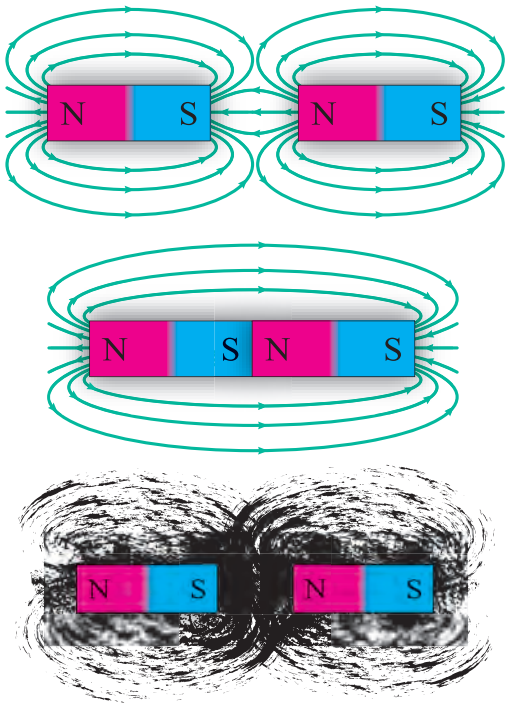

هنگامی که دو مغناطیس در مجاورت هم قرار می‌گیرند، میدان‌های مغناطیس آنها بر یکدیگر اثر می‌کنند. اگر خطوط نیرو هر دو در یک جهت باشند، یکدیگر را جذب می‌کنند، و به هم می‌رسند. به همین دلیل است که قطب‌های ناهمنام یکدیگر را جذب می‌کنند. (شکل ۴ــ۸)

شکل ۴ــ۸ ــ نیروهای جاذبه بین دو قطب غیرهمنام

اگرخطوط نیرو در جهت‌های مخالف باشند، نمی‌توانند با هم ترکیب شوند و چون نمی‌توانند یکدیگر را قطع کنند، نیروهای مخالف بر یکدیگر وارد می‌کنند، به همین دلیل است که قطب‌های هم‌نام یکدیگر را دفع می‌کنند. این اثر متقابل خطوط نیرو را به وسیله براده‌های آهن نیز می‌توان نشان داد.

رسم کنید

با توجه به شکل ۴ــ۸ میدان مربوط به دو قطب هم نام را رسم کنید.

۲ــ۸ــ روش‌های به وجود آوردن خاصیت مغناطیسی آهن‌ربا (آهن‌ربای مصنوعی)

جسم آهنی (فرومغناطیسی) را می‌توان با منظم کردن مولکول‌های مغناطیسی‌اش، مغناطیس کرد، بهترین راه انجام این عمل، وارد کردن نیروی مغناطیسی است. این نیرو بر میدان مغناطیسی هرمولکول اثر کرده و همه آنها را در یک جهت منظم می‌کند. ساخت آهن‌ربای مصنوعی به دو روش امکان پذیر است :

۱ــ مالش مغناطیسی

۲ــ جریان الکتریکی

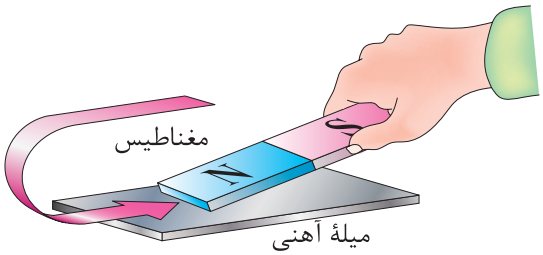

۱ــ مالش مغناطیسی : هنگامی که جسم مغناطیس شده به سطح یک آهن مغناطیس نشده طبق شکل۵ــ۸ مالش داده شود، میدان مغناطیسی مولکول‌های آهن را مرتب می‌کند وآهن مغناطیس می‌شود.

فعالیت

مغناطیس شدن در اثر مالش را تجربه کنید.

شکل ۵ــ۸ ــ مغناطیس کردن فلز در اثر مالش

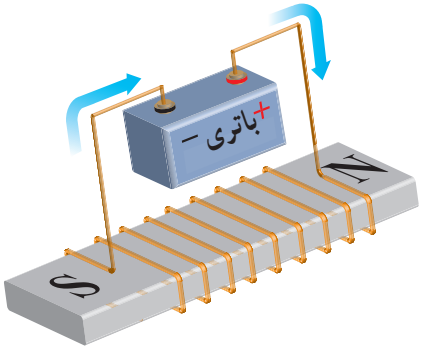

۲ــ جریان الکتریکی : اگر سیمی را به دور یک قطعه آهن مغناطیس نشده بپیچیم و دو سر آن را به یک منبع ولتاژ DC وصل کنیم، جریان الکتریکی میدان مغناطیسی تولید می‌کند و باعث منظم شدن مولکول‌های مغناطیسی آهن می‌شود. شکل ۶ــ۸ چگونگی تولید قطعه مغناطیسی به وسیله جریان الکتریکی DC را نمایش می‌دهد.

اگر یک جسم مغناطیس شده خاصیت مغناطیسی خود را برای مدت طولانی حفظ کند، به آن **مغناطیس دائمی** می‌گویند و اگر خاصیت مغناطیسی خود را به سرعت از

CarGeek.Live

CarGeek.Live

دست بدهد، **مغناطیس موقتی** نام دارد. آهن سخت و فولاد مغناطیس‌های دائمی خوبی هستند. آهن نرم برای مغناطیس‌های موقتی به کاربرده می‌شود.

شکل ۶ــ۸ــ مغناطیس موقت جریان الکتریکی

تجربه مغناطیس کردن اجسام با استفاده از جریان الکتریکی را در سال‌های قبل انجام داده‌اید. درصورت تمایل می‌توانید آن را تکرار کنید.

۳ــ۸ــ روش‌های از بین بردن خاصیت مغناطیسی آهن‌ربا

برای از بین بردن خاصیت مغناطیسی یک آهن‌ربا باید مولکول‌های مغناطیسی آن را دوباره به صورت نامرتب در بیاوریم تا میدان‌هایشان در خلاف جهت یکدیگر قرار گیرد. این عمل به سه روش انجام می‌گیرد :

۱ــ ضربه سخت

۲ــ گرما

۳ــ جریان الکتریکی متناوب

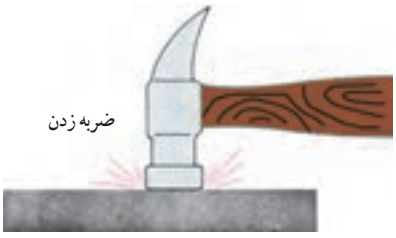

۱ــ ضربه سخت : اگر به یک آهن‌ربا ضربه سختی وارد کنیم، نیروی وارد شده مولکول‌ها را به شدّت تکان می‌دهد و باعث به هم خوردن نظم و ترتیب آنها می‌شود. گاهی اوقات لازم است ضربه را چند بار وارد کنیم. (شکل ۷ــ۸)

شکل ۷ــ ۸ ــ خنثی کردن اثرمغناطیس آهن‌ربا با زدن ضربه

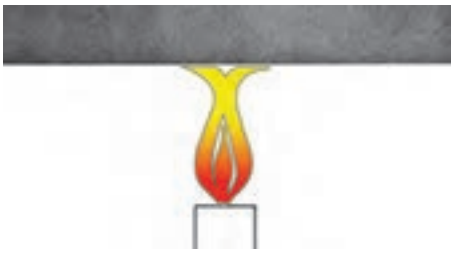

۲ــ گرما : اگرآهن‌ربا را گرم کنیم، انرژی حرارتی باعث نوسان مولکول‌های مغناطیسی می‌شود و ترتیبشان را به هم می‌زند. (شکل ۸ ــ ۸)

شکل ۸ ــ ۸ ــ خنثی کردن اثر مغناطیسی یک آهن‌ربا به وسیله گرما

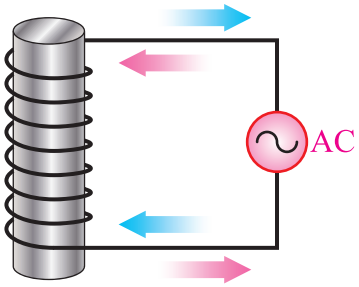

۳ــ جریان الکتریکی متناوب (AC) : اگر مغناطیس رادر میدان مغناطیسی قرار دهیم، جهت آن به سرعت تغییر می‌کند، نظم مولکول‌ها بهم می‌خورد، زیرا مولکول‌ها می‌خواهند از میدان پیروی کنند. میدان مغناطیسی متغیر را می‌توان به وسیله یک جریان متناوب تولید کرد. این مطلب را در آینده توضیح خواهیم داد. (شکل ۹ــ ۸)

شکل ۹ ــ ۸ ــ خنثی کردن اثرمغناطیسی توسط جریان متناوب (AC)

پژوهش

کاربرد مغناطیس‌زدایی درکجاست ؟

۴ــ ۸ ــ پوشش مغناطیسی

خطوط نیروی مغناطیسی می‌توانند از اجسام، حتی آنهایی که خواص مغناطیسی نیز ندارند، بگذرند. البته بعضی از اجسام در مقابل عبور خطوط نیرو (فلو) مقاومت می‌کنند.

CarGeek.Live

CarGeek.Live

به این خاصیت (مقاومت دربرابر عبور خطوط نیرو) رلوکتانس می‌گویند. اجسام مغناطیسی در مقابل عبور خطوط نیرو رلوکتانس خیلی کمی دارند. در نتیجه، خطوط فلو به وسیله یک جسم مغناطیسی حتی با طی کردن مسیری طولانی جذب می‌شوند. این خاصیت باعث می‌شود که بتوانیم اجسام را به‌وسیله پوششی از ماده مغناطیسی در مقابل خطوط فلو محافظت کنیم. از این روش برای ساختن ساعت ضدمغناطیس استفاده می‌کنند.

پژوهش

درباره ساعت‌های ضدمغناطیس پژوهش کنید و نتیجه را به کلاس ارائه دهید.

۵ــ۸ــ میدان مغناطیسی زمین

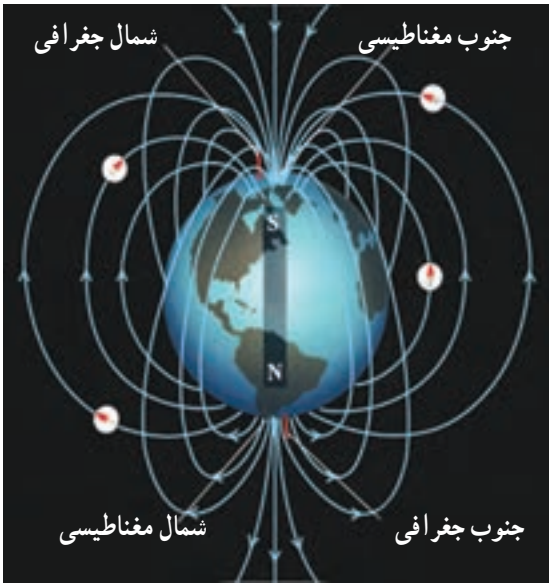

زمین جرمی چرخنده است (حرکت وضعی دارد) و در اطراف خود میدان مغناطیسی تولید می‌کند. در واقع، درمرکز آن مغناطیسی قرارگرفته که قطب S آن در نزدیکی قطب شمال جغرافیایی و قطب N آن در نزدیکی قطب جنوب جغرافیایی است.(شکل ۱۰ــ۸)

شکل ۱۰ــ۸ــ میدان مغناطیسی زمین

پژوهش

درباره کاربرد مغناطیس در حوزه پزشکی جست‌وجو کنید و دستگاه‌هایی را بیابید که با مغناطیس کار می‌کنند.

۶ــ۸ــ میدان مغناطیسی ناشی از سیم حامل جریان

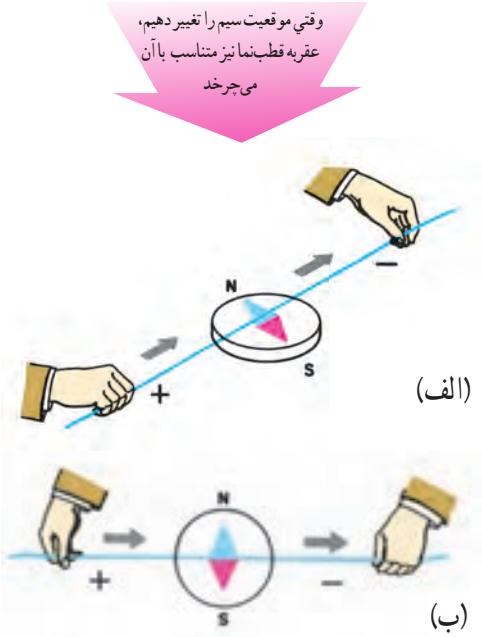

هنگامی‌که با اعمال ولتاژی به دو سرسیم‌ها جریان الکتریکی درآن برقرار می‌شود، الکترون‌ها همسو می‌شوند و همه دریک جهت حرکت می‌کنند به طوری که میدان‌های مغناطیسی آنها با هم جمع می‌شوند. در سال ۱۸۱۹، هانس کریستین ارستد کشف کرد که سیم حامل جریان در اطراف خود میدان مغناطیسی تولید می‌کند که این میدان بر عقربه‌های قطب‌نما اثر می‌گذارد. (شکل ۱۱ــ۸)

چون میدان مغناطیسی به دور یک الکترون حلقه‌ای را به وجود می‌آورد، میدان‌های مغناطیسی اطراف الکترون‌های جهت گرفته در یک سیم با یکدیگر تشکیل حلقه‌هایی به دور سیم می‌دهند. هریک از این حلقه‌ها را یک خط نیرو یا یک ماکسول می‌نامند. واحد بزرگ‌تر خط نیرو برابر با 10^8 خط نیرو است که یک وبر (wb) نامیده می‌شود.

شکل ۱۱ــ۸ــ میدان مغناطیسی ناشی از سیم حامل جریان

CarGeek.Live

CarGeek.Live

اثر الکترومغناطیس بر یک سیم

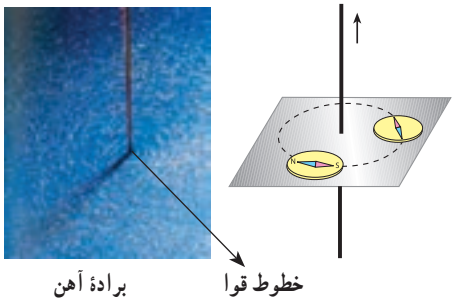

جهت میدان مغناطیسی همواره به جهت جریانی که از سیم می‌گذرد، بستگی دارد. برای تعیین جهت میدان مغناطیسی، می‌توان از قطب‌نما و قانون دست راست استفاده کرد. طبق شکل ۱۲ــ۸ چنانچه قطب‌نما را در اطراف سیم حرکت دهیم، همیشه قطب N عقربه قطب‌نما جهت میدان مغناطیسی را نشان می‌دهد.

شکل ۱۲ــ۸ــ تعیین جهت میدان مغناطیسی اطراف سیم با استفاده از قطب‌نما

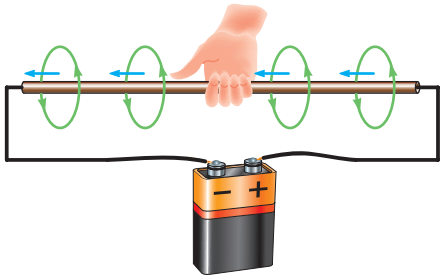

برای تعیین جهت میدان مغناطیسی می‌توان از قانون دست راست نیز استفاده کرد. چنانچه طبق شکل ۱۳ــ۸ انگشت‌های دست راست را به دور سیم بپیچیم، به طوری که انگشت شست در جهت جریان قرار بگیرد، بسته شدن بقیه انگشتان جهت میدان مغناطیسی را نشان می‌دهد.

شکل ۱۳ــ۸ــ تعیین جهت میدان مغناطیسی با استفاده از قانون دست راست

فکر کنید

جهت جریان به سمت داخل وخارج از سیم را چگونه می‌توان با جهت یک پیکان شبیه سازی کرد؟ بررسی کنید و نتیجه را به کلاس ارائه دهید.

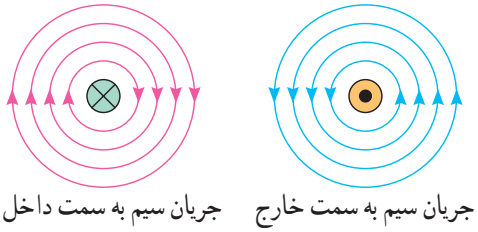

طبق شکل ۱۴ــ۸ از این پس برای تعیین جهت میدان مغناطیسی اطراف سیم حامل جریان، مقطع سیم را با دایره نشان می‌دهیم. در صورتی که جهت جریان در مقطع سیم از طرف ناظر به طرف صفحه کاغذ باشد، با علامت ⊗ و اگر از طرف مقطع سیم به طرف ناظر باشد، با علامت ⊙ نمایش داده می‌شود. طبق قانون دست راست جهت میدان در سیمی با علامت ⊗ درجهت موافق عقربه ساعت و در سیمی با علامت ⊙ در جهت مخالف حرکت عقربه ساعت خواهد بود.

شکل ۱۴ــ۸ــ جهت میدان در سیم

چگالی (تراکم) خطوط نیرو

چنانچه جریانی که از سیم می‌گذرد، بیشتر شود، میدان مغناطیسی حاصل از آن قوی‌تر خواهد شد، مانند خطوط میدان در آهن‌ربا، این خطوط نیرو در نزدیکی سیم نیز به هم نزدیک‌تر و قوی‌تر و هرچه از مرکز سیم دورتر شویم، تراکم خطوط میدان ضعیف‌تر می‌شود. خطوط میدان مغناطیسی در هر نقطه از اطراف سیم حامل جریان را، چگالی میدان مغناطیسی می‌نامند.

اثرمتقابل میدان‌های مغناطیسی بر یکدیگر

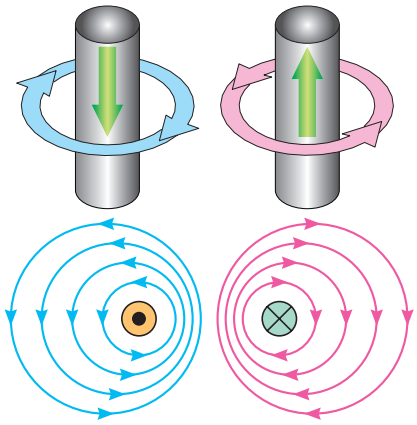

اگر دوسیم را که جریان‌هایی در جهت‌های عکس یکدیگر از آنها می‌گذرند به هم نزدیک کنیم، میدان‌های مغناطیسی آنها یکدیگر را دفع می‌کنند، زیرا جهت خطوط نیرویشان عکس یکدیگر است و نمی‌توانند یکدیگر را قطع کنند. بنابراین میدان‌ها باعث دور شدن سیم‌ها از هم می‌شوند. (شکل ۱۵ــ۸)

CarGeek.Live

CarGeek.Live

شکل ۱۵ــ ۸ ــ نیروی دافعه بین دو سیم جریان‌دار غیرهم جهت

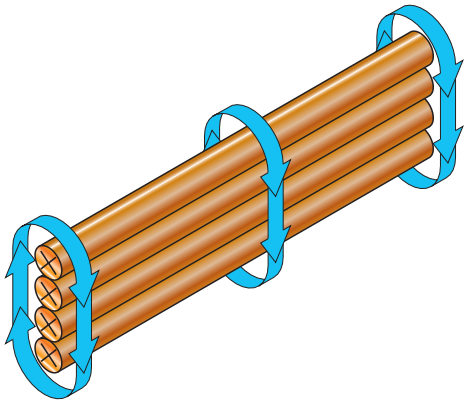

فکر کنید

درصورتی‌که دو سیم راکه جریان‌های هم جهت دارند به یکدیگر نزدیک کنیم، چه تأثیری روی سیم می‌گذارد؟

شکل ۱۶ــ۸ــ قوی‌ترکردن میدان مغناطیسی از طریق افزایش سیم‌ها

چنانچه سه یا چهار سیم را طوری کنار هم قرار دهیم که جهت جریان در همه آنها یکسان باشد،میدان مغناطیسی قوی‌تر خواهد شد. (شکل ۱۶ــ۸)

۷ــ۸ــ اثرالکترومغناطیسی در پیچه

اثر الکترومغناطیسی در یک حلقه

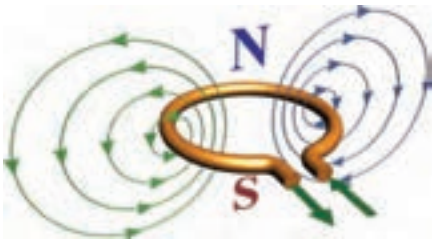

اگر سیمی را به صورت حلقه در آوریم و از آن جریان الکتریکی عبوردهیم، تمام خطوط نیروی مغناطیسی اطراف سیم طوری مرتب می‌شود که خطوط نیرو در مرکز حلقه تجمع و درخارج حلقه از هم دور می‌شود. به این ترتیب یک مغناطیس دائمی شکل می‌گیرد. دراین مغناطیس مصنوعی الکتریکی قطب شمال در طرفی از حلقه قرار دارد که خطوط نیرو از آن خارج می‌شوند و قطب جنوب در طرفی از حلقه قرار دارد که خطوط نیرو به آن وارد می‌شوند. توجه داشته باشید که چگالی میدان مغناطیسی در مرکز حلقه بیشتر است. (شکل ۱۷ــ۸)

شکل ۱۷ــ ۸ ــ میدان مغناطیسی حاصل در یک حلقه

اثرالکترومغناطیس در یک بوبین

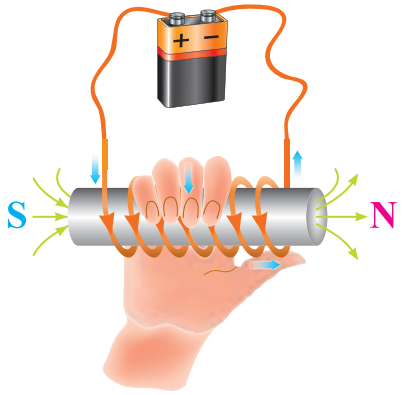

اگر سیمی در یک جهت به صورت حلقوی پیچیده شود، یک بوبین تشکیل می‌شود. اگر از این بوبین جریانی عبور کند، میدان‌های مغناطیسی حلقه‌ها به یکدیگر اضافه می‌شوند و میدان مغناطیس بوبین قوی‌تر می‌شود. هرچه تعداد حلقه‌ها بیشتر باشد و حلقه‌ها به صورت فشرده کنار هم پیچیده شوند، میدان‌های مغناطیسی بیشتری به یکدیگر اضافه می‌شوند و در نتیجه، میدان مغناطیسی بوبین قوی‌تر خواهد بود. برای تعیین قطب‌های یک بوبین از قانون دست راست استفاده می‌شود. طبق شکل ۱۸ــ۸ چنانچه انگشت‌هایتان را در جهت جریان و حلقه‌های بوبین به دور بوبین حلقه کنید انگشت شست در جهت قطب N قرار می‌گیرد.

شکل ۱۸ــ ۸ ــ تعیین دو قطب یک بوبین با قانون دست راست

CarGeek.Live

CarGeek.Live

خطوط نیرو در مرکز بوبین به چهار عامل زیر بستگی دارد : (شکل ۱۹ــ۸)

۱ــ تعداد حلقه‌ها

۲ــ جریان عبوری از بوبین

۳ــ فاصله حلقه‌ها

۴ــ جنس هسته

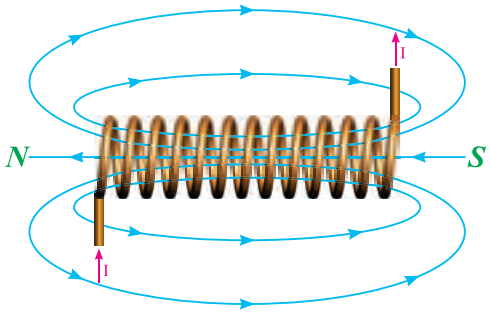

الف

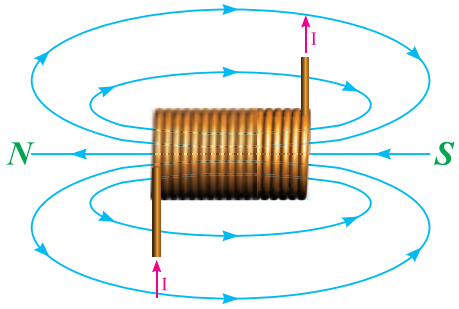

ب

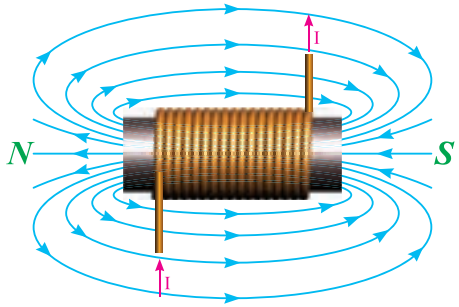

پ

شکل ۱۹ــ۸ــ اثر هسته آهنی بر چگالی میدان

کاربرد مغناطیس

مصرف‌کننده‌های الکتریکی از قبیل لامپ روشنایی و بخاری برقی توسط عبور جریان الکتریکی فعال می‌شوند و کار مفید انجام می‌دهند. اما مصرف‌کننده‌های دیگری مانند زنگ اخبار و کلید قطع و وصل مغناطیسی وجود دارند که عبور جریان از آنها باعث خاصیت مغناطیسی می‌شود و نیروی حاصل از مغناطیس، تولید کار می‌کند.

پژوهش

درباره رله‌های به کار رفته در صنعت برق و رله‌های مینیاتوری پژوهش کنید و نتیجه را به کلاس ارائه دهید.

موتور الکتریکی ساده

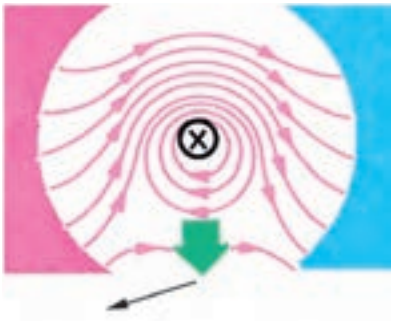

اگر یک سیم حامل جریان در داخل یک میدان مغناطیسی قرار گیرد، میدان مغناطیسی حاصل از سیم حامل جریان با میدان مغناطیسی موجود ترکیب شده و نیروی دافعه‌ای بر سیم وارد می‌کنند. بدین ترتیب، سیم به محلی که خطوط نیرو ضعیف است رانده می‌شود. جهت نیروی دافعه به جهت جریان و جهت خطوط نیرو بستگی دارد. در صورتی که هرکدام از کمیت‌ها تغییر جهت پیدا کنند، جهت نیروی دافعه نیز تغییر پیدا خواهد کرد. (شکل ۲۰ــ۸)

شکل ۲۰ــ۸ــ جهت نیروی دافعه

جهت نیروی دافعه را به سهولت می‌توان از قانون دست چپ پیدا کرد.

قانون دست چپ

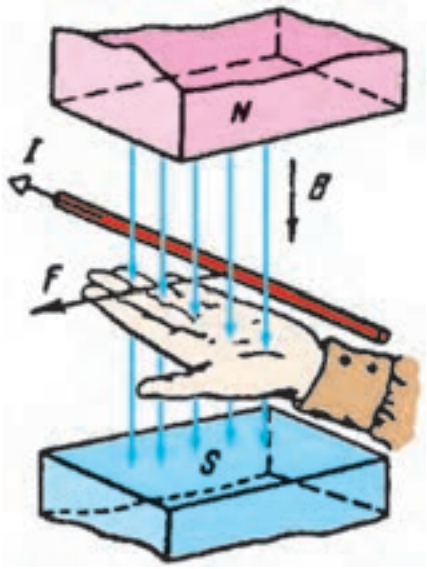

اگر دست چپ را طوری باز کنیم که خطوط نیرو به کف دست وارد شوند (B) و جهت جریان در سیم حامل جریان (I) در جهت سایر انگشتان باشد، جهت نیروی وارد شده (F) در جهت انگشت شست خواهد بود. (شکل ۲۱ــ۸)

CarGeek.Live

CarGeek.Live

شکل ۲۱ــ ۸ ــ قانون دست چپ

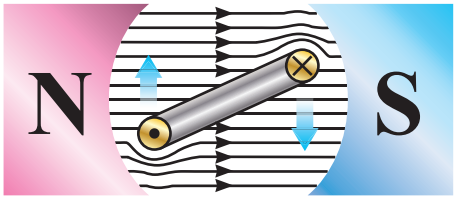

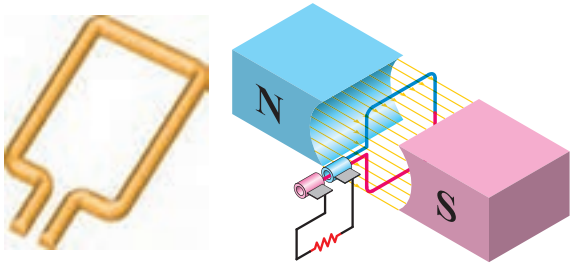

اگرطبق شکل ۲۲ــ۸ سیم را به صورت کلاف درآوریم و آن را درون میدان مغناطیسی قرار دهیم، وقتی ازکلاف جریان عبور کند، اثر متقابل میدان‌های مغناطیسی باعث می‌شود که یک سمت کلاف به طرف بالا و سمت دیگر به طرف پایین حرکت کند، به عبارت دیگر، به کلاف جفت نیرو وارد می‌شود و تولید گشتاور می‌کند. این فرآیند، اساس کار موتورهای الکتریکی است.

شکل ۲۲ــ۸ــ تولید گشتاور در موتور الکتریکی

۸ــ ۸ ــ ژنراتور ساده

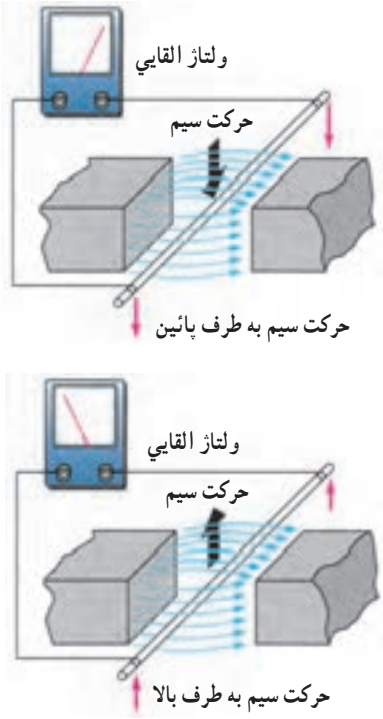

طبق شکل ۲۳ــ۸ اگر یک هادی را در داخل میدان مغناطیسی آهن‌ربا حرکت دهیم، انرژی مغناطیسی آهن‌ربا باعث حرکت الکترون‌ها در یک جهت و تجمع آنها در یک طرف هادی می‌شود. این روند را تولید نیروی محرکه القایی می‌گویند. حال اگر به دو سر سیم میلی‌ولت‌متری را وصل کنیم، مشاهده می‌شودکه با تغییر جهت حرکت سیم، جهت نیروی محرکه القایی تغییر می‌کند.

شکل ۲۳ــ۸ــ اساس کار یک ژنراتور ساده

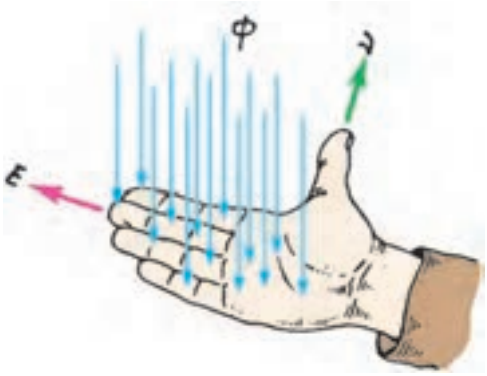

برای به دست آوردن جهت نیروی محرکه القایی از قانون دست راست استفاده می‌شود. طبق شکل ۲۴ــ۸ اگر کف دست راست را طوری باز کنیم که خطوط نیرو به کف دست وارد شود، در صورتی که جهت حرکت سیم در جهت انگشت شست باشد، جهت حرکت نیروی محرکه القایی در جهت سایر انگشتان خواهد بود.

CarGeek.Live

CarGeek.Live

شکل ۲۴ــ۸ــ قانون دست راست

فیلم

فیلم ژنراتورها و موتورها را مشاهده کنید.

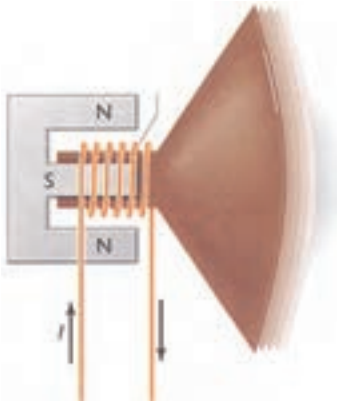

پژوهش

درمورد ساختمان بلندگو و طرز کار آن تحقیق کرده و نتیجه را به کلاس گزارش دهید. (شکل۲۵ــ ۸)

شکل ۲۵ــ ۸ ــ ساختمان بلندگو

پاسخ دهید

آیا می‌توانیم با ثابت نگه داشتن سیم پیچ و حرکت میدان، ولتاژ الکتریکی تولید کنیم؟ نتایج فعالیت را به کلاس ارائه دهید.

الگوی پرسش (ارزشیابی واحد یادگیری ۸ از فصل دوم) :

۱ ذرات با مولکول‌های مغناطیسی را تعریف کنید.

۲ میدان الکترومغناطیسی از ترکیب میدان‌های ..... و ..... صورت می‌گیرد.

۳ خطوط فلو میدان را تعریف کنید.

۴ تفاوت بین مغناطیس‌های دائمی و موقتی چیست؟

۵ جهت میدان مغناطیسی اطراف یک هادی حامل جریان با کدام قانون تعیین می‌شود؟

۶ بوبین یا سلونوئید چه نوع قطعه‌ای است و چه کاربردی دارد؟

۷ قانون دست راست را برای سلونوئید تعریف کنید.

۸ چرا در الکترومغناطیس‌ها هسته به کار می‌برند؟ شرح دهید.

۹ قانون دست چپ در موتور را شرح دهید.

۱۰ قانون دست راست را در ژنراتور شرح دهید.

۱۱ تفاوت کلید قطع‌کننده مغناطیسی و فیوز ذوب‌شونده را شرح دهید.

فیلم

فیلم میدان مغناطیسی حاصل از جریان مستقیم و متناوب را ببینید.

۹ــ ۸ ــ میدان مغناطیسی حاصل از یک جریان مستقیم و متناوب

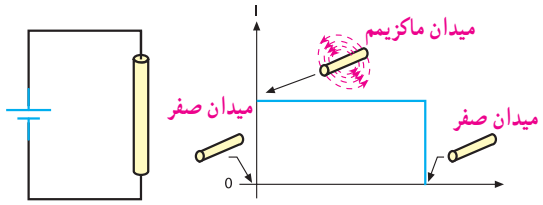

اگر دو سر یک هادی را مطابق شکل ۲۶ــ۸ به جریان مستقیم وصل کنیم، شدّت جریان به طور ناگهانی از صفر به ماکزیمم مقدار خود می‌رسد و میدان مغناطیسی در اطراف هادی نیز به ناگاه از صفر به مقدار ماکزیمم خود افزایش می‌یابد. تا موقعی که جریان در هادی جاری است، میدان در ماکزیمم مقدار خود باقی می‌ماند. چنانچه مدار باز شود، جریان صفر شده و میدان نیز به صفرکاهش می‌یابد.

شکل ۲۶ــ ۸ ــ میدان مغناطیسی ایجاد شده به وسیله جریان مستقیم

CarGeek.Live

CarGeek.Live

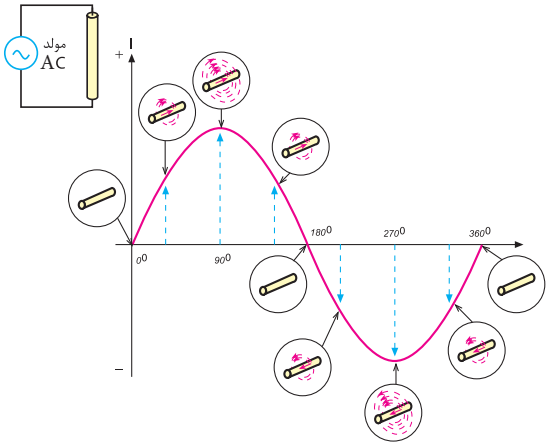

اگر دو سر یک هادی را مطابق شکل۲۷ــ۸ به یک جریان متناوب وصل کنیم، مقدار جریان و در نتیجه، شدّت میدان مغناطیسی در اطراف هادی پیوسته تغییر می‌کند و با اضافه شدن تدریجی جریان، میدان حاصل از آن نیز قوی‌تر می‌شود و برعکس، با کم شدن جریان میدان نیز کمتر خواهد شد. از آنجا که جریان متناوب در هر سیکل تغییر جهت می‌دهد، جهت میدان نیز معکوس می‌شود. بنابراین، جهت میدان مغناطیسی را در هر لحظه با توجه به جهت جریان می‌توان تعیین کرد.

شکل ۲۷ــ ۸ ــ میدان مغناطیسی ایجاد شده به وسیله جریان متناوب

فیلم

فیلم خودالقائی و قانون لنز را ببینید.

۱۰ــ ۸ ــ خودالقائی

با طی نیم پریود از جریان متناوب عبوری از یک هادی، میدان مغناطیسی ایجاد می‌شود و سپس به تدریج از بین می‌رود. در نیم سیکل بعدی نیز میدان در جهت مخالف ایجاد می‌شود و به تدریج از بین می‌رود.

زمانی که میدان مغناطیسی در حال ایجاد شدن است، خطوط قوای مغناطیسی از مرکز هادی به طرف خارج گسترش می‌یابند. میدان در حال گسترش به وسیله هادی قطع می‌شود و یک نیروی محرکه الکتریکی (emf) در هادی تولید می‌گردد. با کم شدن میدان و قطع خطوط قوا به وسیله هادی، باز هم یک نیروی محرکه الکتریکی در هادی القا می شود، بنابراین، افزایش یا کاهش جریان در هادی سبب گسترش یا فروکش کردن میدان مغناطیسی در اطراف آن می شود و نیروی محرکه‌ای متناسب با تغییرات میدان در هادی القا می‌گردد.

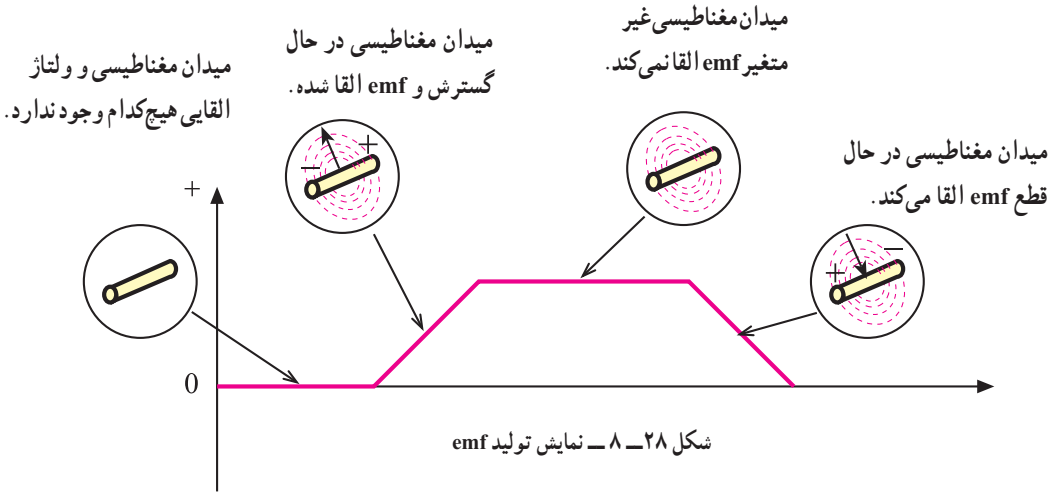

این خاصیت را خود القایی می‌گویند. توجه داشته باشید که اگر جریان عبوری از هادی ثابت باشد، میدان مغناطیسی ایجاد شده نیز ثابت خواهد بود، لذا نیروی محرکه‌ای در هادی القا نمی‌شود. شکل ۲۸ــ ۸ القای نیروی محرکه را در زمان تغییر نشان می‌دهد.

شکل ۲۸ــ ۸ ــ نمایش تولید emf

CarGeek.Live

CarGeek.Live

۱۱ــ۸ــ مقدار نیروی محرکه الکتریکی خود القاء

نیروی محرکه الکتریکی القا شده در یک هادی، مانند هر نیروی محرکه‌ای دارای مقدار و جهت است. از جمله عواملی که مقدار نیروی محرکه القا شده را معین می‌کند، میزان تغییرات شدّت میدان مغناطیسی است به طوری که می‌توان نوشت :

$$\text{مقدار emf} = \frac{\Delta\varphi}{\Delta t} = \frac{\text{تغییرات شار مغناطیسی}}{\text{تغییرات زمان}}$$

در این رابطه $\Delta\varphi$ تغییرات شار مغناطیسی و Δt تغییرات زمان را نشان می‌دهد. شدّت میدان مغناطیسی به سرعت تغییرات جریان یا تغییرات فرکانس بستگی دارد. بنابراین مقدار نیروی محرکه القاشده، با فرکانس جریان متناسب است. با افزایش فرکانس، نیروی محرکه القاشده افزایش و با کاهش فرکانس نیروی محرکه القاشده، کاهش می‌یابد. مقدار جریان نیز از عوامل دیگری است که مقدار نیروی محرکه القاشده را معین می‌کند. یعنی، هر چه شدّت‌جریان عبوری از هادی بیشتر باشد، میدان ایجادشده قوی‌تر و هر چه جریان کمتر باشد، میدان ایجادشده ضعیف‌تر می‌شود. پس به طورکلی می‌توان گفت که مقدار نیروی محرکه القاشده (خودالقا) به دامنه و فرکانس جریان عبوری از هادی بستگی دارد. شکل ۲۹ــ۸ عوامل ذکرشده را به خوبی نشان می‌دهد.

جریان با فرکانس پایین و دامنهٔ زیاد	جریان با فرکانس زیاد و دامنهٔ کم
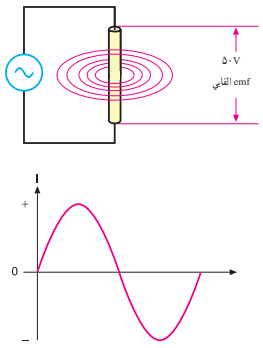	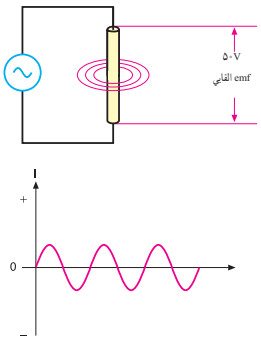
جریان‌های فرکانس پایین اگر دامنه‌شان زیاد باشند، می‌توانندemf قوی ایجاد کنند	جریان‌های فرکانس بالا می‌توانندemf قوی ایجاد کنند علی‌رقم این که دامنه‌شان نسبتاً کم است.

شکل ۲۹ــ۸ــ تأثیر دامنه و فرکانس جریان بر مقدار emf القائی

۱۲ــ۸ــ جهت نیروی محرکه خودالقاء

شاید تصور شود که قطب‌ها یا جهت نیروی محرکه القائی همیشه باید در جهت جریان به وجود آورنده آن باشد. این تصور درست نیست. می‌دانیم که افزایش جریان هادی از صفر تا مقدار ماکزیمم، سبب افزایش میدان مغناطیسی نیروی محرکه القائی می‌شود.

اگر نیروی محرکه القاشده در همان جهت جریان باشد، شدّت جریان را افزایش می‌دهد. افزایش جریان، نیروی محرکه بیشتری را سبب می‌شود و افزایش نیروی محرکه نیز به نوبه خود افزایش جریان را به دنبال دارد. این دوره تناوب تکرار می‌شود تا جایی که عنصری را در مدار می‌سوزاند. اما می‌دانیم که چنین اتفاقی نمی‌افتد، یعنی جهت نیروی محرکه القائی همیشه طوری است که اثر آن مخالف با تغییر جهت جریان به وجود آورنده آن است.

CarGeek.Live

CarGeek.Live

۱۳ــ۸ــ قانون لنز

در سال ۱۸۳۴ یک فیزیک‌دان آلمانی به نام لنز قانونی را به جهانیان ارائه داد که بیانگر جهت نیروی محرکه القائی در یک هادی بود و ما اکنون آن را به عنوان قانون لنز می‌شناسیم.

بر اساس قانون لنز، هر تغییر در جریان عبوری از یک هادی باعث ایجاد نیروی محرکه خودالقائی می‌شود که اثر آن با جهت تغییرات مخالفت می‌کند، به‌عبارت‌دیگر، هنگامی‌که جریان کاهش می‌یابد، نیروی محرکه القائی در جهتی است که با کاهش جریان مخالفت می‌کند و هنگامی که جریان افزایش می‌یابد، باز جهت نیروی محرکه خود القائی طوری است که با افزایش جریان مخالفت می‌کند.

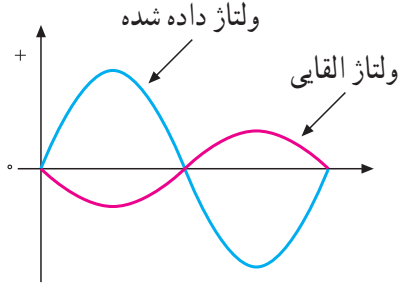

شکل ۳۰ــ۸ رابطه بین ولتاژ یا نیروی محرکه القا شده را با ولتاژی که باعث ایجاد جریان می‌شود (ولتاژ داده شده)، با اختلاف فاز ۱۸۰ درجه نشان می‌دهد. با زیاد یا کم شدن ولتاژ داده شده در یک جهت، نیروی محرکه القا شده درجهت مخالف آن زیاد یا کم می‌شود.

از آنجا که عمل نیروی محرکه القائی مخالف با ولتاژ داده شده است، آن را نیروی ضدمحرکه القائی می‌نامند و با Cemf نمایش می‌دهند، مقدار آن را از رابطه $cemf^{1} = \frac{\Delta\varphi}{\Delta t}$ محاسبه می‌کنند.

شکل ۳۰ــ۸ــ نیروی محرکه القائی همیشه با ولتاژ داده شده مخالفت می‌کند.

علاوه بر دو عامل دامنه و فرکانس، عامل سومی که بر خودالقائی تأثیر می‌گذارد، شکل فیزیکی هادی است، اگر هادی به صورت سیم‌پیچ در آید، میزان خودالقائی بیشتر خواهد شد.

۱ــ Counter Electromotive force

به طوری که می‌توان نوشت : $Cemf = -N\frac{\Delta\varphi}{\Delta t}$ که در این رابطه، N تعداد دور سیم‌پیچ است.

۱۴ــ ۸ ــ اندوکتانس یا ضریب خودالقاء

هرگاه تعداد خطوط قوای قطع شده توسط یک هادی در واحد زمان را در ضریبی که توسط شکل هادی تعیین می‌شود ضرب کنیم، مقدار نیروی ضد محرکه ایجاد شده در آن به دست می‌آید، یعنی :

$$U_{Cemf} = L \times \frac{\text{تغییرات جریان}}{\text{تغییرات زمان}}$$

ضریب مورد بحث یعنی(L) را که مقدار آن به شکل هادی بستگی دارد، ضریب خودالقاء یا اندوکتانس آن هادی می‌گویند.

قبلاً گفتیم که نیروی ضد محرکه القا شده در یک سیم‌پیچ، بسیار قوی‌تر از نیروی محرکه القا شده در یک هادی است. اندوکتانس در حقیقت یکی از خصوصیات فیزیکی یک هادی یا سیم‌پیچ است، اما اغلب آن را بر اساس تأثیری که بر عبور جریان دارد، تعریف می‌کنند. بنابراین، اندوکتانس عبارت از خاصیت هر هادی در مقابل هر تغییر در شدّت جریان عبوری از آن است.

واحد اندوکتانس هانری[2] است که از نام دانشمند کاشف آن گرفته شده است. اگر در یک سیم‌پیچ در اثر تغییر جریان یک آمپر در ثانیه نیروی ضدمحرکه‌ای برابر با یک ولت ایجاد شود، اندوکتانس آن یک هانری است. واحدهای کوچک‌تر هانری، میلی‌هانری (10^{-3} H) و میکرو هانری (10^{-6} H) است. از آنجا که مقدار نیروی ضد محرکه ایجاد شده در هادی جزئی از تعریف‌های هانری است، مقدار نیروی محرکه را می‌توان از رابطه زیر به‌دست آورد :

$$U_{Cemf} = -L\frac{\Delta i}{\Delta t}$$

۲ــ ژوزف هانری نام فیزیک‌دان آمریکایی است که همراه با مایکل فارادی خاصیت القائی را کشف کرده است.

CarGeek.Live

CarGeek.Live

علامت منفی نشان می‌دهد که نیروی ضد محرکه ایجاد شده، با ولتاژ داده شده در فاز مخالف است.

مثال ۱ : در یک بوبین اگر شدّت جریان در یک ثانیه از ۵۰۰ میلی‌آمپر به ۱۰۰ میلی‌آمپر برسد و نیروی ضد محرکه‌ای مساوی یک ولت در آن تولید کند، مقدار ضریب خودالقاء (اندوکتانس) بوبین را به دست آورید.

راه حل :

$$U_{Cemf} = -L\frac{\Delta i}{\Delta t}^{1} = -L\frac{i_2 - i_1}{t_2 - t_1}$$

$$1v = -L\frac{(0/1 - 0/5)A}{1sec}$$

$$L = \frac{1}{0/4} = 2/5H$$

۱۵ــ۸ــ عوامل مؤثّر در ضریب خودالقاء یا (اندوکتانس)

عوامل مؤثّر در ضریب خودالقاء یا اندوکتانس یک سلف را به دو دسته تقسیم می‌کنیم :

الف) جنس هسته

ب) عوامل فیزیکی

الف) جنس هسته : همان طور که می‌دانیم، اصولاً سلف از یک سیم‌پیچ درست شده است و ماده‌ای که سیم به دور آن پیچیده می‌شود، هسته نام دارد.

این هسته‌ها ممکن است از مواد مغناطیسی یا غیرمغناطیسی باشند. هسته‌های با مواد مغناطیسی، خطوط قوای مغناطیسی ایجاد شده توسط سیم‌پیچ را به راحتی از خود عبور می‌دهند، یعنی قابلیت نفوذپذیری (ضریب نفوذ) آنها زیاد است. این مواد را معمولاً مواد فرومغناطیسی می‌نامند.

ضریب نفوذ هسته را با حرف μ (مو) مشخص می‌کنند. ضریب نفوذ مغناطیسی هسته تعیین‌کننده ضعف میدان مغناطیسی درهسته است.

ضریب نفوذ مواد (μ) نسبت به ضریب نفوذ هوا (μ_0) سنجیده و به صورت $\mu=\mu_0\mu_r$ بیان می‌شود. در این رابطه $\mu_0 = 4\pi\times10^{-7}\frac{H}{m}$ و μ_r برای مواد فرومغناطیسی بزرگ‌تر از ۱۰۰ و برای مواد غیرمغناطیسی حدود ۱ است.

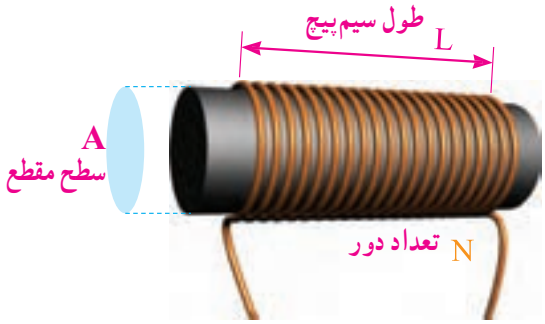

ب) عوامل فیزیکی : پارامترهای زیر، همان‌گونه که در شکل ۳۱ــ۸ نشان داده شده است، بر اندوکتانس سلف مؤثّراند.

۱ــ تعداد دور سیم‌پیچ

۲ــ طول سیم‌پیچ

۳ــ سطح مقطع هسته

شکل ۳۱ــ ۸ ــ پارامترهای مهم در یک سلف

اندوکتانس با توجه به عوامل مؤثّر در آن به صورت زیر نوشته می‌شود.

$$L = \frac{\mu N^2 A}{l}$$

L اندوکتانس بر حسب هانری، μ ضریب نفوذ هسته بر حسب هانری برمتر، A سطح مقطع هسته برحسب مترمربع و l طول سیم‌پیچ برحسب متر است.

مثال ۲

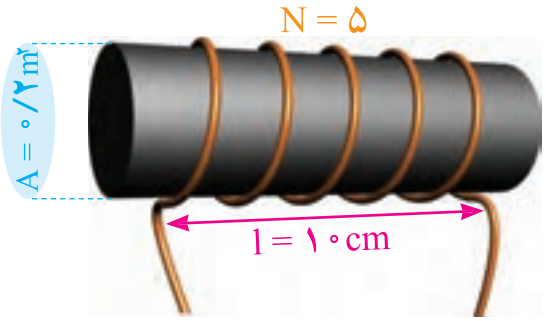

: با توجه به شکل ۳۲ــ۸ مقدار اندوکتانس بوبین چقدر است؟ هسته از جنس هوا است.

۱ــ Δt و Δi که دلتا آی و دلتا تی تلفظ می‌شود، همان تغییرات شدّت جریان و تغییرات زمان است.

۲ــ این رابطه در حالتی صادق است که l از قطر هسته بزرگ‌تر باشد.

CarGeek.Live

CarGeek.Live

$$L=\frac{\mu_0.A.N^2}{l}=\frac{4\pi\times10^{-7}\times0/2\times5^2}{10\times10^{-2}}=62/8\,\mu H$$

شکل ۳۲ــ۸ ــ بوبین مثال ۲

کارگروهی

در مثال ۲ اگر تعداد دور سیم به ۱۰۰ دور افزایش یابد، ضریب خودالقاء چند میلی‌هانری می‌شود و چند برابر ضریب خودالقاء به دست آمده در مثال ۲ است؟ آنها را با هم مقایسه کنید و نتیجه را به بحث بگذارید.

۱۶ــ۸ــ ثابت زمانی

در یک مدار مقاومتی جریان مستقیم، شدّت جریان به‌طور لحظه‌ای تغییر می‌کند، یعنی با بستن کلید، جریان به‌طور ناگهانی از صفر به ماکزیمم و با قطع کلید، یکباره از ماکزیمم به صفر می‌رسد. در صورتی که اگر بوبینی به مدار اضافه شود، جریان دیگر نمی‌تواند به این صورت تغییر کند. بنابراین، با بستن کلید، جریان سعی دارد به طور آنی افزایش یابد اما نیروی ضد محرکه ایجاد شده با افزایش آنی جریان مخالفت می‌کند و در نتیجه، مدت زمانی طول می‌کشد تا جریان به مقدار ماکزیمم خود برسد. با قطع کلید نیز جریان به طور آنی به صفر نمی‌رسد، زیرا نیروی ضد محرکه تولید شده، با این تغییر سریع مخالفت می‌کند. لذا جریان به تدریج به صفر می‌رسد، این فرآیند را شارژ شدن سیم‌پیچ می‌نامند.

طی این تغییرات، رابطه‌ای بین جریان به دست آمده و مدت زمان رسیدن به این جریان، به وجود می‌آید که با کمیتی به نام ثابت زمانی بیان می‌شود و آن را با حرف τ(تاو) نمایش می‌دهند. بنابر تعریف، ثابت زمانی به مدت زمانی گفته می‌شود که جریان در فرآیند شارژ در یک سلف به ۶۳/۲ درصد مقدار ماکزیمم خود برسد. مقدار ثابت زمانی در یک مدار سلفی به مقدار مقاومت (R) و اندوکتانس(L) بستگی دارد و از رابطه زیر به دست می‌آید.

$$\tau=\frac{L}{R}$$

همان‌گونه که از رابطه گفته شده بر می‌آید، ثابت زمانی با اندوکتانس سیم‌پیچ نسبت مستقیم و با مقدار مقاومت اهمی سیم‌پیچ، نسبت عکس دارد. بنابراین، هرچه اندوکتانس بزرگ‌تر یا مقاومت کوچک‌تر باشد، ثابت زمانی طولانی‌تر خواهد شد. اگر اندوکتانس(L) برحسب هانری و مقاومت (R) برحسب اهم باشد، ثابت زمانی (τ) برحسب ثانیه به دست می‌آید.

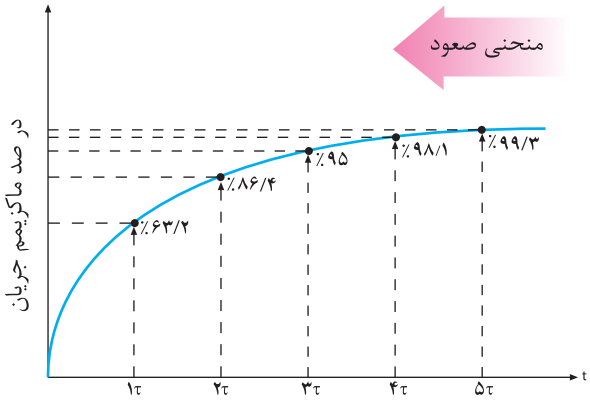

معمولاً ۵ ثابت زمانی طول می‌کشد تا جریان در یک سلف به مقدار ماکزیمم خود برسد. مقدار درصد افزایش شدّت جریان را در ثابت‌های زمانی مختلف در منحنی شکل۳۳ــ۸ در حالت شارژ (صعود) ملاحظه می‌کنید.

در ثابت زمانی اول جریانی به اندازه ۶۳/۲ درصد کل جریان نهایی از سیم‌پیچ می‌گذرد. در ثابت زمانی دوم، جریان به ۸۶/۴ درصد می‌رسد. در ثابت‌های زمانی سوم، چهارم و پنجم این روند ادامه می‌یابد. به طوری که در ثابت زمانی پنجم مقدار جریان تقریباً به حداکثر خود می‌رسد.

منحنی ۳۳ــ۸ روند افزایش جریان و مقدار هر ثابت زمانی را نشان می‌دهد.

شکل ۳۳ــ ۸ ــ منحنی شارژ سیم‌پیچ

CarGeek.Live

CarGeek.Live

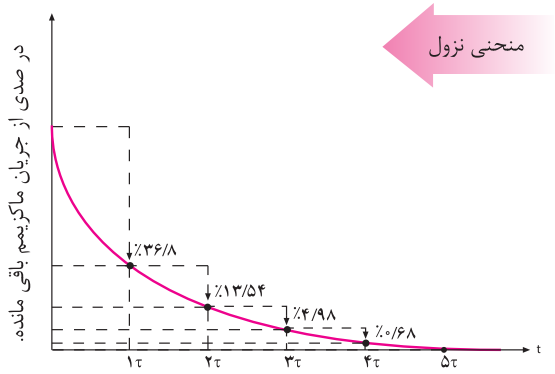

با قطع جریان در مدار، سیم‌پیچ شروع به تخلیه می‌کند. همان‌گونه که در منحنی شکل ۳۴ــ۸ مشهود است، در ثابت زمانی اول جریان به اندازه ۶۳/۲ درصد از مقدار ماکزیمم کاهش پیدا می‌کند و به ۳۶/۸ درصد می‌رسد. در ثابت زمانی دوم به ۱۳/۶ درصد می‌رسد. این روند در ثابت‌های زمانی سوم، چهارم و پنجم ادامه می‌یابد، به‌طوری‌که در ثابت زمانی پنجم تقریباً مقدار جریان مدار به صفر می‌رسد. یعنی بعد از ۵ ثابت زمانی،جریان به کمتر از ۱٪ مقدار ماکزیمم سقوط می‌کند. که عملاً همان صفر است.

شکل ۳۴ــ۸ــ منحنی نزول شدت جریان در مدار سلفی (دشارژ سیم‌پیچ)

مثال ۳

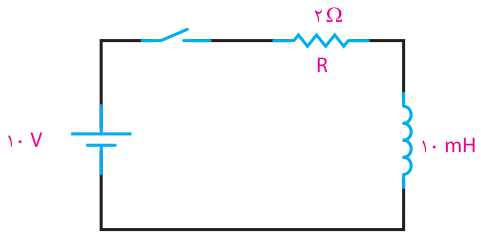

: درمدار شکل ۳۵ــ۸ پس از بستن کلید، مدت زمانی را که شدّت جریان به مقدار ماکزیمم خود می‌رسد، محاسبه کنید.

شکل ۳۵ــ۸ــ مدار مثال ۳

راه‌حل :

$$\tau = \frac{L}{R} = \frac{۱۰\times۱۰^{-۳}(H)}{۲(\Omega)} = ۵\,(ms)$$

$$۵\tau = ۵\times۵\ ms = ۲۵\ ms$$

درطول پنج ثابت زمانی، جریان به ۹۹٪ مقدار ماکزیمم می‌رسد. این مقدار عملاً همان ۱۰۰٪ است.

نکته

سری و موازی کردن سیم‌پیچ‌ها مشابه سری و موازی کردن مقاومت‌ها است.

تمرین : در مثال ۳ اگر بوبینی با اندوکتانس ۲۰mH به جای بوبین ۱۰ mH قرار گیرد، ثابت زمانی را محاسبه کنید. پس از چه مدت جریان ماکزیمم می‌شود؟

الگوی پرسش (ارزشیابی واحد یادگیری ۸ از فصل دوم) :

۱ خودالقائی و ضریب خودالقائی را تعریف کنید.

۲ تغییرات جریان چه اثراتی بر سیم‌پیچ می‌گذارد؟

۳ قانون لنز را با ذکر رابطه شرح دهید.

۴ فرق بین emf و Cemf را شرح دهید.

۵ عوامل مؤثّر بر مقدار ضرایب القاء و خودالقاء را نام ببرید.

۶ سیم‌پیچی به طول ۵۰ سانتی‌متر و سطح مقطع ۰/۰۲ مترمربع با هسته هوا دارای ۱۰۰۰ دور است. اولاً ضریب خودالقائی آن تقریباً چند میلی‌هانری است؟ ثانیاً اگر بخواهیم ضریب خودالقاء دو برابر شود، تعداد دور سیم‌پیچ باید چند دورشود؟ (جواب ۵۰mH و ۱۴۱۰دور)

۷ دریک بوبین با ضریب خودالقائی ۳ میلی‌هانری، جریان در مدت دو ثانیه از یک آمپر به ۷ آمپر افزایش می‌یابد ولتاژ خودالقائی در بوبین چند میلی‌ولت است؟ اگر ضریب خودالقائی ۳ هانری باشد، ولتاژ القائی چند میلی‌ولت می‌شود؟ (جواب ۹- و ۹۰۰۰-)

۸ یک بوبین با ضریب خودالقائی ۲ هانری و مقاومت اهمی ۰/۵ اهمی در دست است. اگر این بوبین را به ولتاژ ۱/۵ ولت مستقیم وصل کنیم، ماکزیمم جریان مدار چند آمپر می‌شود؟ چه مدت زمانی طول می‌کشد تا جریان ماکزیمم شود؟ (جواب ۳ آمپر و ۲۰ ثانیه)

CarGeek.Live

CarGeek.Live

۱۷ــ۸ ــ خازن

خازن وسیله‌ای الکتریکی است که در مدارهای الکتریکی اثر خازنی ایجاد می‌کند. اثر خازنی خاصیتی است که سبب می‌شود مقداری انرژی الکتریکی در یک میدان الکترواستاتیک ذخیره شود. به تعبیر دیگر، خازن‌ها عناصری هستند که می‌توانند مقداری الکتریسیته را به صورت یک میدان الکترواستاتیک در خود ذخیره کنند. همان‌گونه که یک مخزن آب برای ذخیره کردن مقداری آب مورد استفاده قرار می‌گیرد. خازن‌ها به اشکال گوناگون ساخته می‌شوند و متداول‌ترین آنها خازن‌های مسطح هستند. این نوع خازن‌ها از دو صفحه هادی که بین آنها عایق (دی‌الکتریک) قرار دارد، تشکیل می‌شوند.

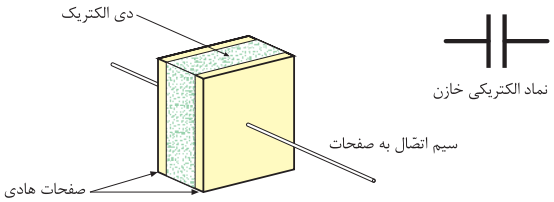

شکل ۳۶ــ۸ طرح ساده یک خازن مسطح و نماد الکتریکی آن را نشان می‌دهد. صفحات هادی نسبتاً بزرگ‌اند و در فاصله بسیار نزدیک به هم قرار می‌گیرند. دی‌الکتریک انواع مختلفی دارد و با ضریب مخصوصی که نسبت به هوا سنجیده می‌شود، معرفی می‌گردد. این ضریب را ضریب دی‌الکتریک می‌گویند و آن را با حرف ε (اپسیلون) نمایش می‌دهند.

شکل ۳۶ــ۸ ــ طرح ساده یک خازن مسطح و نماد الکتریکی

۱۸ــ۸ ــ میدان الکتریکی

هنگامی‌که یک خازن شارژ می‌گردد، یک صفحه آن دارای بار منفی و صفحه دیگر دارای بار مثبت می‌شود. چون بار منفی به وسیله یک بار مثبت جذب می‌شود، الکترون‌های صفحه منفی مایل‌اند به طرف صفحه مثبت بروند اما عایق بین صفحات، امکان این حرکت را نمی‌دهد. الکترون‌ها نمی‌توانند از طریق عایق به طرف صفحه مثبت بروند. لذا یک نیروی الکتریکی بین دو صفحه به وجود می‌آید که این نیرو را «میدان الکتریکی» می‌نامند. میدان الکتریکی را نمی‌توان دید اما می‌توان آن را به صورت خطوط نیروی الکتریکی فرضی بین دو صفحه خازن نشان داد. هرچه شارژ روی صفحات خازن بیشتر باشد، میدان الکتریکی ایجاد شده قوی‌تر خواهد بود. شکل ۳۷ــ۸ میدان الکتریکی بین صفحات خازن را نشان می‌دهد.

خازن شارژ نشده بدون میدان الکتریکی	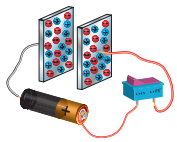
خازن تا حدودی شارژ شده میدان الکتریکی متوسط	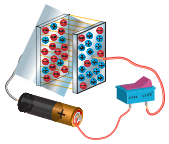
خازن کاملاً شارژ شده میدان الکتریکی قوی	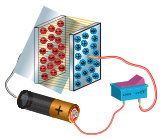

شکل ۳۷ــ۸ــ نمایش میدان الکتریکی بین صفحات خازن در حالت‌های مختلف

۱۹ــ۸ ــ شارژ خازن با ولتاژ DC

برای این که خازن شارژ شود، یعنی انرژی الکتریکی را ذخیره کند، باید آن را به یک اختلاف‌پتانسیل (ولتاژ) وصل کرد. این ولتاژ به وسیله یک باتری تأمین می‌شود. قطب مثبت باتری، به یک طرف و قطب منفی آن به طرف دیگر خازن، مانند شکل ۳۸ــ۸ وصل می‌شود. قبل از بستن کلید، صفحات خازن خنثی است و هیچ انرژی الکتریکی در آن ذخیره نخواهد شد.

با بستن کلید، در لحظه اول خازن اتصال کوتاه است و مشابه سیم‌پیچ بعد از ۵ ثابت زمانی شارژ و و لتاژ دو سر آن به اندازه ولتاژ منبع می‌شود و جریان به صفر می‌رسد.

CarGeek.Live

CarGeek.Live

وقتی کلید باز است. هیچ جریانی از مدار نمی‌گذرد و خازن شارژ نمی‌شود.	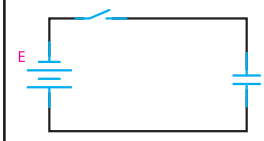
وقتی کلید بسته است. جریان از مدار می گذرد و خازن را شارژ می‌کند.	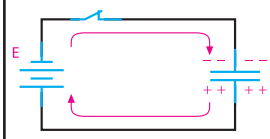

شکل ۳۸ــ ۸ ــ اتصال باتری و شارژ شدن خازن

باید به این نکته توجه کرد که جریان شارژ و ولتاژ خازن مخالف یکدیگر عمل می‌کنند. یعنی در ابتدای شارژ جریان ماکزیمم و ولتاژ خازن صفر است. هر چه به ولتاژ خازن اضافه می‌شود، شدّت جریان کاهش می‌یابد. وقتی ولتاژ خازن به مقدار ماکزیمم خود می‌رسد، جریان صفر می‌شود. شکل ۳۹ــ۸ این مطلب را به روشنی نمایش می‌دهد.

مدار باز بوده و جریان نمی‌گذرد.	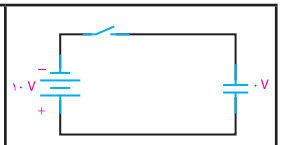
خازن در حال شارژ	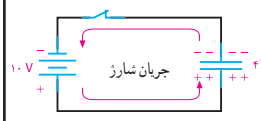
خازن کاملاً شارژ شده و جریان نمی‌گذرد	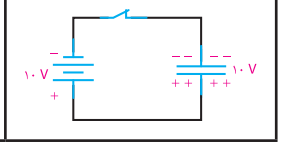

شکل ۳۹ــ۸ ــ شارژ شدن خازن به اندازه ولتاژ باتری

۲۰ــ ۸ ــ دشارژ (تخلیه) خازن

یک خازن شارژ شده باید شارژ خود را به مدت نامحدودی نگه دارد، درحالی‌که این امر عملی نیست. با جدا شدن منبع شارژ از خازن، دیر یا زود خازن شارژ (بار) خود را از دست می‌دهد.

عمل از دست دادن شارژ را دشارژ می‌نامند. برای دشارژ خازن‌ها لازم است یک مسیر هادی بین دو صفحه ایجاد شود. با ایجاد مسیر، الکترون‌های صفحه منفی به طرف پتانسیل مثبت در صفحه مثبت جاری می‌شوند. تبادل الکترون بین صفحات آن قدر ادامه پیدا می‌کند تا صفحات خنثی شوند. در این موقع، خازن هیچ گونه ولتاژی ندارد و می‌گویند خازن دشارژ شده است. حرکت الکترون‌ها از مسیر ایجاد شده جریان دشارژ نامیده می‌شود.

۲۱ــ ۸ ــ ظرفیت خازن

ظرفیت یک خازن،که آن را با حرف C نمایش می‌دهند، نمودار میزان توانایی ذخیره کردن شارژ (بار) الکتریکی است. بنا به تعریف، ظرفیت خازن برابر است با مقدار بار الکتریکی که روی یکی از صفحات خازن جمع شود تا پتانسیل آن نسبت به صفحه دیگر به اندازه یک ولت افزایش یابد. به عبارت دیگر، خارج قسمت بار الکتریکی (Q) ذخیره شده روی هر یک از صفحات خازن بر اختلاف پتانسیل (V) میان دو صفحه را ظرفیت آن خازن گویند. لذا می‌توان گفت که میزان ذخیره شدن شارژ الکتریکی به ظرفیت خازن‌ها بستگی دارد. در یک ولتاژ برابر خازنی که ظرفیت کم‌تری دارد، بار کم‌تر و خازنی که ظرفیت بیشتری دارد، بار بیشتری را در خود ذخیره می‌کند. واحد ظرفیت فاراد است که از نام مایکل فارادی گرفته شده است.

تعریف فاراد عبارت است از نسبت یک کولن[1] بار ذخیره شده در هر یک از صفحات خازنی که به اختلاف پتانسیل یک ولت اتصال داده شده باشد. با توجه به تعریف ارائه شده ظرفیت خازن از رابطه زیر قابل محاسبه است.

$$C = \frac{Q}{V}$$

C ظرفیّت خازن بر حسب فاراد (F)، Q بار یک صفحه برحسب کولن (C) و V ولتاژ دو سرخازن است. فاراد واحد بزرگی است و در کارهای عملی مورد استفاده قرار نمی‌گیرد. در عمل از واحدهای کوچک‌تری مثل میلی‌فاراد

۱ــ کولن (coulomb) واحد بار الکتریکی است و مقدار آن بار $۶/۲۸ \times ۱۰^{۱۸}$ الکترون می‌باشد.

CarGeek.Live

CarGeek.Live

(mF)، میکروفاراد (μF) و نانو فاراد (nF) استفاده می‌کنند.

مثال ۴ : یک خازن در اثر اعمال ۲۰ ولت به دوسر آن باری معادل ۸۰کولن را ذخیره می‌کند. ظرفیت خازن چقدر است؟

راه‌حل :

$$C = \frac{Q}{V} \qquad C = \frac{۸۰(C)}{۲۰(V)} = ۴(F)$$

تمرین : خازنی با ظرفیّت ۴۰ μF را به ولتاژ ۵۰ ولت اتصال می‌دهیم، مقدار بار ذخیره شده چقدر است؟

مثال ۵ : به دو سر خازن ۱۰μF چه ولتاژی بدهیم تا باری معادل ۱۰ μC در آن ذخیره شود؟

$$V = \frac{Q}{C}$$

$$V = \frac{۱۰\times۱۰^{-۶}(C)}{۱۰\times۱۰^{-۶}(F)} = ۱V$$

۲۲ــ۸ ــ عوامل مؤثّر بر ظرفیّت خازن

مهم‌ترین عوامل مؤثّر بر ظرفیّت خازن عبارت‌اند از :

۱ــ مساحت صفحات

۲ــ فاصله بین صفحات

۳ــ دی‌الکتریک به کار رفته بین صفحات

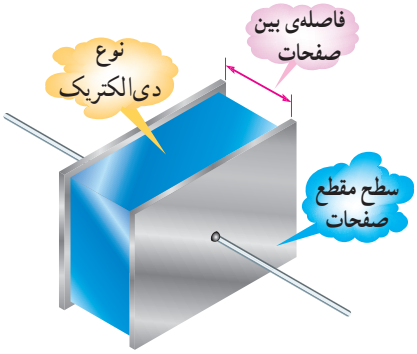

ظرفیّت یک خازن فقط[1] به ابعاد و نوع عایق آن بستگی دارد، نه به مقدار ولتاژ و بار ذخیره شده درآن. شکل ۴۰ــ۸ عوامل مؤثّر در ظرفیّت را نشان می‌دهد.

شکل ۴۰ــ۸ ــ عوامل مؤثّر بر ظرفیّت خازن

ظرفیّت خازن نسبت مستقیم با سطح مشترک خازن و نسبت معکوس با فاصله صفحات دارد. هم‌چنین جنس دی‌الکتریک در میزان ظرفیّت مؤثّر است. مقدار ظرفیّت خازن از رابطه : $C = \frac{\varepsilon_\circ \varepsilon_r A}{d}$ قابل محاسبه است.

در این رابطه A سطح مشترک صفحات خازن و d فاصله صفحات از هم یا ضخامت دی‌الکتریک است. ε_r ضریب دی‌الکتریک خازن یا قابلیت تحمل دی‌الکتریک (خاصیت عایقی) نسبت به هوا است. ضریب دی‌الکتریک عدد ثابتی است که نشان می‌دهد خاصیت دی‌الکتریک هر ماده چند برابر خاصیت دی‌الکتریک هوا است. در رابطه ظرفیت خازن، A برحسب مترمربع و d برحسب متر و $\varepsilon_\circ$ برحسب فاراد برمتر است(F/m).

$\varepsilon_\circ = ۸/۸۵\times۱۰^{-۱۲}$ F/m

تمرین : ظرفیّت خازنی با سطح مقطع ۰/۰۲ مترمربع و ضخامت دی‌الکتریک ۰/۱سانتی‌متر و ε_r (ضریب دی‌الکتریک) برابر ۴ را محاسبه کنید.

همان‌طور که ذکر شد ماده عایق مورد استفاده بین صفحات خازن را دی‌الکتریک گویند. دی‌الکتریک به کار رفته در خازن‌ها می‌تواند هوا، خلأ، کاغذ، شیشه، میکا و. . . باشد.

بعضی از دی‌الکتریک‌ها به علت اینکه ظرفیّت خازنی بزرگی تولید می‌کنند، دی‌الکتریک‌های خوبی هستند. در حالی که برخی دیگر ظرفیّت کوچکی تولید می‌کنند و در نتیجه، دی‌الکتریک‌های ضعیفی هستند.

تفاوت بین دی‌الکتریک‌های خوب و ضعیف، از چگونگی تأثیر نیروی الکترواستاتیکی بر مولکول‌های دی‌الکتریک مشخص می‌شود.

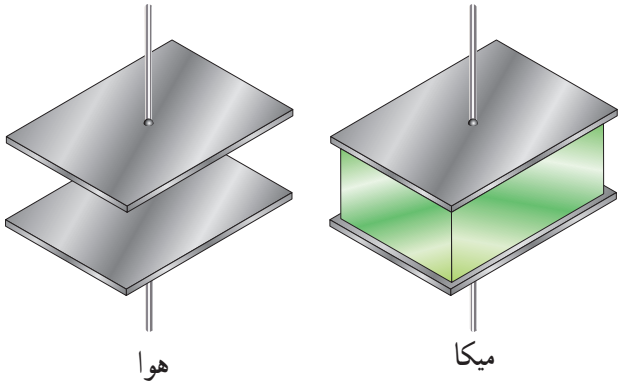

شکل ۴۱ــ۸ تأثیر دی‌الکتریک را بر ظرفیّت خازن نشان می‌دهد.

۱ــ فرکانس ولتاژ دو سر خازن، درجه حرارت و مدت زمانی که خازن مورد استفاده قرار می‌گیرد از عوامل دیگری است که بر ظرفیت خازن تأثیر ناچیزی می‌گذارند، به طوری که می‌توان در بعضی مواقع از آنها صرف نظر کرد.

CarGeek.Live

CarGeek.Live

شکل ۴۱ــ۸ــ ظرفیّت خازن سمت راست، ۵ برابر ظرفیّت خازن سمت چپ است.

مقدار ضرایب دی‌الکتریک را در جداول خاص مشخص می‌کنند.

پژوهش

با مراجعه به فضای مجازی انواع جداول مربوط به ضریب دی‌الکتریک خازن را بیابید و درباره آن بحث کنید و نتایج را به کلاس ارائه دهید.

از جمله مشخصه‌های دیگر خازن ولتاژ کار آن است که همراه با ظرفیّت روی بدنه خازن نوشته می‌شود و حتماً باید به آن توجه داشت.

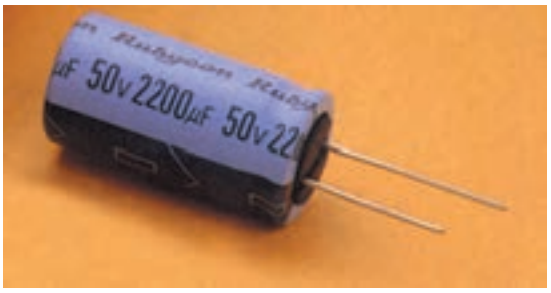

ولتاژ کار خازن حداکثر ولتاژ DC است که خازن می‌تواند در آن ولتاژ، کار عادی خود را انجام دهد، مثلاً خازن شکل ۴۲ــ۸ که روی آن ۲۲۰۰μF/۵۰V نوشته شده است، می‌تواند تا ۵۰ ولت DC را تحمل کند و به کار خود ادامه دهد.

شکل ۴۲ ــ ۸ ــ خازن الکترولیتی

۲۳ــ۸ ــ نشت در خازن‌ها

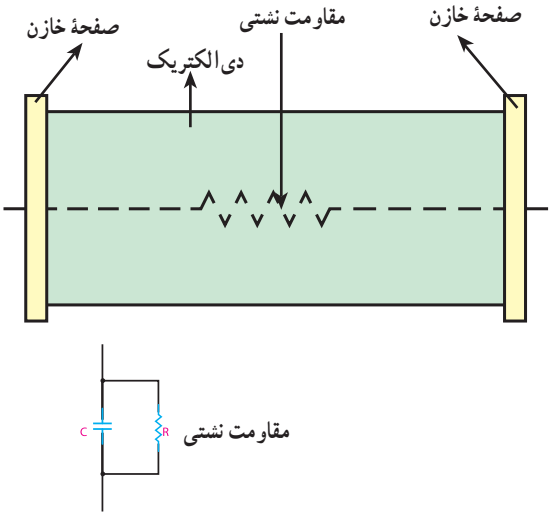

دی‌الکتریک مورد استفاده در خازن‌ها باید از عبور هرگونه جریانی بین صفحات خازن جلوگیری کند. مگر در مواقعی که به دلیل ولتاژ بسیار زیاد، مولکول‌های دی‌الکتریک شکسته شوند. در هر صورت، عملاً عایقی به معنای صددرصد وجود ندارد. لذا دی‌الکتریک‌ها هم مقدار بسیار کمی جریان را از خود عبور می‌دهند. مقاومتی که هر دی‌الکتریک در مقابل عبور جریان از خود نشان می‌دهد، مقاومت نشتی خازن نامیده می‌شود. شکل ۴۳ــ۸ مقاومت نشتی و مدار معادل آن را نشان می‌دهد. مقاومت نشتی معمولاً حدود مگا اهم است. در اثر کارکرد زیاد خازن مقاومت نشتی آن به تدریج کاهش می‌یابد.

شکل ۴۳ ــ ۸ ــ مقاومت نشتی و مدار معادل آن

۲۴ــ۸ ــ ثابت زمانی خازن

چنانچه خازنی به تنهایی در یک مدار DC قرار گیرد، به سرعت شارژ می‌شود. شارژ سریع خازن به این دلیل اتفاق می‌افتد که در مسیر شارژ هیچ‌گونه مقاومتی وجود ندارد. حال اگر مقاومتی را به مدار اضافه کنیم، وجود آن در مسیر شارژ، زمان شارژ را طولانی‌تر می‌کند. مقدار دقیق زمان شارژ به مقدار مقاومت قرار گرفته در مسیرشارژ (R)

CarGeek.Live

CarGeek.Live

و ظرفیّت خازن (C) بستگی دارد و به کمک رابطه زیر مشخص می‌شود : $\tau=RC$

τ را ثابت زمانی خازن گویند وآن، مدت زمانی است که ولتاژ خازن به ۶۳/۲ درصد ولتاژ کل آن برسد.

منحنی شارژ و دشارژ در خازن مشابه شارژ و دشارژ بوبین است. در شکل ۴۴ــ۸ منحنی‌های شارژ و دشارژ خازن را ملاحظه می‌کنید.

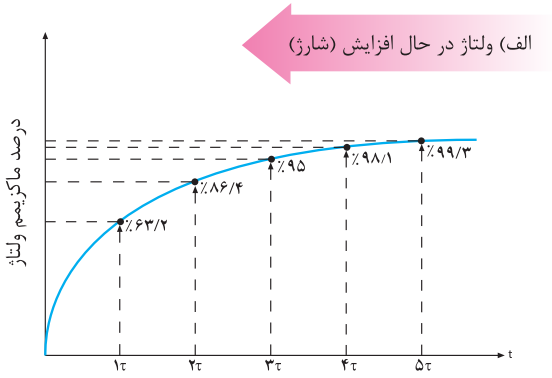

در ۵ ثابت زمانی، ولتاژ به بیش از ۹۹٪ ماکزیمم می‌رسد که این مقدار عملاً ۱۰۰٪ است.

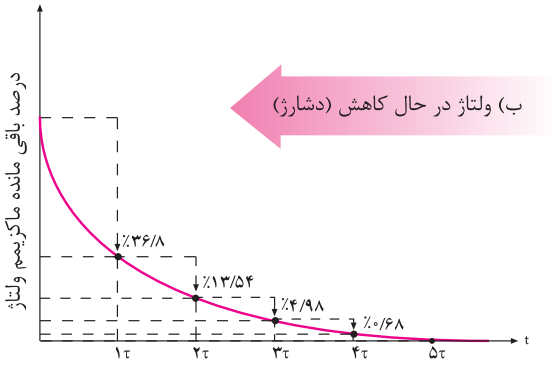

در ۵ ثابت زمانی، ولتاژ به کمتر از ۱٪ مقدار ماکزیمم می‌رسد که این مقدار عملاً صفر است.

شکل ۴۴ــ۸ــ منحنی شارژ و دشارژ خازن

مثال ۶

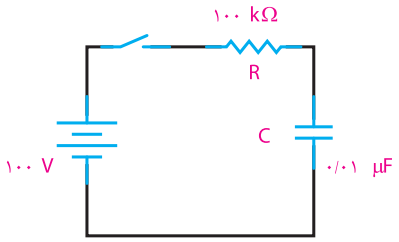

: مدار شکل ۴۵ــ۸ را در نظر می‌گیریم. پس از بستن کلید چه مدت طول می‌کشد تا خازن شارژ شود؟

شکل ۴۵ــ۸ــ مدار RC

راه‌حل : ثابت زمانی مدار

$\tau = RC = 100 \times 10^{3} \times 0/01 \times 10^{-6} = 1\,m\,sec$

$5\tau = 5 \times 1\,ms = 5\,ms$

پنج میلی‌ثانیه طول می‌کشد تا خازن شارژ شود.

تمرین : درشکل ۴۵ــ۸ اگر مقدار ظرفیّت خازن را به سه برابر و مقدار مقاومت را به $\frac{1}{4}$ کاهش دهیم، میزان زمان شارژ را در این حالت محاسبه کنید.

۲۵ــ۸ــ انرژی ذخیره شده در خازن

میدان الکترواستاتیکی ذخیره شده در خازن، دارای انرژی است. این انرژی به وسیله ولتاژ منبع که خازن را شارژ کرده است، تأمین می‌شود. چنانچه منبع ولتاژ را از خازن قطع کنیم، خازن در مرحله دشارژ قادر به باز پس دادن این انرژی خواهد بود. مقدار انرژی الکتریکی ذخیره شده در یک خازن از رابطه زیر به دست می‌آید.

$$W = \frac{1}{2}CV^{2}$$

C ظرفیّت خازن برحسب فاراد، V ولتاژ دو سر خازن برحسب ولت و W مقدار انرژی ذخیره شده برحسب ژول است.

مثال ۷ : مقدار انرژی یک خازن $1\mu F$ که با ولتاژ ۴۰۰ ولت شارژ شده را محاسبه کنید.

راه‌حل :

$$W = \frac{1}{2}CV^{2}$$

$$W = \frac{1}{2} \times 1 \times 10^{-6} \times (400)^{2}$$

$W = 0/08$ ژول

CarGeek.Live

CarGeek.Live

انرژی ذخیره شده در خازن شارژ شده، حتی اگر به مداری متصل نباشد، می‌تواند ایجاد شوک الکتریکی کند. اگر دو سر یک خازن شارژ شده را با انگشتان دست بگیرید، ولتاژ دو سر آن در بدن پدیدار می‌شود که یک جریان تخلیه ایجاد می‌نماید. انرژی ذخیره شده بیشتر از یک ژول در خازن شارژ شده با ولتاژهای زیاد می‌تواند شوک الکتریکی خطرناکی را به وجود آورد و حتی موجب مرگ شود.

پژوهش

در مورد خازن و نقش آن در فلاشرهای عکاسی و دستگاه‌های شوک الکتریکی پژوهش کنید و نتیجه آن را درکلاس ارائه نمائید.

۲۶ــ۸ــ اتصال خازن‌ها

خازن را بسته به نوع استفاده از آنها می‌توان به سه طریق سری، موازی و مختلط به هم متصل کرد.

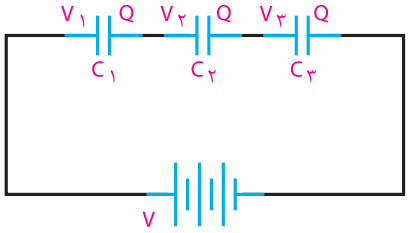

الف ــ اتصال سری خازن‌ها : در شکل ۴۶ــ۸ طرز به هم بستن سری خازن‌ها را مشاهده می‌کنید. در اتصال سری، فاصله مؤثّر بین صفحات بیشتر می‌شود و ظرفیّت معادل مجموعه خازنی کاهش می‌یابد. همان‌گونه که در شکل می‌بینید، تنها دو صفحه ابتدا و انتهای مجموعه خازنی که به مولّد بسته شده است، از مولّد، بار الکتریکی دریافت می‌کنند و صفحات دیگر از طریق القاء دارای بار الکتریکی می‌شوند. بنابراین، اندازه بار الکتریکی همه خازن‌ها یکی است ولی اختلاف پتانسیل دو سر مجموعه برابر با حاصل جمع اختلاف پتانسیل‌های دوسر خازن‌هاست. یعنی :

$Q=Q_1=Q_2=Q_3$ (۱)

$V=V_1+V_2+V_3$ (۲)

شکل ۴۶ــ ۸ ــ چگونگی اتصال سری خازن‌ها

مقدار ظرفیّت خازن سری از رابطه زیر قابل محاسبه است.

$$\frac{1}{C_t}=\frac{1}{C_1}+\frac{1}{C_2}+\frac{1}{C_3}$$

در صورتی که خازن‌ها با هم مساوی باشند، رابطه ظرفیّت خازن معادل برای n خازن چنین است :

$$C_t=\frac{c}{n}$$

پژوهش

رابطه محاسبه ظرفیّت معادل در خازن‌ها به صورت سری از چه رابطه‌ای به دست می‌آید؟

مثال ۸

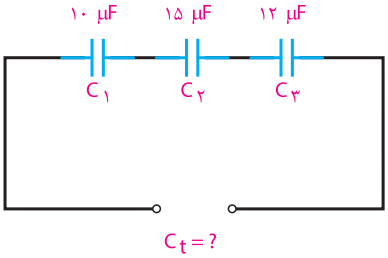

: ظرفیّت معادل مدار شکل‌های ۴۷ــ۸ را به دست آورید.

شکل ۴۷ــ۸ــ مدار اتصال سری سه خازن

راه‌حل :

$$\frac{1}{C_t}=\frac{1}{C_1}+\frac{1}{C_2}+\frac{1}{C_3}$$

$$\frac{1}{C_t}=\frac{1}{10}+\frac{1}{15}+\frac{1}{12}=\frac{6+4+5}{60}=\frac{15}{60}$$

$$C_t=\frac{60}{15}=4\mu F$$

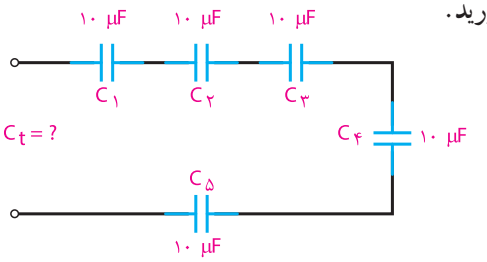

تمرین : ظرفیّت معادل مدار شکل‌های ۴۸ــ۸ را به دست آورید.

شکل ۴۸ــ ۸ــ مدار اتصال سری پنج خازن

CarGeek.Live

CarGeek.Live

افت ولتاژ دو سر خازن‌ها در مدار سری با ظرفیّت هر خازن نسبت معکوس دارد. یعنی، هر چه ظرفیّت خازن کمتر باشد، مقدار ولتاژ شارژ روی آن بیشتر خواهد بود. به تعبیر دیگر، در مدار سری، دو سرخازن‌های با ظرفیّت کمتر، ولتاژ بیشتری نسبت به خازن‌های با ظرفیّت بیشتر، افت می‌کند.

مثال ۹

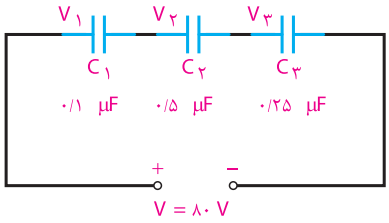

: در مدار شکل ۴۹ــ۸ در صورتی که همه خازن‌ها شارژ کامل باشند، ولتاژ دو سر خازن را محاسبه کنید.

شکل ۴۹ــ۸ــ مدار مثال ۹

راه‌حل :

$$\frac{1}{C_t}=\frac{1}{0/1}+\frac{1}{0/5}+\frac{1}{0/25}=\frac{5+1+2}{0/5}=\frac{8}{0/5}$$

$$C_t=\frac{0/5}{8}\mu F$$

در مدارسری مقدار بار خازن‌ها یکسان برابر است با

$$Q=Q_1=Q_2=Q_3=Q_t$$

$$Q_t=\frac{0/5\times 80}{8}=5C$$

با استفاده از رابطه $V=\frac{Q}{C}$ مقدار ولتاژ دو سر هر خازن را به دست می‌آوریم.

$$V_1=\frac{Q_1}{C_1}=\frac{5}{0/1}=50V$$

$$V_1=\frac{Q_2}{C_2}=\frac{5}{0/5}=10V$$

$$V_1=\frac{Q_3}{C_3}=\frac{5}{0/25}=20V$$

$$V=V_1+V_2+V_3$$

$$V=50+10+20=80V$$

نتیجه

خازن C_1 که ظرفیّت کمتری دارد، شارژ (ولتاژ) بیشتری را به خود گرفته است (۵۰ ولت).

تمرین : در مدارهای شکل ۴۸ــ۸ و ۴۹ــ۸ اگر ولتاژ تغذیه ۶۰ ولت باشد، مقدار ولتاژ در هر یک از خازن‌ها را محاسبه کنید.

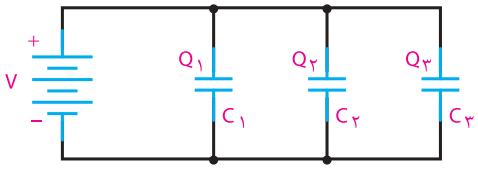

ب) اتصال موازی خازن‌ها : شکل ۵۰ــ۸ اتّصال چند خازن را به طور موازی نشان می‌دهد. در اتصال موازی خازن‌ها سطح مؤثّر صفحات زیادتر می‌شود و ظرفیّت معادل افزایش می‌یابد و اختلاف پتانسیل بین دو صفحه همه آنها برابر ولتاژ منبع است ولی بار الکتریکی ذخیره شده در هر خازن با ظرفیّت آن متناسب است :

۵۰ــ۸ــ اتصال موازی خازن‌ها

مقدار ظرفیّت خازن معادل در مدار موازی از رابطه زیر به دست می‌آید :

$$Q=Q_1+Q_2+Q_3$$

$$C_T=C_1+C_2+C_3$$

پژوهش

رابطه ظرفیّت خازن معادل در مدار موازی را اثبات کنید.

مثال ۱۰

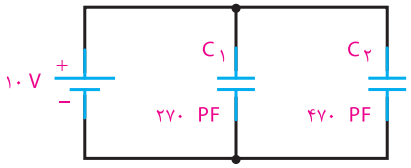

: در مدار شکل ۵۱ــ۸ ظرفیّت کل، ولتاژ و بار دو سر هر خازن را محاسبه کنید.

شکل ۵۱ــ۸ــ مدار مثال ۱۰

CarGeek.Live

CarGeek.Live

راه‌حل : ظرفیّت معادل برابر است با

$C_T=C_1+C_2=270+470=740\ PF$

$V=V_1=V_2=10V$

مقدار بار هر خازن از رابطه $Q=CV$ محاسبه می‌شود.

$Q_1= C_1V=270\times10^{-12}\times10=2/7\times10^{-9}$ کولن

$Q_2= C_2V=470\times10^{-12}\times10=4/7\times10^{-9}$ کولن

تمرین : ظرفیّت معادل ۱۵ خازن ۱۰۰۰ میکروفارادی را که به طور موازی بسته شده‌اند، محاسبه کنید.

ج) اتّصال مختلط خازن‌ها : در اتّصال مختلط خازن‌ها از قوانین مربوط به اتصال سری و موازی متناسب با روش انجام شده استفاده می‌کنیم. یعنی، ابتدا کل مجموعه را به مجموعه‌های جزء سری و موازی تقسیم می‌کنیم، آن‌گاه معادل مجموعه‌های جزء را به دست می‌آوریم و سپس قوانین سری و موازی را درباره آنها اجرا می‌کنیم.

مثال ۱۱

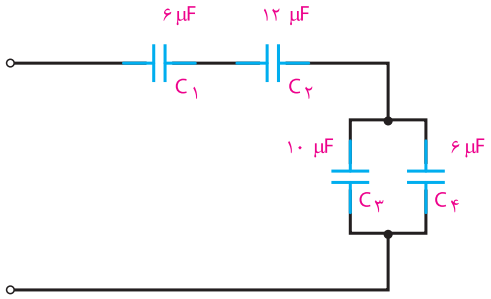

: ظرفیّت کل مدار شکل ۵۲ــ۸ را محاسبه کنید.

شکل ۵۲ــ۸ ــ مدار مثال ۱۱

راه‌حل : در این مدار C_1 و C_2 سری است که روابط سری را درباره این دو عمل می‌کنیم. در نهایت، مجموعه C_1 و C_2 با مجموعه C_3 و C_4 سری هستند و از قوانین سری پیروی می‌کنند. بنابراین، می‌توان نوشت :

$$C_{1,2}=\frac{C_1.C_2}{C_1+C_2}=\frac{6\times12}{6+12}=4\mu F$$

$$C_{3,4}=C_3+C_4=10+6=16\mu F$$

$$C_t=\frac{4\times16}{4+16}=\frac{16}{5}=3/2\mu F$$

البته می‌توانستیم ابتدا ظرفیّت $C_{3,4}$ را حساب کنیم و سپس ظرفیّت معادل را به صورت مجموعه سه خازن سری به دست آوریم.

۲۷ــ۸ــ جمع‌بندی ویژگی‌ها و قوانین سری و موازی در مدارهای DC

مدار سری	ــ بار ذخیره شده در هر خازن با بار کل برابر است. ــ ولتاژ کل با مجموع ولتاژهای جزء برابر است. ــ ظرفیّت کل کاهش می‌یابد.
مدار موازی	ــ ولتاژ کل با ولتاژ دو سر هر خازن برابر است. ــ بار کل با مجموع بارهای جزء برابر است. ــ ظرفیّت کل افزایش می‌یابد.

CarGeek.Live

CarGeek.Live

الگوی پرسش (ارزشیابی و احدیادگیری ۸ از فصل دوم) :

۱ شارژ و دشارژ در خازن را تعریف کنید.

۲ میدان الکترواستاتیکی چگونه پدید می‌آید؟

۳ ظرفیّت خازن به چه عواملی بستگی دارد؟

۴ چرا دی‌الکتریک را در خازن به کار می‌بریم؟

۵ منظور از قابلیت تحمّل دی‌الکتریک یک ماده را توضیح دهید.

۶ ثابت زمانی یک مدار RC را توضیح دهید و رابطه آن را بنویسید.

۷ ویژگی‌های مدار سری و موازی را با یکدیگر مقایسه کنید.

۸ در مدار شکل ۵۳ـ۸ مقدار C_t را حساب کنید

(جواب : پ) ۱۱۰۰۵۷PF ب) ۱۸۰pF الف) ۲۵/۶ nF)

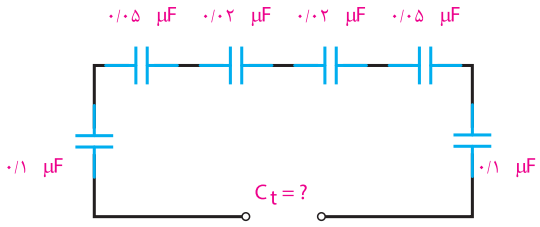

الف

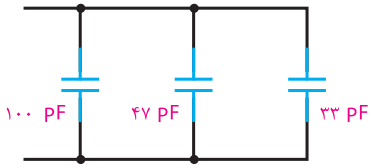

ب

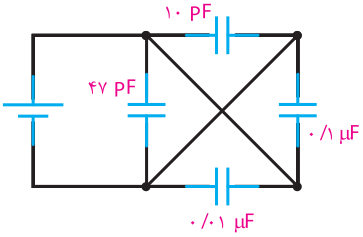

پ

شکل ۵۳ـ ۸ ـ مدار سؤال ۸

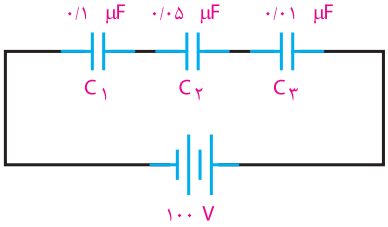

۹ ولتاژ دو سر هر خازن مدار شکل ۵۴ـ۸ در صورت شارژبودن همه آنها چه قدر است؟

(جواب: $V_1 = \frac{100}{13}V$, $V_2 = \frac{1000}{65}V$, $V_3 = \frac{1000}{13}V$)

شکل ۵۴ـ ۸ ـ مدار سؤال ۹

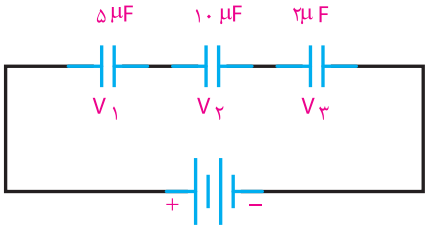

۱۰ در مدار شکل ۵۵ـ۸ اگر مقدار بار ذخیره شده در مجموعه خازن‌ها ۱۰۰میکروکولن باشد، ولتاژ دو سر هر خازن را محاسبه کنید.

(جواب : $V_1=20V, V_2=10V, V_3=50V$)

شکل ۵۵ـ۸ـ مدار سؤال ۱۰

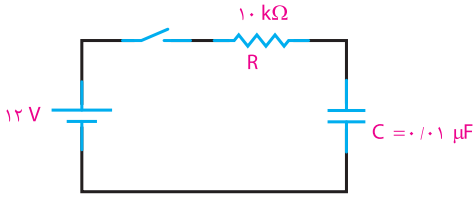

۱۱ در مدار شکل ۵۶ـ۸ اگر خازن خالی باشد و کلید را به مدت ۲۰ میلی‌ثانیه ببندیم، خازن چه قدر شارژ می‌شود؟

(جواب : شارژ کامل ۱۲ ولت)

شکل ۵۶ ـ ۸ ـ مدار سؤال ۱۱

CarGeek.Live

CarGeek.Live

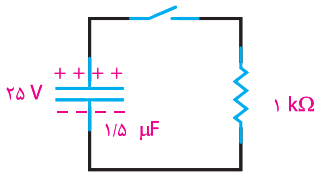

۱۲ در مدار شکل ۵۷ــ۸ خازن دارای شارژ کامل است. کلید را به مدّت ۳ میلی‌ثانیه می‌بندیم. چه ولتاژی از خازن خالی می‌شود؟

(جواب : ۲۱/۶ ولت)

شکل ۵۷ــ۸ ــ مدار سؤال ۱۲

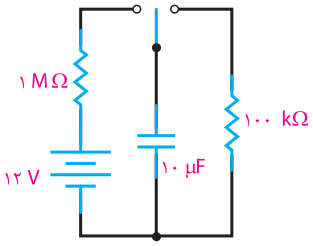

۱۳ در مدار شکل ۵۸ــ۸ با بستن کلید، خازن پس از چه مدت شارژ می‌شود؟ پس از شارژ خازن در صورت جابه‌جایی کلید و اتصال آن به دوسر مقاومت ۱۰۰ kΩ، خازن پس از چه مدت تخلیه خواهد شد؟

شکل ۵۸ــ۸ مدار سؤال ۱۳

CarGeek.Live

CarGeek.Live

ارزشیابی شایستگی پودمان ۲ : مدارهای الکتریکی DC

رشته تحصیلی : الکترونیک		پایه : دهم			سال تحصیلی : ۹۷ـ۱۳۹۶	
کد رشته : ۷۱۴۱۰		کد درس :			کد کتاب : ۲۱۰۲۷۵	
عنوان پودمان	تکالیف عملکردی (واحدهای یادگیری)	استاندارد عملکرد		شاخص تحقق		نمره
پودمان۲ :مدارهای الکتریکی DC	۱ـ مدارهای سری و موازی و مقاومت‌ها و پیل‌ها	۱ـ محاسبه مقاومت معادل در مدارهای سری و موازی و ترکیبی	نتایج ممکن	اجرای کلیه بندها و حل مسائل ترکیبی پیچیده مقاومتی و دو حلقه‌ای	بالاتر از حد انتظار	۳
		۲ـ به‌کارگیری قوانین کیرشهف در حل مدارهای ساده مقاومتی		اجرای بندهای ۱، ۲، ۴ و ۵	در حد انتظار	۲
	۲ـ سلف و خازن در جریان مستقیم	۳ـ اتصال پیل‌ها				
		۴ـ تعاریف، مفاهیم و کاربرد مغناطیس		اجرای بند ۲	پایین‌تر از حد انتظار	۱
		۵ـ خازن و اتصال سری و موازی آن				
	نمره مستمر از ۵					
	نمره شایستگی پودمان					
	نمره پودمان از ۲۰					

ـ نمره شایستگی پودمان منحصراً شامل نمرات ۱، ۲ یا ۳ است.

ـ زمانی هنرجو شایستگی کسب می‌کند که در ارزشیابی پودمان حداقل نمره شایستگی ۲ را اخذ کند.

ـ حداقل نمره قبولی پودمان ۱۲ از ۲۰ است.

ـ نمره کلی درس زمانی لحاظ می شود که هنرجو در کلیه پودمان‌ها، شایستگی مورد نیاز را کسب نماید.

CarGeek.Live

CarGeek.Live

CarGeek.Live

CarGeek.Live

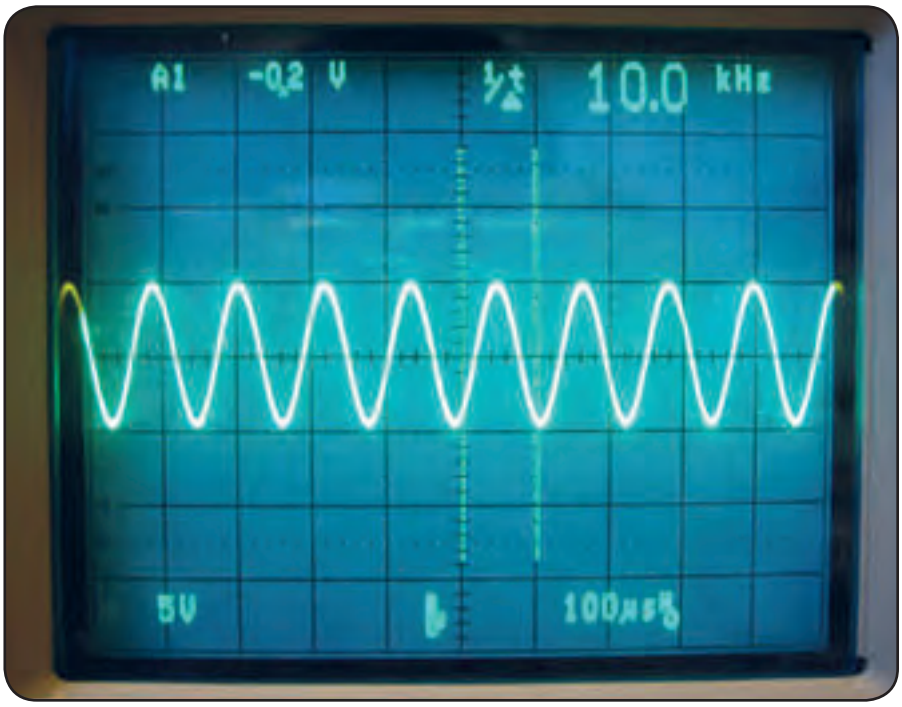

پودمان سوم

مدارهای الکتریکی AC

واحد یادگیری ۹ : کسب شایستگی در تحلیل رفتار مقاومت وسلف درجریان AC و انجام محاسبات مربوطه

واحد یادگیری ۱۰ : کسب شایستگی در تحلیل رفتار خازن درجریان AC و انجام محاسبات مر بوطه

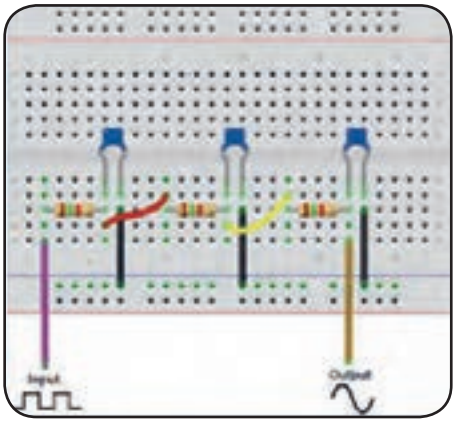

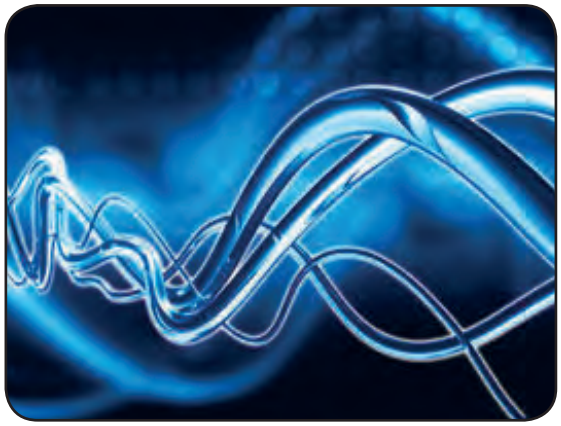

CarGeek.Live

CarGeek.Live

واحدیادگیری ۹

مقاومت و بوبین در جریان متناوب

۱ــ۹ــ مقاومت در جریان متناوب

رفتارمقاومت در جریان متناوب با رفتار آن در جریان DC تفاوتی نمی‌کند. همانطور که در درس عرضه تخصصی قطعات الکتریکی‌والکترونیکی فراگرفتید، مقاومت‌ها انرژی الکتریکی را به صورت توان مفید (مؤثر) تلف می‌کنند، فقط باید توجه داشته باشید که هنگام محاسبه توان در جریان متناوب، از مقدار موثر جریان و ولتاژ استفاده کنید. مقدار جریان و ولتاژ در مقاومت‌ها برای جریان متناوب براساس قانون اهم محاسبه می‌شود.

۲ــ۹ــ بوبین در جریان متناوب

برخلاف مدارهای DC که در آنها جریان فقط هنگام باز و بسته شدن مدار تغییر می‌کند، در مدارهای AC جریان به‌صورت پی‌درپی تغییر می‌کند. لذا اندوکتانس اثری دائمی بر کار مدار می‌گذارد. یعنی از لحظه بسته شدن مدار تا لحظه قطع مدار اندوکتانس بر عملکرد مدار تأثیر دارد.

بوبین‌ها معمولاً ایده‌آل نیستند. لذا هر بوبین در مدار AC علاوه بر خاصیت القایی از خاصیت اهمی نیز برخوردار است.

به‌علاوه منبع و سیم‌های رابط نیز مقداری مقاومت دارند. حال اگر این مقاومت‌ها به‌قدری کوچک باشند که اثرشان بر مدار در مقابل اثر اندوکتانس ناچیز باشد، می‌توان فقط اثر سلفی را در مدار درنظر گرفت و از اثر اهمی آن صرف‌نظر کرد.

۳ــ۹ــ مقاومت القایی

می‌دانیم که مقاومت اهمی در مقابل جریان DC وAC به ازاء ولتاژ ثابت عکس‌العمل مشابهی دارد. اما اگر مداری تنها شامل اندوکتانس باشد، مقدار جریان به نیروی ضدّ محرکه ایجاد شده بستگی دارد، که با عبور جریان مخالفت می‌کند. اما چون نیروی ضدّمحرکه (Cemf) برحسب ولت بیان می‌شود، نمی‌توان آن را به جای اهم قرار داد و جریان را به‌دست آورد.

لذا تأثیر نیروی ضدّمحرکه بر مدار را می توان برحسب اهم به دست آورد. این اثر را مقاومت القایی می‌گویند و با X_L نمایش می‌دهند.

مقدار نیروی ضدّمحرکه ایجاد شده در مدار، توسط مقدار L و فرکانس جریان عبوری از مدار تعیین می‌شود. بنابراین مقاومت القایی نیز باید وابسته به همین عوامل باشد.

یعنی :

$$x_L = ۲\pi fL$$

در رابطه فوق، X_L مقاومت القایی برحسب اهم، π ۲عدد ثابت و برابر ۶/۲۸ و f فرکانس جریان برحسب هرتز و L اندوکتانس برحسب هانری است که دررابطه قرار می‌گیرد.

با توجه به رابطه یاد شده هرچه فرکانس یا اندوکتانس بیشتر باشد مقاومت القایی بیش‌تر و هرچه فرکانس کمتر باشد، مقدار مقاومت القایی کمتر خواهد بود.

از طرفی $۲\pi f$همان سرعت زاویه‌ای (ω) است که سرعت تغییرات جریان را نمایش می‌دهد و برحسب رادیان برثانیه بیان می‌شود. هرقدر جریان با سرعت بیشتری تغییر کند، افت ولتاژ القایی در دوسر سلف نیز زیادتر خواهدشد.

بنابراین با توجه به قانون اهم می‌توان رابطه زیر را نوشت :

$$x_L = ۲\pi fL \quad و \quad X_L = \frac{U_L}{I_L}$$

CarGeek.Live

CarGeek.Live

۴ــ۹ــ اتصال بوبین‌ها

برای دستیابی به اندوکتانس مناسب اغلب مجبوریم بوبین‌ها را به صورت سری یا موازی ببندیم. در چنین مواردی بدون درنظر گرفتن اثر میدان‌ها بر یکدیگر، اندوکتانس کل عیناً شبیه مقاومت معادل در مدارهای سری و موازی به‌دست می‌آید.

الف ــ اتصال سری بوبین‌ها : با اتصال پی‌درپی (متوالی) بوبین‌ها، اندوکتانس کل برابر مجموع تک تک اندوکتانس‌های موجود در مدار است که از رابطه زیر بدست می‌آید :

$$L_t=L_۱+L_۲+\ldots\ldots\ldots\ldots+L_n$$

درصورت مساوی بودن اندوکتانس‌ها، اندوکتانس کل برای n بوبین برابر است با :

$$L_T=nL$$

ب ــ اتصال موازی بوبین‌ها : در اتصال موازی بوبین‌ها اندوکتانس کل از رابطه زیر به‌دست می‌آید :

$$\frac{۱}{L_T}=\frac{۱}{L_۱}+\frac{۱}{L_۲}+\ldots+\frac{۱}{L_n}$$

درصورت مساوی بودن بوبین‌ها اندوکتانس کل برای n بوبین، برابر است با :

$$L_T=\frac{L}{n}$$

شکل‌های ۱ــ۹ و ۲ــ۹ اتصال سری و موازی را برای سه بوبین که با فاصله زیاد از یکدیگر قرار دارند (بدون داشتن ارتباط مغناطیسی) نشان می‌دهد.

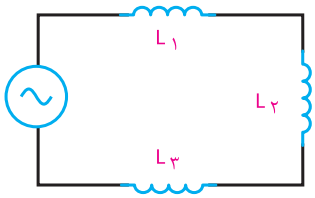

شکل ۱ــ۹ــ اتصال سری بوبین‌ها

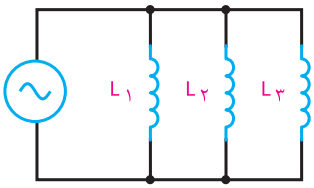

شکل ۲ــ۹ــ اتصال موازی بوبین‌ها

همچنین برای محاسبه مقاومت القایی معادل در مدارهای سری و موازی نیز می‌توان مشابه محاسبه اندوکتانس معادل بوبین‌ها عمل کرد. روابط محاسبه مقاومت القایی معادل، در مدار سری و موازی به صورت زیر است :

مدارسری :

$$X_{LT}=X_{L۱}+X_{L۲}+X_{L۳}+\ldots+X_{Ln}$$

مدار موازی :

$$\frac{۱}{X_{LT}}=\frac{۱}{X_{L۱}}+\frac{۱}{X_{L۲}}+\ldots+\frac{۱}{X_{Ln}}$$

نکته

در هریک از اتصالات سری یا موازی بوبین‌ها مقاومت القایی کل را می‌توان از رابطه زیر به‌دست آورد :

$$X_{LT}=۲\pi f\ L_T=\omega L_T$$

مثال ۱ : سه بوبین با اندوکتانس‌های ۱۵، ۶ و ۱۰ میلی‌هانری یک بار به‌صورت سری و یکبار به‌صورت موازی بسته شده‌اند. اندوکتانس کل را در هر دو حالت سری و موازی محاسبه کنید.

۱ــ اتصال سری :

$$L_T=L_۱+L_۲+L_۳$$

$$L_T=۱۵+۶+۱۰=۳۱\,mH$$

۲ــ اتصال موازی :

$$\frac{۱}{L_T}=\frac{۱}{L_۱}+\frac{۱}{L_۲}+\frac{۱}{L_۳}=\frac{۱}{۱۰}+\frac{۱}{۶}+\frac{۱}{۱۵}$$

$$\frac{۱}{L_T}=\frac{۲+۵+۳}{۳۰}=\frac{۱۰}{۳۰}(mH)$$

$$L_T=\frac{۳۰}{۱۰}=۳(mH)$$

CarGeek.Live

CarGeek.Live

تمرین : در مثال ۱ اگر فرکانس مدار ۱۰۰۰ هرتز در نظر گرفته شود، مقاومت القایی معادل را در هر دو حالت سری و موازی را به دست آورید.

۵ــ۹ــ القاء متقابل

هرگاه دو سیم‌پیچ طوری در نزدیکی یک‌دیگر قرار گیرند که خطوط قوای تولیدشده توسط یکی از حلقه‌ها، سیم‌پیچ دیگری را قطع کند، در سیم‌پیچ دوم ولتاژی القاء می‌شود، چنانچه به سیم‌پیچ دوم مصرف‌کننده‌ای متصل شود، با توجه به مقدار ولتاژ، جریانی از مصرف‌کننده عبور خواهد کرد. در اثر عبور این جریان خطوط قوای جدیدی به‌وجود می‌آید که حلقه‌های سیم‌پیچ اول را قطع می‌کند و در سیم‌پیچ اول ولتاژی القاء می‌شود. با توجه به اینکه دوسیم‌پیچ هیچ‌گونه ارتباطی باهم ندارند، به این عمل القاء متقابل می‌گویند. مقدار ولتاژ القایی ناشی از القای متقابل بین دو بوبین بستگی به وضع قرارگرفتن آنها نسبت به یک‌دیگر و تعداد خطوط قوای ارتباطی بین دو بوبین دارد.

پژوهش

مفاهیم تزویج کامل (سفت) و ناقص (سست) را بیابید و نتیجه را به کلاس ارائه دهید.

۶ــ۹ــ منحنی تغییرات جریان و ولتاژ بوبین در جریان متناوب

در یک مدار با مقاومت اهمی اختلاف فاز بین ولتاژ دو سر مقاومت با جریان عبوری از آن برابر صفر است. یعنی جریان با ولتاژ دوسر یک مقاومت هم‌فاز است. اما اگر مداری شامل اندوکتانس باشد نیروی ضد محرکه و تأخیر ایجادشده توسط اندوکتانس در جریان، بین ولتاژ داده شده و جریان عبوری از آن اختلاف فاز ایجاد می‌کند.

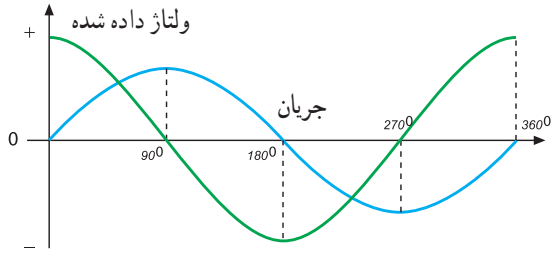

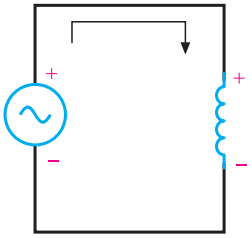

شکل ۳ــ۹ اختلاف فاز بین جریان و ولتاژ را در بوبین خالص‌نشان‌می‌دهد. همانطورکه مشاهده می‌شود در زمان بستن کلید به دلیل وجود نیروی ضدمحرکه در سیم‌پیچ، مقدار جریان صفر است و بعد از طی ۹۰ درجه، جریان ماکزیمم و ولتاژ صفر خواهدشد.

شکل ۳ــ۹ــ اختلاف فاز بین جریان و ولتاژ در بوبین خالص (بدون مقاومت اهمی)

۷ــ۹ــ انرژی ذخیره شده در سلف

میدان مغناطیسی وابسته به جریان در یک سیم‌پیچ دارای انرژی الکتریکی است که از طریق منبع ولتاژی که جریان را تولید می‌کند، تأمین می‌شود. این انرژی به‌صورت میدان مغناطیسی ذخیره می‌شود و به مقدار اندوکتانس (L) و مجذور جریان عبوری از سیم‌پیچ بستگی دارد و از رابطه زیر محاسبه می‌شود :

$$W = \frac{۱}{۲} L I^{۲}$$

در رابطه فوق I برحسب آمپر، L برحسب هانری و انرژی ذخیره شده (W) برحسب وات ثانیه یا ژول است.

مثال ۲ : از یک سیم‌پیچ با ضریب خودالقایی ۳ هانری، جریان مستقیم برابر ۶۰ آمپر می‌گذرد. هنگام قطع این سیم‌پیچ چقدر انرژی آزاد می‌شود؟

$$W = \frac{۱}{۲} L I^{۲}$$

$$W = \frac{۱}{۲} \times ۳ \times (۶۰)^{۲} = \frac{۳ \times ۳۶۰۰}{۲} = ۵۴۰۰ J = ۵/۴ KJ$$

CarGeek.Live

CarGeek.Live

فیلم

فیلم مقاومت و سیم‌پیچ در جریان متناوب را ببینید.

نرم افزار

با استفاده از نرم‌افزاری که در اختیار دارید اتصال بوبین‌ها به صورت سری و موازی و بوبین در جریان متناوب را تجربه کنید.

الگوی پرسش (ارزشیابی و احیادگیری ۹ از فصل سوم) :

۱ اثرات جریان DC و AC را بر سیم‌پیچ با یکـدیگر مقایسه کنید.

۲ القاء متقابل را شرح دهید و برای آن مثالی بزنید.

۳ اثرات جریان DC در القاء متقابل را شرح دهید.

۴ اثر مقاومت القایی را در جریان متناوب توضیح دهید.

۵ دلیل سری یا موازی بستن سیم‌پیچ‌ها را بیان کنید.

۶ رابطه فازی بین ولتاژ و جریان یک بوبین را با رسم نمودار شرح دهید.

۷ دو بوبین با ضریب خودالقاء ۱۰۰ میلی‌هانری را یک بار به طور سری و باردیگر به‌طور موازی به هم وصل می‌کنیم. ضریب خودالقایی کل را در هر دو حالت محاسبه کنید. **(جواب :** ۲۰۰ و ۵۰ میلی هانری)

۸ ضریب خودالقایی سیم‌پیچ mH ۲۰ و جریان عبوری از آن ۱۰ آمپر است چه مقدار انرژی در سیم‌پیچ ذخیره می‌شود؟ **(جواب :** ژول۱=W)

۹ چهار بوبین با ضریب خودالقاء ۵۰، ۱۰۰، ۲۵ و۲۵ میلی‌هانری را یکبار سری و یکبار موازی ببندید. ضریب خودالقاء کل را در هر حالت به دست آورید.
(جواب : ۲۰۰ و۹ میلی‌هانری)

۱۰ از یک بوبین با ضریب خودالقایی mH ۱۰ جریان متناوبی با فرکانس ۵۰ هرتز عبور می‌کند. مقاومت القایی بوبین چنداهم است؟ اگر فرکانس به ۱ کیلو هرتز تغییر یابد، مقاومت القایی بوبین را محاسبه کنید.
(جواب : ۳/۱۴ و ۶۲/۸)

CarGeek.Live

CarGeek.Live

واحد یادگیری ۱۰

خازن در جریان متناوب

۱ــ۱۰ــ مدارهای جریان متناوب خازنی

در واحد یادگیری ۸ رفتار خازن در جریان مستقیم بررسی شد. اکنون چگونگی رفتار خازن را وقتی که جریان متناوب به آن اعمال می‌شود، مورد بررسی قرار می‌دهیم. در این قسمت، به روابط فازی بین جریان و ولتاژ و عکس‌العمل خازنی می‌پردازیم. بررسی رفتار خازن در جریان متناوب بسیار پیچیده است و نیاز به بررسی مدار به صورت لحظه‌ای دارد اما در مجموع هنگامی که منبع ولتاژ به خازن ایده‌آل متصل می‌شود، جریان به اندازه ۹۰ درجه از ولتاژ خازن جلو می‌افتد، یعنی در لحظه‌ای که ولتاژ کمترین مقدار را دارد، جریان بیشینه است. در شکل ۲ــ۱۰ منحنی‌های ولتاژ و جریان شکل ۱ــ۱۰ را ملاحظه می‌کنید.

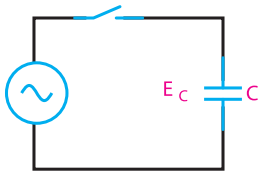

شکل ۱ــ۱۰ــ اتصال خازن به ولتاژ متناوب

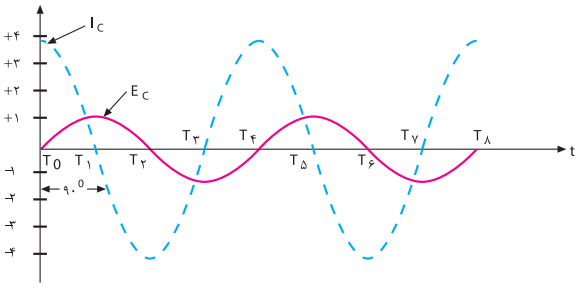

شکل ۲ــ۱۰ــ منحنی تغییرات ولتاژ نسبت به جریان عبوری از خازن

همان‌طور که مشاهده می‌شود، منحنی ولتاژ و جریان، هردو به صورت سینوسی تغییر می‌کنند.

به طوری که جریان از ولتاژ به اندازه ۹۰ درجه جلوتر است یا تقدم فاز دارد. با توجه دقیق به منحنی‌های ولتاژ و جریان در شکل ۲ــ۱۰، این نتیجه به دست می‌آید که، خازن در زمانی که ولتاژ زیاد می‌شود (چه در جهت مثبت، چه در جهت منفی) انرژی ذخیره می‌کند و در زمانی که ولتاژ داده شده کاهش می‌یابد (زمان‌های T_1 تا T_2 و T_3 تا T_4) در هر سیکل انرژی ذخیره شده را پس می‌دهد. دامنه شارژ و دشارژ خازن با ظرفیت آن و سرعت تغییرات ولتاژ متناسب است. با وجود اینکه جریان از داخل خازن عبور نمی‌کند ولی اگر آمپرمتری در مدار داشته باشیم، به دلیل شارژ و دشارژ خازن جریان عبوری از مدار را نشان می‌دهد، درست مانند این است که مقاومتی در مدار قرار دارد و جریان را محدود می‌کند.

نتیجه

با یک موج سینوسی داده شده به خازن وقتی خازن حداکثر شارژ خود را دارد (T_2 و T_3) جریان آن صفر است. همچنین زمانی که ولتاژ روی خازن صفر می‌شود جریان حداکثر مقدار خود را دارد (T_1 و T_4).

مخالفت خازن در مقابل جاری شدن جریان را عکس‌العمل (راکتانس) خازنی یا مقاومت خازنی می‌گویند و آن را با X_C نمایش می‌دهند.

۲ــ۱۰ــ عوامل مؤثر بر عکس‌العمل خازنی

عوامل مؤثر در عکس‌العمل (مقاومت) خازنی فرکانس و ظرفیت خازنی است.

CarGeek.Live

CarGeek.Live

مقدار عکس‌العمل خازنی با مقدار فرکانس وابستگی معکوس دارد، یعنی با افزایش فرکانس عکس‌العمل خازنی کاهش و با کاهش فرکانس عکس‌العمل خازنی افزایش می‌یابد.

عکس‌العمل خازنی با اندازه ظرفیت خازنی نیز وابستگی معکوس دارد، یعنی اگر فقط ظرفیت خازن زیاد شود، جریان بیشتری از مدار می‌گذرد و اجازه شارژ بیشتری را می‌دهد. در نتیجه، عکس‌العمل خازنی کاهش می‌یابد و برعکس، با کم شدن ظرفیت خازن عکس‌العمل خازنی زیاد می‌شود.

اکنون با مشخص‌شدن عوامل مؤثر در امپدانس یا عکس‌العمل خازنی، می‌توانیم رابطه بین آنها را مشخص کنیم.

X_C عکس‌العمل خازنی برحسب اهم، F فرکانس برحسب هرتز و C ظرفیت خازنی برحسب فاراد است.

$$X_c = \frac{۱}{۲\pi fc}$$

عکس‌العمل خازنی (X_C) با نام‌های راکتانس خازنی و کاپاسیتیو نیز بیان می‌شود.

مثال۱ : فرکانس مولد موج سینوسی مدار شکل ۱ـ۱۰، ۱۰۰۰ هرتز و ظرفیت خازن آن ۰/۰۱μF است. عکس‌العمل خازنی را به‌دست آورید.

$$X_c = \frac{۱}{۲\pi fc} = \frac{۱}{۲\times ۳/۱۴\times ۱۰۰۰\times ۰/۰۱\times ۱۰^{-۶}}$$

$$X_c = \frac{۱۰^{۵}}{۶/۲۸} = ۱۵/۹۲K\Omega$$

۳ـ۱۰ـ نحوه محاسبه مقاومت خازنی معادل

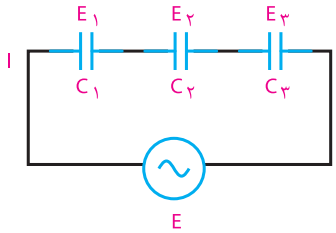

الف ـ اتصال سری خازن‌ها : برای محاسبه مقاومت معادل چند خازن سری از شکل ۳ـ۱۰ و قانون ولتاژهای کیرشهف (KVL) استفاده می‌کنیم. ولتاژ کل داده‌شده در مدار برابر است با، یعنی : $E_t=E_۱+E_۲+E_۳$

با استفاده از قانون اهم می‌دانیم که به‌طور کلی :

ولتاژ = جریان × مقاومت $\Longrightarrow E=IX_c$

با توجه به اینکه در مدار سری جریان یکسان است، پس : با فاکتورگیری و حذف I از طرفین خواهیم داشت : که X_{Ct} مقاومت خازنی معادل است.

$$I X_{ct} = I X_{c۱} + I X_{c۲} + I X_{c۳}$$

$$X_{ct} = X_{c۱} + X_{c۲} + X_{c۳}$$

شکل ۳ـ۱۰ـ اتصال سری خازن‌ها

رابطه گفته شده عیناً شبیه رابطه محاسبه مقاومت معادل در مدارهای سری مقاومتی است.

ب ـ اتصال موازی خازن‌ها :

مدار شکل ۴ـ۱۰ اتصال چند خازن موازی را نشان می‌دهد. با موازی بستن خازن‌ها ظرفیت کل افزایش می‌یابد، زیرا سطوح صفحات افزایش یافته است.

برای محاسبه مقاومت معادل چند خازن موازی با استفاده از قانون جریان‌های کیرشهف می‌گوییم که شدت جریان کل از جمع شدت جریان‌های شاخه‌های موازی بدست می‌آید، یعنی : $I=I_۱+I_۲+I_۳$

به‌علاوه، طبق قانون اهم می‌دانیم که : $I = \frac{E}{X_c}$

همچنین می‌دانیم که در مدار موازی، ولتاژ برای همه شاخه‌ها یکسان است. پس خواهیم داشت :

با حذف E از طرفین داریم :

$$\frac{E}{X_{CT}} = \frac{E}{X_{C۱}} + \frac{E}{X_{C۲}} + \frac{E}{X_{C۳}}$$

$$\frac{۱}{X_{CT}} = \frac{۱}{X_{C۱}} + \frac{۱}{X_{C۲}} + \frac{۱}{X_{C۳}}$$

CarGeek.Live

CarGeek.Live

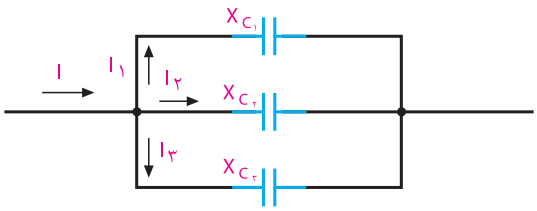

ظرفیت معادل خازن‌های موازی برابر مجموع تک تک ظرفیت‌هاست.

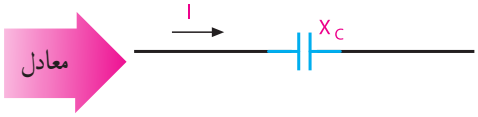

راکتانس خازنی معادل را می‌توان با موازی فرض کردن تک تک راکتانس‌ها با یکدیگر به دست آورد.

شکل ۴ــ۱۰ــ اتصال موازی خازن‌ها

نکته

در هریک از اتصالات سری یا موازی خازن‌ها مقاومت خازنی را می‌توان از رابطه زیر بدست آورد :

$$X_{C_T} = \frac{1}{2\pi f C_T} = \frac{1}{\omega C_T}$$

پژوهش

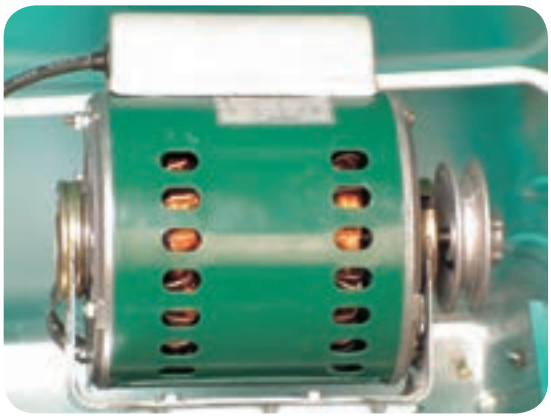

در مورد نقش خازن در راه‌اندازی در موتور الکتریکی تک فاز شکل ۵ــ۱۰ تحقیق کرده و نتیجه را در کلاس ارائه دهید.

شکل ۵ــ۱۰ــ موتور الکتریکی تک فاز

CarGeek.Live

CarGeek.Live

الگوی پرسش (ارزشیابی و احیادگیری ۱۰ از فصل سوم) :

۱ چرا خازن از عبور جریان DC جلوگیری می‌کند؟

۲ رابطه بین جریان و ولتاژ دو سر خازن را با ولتاژ منبع در جریان AC با رسم شکل شرح دهید.

۳ فرکانس بر جریان خازن و امپدانس خازن چه تأثیری دارد؟

۴ رابطه X_C و واحد آن را بنویسید.

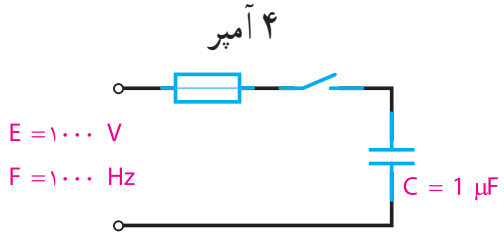

۵ در مدار شکل ۶ـ۱۰ با بستن کلید چه اتفاقی می‌افتد؟
(جواب : فیوز عمل می‌کند)

شکل ۶ـ۱۰ـ مدار سؤال ۵

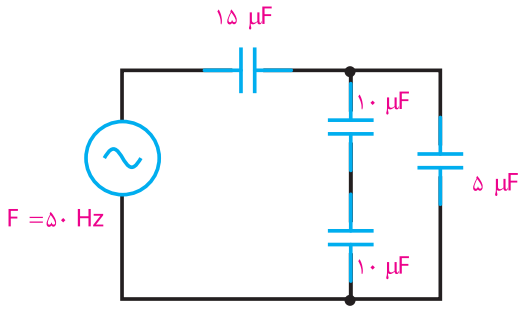

۶ در مدار شکل ۷ـ۱۰ مقدار X_C کل چقدر است؟
(جواب : ۵۳۰)

شکل ۷ـ۱۰ـ مدار سؤال ۶

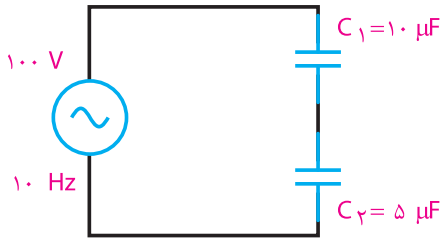

۷ در مدار شکل ۸ـ۱۰ صفحات کدام خازن بالاترین مقدار بار را دارد؟ ولتاژ دو سر خازن چقدر است؟
(جواب :هر دو خازن در یک لحظه دارای بار ذخیره‌ای برابرند) $\frac{۱۰۰}{۳}V, \frac{۲۰۰}{۳}V$

شکل ۸ـ۱۰ـ مدار سؤال ۷

۸ افت ولتاژ دو سر یک خازن ۲۰μF در فرکانس ۱ kHz برابر ۵ ولت است. شدت جریان عبوری از خازن چقدر است؟
(جواب : ۰/۶۲۹ A)

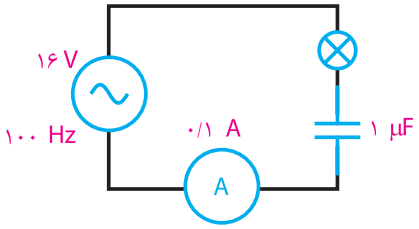

۹ در مدار شکل ۹ـ۱۰ اگر ظرفیت خازن دوبرابر شود، نور لامپ چگونه تغییر می‌کند (کم می‌شود ـ ثابت می‌ماند ـ زیاد می‌شود)؟ (جواب : زیاد می‌شود)

شکل ۹ـ۱۰ـ مدار سؤال ۹

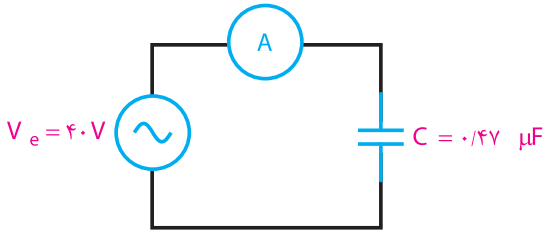

۱۰ در مدار شکل ۱۰ـ۱۰ آمپرمتر ۱۰۰ میلی آمپر مؤثر را نشان می دهد. فرکانس منبع چقدر است؟
(جواب : F=۸۴۷Hz)

شکل ۱۰ـ۱۰ـ مدار سؤال ۱۰

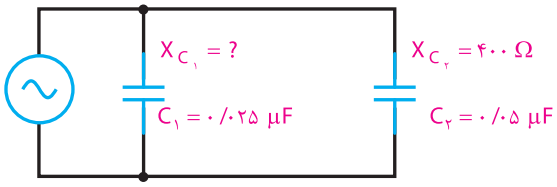

۱۱ در مدار شکل ۱۱ـ۱۰ X_{C1} معادل چند اهم است؟ اگر C_2 دو برابر شود، X_{C2} چقدر می‌شود؟چنانچه فرکانس

CarGeek.Live

CarGeek.Live

مدار کم شود، $X_{C۱}$ (افزایش ــ کاهش) می‌یابد.

(جواب : ۸۰۰۰، ۲۰۰، افزایش)

راهنمایی :از تناسب استفاده کنید.

شکل ۱۱ــ۱۰ــ مدار سؤال ۱۱

CarGeek.Live

CarGeek.Live

ارزشیابی شایستگی پودمان ۳ : مدارهای الکتریکی AC

رشته تحصیلی : الکترونیک		پایه : دهم		سال تحصیلی : ۹۷ــ۱۳۹۶		
کد رشته : ۷۱۴۱۰		کد درس :		کد کتاب : ۲۱۰۲۷۵		
عنوان پودمان	تکالیف عملکردی (واحدهای یادگیری)	استاندارد عملکرد	نتایج ممکن		شاخص تحقق	نمره
پودمان ۳ : مدارهای الکتریکی AC	۱ــ سلف در جریان AC	۱ــتعاریف و مفاهیم سلف و خازن در جریان AC		بالاتر از حد انتظار	اجرای همه بندها و طرح مسائل سری و موازی خازن و سلف و حل آنها	۳
		۲ــ اتصال سری و موازی بوبین‌ها		در حد انتظار	اجرای بند ۲ و ۳	۲
	۲ــ خازن در جریان AC	۳ــ اتصال سری و موازی خازن‌ها		پایین‌تر از حد انتظار	اجرای بند ۱	۱
	نمره مستمر از ۵					
	نمره شایستگی پودمان					
	نمره پودمان از ۲۰					

ــ نمره شایستگی پودمان منحصراً شامل نمرات ۱، ۲ یا ۳ است.

ــ زمانی هنرجو شایستگی کسب می‌کند که در ارزشیابی پودمان حداقل نمره شایستگی ۲ را اخذ کند.

ــ حداقل نمره قبولی پودمان ۱۲ از ۲۰ است.

ــ نمره کلی درس زمانی لحاظ می شود که هنرجو در کلیه پودمان‌ها، شایستگی مورد نیاز را کسب نماید.

CarGeek.Live

CarGeek.Live

CarGeek.Live

CarGeek.Live

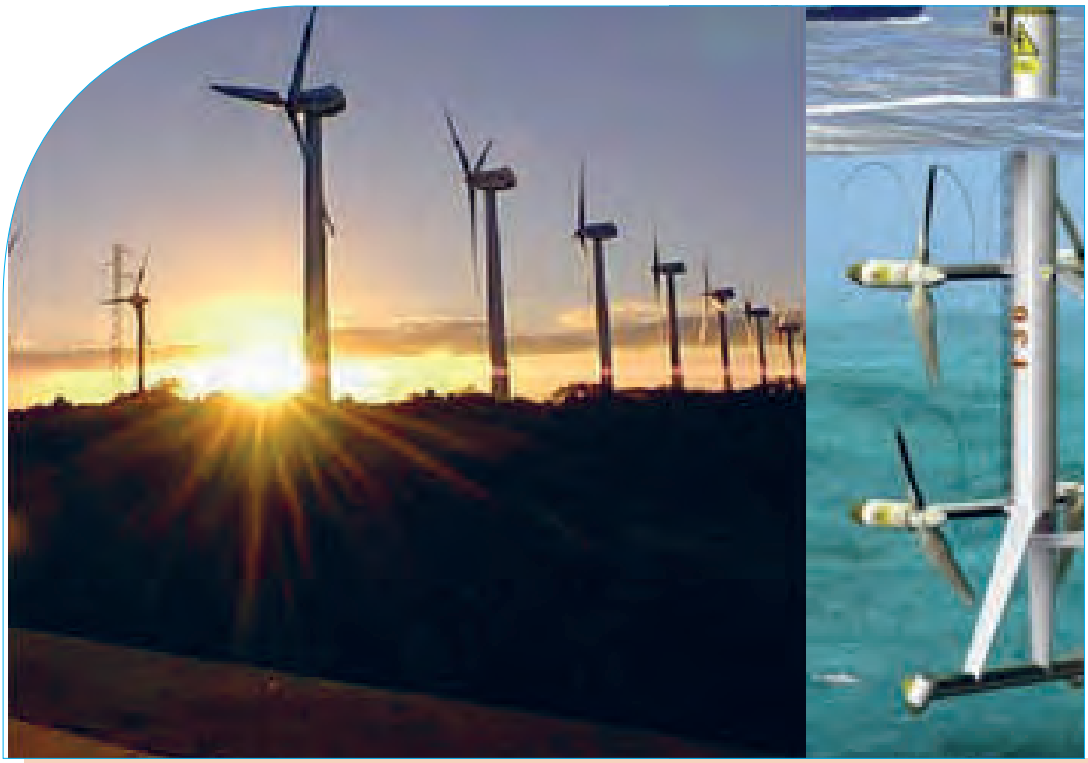

پودمان چهارم

کار و توان الکتریکی

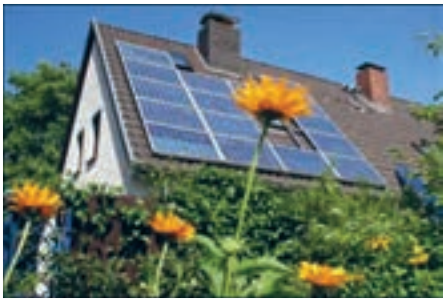

واحد یادگیری ۱۱ : کسب شایستگی لازم دراستفاده از روابط انرژی و توان به منظور انجام محاسبات توان و انرژی مجاز و مطمئن در دستگاه‌های مختلف

واحد یادگیری۱۲ : کسب شایستگی لازم در شناخت و کاربرد انواع انرژی‌های نو و جایگزینی آنها با انرژی‌های متداول

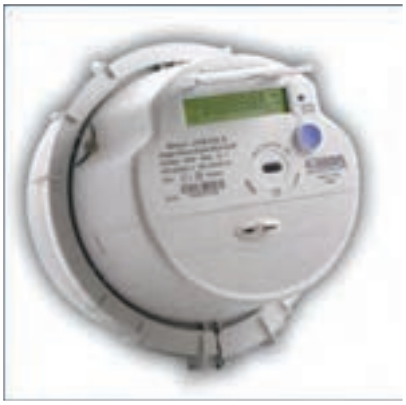

CarGeek.Live

CarGeek.Live

واحد یادگیری ۱۱

انرژی و توان

۱ـ۱۱ـ کار الکتریکی

هرگاه جسمی حرکت کند یا تغییرحالت دهد می‌گوییم کار انجام شده است. در الکتریسیته، اگر اختلاف‌پتانسیل V ولت در دوسر یک هادی قرارگیرد به طوری که q کولن بار از آن عبور کند، کاری معادل W ژول انجام‌می‌شود. کارالکتریکی از رابطه زیر قابل محاسبه است :

$$W = v \times q \qquad V = \frac{w}{q}$$

V ـ اختلاف‌پتانسیل بر حسب ولت

q ـ مقدار بار الکتریکی جابه‌جا شده برحسب کولن

W ـ کار انجام‌شده بر حسب وات‌ثانیه یا ژول

در رابطه W اگر به‌جای مقادیر q و V عدد یک(واحد) قرارداده شود، تعریف واحد یعنی یک‌ژول به دست می‌آید. رابطه فوق یک رابطه کلی برای کار الکتریکی است که کمتر در مدارهای الکتریکی کاربرد دارد زیرا در مدارهای الکتریکی معمولاً با کمیت‌های V و I سروکار داریم. به همین دلیل برای به دست‌آوردن رابطه کار برحسب V و I یک‌بار به‌جای q و یک‌بار به‌جای V معادل آنها را قرارمی‌دهیم.

$$q = I \times t \longrightarrow W = V \times I \times t$$

$$V = R \times I \longrightarrow W = (R \times I)(I \times t)$$

$$W = R \times I^{2} \times t$$

دراین‌رابطه‌واحدهای کمیت‌هابه‌صورت‌زیرقرارداده‌می‌شود :

ژول = ولت × آمپر × ثانیه

$$J = V \times A \times S$$

۲ـ۱۱ـ توان الکتریکی (Electrical Power)

مقدار کار انجام‌شده در واحد زمان را «توان» یا «قدرت» می‌گویند. توان را از رابطه زیر می‌توان به‌دست‌آورد :

$$P = \frac{w}{t}$$

W ـ کار انجام شده بر حسب وات‌ثانیه یا ژول(j)

t ـ مدت زمان انجام کار برحسب ثانیه (s)

P ـ توان(قدرت) برحسب ژول برثانیه (J/s) یا وات(W)

واحد توان‌الکتریکی

اگر با اختلاف پتانسیل ۱ ولت، شدت جریانی معادل ۱ آمپر در مدار برقرار شود، توان مصرف‌شده در مدار برابر با ۱ وات است. واحد توان به احترام جیمزوات برحسب وات(W) نام‌گذاری شده‌است. در صنعت از واحدهای کوچک‌تر و بزرگ‌تر، میکروات، میلی‌وات، کیلووات و مگاوات نیز استفاده می‌شود.

توان الکتریکی را با واحد دیگری به نام «اسب‌بخار» (horse power =hp) نیز بیان می‌کنند. این واحد در سیستم انگلیسی و آمریکایی به‌صورت زیر تعریف شده است.

۱hp = ۷۳۶ w (یک اسب بخار در سیستم انگلیسی)

۱hp = ۷۴۶ w (یک اسب بخار در سیستم امریکایی)

پژوهش

درمورد اسب‌بخار پژوهش کنید و بررسی نمایید، چرا این واژه وارد مبحث الکتریسیته شده است.

در انتخاب مصرف‌کننده‌های الکتریکی برای انجام کاری مشخص می‌بایست به توان نوشته شده روی بدنه آنها توجه خاص شود. به عنوان مثال هرگاه هدف تأمین روشنایی

CarGeek.Live

CarGeek.Live

یک اتاق باشد باید با توجه به ابعاد و رنگ اتاق، لامپی را انتخاب کرد که توان نوشته شده روی حباب آن مناسب باشد.

اگر هدف انتخاب کولر برای ایجاد هوای خنک در یک فضای بسته باشد، باید ابعاد و توان الکتریکی موتوری که در کولر به‌کاررفته است مورد توجه قرارگیرد. با توجه به مقدار توان و ولتاژ کار هر وسیلهِ الکتریکی می‌توان سایر مشخصات آن، مانند مقاومت (R) و جریان (I) آن را حساب‌کرد.

معادلات توان

رابطه توان الکتریکی($P=U.I$) را پس از ترکیب با روابط قانون اهم به شکل‌های دیگر نیز می‌توان نوشت.

$$P=U\times I \qquad U=RI \longrightarrow P=RI\times I \longrightarrow P=RI^{۲}$$

$$I=\frac{U}{R} \rightarrow P=U\times\frac{U}{R} \rightarrow P=\frac{U^{۲}}{R}$$

مثال۱

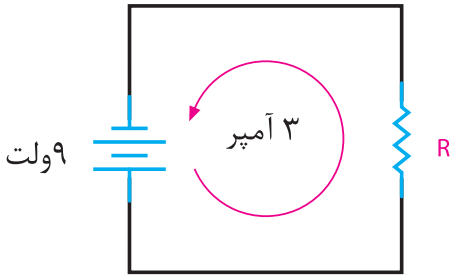

: در مدار شکل ۱ــ۱۱ مقدار مقاومت الکتریکی و توان مصرفی آن را محاسبه‌کنید.

$$R=\frac{U}{I}=\frac{۹}{۳}=۳\Omega$$

$$P=U\times I=۹\times ۳=۲۷W$$

شکل ۱ــ۱۱ــ مدار مثال ۱

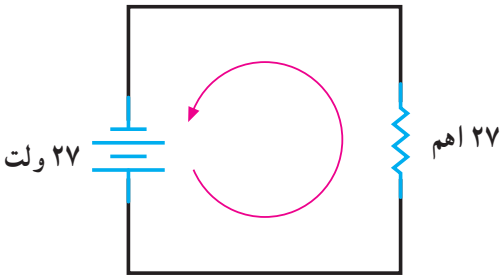

تمرین : در مدار شکل ۲ــ۱۱ مقدار شدت‌جریان و توان مصرفی مقاومت را محاسبه‌کنید.

شکل ۲ــ۱۱ــ مدار تمرین

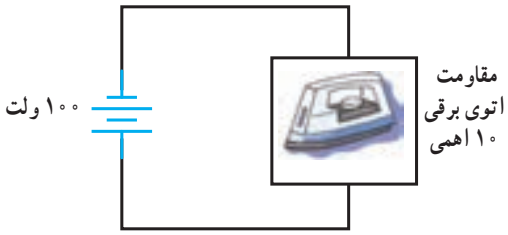

تمرین : شدت جریان و توان‌مصرفی اتوی برقی شکل ۳ــ۱۱ را محاسبه‌کنید.

شکل ۳ــ۱۱ــ مدار تمرین

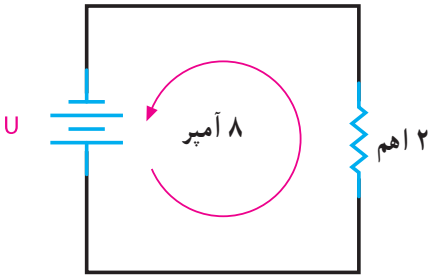

تمرین : ولتاژ منبع و توان‌مصرفی مقاومت ۲ اهمی مدار شکل ۴ــ۱۱ را محاسبه‌کنید.

شکل ۴ــ۱۱ــ مدار تمرین

CarGeek.Live

CarGeek.Live

مثال ۲

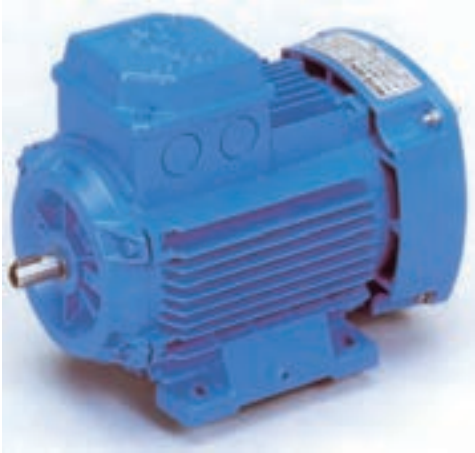

: مقدار جریان و انرژی مصرفی یک موتور الکتریکی مانند شکل ۵ـ۱۱ با قدرت ۱hp (انگلیسی) که در شبکه ۲۲۰ ولتی به مدت ۲۰ دقیقه کار می‌کند، را حساب‌کنید.

حل :

$P=۱hp=۱\times۷۳۶=۷۳۶w$

$P=V\times I \rightarrow I=\frac{P}{V}=\frac{۷۳۶}{۲۲۰}=۳/۳۴۵A$

$t=۲۰$ دقیقه $\longrightarrow t=۲۰\times۶۰=۱۲۰۰s$

$P=\frac{w}{t} \longrightarrow W=P\times t=۷۳۶\times۱۲۰۰=۸۸۳۲۰۰j$

شکل ۵ـ۱۱

توان مصرفی کل یک مدار الکتریکی که از چند جزء تشکیل شده است از حاصل‌جمع توان‌های تک‌تک عناصر مدار به‌دست می‌آید.

$P_t = P_۱ + P_۲ + P_۳ ..... + P_n$

برای محاسبه توان هریک از عناصر، لازم است دو کمیت از سه کمیت I ، V و R معلوم باشد تا به‌توان یکی از روابط P را به‌کاربرد. در صورتی‌که مقادیر دو کمیت از کمیت‌های V و I و R مدار معلوم باشد، توان کل مصرفی در یک مدار را از روابط زیر می‌توان محاسبه‌کرد :

$P_t = R_t.It^۲ \qquad P_t = V_t.I_t \qquad P_t = \frac{Vt^۲}{Rt}$

مثال ۳

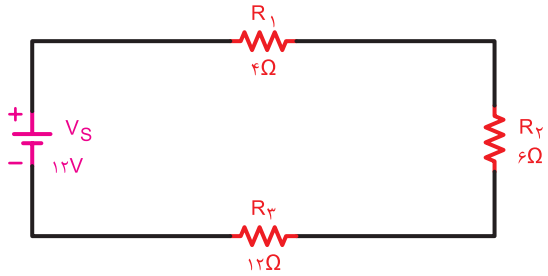

: در مدار شکل ۶ـ۱۱ توان مصرفی مقاومت‌های $R_۱$، $R_۲$ و $R_۳$ و توان کل مدار را به‌دست‌آورید.

شکل ۶ـ۱۱ـ مدار مثال ۳

$R_t=R_۱+R_۲+R_۳ \longrightarrow R_t=۴+۶+۱۲=۲۲$

$I_t=\frac{V_T}{R_T}=\frac{۱۲}{۲۲}=۰/۵۴A \qquad P_۱=R_۱\times I^۲$

$P_۱=۴\times(۰/۵۴)^۲=۱/۱۶w$

$P_۲=۶\times(۰/۵۴)^۲=۱/۷۵w$

$P_۳=۱۲\times(۰/۵۴)^۲=۳/۵w$

$P_t=P_۱+P_۲+P_۳=۱/۱۶+۱/۷۵+۳/۵=۶/۴۱w$

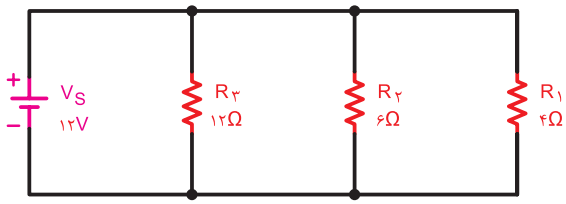

تمرین : توان مصرفی هریک از مقاومت‌ها و توان کل مدار شکل ۷ـ۱۱ را محاسبه‌کنید.

شکل ۷ـ۱۱ـ مدار تمرین

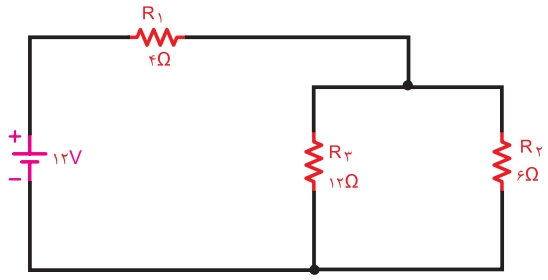

تمرین : در مدار شکل ۸ـ۱۱ مطلوب‌است :

الف ـ توان هریک از مقاومت‌ها ب ـ توان کل مدار

شکل ۸ـ۱۱ـ مدار تمرین

CarGeek.Live

CarGeek.Live

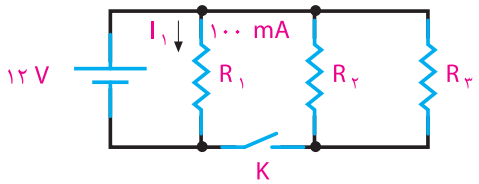

تمرین : توان مصرفی کل شبکه در شکل ۹ــ۱۱ در دو حالت الف و ب چه‌قدر است؟ درصورتی‌که $R_1=R_2=R_3$ باشد.

شکل ۹ــ۱۱ــ شکل مدار تمرین

الف ــ کلید K باز است. ب ــ کلید K بسته است.

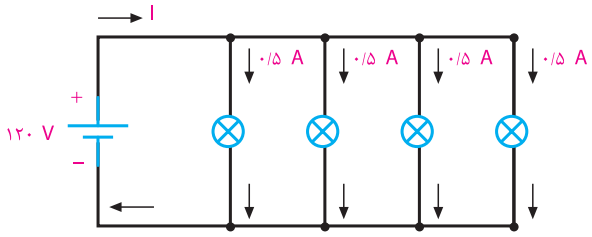

تمرین : برای تغذیه لامپ‌های مشابه شکل ۱۰ــ۱۱ که به‌طور موازی بسته‌شده‌اند، چه توانی از منبع به لامپ‌ها منتقل می‌شود؟

شکل ۱۰ــ۱۱

مثال۴

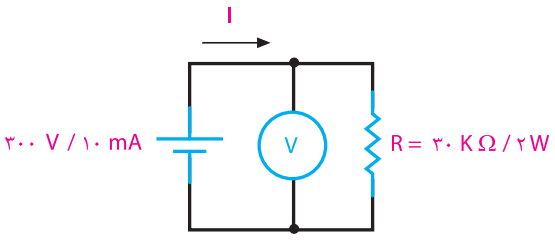

ــ توانی که یک منبع تغذیه با مشخصات ۳۰۰V/۱۰mA می‌تواند تولید کند، چه‌قدر است؟ اگر این منبع را مطابق شکل ۱۱ــ۱۱ به یک مقاومت ۳۰ kΩ/۲w متصل کنیم، چه اتفاقی می‌افتد؟

شکل ۱۱ــ۱۱ــ مدار مثال ۴

حل :

$P_t=U\times I=۳۰۰\times ۱۰\times ۱۰^{-۳}=۳w$

$I=\frac{U}{R}=\frac{۳۰۰}{۳۰K}=۱۰mA$

$P_R=U_R\times I=۳۰۰\times ۱۰\times ۱۰^{-۳}=۳w$

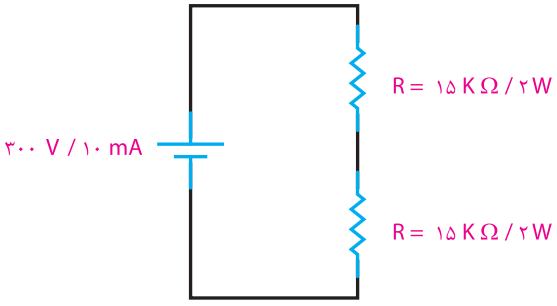

چون توان مجاز مقاومت بیش از ۲ وات نیست و اکنون ۳ وات مصرف می‌کند، مقاومت گرم می‌شود و می‌سوزد. اگر دو مقاومت ۱۵ KΩ /۲ W را با همان منبع تغذیه مانند شکل ۱۲ــ۱۱ سری کنیم، توان‌مصرفی هر مقاومت ۱/۵ وات می‌شود که از توان مجاز آن کمتر است. در نتیجه برای مقاومت‌ها مسئله‌ای پیش‌نمی‌آید.

شکل ۱۲ــ۱۱ــ مدار اصلاح شده مثال ۴

تمرین : دو مقاومت ۳۰ kΩ/۲w را به‌صورت سری به منبع‌تغذیه ۳۰۰ v/۱۰ mA وصل‌می‌کنیم. توان مصرفی هر مقاومت و توان تولید شده توسط منبع‌تغذیه را حساب‌کنید.

تمرین : روی لامپی مقادیر ۲۲۰V و ۳۰۰ W به چشم می‌خورد. شدت جریان و مقاومت آن‌را محاسبه‌کنید. در صورت کاهش ولتاژ به میزان ۱۸۰ ولت، شدت جریان و توان مصرفی توسط لامپ چقدر می‌شود؟

۳ــ۱۱ــ ضریب‌بهره (راندمان‌الکتریکی)

طبق اصل «بقای انرژی» انرژی هیچ‌گاه ازبین نمی‌رود و فقط از نوعی به نوع دیگر تبدیل می‌شود. در هنگام تبدیل انرژی‌ها به یکدیگر، مقداری از انرژی به مصرف مفید نمی‌رسد و به نوعی دیگر از انرژی تبدیل‌می‌شود

CarGeek.Live

CarGeek.Live

که موردنظر ما نیست. این انرژی را «انرژی تلف‌شده» می‌نامند. مثلاً دریک موتورالکتریکی که انرژی‌الکتریکی به انرژی مکانیکی تبدیل می‌شود، بخشی از انرژی الکتریکی موتور به‌صورت‌های زیر تلف‌می‌شود :

الف ــ اصطکاک قسمت‌های مکانیکی گردنده

ب ــ حرارت درسیم‌های حامل جریان

پ ــ حرارت در سیم‌پیچی و هسته

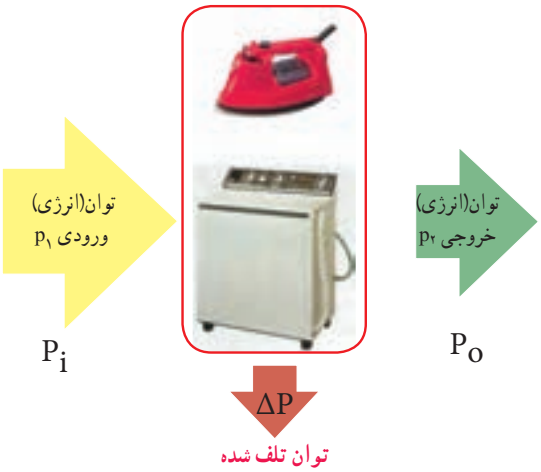

درعمل تمام انرژی‌الکتریکی دریافتی از شبکه به انرژی مکانیکی تبدیل نخواهد شد. با توجه به توضیحات بالا می‌توان نتیجه گرفت که انرژی یا توان داده شده به هر وسیله‌ای از انرژی یا توان دریافت شده از آن بیشتر است. از طرف دیگر مقدار توان تلف‌شده در همه دستگاه‌ها یکسان نیست. لذا لازم است تا با عاملی میزان کارآیی هر وسیله را بیان کنیم که معمولاً از اصطلاح «کارآیی» یا «راندمان» استفاده می‌شود. شکل ۱۳ــ۱۱ وضعیت مصرف‌کننده‌ها را ازنظر ورودی و خروجی نشان‌می‌دهد.

شکل ۱۳ــ۱۱ــ وضعیت مصرف‌کننده‌ها از نظر توان

به‌طورکلی نسبت توان گرفته‌شده (خروجی) به توان داده‌شده (ورودی) را بازده می‌گویند. ضریب بهره که معرف مقدار عددی راندمان است، همیشه برحسب درصد بیان می‌شود. هرقدر عدد راندمان بیشتر باشد نشان‌دهنده آن است که کیفیت کاری دستگاه بهتر است. اگر توان ورودی را با (P_1) و توان خروجی را با (P_2) و ضریب‌بهره را با (ηــاِتا) نشان‌دهیم رابطه آن به‌صورت زیر خواهدشد :

$$\eta = \frac{P_2}{P_1} \times 100\%$$

مثال ۵ : توان مفید الکتروموتوری ۱ اسب بخار انگلیسی و راندمان آن ۸۵ درصد است. توان ورودی و تلفات داخلی آن را محاسبه کنید. در صورتی که ولتاژ الکتروموتور ۲۲۰ ولت باشد، شدت جریان چقدر است؟

$$\eta = \frac{P_2}{P_1} \times 100\% \rightarrow P_1 = \frac{P_2}{\eta}$$

$$P_1 = \frac{1 \times 736}{0/85} = 866W$$

قدرت ورودی P_1=۸۶۶وات

$\Delta P = P_1 - P_2 = 866 - 736 = 130W$

ΔP=تلفات داخلی=۱۳۰W

$$I = \frac{P_1}{U} = \frac{866}{220} = 3/93A$$

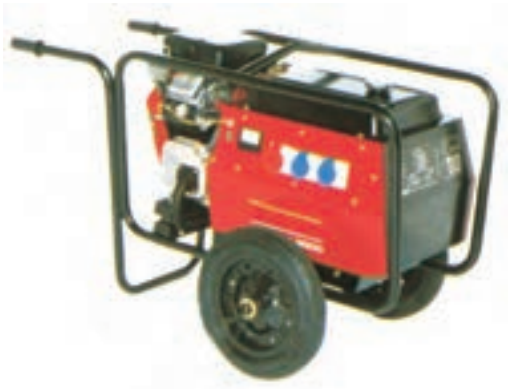

تمرین : مولدی با قدرت ۵ کیلووات مانند شکل ۱۴ــ۱۱ حداکثر می‌تواند انرژی الکتریکی ۴۴ لامپ ۲۲۰ ولتی ۰/۵ آمپری را تأمین‌کند. حساب‌کنید راندمان آن چند درصد است؟

شکل ۱۴ــ۱۱ ــ مولد جریان متناوب

CarGeek.Live

CarGeek.Live

۴ــ۱۱ــ محاسبه هزینه برق مصرفی :

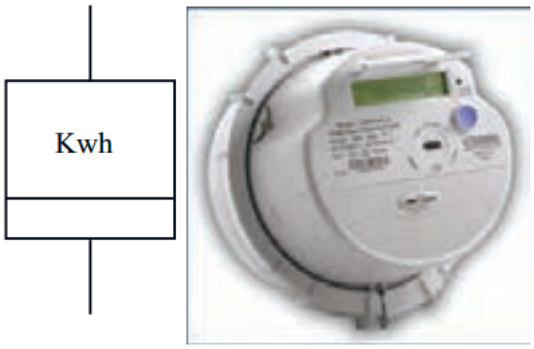

کار الکتریکی به وسیله دستگاهی به نام «کنتور» اندازه‌گیری می‌شود. تصویری از این وسیله را به همراه علامت اختصاری آن در شکل ۱۵ــ۱۱ مشاهده می‌کنید. کار الکتریکی را از رابطه زیر می‌توان محاسبه‌کرد :

$$W = V.I.t \rightarrow W = P.t$$

شکل۱۵ــ۱۱ــ کنتور و علامت فنی

در رابطه کار الکتریکی اگر P برحسب وات و t بر حسب ثانیه باشد، W بر حسب وات‌ثانیه یا ژول به‌دست می‌آید. چون وات‌ثانیه یا ژول واحد کوچکی است، لذا برای محاسبه هزینه برق مصرفی منازل و کارخانجات از واحدهای بزرگ‌تر استفاده می‌شود. درمقیاس تجارتی توان را برحسب کیلووات(KW) و زمان را برحسب ساعت(h) در نظر می‌گیرند. به همین دلیل مبنای محاسبه قیمت برای برق مصرفی برحسب کیلووات ساعت(kwh) سنجیده می‌شود.

رابطه‌ای که برای محاسبه هزینه برق مصرفی به‌کار می‌رود برابر است با : $C_T = C \cdot W$

C ــ قیمت یک کیلووات ساعت برق

W ــ انرژی(کارالکتریکی) مصرفی برحسب کیلووات‌ساعت

C_T ــ قیمت کل برق مصرفی

همان‌گونه که از رابطه (W) و (C_T) مشخص است، هر قدر توان مصرف‌کننده و یا زمان استفاده از آن بیشتر باشد، کار الکتریکی و هزینه برق مصرفی بیشتر خواهد شد.

مثال ۶

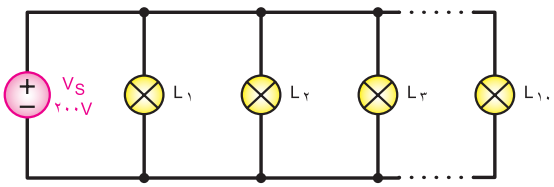

: اگر ده لامپ ۱۰۰ واتی طبق شکل ۱۶ــ۱۱ به مدت ۲ ساعت روشن باشد، هزینه برق مصرفی آنها چقدر است؟ قیمت هر کیلووات‌ساعت برق مصرفی را ۵۰۰ ریال درنظر بگیرید.

شکل۱۶ــ۱۱ــ مدار مثال ۶

حل :

توان مصرفی کل $P=۱۰\times۱۰۰=۱۰۰۰w=۱Kw$

زمان روشن بودن لامپ‌ها $t=۲h$

انرژی مصرفی کل $W=P\times t=۱\times۲=۲KWh$

کل هزینه به ریال $C_T=C\times W=۵۰۰\times۲=۱۰۰۰$

مثال ۷ : اگر به جای ۱۰ لامپ رشته‌ای ۱۰۰ وات مثال ۶، از ۱۰ لامپ LED که توان هر لامپ ۱۰ وات است استفاده‌کنیم، هزینه برق مصرفی را محاسبه‌کنید.

توان مصرفی کل $P=۱۰\times۱۰=۱۰۰w=۰/۱Kw$

زمان روشن بودن لامپ‌ها $t=۲h$

انرژی مصرفی کل $W=P\times t=۰/۱\times۲=۰/۲KWh$

کل هزینه به ریال $C_T=C\times W=۵۰۰\times۰/۲=۱۰۰$

تمرین : در یک منزل مسکونی در شبانه‌روز تلویزیون با توان ۲۴۰ وات ۵ ساعت و رایانه شخصی با توان ۱۰۰ وات ۸ ساعت روشن است، قیمت برق مصرفی را در مدت ۳۰ روز به ازاء هر کیلووات ساعت برابر ۵۰۰ ریال محاسبه‌کنید.

پژوهش

در مورد موتورهای خانگی، نظیر موتور یخچال، کولر آبی، کولر گازی و پنکه، در موارد زیر تحقیق کنید و نتیجه تحقیق را به کلاس ارائه دهید. توان موتور برحسب اسب بخار، راندمان موتور، جریان نامی موتور.

CarGeek.Live

CarGeek.Live

پژوهش

پژوهش کنید که کنتورهای معمولی مکانیکی با کنتورهای دیجیتالی چه‌تفاوت‌هایی دارند؟ نتیجه را به کلاس ارائه دهید.

تمرین : یک یخچال ساید بای ساید قدیمی برای برطرف‌کردن برفک از یک رشته حرارتی با توان یک کیلووات استفاده می‌کند و در طول شبانه‌روز هر ۸ ساعت یک بار این رشته حرارتی به مدت ۲۰ دقیقه روشن می‌شود. درصورتی‌که قیمت‌برق‌مصرفی کیلووات‌ساعتی ۵۰۰ریال‌باشد، تعیین‌کنید :

الف ــ میزان انرژی مصرفی توسط رشته حرارتی در طول یک سال(۳۶۵ روز)

ب ــ درصورتی‌که در یخچال‌های جدید، رفع برفک با برگشت گاز حد اکثر ۱۰۰ وات انرژی مصرف‌کند، با جایگزین‌کردن یخچال قدیمی با یخچال جدید، چقدر در هزینه صرفه‌جویی می‌شود؟

الگوی پرسش(ارزشیابی واحدیادگیری ۱۱ از فصل چهارم) :

۱ رابطه‌کار الکتریکی($W=V.q$) و ($W=R.I^2t$) را با هم مقایسه‌کنید و موارد کاربرد هریک را شرح‌دهید.

۲ توان الکتریکی را تعریف‌کنید و رابطه آن را با کار الکتریکی بنویسید.

۳ در صورتی که توان مصرفی یک کارخانه هفت مگاوات در ماه باشد، مقدار توان را برحسب اسب بخار انگلیسی و آمریکایی به‌دست‌آورید.

۴ مقدار جریان و انرژی مصرفی یک موتور به قدرت ۴ اسب‌بخارآمریکایی را درشرایطی که‌ولتاژکارآن ۲۲۰ ولت باشد و به‌مدت ۴ ساعت و ۲۵ دقیقه کارکند، محاسبه‌کنید.

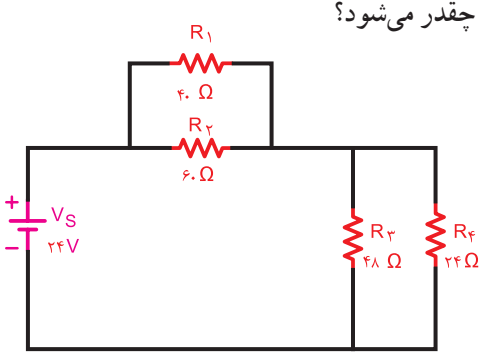

۵ در مدار شکل ۱۷ــ۱۱، مقدار توان مصرفی هر مقاومت و مقدار توان کل را محاسبه‌کنید. درصورتی‌که دستگاه به مدت ۸ ساعت روشن باشد، مقدار انرژی مصرفی چقدر می‌شود؟

شکل ۱۷ــ۱۱

۶ با مراجعه به فضای مجازی ، پلاک یک نمایش‌گر لامپ اشعه کاتدیک و یک نمایش‌گر LCD را بخوانید و توان مصرفی هریک را بنویسید. در صورتی‌که قیمت هر کیلووات ساعت برق مصرفی ۵۵۰ ریال باشد و هر رایانه در روز به مدت ۱۰ ساعت روشن بماند، در یک سال(۱۲ ماه وهرماه۳۰ روز) با جای‌گزین‌کردن نمایش‌گرLCD باCRT چقدر صرفه‌جویی می‌شود؟

۷ با مراجعه به سایت‌های مرتبط، پلاک یک موتور کولر یا موتوردیگری‌رابخوانید و میزان راندمان آن را محاسبه‌کنید.

CarGeek.Live

CarGeek.Live

واحد یادگیری ۱۲

انرژی‌های نو

۱ــ۱۲ــ انرژی‌های نو

انرژی‌های نو یا جایگزین، به آن‌دسته از انرژی‌هایی گفته می‌شود که در تولید آنها، از منابع سوخت‌های فسیلی استفاده نمی‌شود. از انواع این انرژی‌ها می‌توان انرژی خورشیدی، باد و امواج، «زمین‌ــ گرمایی»، دریایی، آب و «زیست ــ توده» را نام برد. چون این‌نوع انرژی‌ها معایب نیروگاه‌های با سوخت‌های فسیلی را ندارند، سبب افزایش دمای کره زمین نمی‌شوند و تغییرات آب و هوایی و آلودگی زیست‌محیطی را ایجاد نمی‌کنند.

۲ــ۱۲ــ انرژی خورشیدی (Solar Eneregy)

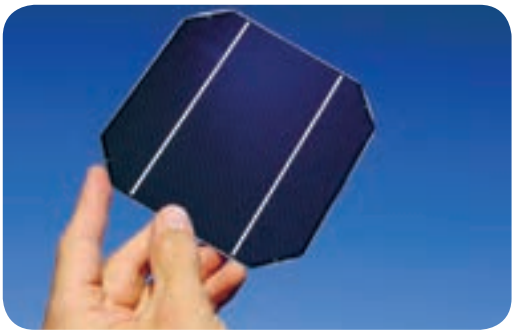

یکی از بهترین و تمیزترین روش‌های تولید انرژی الکتریکی، استفاده‌ازسلول‌های خورشیدی است، این سلول‌ها بدون هیچ‌گونه آلایندگی و صدا، می‌توانند برق تولید کنند. سلول‌های فتوولتائیک (PV_ Photovoltaic Cell) که آن را با نام سلول خورشیدی می‌شناسیم، از مواد نیمه‌رسانای جامد تشکیل‌شده‌اند. مهم‌ترین ماده نیمه‌رسانا در طبیعت سیلیسیوم (سیلیکون) است که به علت فراوانی، از آن در ساخت سلول‌های خورشیدی استفاده می‌کنند. شکل ۱ــ۱۲ یک نمونه سلول فتوولتائیک را نشان می‌دهد.

شکل ۱ــ۱۲ــ سلول خورشیدی

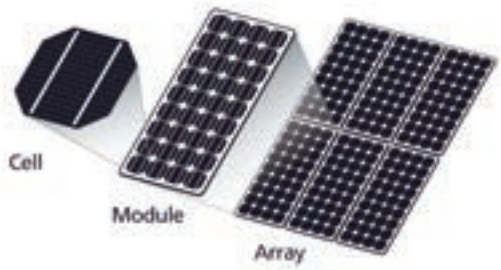

ماسه یکی از منابع مهم سیلیسیم است که پس از پالایش، از آن کریستال‌های سیلیسیم به دست می‌آید. با افزودن ناخالصی‌به‌کریستال‌ها، دو نوع کریستال P و N شکل‌می‌گیرد. در مورد این کریستال‌ها در واحد یادگیری ۱۳ توضیح داده می‌شود. با اتصال کریستال‌های P و N به یکدیگر سلول فتوولتائیک شکل می‌گیرد. از مجموع چند سلول، پانل‌ها (صفحه‌ها ــ Paneles_ Modules) و از تعدادی پانل،آرایه‌های (Arrays) فتوولتائیک به‌وجود می‌آید. شکل ۲ــ۱۲ سلول، پانل و آرایه را نشان می‌دهد.

شکل ۲ــ۱۲ــ آرایه‌های خورشیدی

ولتاژ خروجی یک سلول خورشیدی در حالت بی‌باری (بدون مصرف‌کننده) برابر با ۰/۶ ولت است. بنابراین با سری‌کردن مثلاً ۵۰ سلول خورشیدی، یک پانل خورشیدی ۳۰ ولتی ساخته می‌شود. همانطور که قبلاً گفته شد، این ولتاژ عبارت از ولتاژی است که پانل در حالت بی‌باری به ما می‌دهد. تعداد ۱۲ عدد از این پانل‌ها که یک آرایه را می‌سازند، ولتاژی برابر با ۳۶۰ ولت ایجاد می‌کنند. ولتاژ پانل‌ها معمولاً در استاندارد ۱۲، ۲۴، ۳۶، ۴۸ و ۶۰ ولت ساخته می‌شوند. با اتصال یک پانل به بار و کشیدن جریان از آن، ولتاژ خروجی افت می‌کند.

CarGeek.Live

CarGeek.Live

میزان افت ولتاژ سلول‌ها با توجه به کارخانه سازنده آن متفاوت است. مثلاً برای نوع خاصی از این سلول‌ها ولتاژ در حداکثر توان ۱۷/۴۷ ولت و در حالت مدار باز مقدار ولتاژ خروجی ۲۲/۲ ولت می‌شود. یعنی میزان افت ولتاژ ۴/۷۳ ولت است.

آرایه‌ها در توان‌های DC متفاوت مثلاً از ۱۰۰ تا ۳۲۰ وات با راندمان‌های متفاوت ساخته می‌شوند. راندمان به این مفهوم است که اگر صفحات مستقیماً به سمت خورشید تنظیم‌شده باشند، چند درصد از انرژی دریافتی از خورشید را به الکتریسیته تبدیل می‌کنند. به عبارت دیگر میزان تبدیل انرژی خورشیدی به انرژی الکتریکی در شرایطی که نور مستقیم به سلول می‌تابد، را راندمان می‌نامند.

راندمان یک آرایه، مساحت آن را تعیین می‌کند. مثلاً آرایه‌ای ۲۳۰ واتی با راندمان ۸ در صد دارای مساحتی دو برابر آرایه‌ای ۲۳۰ واتی با راندمان ۱۶ درصد است.

آرایه‌ها در حالت ثابت یا با ردیاب متحرک نصب می‌شوند. ردیاب متحرک با توجه به فصل و با زاویه تابشِ خورشید، زاویه خود را تطبیق می‌دهد.

هرچند ولتاژ حاصل از پانل‌های خورشیدی در طول روز متفاوت است ولی انرژی تولیدی آن به باتری قابل شارژ متصل‌شده و در آن ذخیره می‌شود. لذا باتری یا بانک باتری وظیفه اصلی تأمین انرژی الکتریکی را به عهده دارد. با قرار دادن یک دستگاه مبدل (Inverter) می‌توان ولتاژ DC را به ولتاژ AC تبدیل نمود. شکل ۳ـ۱۲ این فرایند را نشان می‌دهد.

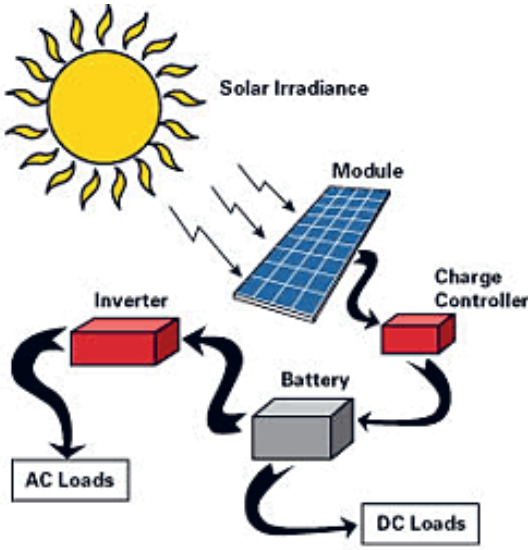

شکل ۳ـ۱۲ـ مراحل استفاده از انرژی خورشیدی

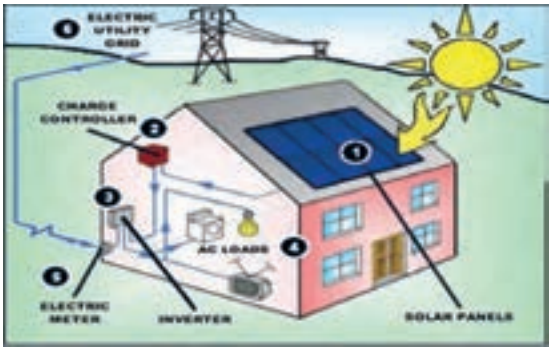

شکل ۴ـ۱۲ـ مراحل استفاده از انرژی خورشیدی

فعالیت گروهی

مراحل استفاده از انرژی خورشیدی را در شکل ۳ـ۱۲ و مرحله ۱ تا ۶ را در شکل ۴ـ۱۲ به فارسی ترجمه کنید و در مورد این مراحل باهم بحث و گفت‌وگو کنید.

کاربرد پانل‌های خورشیدی : از پانل‌های خورشیدی علاوه بر استفاده در نیروگاه‌های خورشیدی و تولید الکتریسیته برای روشنایی و تأمین انرژی در ماهواره‌ها، در مواردی مانند، ایجاد گرمایش و سرمایش مکان‌ها، اجرای فرایندهای صنعتی، آب‌شیرین‌کن‌ها، یخچال خورشیدی، خشک‌کن خورشیدی و

CarGeek.Live

CarGeek.Live

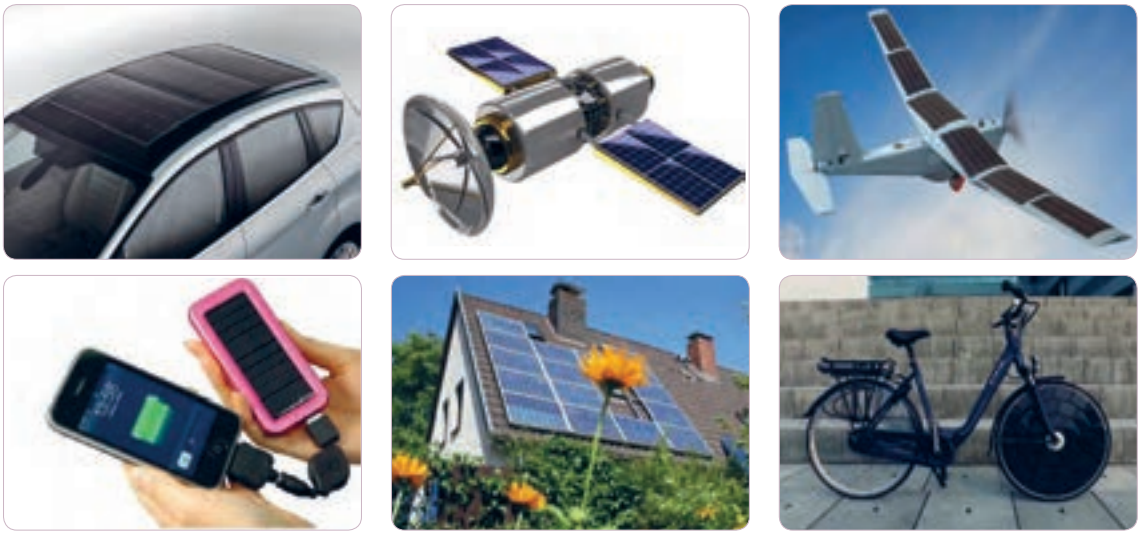

گلخانه خورشیدی استفاده می‌کنند. در شکل ۵ــ۱۲ تعدادی از وسایلی که انرژی آن از طریق سلول‌های خورشیدی تأمین می‌شود را مشاهده می‌کنید.

شکل ۵ــ۱۲ــ کاربرد انرژی خورشیدی

اطلاعات فنی مربوط به پانل‌های خورشیدی در برگه‌های اطلاعات ارائه شده توسط کارخانه‌های تولیدکننده نوشته می‌شود. در شکل ۶ــ۱۲ یک نمونه برگه اطلاعات را مشاهده می‌کنید.

		CS6P-200P	CS6P-210P	CS6P-220P	CS6P-230P	CS6P-240P
Nominal Maximum Power at STC (Pmax)		200W	210W	220W	230W	240W
Optimum Operating Voltage (Vmp)		28.9V	28.9V	29.3V	29.8V	30.4V
Optimum Operating Current (Imp)		6.93A	7.26A	7.52A	7.71A	7.91A
Open Circuit Voltage (Voc)		36.2V	36.4V	36.6V	36.8V	37.0V
Short Circuit Current (Isc)		7.68A	7.91A	8.09A	8.34A	8.61A
Operating Temperature		-40℃~+85℃				
Maximum System Voltage		1,000V (IEC) /600V (UL)				
Maximum Series Fuse Rating		15A				
Power Tolerance		±5W				
Temperature Coefficient	Pmax	-0.45%/℃				
	Voc	-0.35 %/℃				
	Isc	0.060 %/℃				
	NOCT	45℃				

شکل ۶ــ۱۲ــ برگه اطلاعات یک نمونه پانل خورشیدی

CarGeek.Live

CarGeek.Live

تمرین : اطلاعات زیر را از برگه اطلاعات پانل خورشیدی داده شده در شکل ۶ــ۱۲ برای دو نمونه استخراج کنید.

۱ــ حداکثر توان نامی

۲ــ ولتاژ کار مطلوب

۳ــ جریان کار مطلوب

۴ــ ولتاژ مدار باز

۵ــ جریان اتصال کوتاه

۶ــ درجه حرارت کار

۷ــ کدام نوع از پانل‌های خورشیدی شکل ۶ــ۱۲ بیش‌ترین توان نامی را دارد؟

۸ــ کدام مدل از پانل‌های خورشیدی شکل ۶ــ۱۲ کم‌ترین جریان اتصال کوتاه را دارد؟

۹ــ خطای توان در این مدل‌ها چند وات است؟

مثال۱ : اگر با استفاده از پانل CS۶P_۲۰۰P در شکل ۶ــ۱۲ بخواهیم یک دستگاه با ولتاژ کار در محدوده ۲۲۰ تا ۲۴۰ ولتی و با توان ۲۰۰ وات را راه‌اندازی کنیم، چند پانل و به چه صورت (سری ــ موازی) باید استفاده کنیم؟

حل : $\frac{۲۴۰}{۲۸/۹} = ۸/۳$ = تعداد پانل‌ها

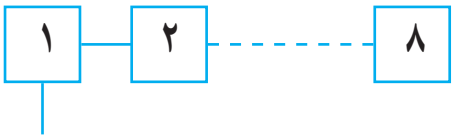

از ۸ پانل و به‌صورت سری مانند شکل ۷ــ۱۲ استفاده می‌شود.

شکل ۷ــ۱۲ــ قرار گرفتن پانل‌ها به صورت سری

در محاسبات دقیق، ضرایب و جداولی مانند ضریب تولید پانل (ضریب شدت تابش نور خورشید) توسط کارخانه سازنده برای طراحان ارائه می‌شود، که لازم است هنگام طراحی عملی این ضرایب را در محاسبات دخالت دهیم. در این مثال، ضرایب لحاظ نشده است.

بارش فکری

اگر بخواهیم یک دستگاه با توان ۴۰۰ وات و با همان ولتاژ راتوسط این مدل پانل خورشیدی راه‌اندازی کنیم، از چند پانل و به چه صورت باید استفاده کنیم؟

۳ــ۱۲ــ انرژی باد (Wind Eneregy)

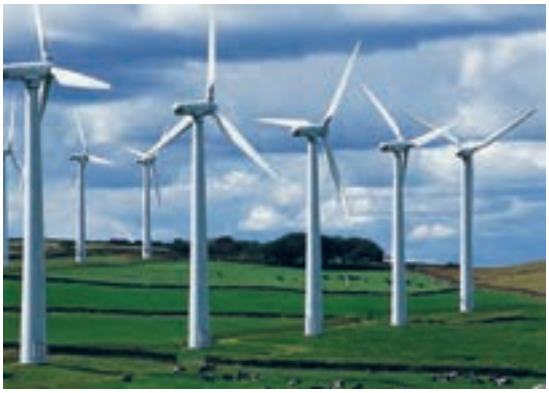

انرژی حاصل از هوای متحرک، انرژی باد است. در بین انرژی‌های تجدیدپذیر انرژی باد یکی از بهترین و اقتصادی‌ترین روش‌های تولید برق است. این نوع انرژی مانند انرژی خورشیدی آلودگی زیست‌محیطی ندارد و پایان‌ناپذیر است. به‌طورکلی با جایگزینی انرژی «برق ــ بادی» به‌جای انرژی برق حاصل از نیروگاه‌های فسیلی، می‌توان انتشار گازهای گلخانه‌ای را کاهش داد و ضمن ایجاد جاذبه‌های طبیعی، از سطح زمین نیز برای فعالیت‌های کشاورزی و دامپروری استفاده نمود. در شکل ۸ــ۱۲ مجموعه‌ای از توربین‌های بادی جهت تولید انرژی الکتریکی نشان داده شده است. در شکل ۹ــ۱۲ ساختمان داخلی یک توربین بادی را مشاهده می‌کنید.

شکل۸ــ۱۲ــ توربین‌های بادی

CarGeek.Live

CarGeek.Live

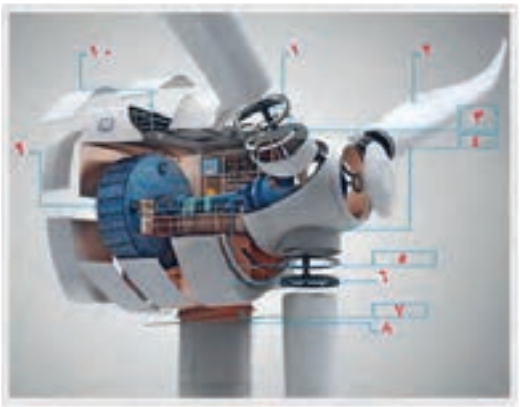

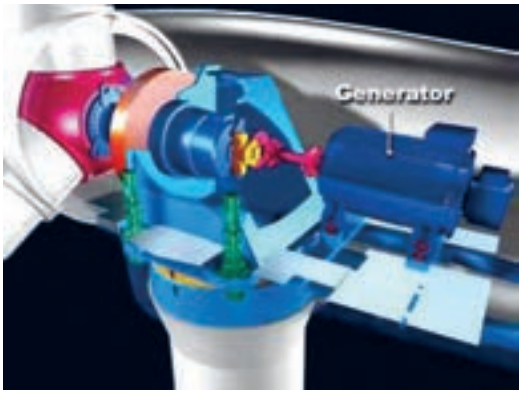

اجزای یک توربین بادی

۱ــ هدایت جهت پره‌ها	۶ــ پوشش بدنه
۲ــ بال‌ها	۷ــ هدایت مسیر
۳ــ اتصال بال‌ها	۸ــ برج
۴ــ روتور	۹ــ ژنراتور
۵ــ شفت روتور	۱۰ــ مدار برق

شکل۹ــ۱۲ــ اجزای داخلی توربین‌های بادی

نکته

اجزاء داخلی توربین بادی برای آشنایی است و نباید از این اجزاء سؤال داده شود.

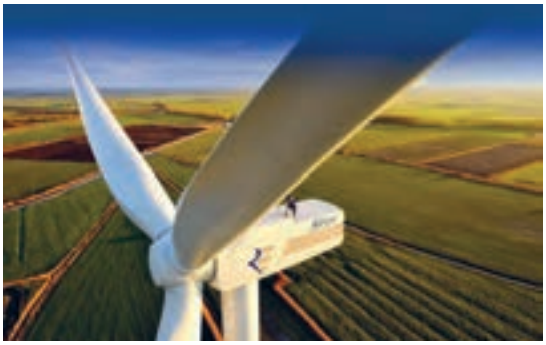

نیروگاه بادی‌تکی مانند شکل ۱۰ــ۱۲می‌تواند انرژی الکتریکی واحدهای مسکونی، تجاری، صنعتی یا کشاورزی را تأمین کند. یک مزرعه مولد انرژی «برق، بادی» می‌تواند بخشی از تقاضای انرژی برق شبکه سراسری را تأمین نماید.

شکل۱۰ــ۱۲ــ یک توربین بادی

برخی مزایای استفاده از انرژی باد عبارت‌انداز :

- **عدم نیاز به توربین‌هایی که با سوخت فسیلی کار می‌کنند.**
- **رایگان بودن انرژی باد**
- **عدم نیاز به آب**
- **نداشتن آلودگی زیست‌محیطی**

پژوهش

با مراجعه به منابع مختلف از جمله فضای مجازی، بررسی کنید در ایران چند مزرعه مولد انرژی «برق، بادی» وجود دارد؟ مکان آن‌ها کجاست؟ چند درصد از انرژی تولیدی ایران از طریق نیروگاه «برق، بادی» تأمین می‌شود؟

۴ــ۱۲ــ انرژی «زمین ــ گرمایی» (Geothermal Eneregy)

ژئو به معنی زمین و ترمال به معنی گرما (گرمایی) است. بنابراین در تولید انرژی «زمین ــ گرمایی»، از انرژی درونی زمین استفاده می‌شود. زمین در زمان پیدایش حالت مذاب داشته و تدریجاً سرد شده و بخش خارجی آن به‌صورت جامد درآمده است. اما بخش‌های داخلی زمین حالت مذاب خود را حفظ کرده و دارای درجه حرارت بسیاربالا است. مناطق دارای چشمه‌های آب گرم و آبفشان‌های طبیعی، مناطقی مناسب برای استفاده از انرژی «زمین ــ گرمایی» هستند.

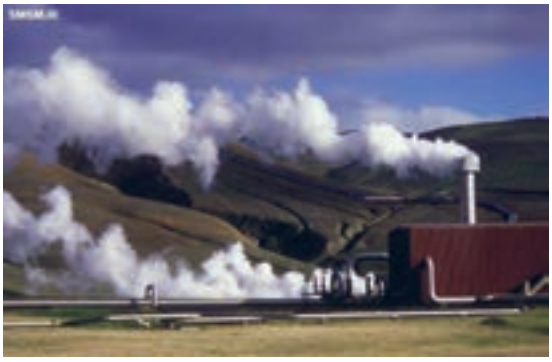

در شکل ۱۱ ــ۱۲ یک نیروگاه «زمین ــ گرمایی» نشان داده شده است.

CarGeek.Live

CarGeek.Live

شکل۱۱ــ۱۲ــ نیروگاه زمین‌گرمایی

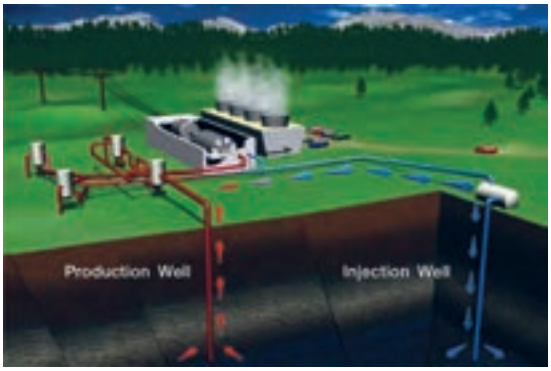

در نیروگاه «زمین ــ گرمایی»، آب داغ و بخار خارج‌شده از مخازن زمین‌گرمایی، نیروی لازم رابرای چرخاندن توربین ژنراتور فراهم می‌کند تا انرژی الکتریسیته تولید شود. آب مورد استفاده از طریق چاه‌های تزریق به مخزن برگشت داده می‌شود تا دوباره مورد استفاده قرارگیرد. شکل۱۲ــ۱۲ این فرایند را نشان می‌دهد.

شکل۱۲ــ۱۲ــ نیروگاه زمین‌گرمایی

سه نوع نیروگاه «زمین‌ــگرمایی» برای تولید برق وجود دارد.

الف ــ نیروگاه خشک(Dry Steam) :

در این نیروگاه بخار خشک از چاه تولید بخار (Production Well) به وسیله لوله به سمت نیروگاه هدایت می‌شود و نیروی لازم را برای چرخاندن توربین ژنراتور فراهم می‌کند.

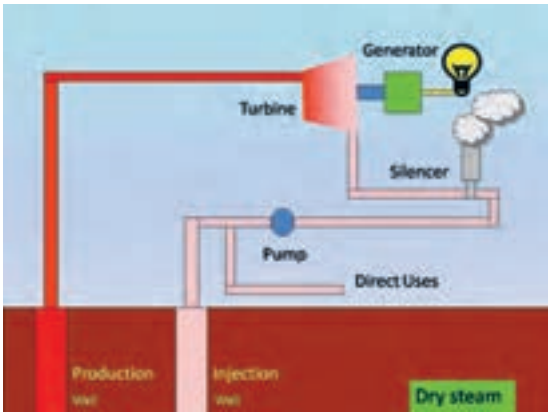

شکل ۱۳ــ۱۲ عملکرد این نوع نیروگاه را نشان می‌دهد.

شکل۱۳ــ۱۲ــ نیروگاه زمین‌گرمایی با بخار خشک

در انتها، مجموعه بخار و آب خروجی وارد یک صدا خفه‌کن (Silencer) می‌شود تا آن قسمت از سیال که به‌صورت بخار است به فضا منتقل شود. از مایع گرم خروجی توربین، برای مصارف مستقیم حرارتی استفاده می‌کنند، یا آن را دوباره به داخل چاه تزریق (Injection Well) برمی‌گردانند.

ب ــ نیروگاه بخار حاصل از آب داغ : این نوع نیروگاه‌ها از آب داغ حاصل از مخازن زیرزمینی استفاده می‌کنند. به این ترتیب که با حفر چاه، آب داغ به سطح می‌آید و به دلیل آزادشدن از فشار مخازن، بخشی از آن به بخار تبدیل می‌شود. بخار حاصل برای چرخاندن توربین به‌کار می‌رود.

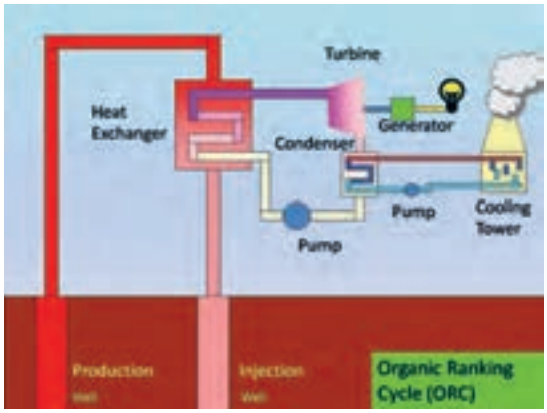

پ ــ نیروگاه ترکیبی (بخار و آب داغ) : در این نوع نیروگاه، آبِ‌گرم خارج شده از زمین، فاقد هرگونه بخار است. این آب از میان مبدل‌های گرمائی (Heat Exchanging) می‌گذرد و گرما را به نوعی مایع دیگر انتقال می‌دهد. چون این مایع نسبت به آب دارای نقطه جوش پائین‌تری است. با گرمای حاصل از مایع اول گرم شده و به بخار تبدیل می‌شود. این نیروگاه‌را نیروگاه دو سیاله هم می‌نامند. شکل ۱۴ــ۱۲ عملکرد این نوع نیروگاه را نشان می‌دهد.

CarGeek.Live

CarGeek.Live

شکل ۱۴ــ۱۲ــ نیروگاه دو سیاله زمین‌گرمایی

پژوهش

نیروگاه‌های دو سیاله (دو فازی) براساس چرخه کار و تجهیزات مورد استفاده به چند دسته تقسیم‌بندی می‌شوند؟ در این مورد پژوهش کنید و نتیجه را به کلاس ارائه دهید.

۵ــ۱۲ــ انرژی «زیست ــ توده» (Biomass)

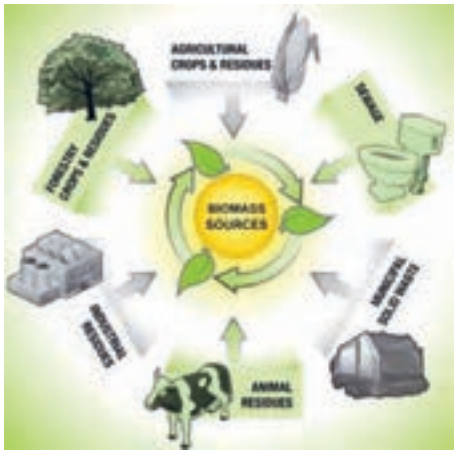

«زیست ــ توده» یکی از منابع مهم انرژی‌های تجدیدپذیر است. به هر موجود زنده‌ای که قابلیت رشد و نمو را دارد، «زیست ــ توده» می‌گویند. جنگل‌ها، اجزاء گیاهان، برگ‌ها، موجودات زنده موجود در اقیانوس‌ها، زائدات حیوانی، پسماندهای شهری و غذائی، فاضلاب‌های شهری جزء «زیست ــ توده» هستند. این مواد قابلیت ذخیره انرژی را در خود دارند. شکل ۱۵ــ۱۲ تعدادی از منابع «زیست ــ توده» را نشان می‌دهد.

شکل۱۵ ــ۱۲ــ منابع زیست توده

بارش فکری

کلمات انگلیسی مندرج در شکل ۱۵ــ۱۲ را ترجمه کنید و نتایج را در کلاس به بحث بگذارید.

«زیست ــ توده» قابلیت تولید انرژی الکتریکی، حرارت، سوخت‌های مایع، سوخت‌های گازی و انواع کاربردهای مفید را دارد. منابع «زیست ــ توده» در حالت مستقیم مثلاً در بخاری‌های هیزمی در منازل یا تولید حرارت برای آب‌گرم در صنایع به کار می‌رود. چنانچه از «زیست ــ توده» بیوگاز(Biogas)، تولید شود می‌توان از آن در ژنراتورهای مولد برق استفاده کرد. در این روش با استفاده از بیوگاز بخار آب تولید می‌شود و بخار آب سبب گردش توربین ژنراتورها برای تولید برق می‌شود. شکل ۱۶ــ۱۲ تعدادی از کاربردهای بیوگاز را نشان می‌دهد.

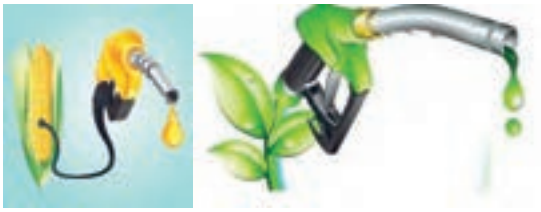

الف ــ تولید سوخت با استفاده از زیست توده

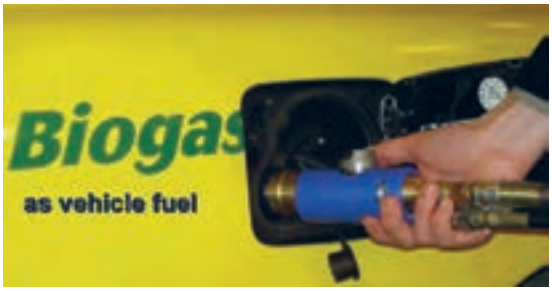

ب ــ سوخت وسیله نقلیه با استفاده از بیو گاز

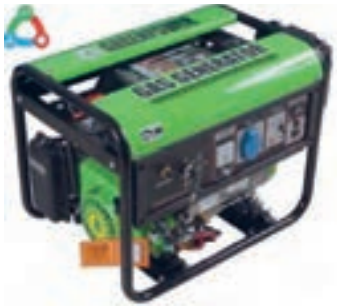

پ ــ ژنراتور برق که با سوخت حاصل از بیوگاز کار می‌کند.

شکل ۱۶ــ۱۲ــ مواردی از کاربرد بیوگاز

CarGeek.Live

CarGeek.Live

۶ــ۱۲ــ انرژی آبی (Hydropower)

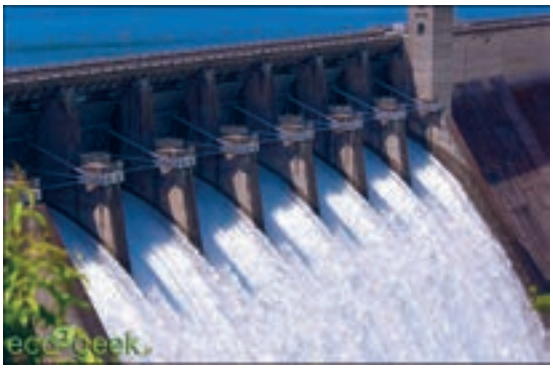

این انرژی از اختلاف سطح و حرکت آب به‌دست می‌آید. انرژی آب مانند انرژی خورشید، از منابع طبیعی انرژی است. با ایجاد سد در مقابل رودخانه‌ها می‌توان انرژی جنبشی آب را به‌صورت انرژی پتانسیل ذخیره کرد. (شکل ۱۷ــ۱۲)

شکل ۱۷ــ۱۲ــ ذخیره آب در سد

در نیروگاه‌های «برق ــ آبی» با استفاده از انرژی آب، انرژی الکتریکی تولید می‌شود.

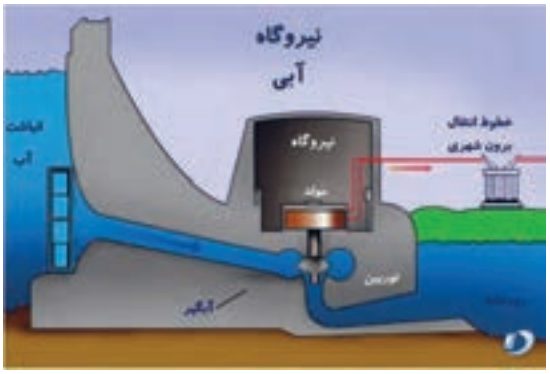

شکل ۱۸ــ۱۲ فرآیند تولید برق را در یک نیروگاه «برق ــ آبی» نشان می‌دهد.

شکل ۱۸ــ۱۲ــ فرآیند تولید برق در نیروگاه «برق ــ آبی»

بیشترین مزیت نیروگاه‌های «برق ــ آبی» عدم نیاز به سوخت و کاستن آلایندگی زیست‌محیطی است. همچنین در این نیروگاه‌ها هزینه‌های مربوط به تأمین سوخت حذف می‌شود. معمولاً عمر نیروگاه‌های «برق ــ آبی» بیش‌تر از نیروگاه‌های گرمایی است. در ضمن از آب ذخیره شده در پشت سد جهت آبیاری مزارع، ورزش‌های آبی و پرورش موجودات آبزی و تأمین آب شرب مناطق پائین دست سد می‌توان استفاده‌کرد.

■ **انرژی اقیانوس (Ocean Eneregy)** : انرژی موجود در اقیانوس‌ها و دریاها در سه شکل به‌صورت زیر وجود دارد :

الف ــ امواج

ب ــ انرژی جزر و مد

پ ــ انرژی حاصل از اختلاف دما

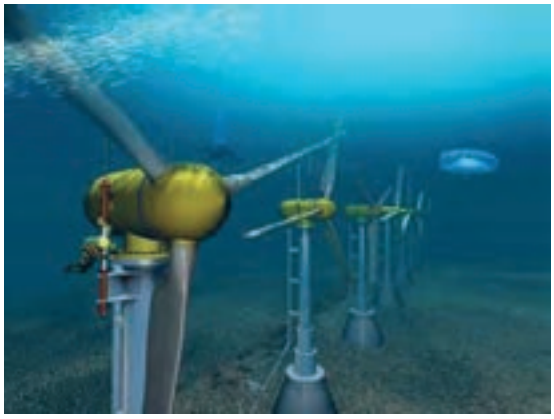

با وجود پتانسیل بسیار زیاد اقیانوس‌ها، به دلیل نیاز به فناوری ویژه و هزینه زیاد برای بهره‌برداری، معمولاً از این انرژی در حد قابل قبول استفاده نمی‌شود. در شکل ۱۹ــ۱۲ یک نمونه از توربین‌های نصب شده در عمق اقیانوس و زیر آب را ملاحظه می‌کنید.

شکل ۱۹ــ۱۲ــ توربین‌ها در زیر آب

CarGeek.Live

CarGeek.Live

الگوی پرسش (ارزشیابی و احیا یادگیری ۱۲ از فصل چهارم) :

۱ انواع انرژی‌های نو را نام ببرید و مزایای استفاده از آن را بنویسید.

۲ معنی فارسی Solar Eneregy .....

و معنی فارسی Biomass .....است.

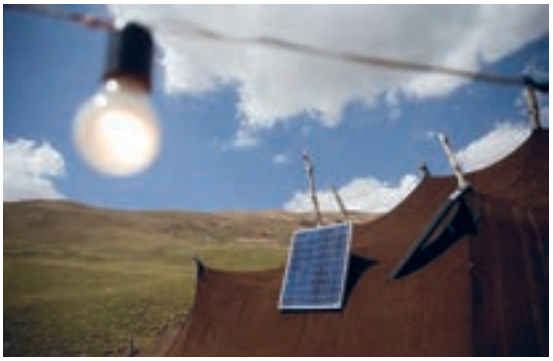

۳ انرژی الکتریکی مورد نیاز برای یک چادر عشایری مانند شکل ۲۰ــ۱۲ را می‌توان با پانل خورشیدی تأمین‌نمود.

درست ☐ نادرست ☐

شکل ۲۰ــ۱۲ــ شکل سؤال ۳

۴ درصورتی که انرژی خورشید کافی باشد، از سیستم شکل ب ــ۲۱ــ ۱۲ و برای تأمین شارژ باتری تلفن همراه، لب‌تاپ و تبلت از شکل الف ــ۲۱ــ ۱۲ استفاده می‌شود.

درست ☐ نادرست ☐

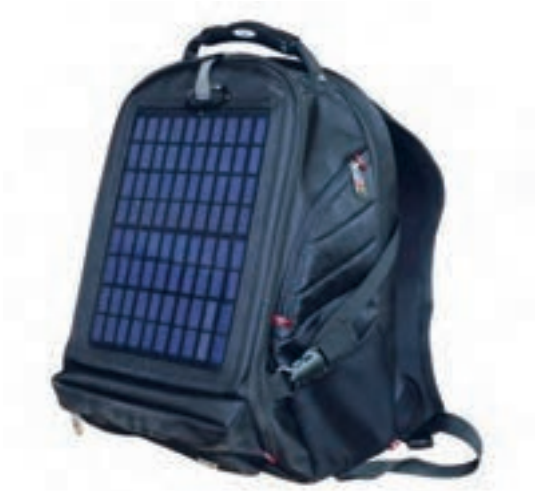

(الف)

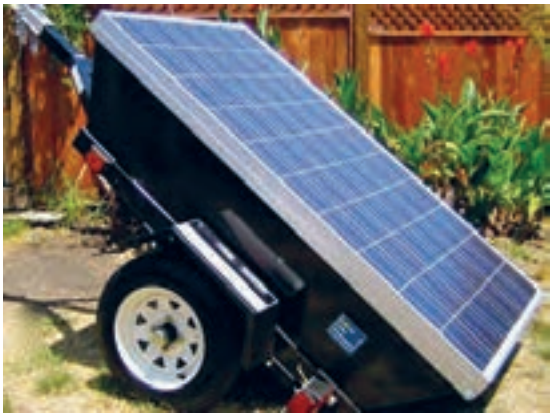

(ب)

شکل ۲۱ــ۱۲ــ دو نوع پانل خورشیدی قابل حمل

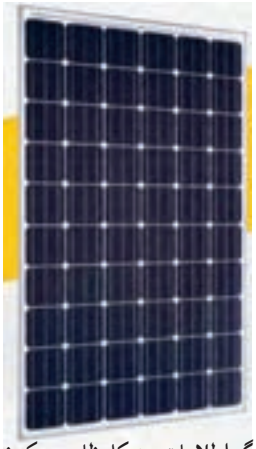

۵ قسمتی از برگه اطلاعاتی مربوط به یک پانل خورشیدی در شکل ۲۲ــ۱۲ آمده است. مطالب را به فارسی ترجمه و استخراج کنید.

Sunmodule®
SW 250 mono / Version 2.0

PERFORMANCE UNDER STANDARD TEST CONDITIONS (STC)*

		SW 250
Maximum power	P_{max}	250 Wp
Open circuit voltage	V_{oc}	37.8 V
Maximum power point voltage	V_{mpp}	31.1 V
Short circuit current	I_{sc}	8.28 A
Maximum power point current	I_{mpp}	8.05 A

شکل ۲۲ــ۱۲ــ برگه اطلاعات و شکل ظاهری یک نمونه پانل خورشیدی

CarGeek.Live

CarGeek.Live

۶ چهار مورد مزایای استفاده از نیروگاه بادی را شرح دهید.

۷ Geo به معنی .....و

Thermal به معنی..... است.

۸ کدام گزینه تولید انرژی را توسط زائدات حیوانی، پسماندهای شهری و غذایی وفاضلاب شهری بیان می‌کند؟

۱ـ Hydropower ۲ـ Biomass

۳ـ Geothermal ۴ـ Ocean Eneregy

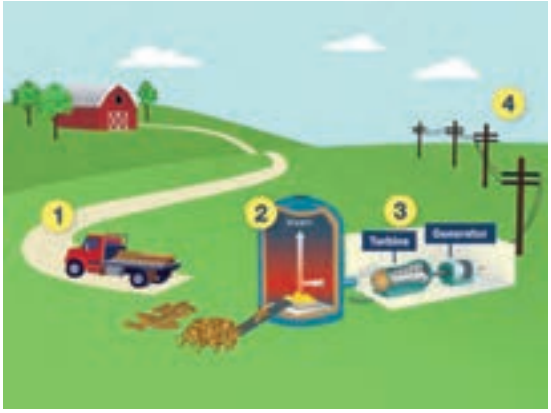

۹ شکل ۲۳ـ۱۲ـ چه نوع تولید انرژی را نشان می‌دهد؟ ۴ مرحله نشان داده شده در شکل را شرح دهید.

شکل ۲۳ـ۱۲ـ شکل سؤال ۹

پژوهش

در شکل ۲۴،۲۵،۲۶ـ۱۲ دو نمونه آسیاب بادی و یک نمونه نیروگاه «برق ـ بادی» نشان داده شده است. با مراجعه به سایت‌های اینترنتی، این دو سامانه را با هم مقایسه کنید. در ضمن بررسی نمایید اولین آسیاب بادی در کدام کشور ساخته شده و قدمت آسیاب بادی در ایران چند سال است.

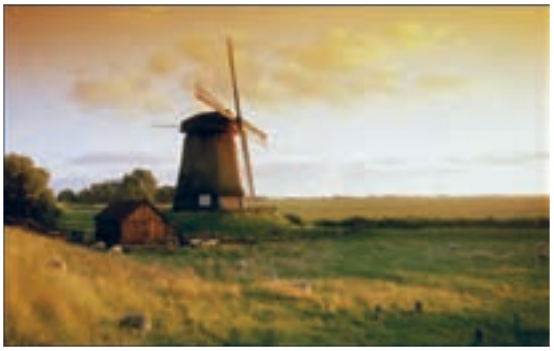

شکل ۲۴ـ۱۲ـ یک نمونه آسیاب بادی

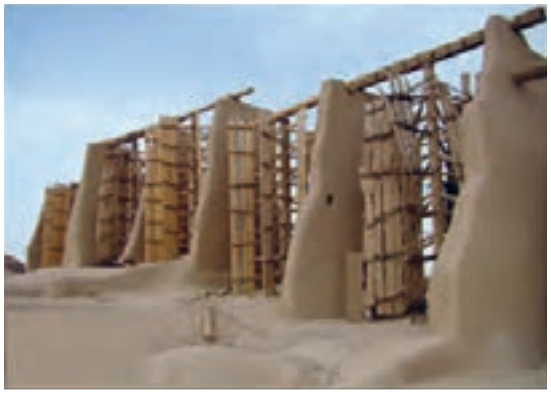

شکل ۲۵ـ۱۲ـ نمونه دیگری از آسیاب بادی

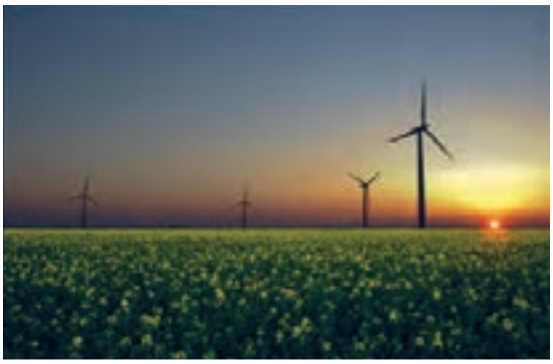

شکل ۲۶ـ۱۲ـ یک نمونه نیروگاه برق ـ بادی

پژوهش

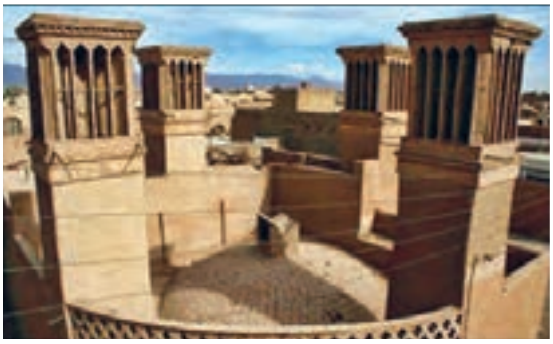

در شکل ۲۷ـ۱۲ یک نمونه بادگیر را که در مناطق کویری مورد استفاده قرار می‌گیرد مشاهده می‌کنید. بررسی کنید که قدمت و دلیل استفاده از این بادگیرها در ایران چیست؟ نتیجه را به کلاس ارائه نمائید.

شکل ۲۷ـ۱۲ـ یک نمونه بادگیر مناطق کویری

CarGeek.Live

CarGeek.Live

ارزشیابی شایستگی پودمان ۴ : کار و توان الکتریکی

رشته تحصیلی : الکترونیک		پایه : دهم		سال تحصیلی : ۹۷ــ۱۳۹۶		
کد رشته : ۷۱۴۱۰		کد درس :		کد کتاب : ۲۱۰۲۷۵		
عنوان پودمان	تکالیف عملکردی (واحدهای یادگیری)	استاندارد عملکرد	نتایج ممکن	شاخص تحقق		نمره
پودمان ۴ : کار و توان الکتریکی	۱ــ انرژی و توان	۱ــ مفاهیم مرتبط با کار و توان الکتریکی		اجرای همه بندها و ارائه نمونه‌های جدید از انرژی‌های نو	بالاتر از حد انتظار	۳
		۲ــ محاسبه توان و ضریب بهره در مدار		اجرای بند ۲، ۳ و ۴	در حد انتظار	۲
	۲ــ انرژی‌های نو	۳ــ محاسبه هزینه برق مصرفی		اجرای ۱ یا ۲ بند	پایین‌تر از حد انتظار	۱
		۴ــ انرژی‌های نو				
	نمره مستمر از ۵					
	نمره شایستگی پودمان					
	نمره پودمان از ۲۰					

ــ نمره شایستگی پودمان منحصراً شامل نمرات ۱، ۲ یا ۳ است.

ــ زمانی هنرجو شایستگی کسب می‌کند که در ارزشیابی پودمان حداقل نمره شایستگی ۲ را اخذ کند.

ــ حداقل نمره قبولی پودمان ۱۲ از ۲۰ است.

ــ نمره کلی درس زمانی لحاظ می شود که هنرجو در کلیه پودمان‌ها، شایستگی مورد نیاز را کسب نماید.

CarGeek.Live

CarGeek.Live

CarGeek.Live

CarGeek.Live

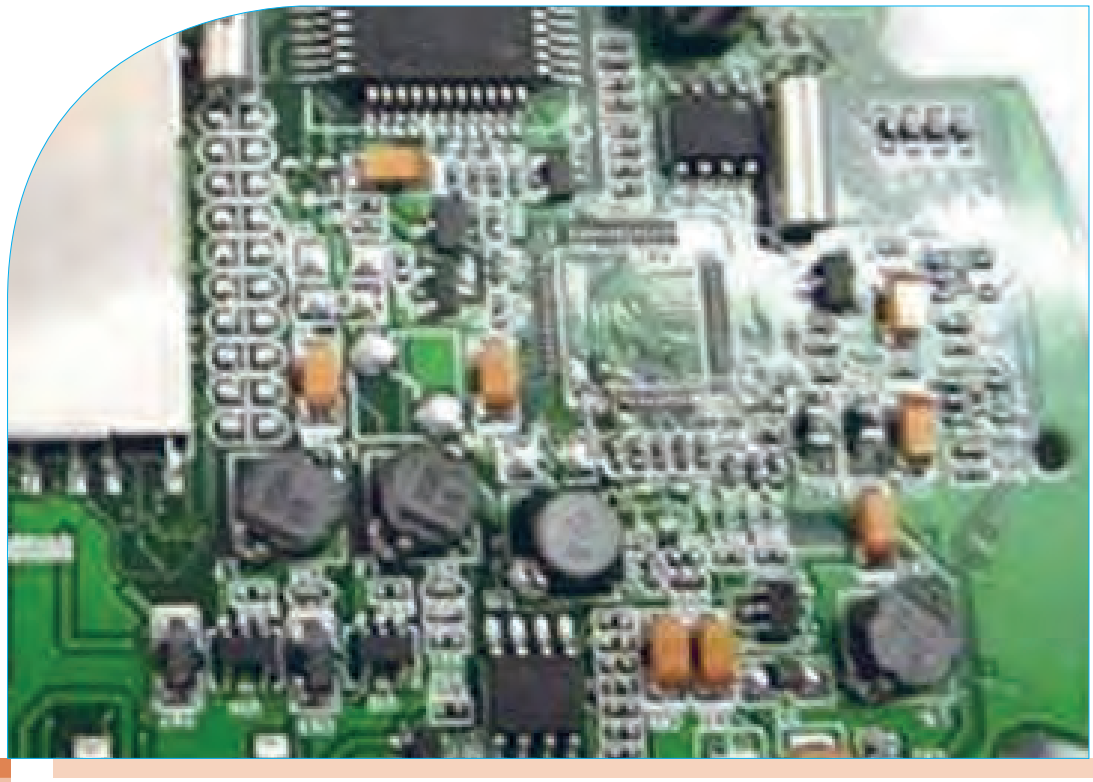

پودمان پنجم

الکترونیک و کاربرد آن

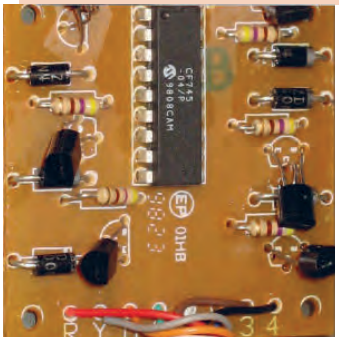

واحد یادگیری ۱۳ : کسب شایستگی لازم در شناخت رفتار و عملکرد دیود در مدارهای الکترونیکی و استفاده از روابط مربوطه برای انجام محاسبات ساده و انطباق آن با محاسبات نرم‌افزاری.

واحد یادگیری ۱۴ : کسب شایستگی لازم در شناخت رفتار و عملکرد ترانزیستور در تحلیل مدارهای الکترو نیکی و استفاده از روابط مربوطه برای انجام محاسبات ساده و انطباق آن با محاسبات نرم‌افزاری.

CarGeek.Live

CarGeek.Live

واحد یادگیری ۱۳

دیود

۱ــ۱۳ــ نیمه‌هادی‌ها

به عناصری که اتم‌های آن در مدار آخر خود چهار الکترون دارند «نیمه‌هادی» گویند. نیمه‌هادی‌ها در صفر مطلق (۲۷۳ °C−) تقریباً عایق هستند. در درجه حرارت معمولی (۲۵°C) انرژی حرارتی محیط باعث آزاد شدن تعدادی از الکترون‌های لایه ظرفیت می‌شود و هدایت الکتریکی در جسم بالا می‌رود. البته افزودن ناخالصی هم می‌تواند هدایت الکتریکی جسم را بالا ببرد. عناصری نظیر کربن، سیلیکون و ژرمانیوم جزء نیمه‌هادی‌ها به شمار می‌آیند. دو عنصر نیمه‌هادی سیلیکون و ژرمانیوم در برق و الکترونیک کاربرد فراوان دارند.

پژوهش

بررسی کنید آیا عنصری وجود دارد که در صفر مطلق هادی باشد؟ نتیجه را به کلاس درس ارائه دهید.

۲ــ۱۳ــ ساختمان اتمی سیلیکون و ژرمانیوم

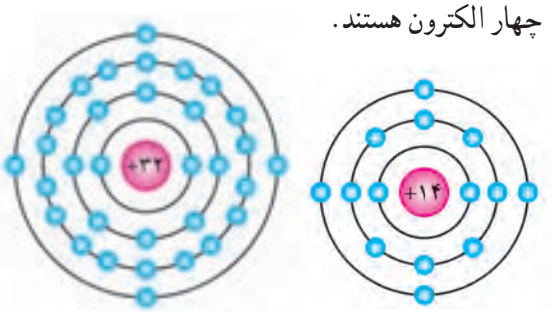

سیلیکون دارای عدد اتمی ۱۴ است. یعنی دارای ۱۴ پروتون و ۱۴ الکترون است. ژرمانیوم دارای عدد اتمی ۳۲ است، یعنی ۳۲ پروتون و ۳۲ الکترون دارد. در شکل ۱ــ۱۳ ساختمان اتمی سیلیکون (Si) و ژرمانیوم (Ge) نشان داده شده است.

هر دو عنصر سیلیکون و ژرمانیوم در لایه ظرفیت دارای چهار الکترون هستند.

الف ــ سیلیکون

ب ــ ژرمانیوم

شکل ۱ــ۱۳ــ ساختمان اتمی سیلیکون و ژرمانیوم

۳ــ۱۳ــ پیوند اشتراکی (کووالانس) در اتم‌های سیلیکون و ژرمانیوم

هرگاه اتمی در مدار آخر خود دارای هشت الکترون باشد مدار آن کامل بوده، از نظر شیمیایی حالت پایداری پیدا می‌کند. نیمه‌هادی‌ها و عایق‌ها تمایل به دریافت الکترون و تکمیل مدار آخر خود دارند.

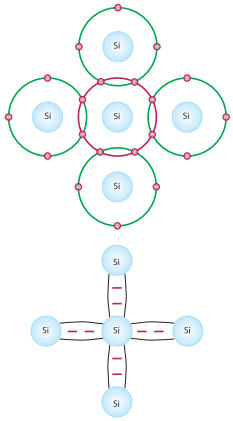

چون اتم سیلیکون و ژرمانیوم در مدار آخر خود چهار الکترون دارند، می‌خواهند مدار آخر خود را کامل کنند. برای این منظور هر اتم یک الکترون با اتم مجاور به اشتراک می‌گذارد. (الکترون‌های ظرفیت هر اتم علاوه بر اینکه به دور هسته خود در گردش هستند، به دور هسته اتم مجاور هم گردش می‌کنند). این نوع پیوند بین اتم‌ها را "پیوند اشتراکی" یا "کووالانس" گویند. در شکل ۲ــ۱۳ پیوند اشتراکی بین اتم‌های سیلیکون را مشاهده می‌کنید.

البته پیوند بین اتم‌های ژرمانیوم نیز مشابه اتم‌های سیلیکون است. چون هر اتم در مدار آخر خود هشت الکترون دارد و دارای حالت پایدار بوده و در صفر مطلق کریستال سیلیکون و ژرمانیوم الکترون آزاد ندارند و عایق هستند.

شکل ۲ــ۱۳ــ پیوند اشتراکی بین اتم‌های سیلیکون

CarGeek.Live

CarGeek.Live

۴ــ۱۳ــ ایجاد حفره (Hole)

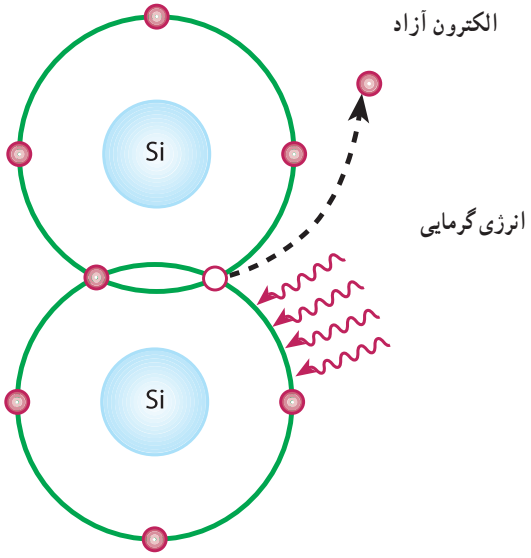

انرژی‌های خارجی نظیر حرارت می‌توانند باعث شکسته شدن پیوند شوند و در نتیجه الکترون از قید هسته آزاد گردد. آزاد شدن یک الکترون از مدار ظرفیت، یک جای خالی الکترون ایجاد می‌کند که به این جای خالی الکترون حفره می‌گویند. در شکل ۳ــ۱۳ الکترون آزاد و محل خالی آن یعنی حفره نشان داده شده است. چون محل خالی الکترون می‌تواند یک الکترون آزاد نزدیک به خود را جذب کند، مانند یک بار مثبت عمل می‌کند.

شکل ۳ــ۱۳ــ الکترون آزاد و محل خالی آن حفره

۵ــ۱۳ــ جریان الکترون‌های آزاد

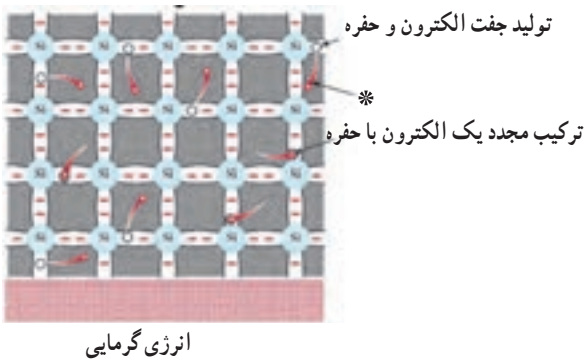

الکترون‌های آزاد شده در کریستال به صورت نامنظم حرکت می‌کنند. اگر بصورت اتفاقی الکترونی به حفره‌ای نزدیک شود جذب حفره می‌گردد. به این ترتیب تا زمانی که نیرویی از خارج اعمال نشود، حرکت الکترون‌ها و جذب آن‌ها به وسیله حفره‌ها در کریستال به طور نا منظم ادامه می‌یابد. در شکل ۴ــ۱۳ چگونگی تولید زوج «الکترون ــ حفره» و ترکیب مجدد الکترون با حفره نشان داده شده است.

شکل ۴ــ۱۳ــ تولید زوج «الکترون ــ حفره»

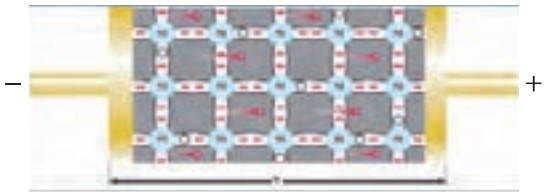

وقتی مطابق شکل ۵ــ۱۳ ولتاژی به دوسر کریستال متصل شود، الکترون‌های آزاد به طرف قطب مثبت باتری حرکت می‌کنند و شارشی را در مدار بوجود می‌آورند که ناشی از حرکت الکترون‌هاست و به این شارش جریان الکترون‌ها گویند.

شکل ۵ــ۱۳ــ جریان الکترون‌ها

۶ــ۱۳ــ جریان حفره‌ها

وقتی در اتم حفره‌ای وجود دارد به دلیل آنکه حفره گرایشی به جذب الکترون دارد از اتم مجاور الکترونی را جذب می‌کند، اما جای الکترون جذب شده حفره جدیدی ایجاد می‌گردد. به این ترتیب به نظر می‌رسد وقتی الکترون از چپ به راست حرکت می‌کند حفره از راست به چپ در حرکت است. این جریان فرضی را جریان حفره‌ها می‌نامند.

۷ــ۱۳ــ افزودن ناخالصی به کریستال نیمه‌هادی

چون تعداد الکترون‌های آزاد و حفره‌های ایجاد شده در کریستال نیمه‌هادی سیلیکون و ژرمانیوم در اثر انرژی گرمایی به اندازه کافی نیست و از این نیمه‌هادی‌ها نمی‌توان برای ساختن قطعاتی نظیر دیود یا ترانزیستور استفاده کرد. برای افزایش هدایت نیمه‌هادی به آن ناخالصی اضافه می‌کنند.

CarGeek.Live

CarGeek.Live

ناخالص کردن نیمه‌هادی به دو شکل با اتم پنج ظرفیتی و سه ظرفیتی صورت می‌گیرد.

۸ــ۱۳ــ ناخالص کردن کریستال نیمه‌هادی با اتم پنج ظرفیتی (نیمه‌هادی نوع N)

هرگاه یک عنصر پنج ظرفیتی مانند ارسنیک (As)، آنتیموان (Sb) یا فسفر (P) را که در لایه ظرفیت خود پنج الکترون آزاد دارند، به کریستال سیلیسیوم یا ژرمانیوم اضافه کنیم، اتم ناخالص با چهار اتم سیلیسیوم مجاور خود تشکیل پیوند اشتراکی می‌دهد. از طرفی در لایه ظرفیت آنتیموان (Sb) یک الکترون می‌تواند به راحتی از قید هسته آزاد شود و به صورت الکترون آزاد درآید، به این ترتیب با افزودن هر اتم ناخالصی یک الکترون آزاد در کریستال ایجاد می‌شود. پس با تغییرتعداد اتم‌های ناخالصی، می‌توان تعداد الکترون‌های آزاد کریستال را کنترل کرد.

علاوه بر الکترون‌های آزادی که در اثر افزودن اتم‌های ناخالصی پنج ظرفیتی به کریستال به‌وجود می‌آیند، تعداد کمی‌الکترون نیز در اثر انرژی گرمایی محیط از قید هسته آزاد می‌شوند و جای خالی آن‌ها حفره ایجاد می‌گردد.

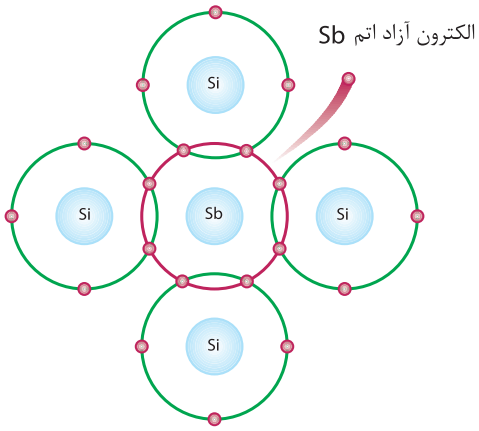

در این فرآیند، اتم ناخالص ۵ ظرفیتی که یک الکترون آزاد به کریستال می‌دهد، به صورت یون مثبت در می‌آید. لذا به این اتم کریستال «اهداکننده» یا «Donor» می‌گویند، (شکل ۶ــ۱۳).

شکل ۶ــ۱۳ــ اتم Donor

به این کریستال که حامل‌های اکثریت برای هدایت الکتریکی در آن الکترون‌ها هستند، کریستال نوع N می‌گویند. در شکل ۷ــ۱۳ الکترون‌ها و حفره‌های کریستال نوع N نشان داده شده است.

یادآور می‌شود که در مجموع کریستال N از نظر بار الکتریکی خنثی است، زیرا مجموع بارهای مثبت و منفی موجود درآن با هم برابرند.

کار گروهی

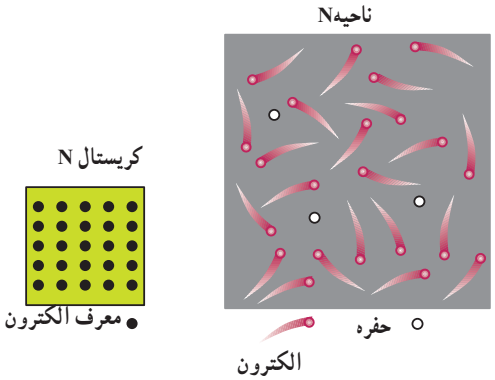

با توجه به شکل ۶ــ۱۳ و ۷ــ۱۳ چگونگی افزودن اتم سه ظرفیتی و تشکیل کریستال نوع P را بررسی کنید و نتیجه را در کلاس به بحث بگذارید.

شکل ۷ــ۱۳ــ الکترون‌ها و حفره‌ها در کریستال نوع N

بارش فکری

جدول ۱ــ۱۳ را از طریق بارش فکری به بحث بگذارید.

جدول ۱ــ۱۳ــ جمع‌بندی

جمع‌بندی کریستال نوع N	جمع‌بندی کریستال نوع P
۱ــ حامل‌های اکثریت الکترون است و دراثر افزودن نا خالصی پنج ظرفیتی به وجود می‌آید.	۱ــ حامل‌های اکثریت حفره است و دراثر افزودن نا خالصی سه ظرفیتی به وجود می‌آید.
۲ــ حامل‌های اقلیت حفره است و دراثرحرارت به وجود می‌آید.	۲ــ حامل‌های اقلیت الکترون است و دراثرحرارت به وجود می‌آید.
در صورت اتصال ولتاژ به کریستالN یا P، جریان کل از مجموع حامل‌های اکثریت و اقلیت شکل می‌گیرد. چرا؟	
به عبارت دیگر : **حامل‌های اقلیت + حامل‌های اکثریت =جریان کل**	
ناشی از حامل‌های اکثریت I +	ناشی از حامل‌های اقلیت I_T= I

CarGeek.Live

CarGeek.Live

فیلم

فیلم چگونگی تشکیل پیوند را ملاحظه کنید.

۹ــ۱۳ــ اتصال PN (دیود پیوندی ــ Junction Diode)

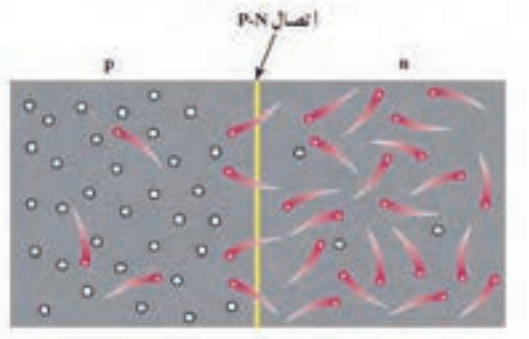

هرگاه دو کریستال نیمه‌هادی نوع N و P به هم اتصال یابند، الکترون‌های آزاد نیمه‌هادی نوع N که در نزدیک محل اتصال PN قرار دارند به منطقه P نفوذ کرده و با حفره‌های کریستال نوع P ترکیب می‌شوند. به این ترتیب تعدادی از حفره‌ها و الکترون‌ها از بین می‌روند و شرایط خاصی را به‌وجود می‌آورند. در شکل ۸ ــ۱۳ ترکیب الکترون‌ها با حفره‌ها نشان داده شده است.

شکل ۸ــ۱۳ــ پیوند PN

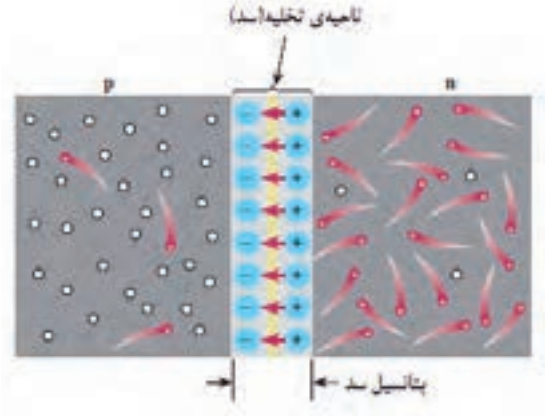

عبور یک الکترون از محل اتصال سبب ایجاد یک جفت یون می‌شود. هنگامی که ناحیه N یک اتم پنج ظرفیتی، الکترونی از دست می‌دهد، آن اتم به یون مثبت تبدیل می‌شود. در مقابل در ناحیه P اتم‌های سه ظرفیتی الکترون دریافت می‌کنند و تبدیل به یون منفی می‌شوند. ترکیب پی‌درپی الکترون‌ها با حفره‌ها در محل پیوند، تعداد زیادی یون مثبت و منفی را ایجاد می‌کند. این یون‌ها در کریستال ثابت هستند و نمی‌توانند مانند الکترون‌های آزاد حرکت کنند. بنابراین در محل پیوند ناحیه‌ای به‌نام لایه تخلیه به وجود می‌آید که در آن حامل‌های هدایت الکتریکی یعنی الکترون‌ها و حفره‌ها، وجود ندارد. به ناحیه تخلیه ناحیه سد هم گفته می‌شود.

یون‌های مثبت و منفی در ناحیه تخلیه سبب ایجاد میدان الکتریکی می‌شود و نمی‌گذارد الکترون‌های آزاد از محل اتصال عبور کند. هرگاه میدان ایجاد شده به حدی برسد که مانع عبور الکترون از محل اتصال شود، ولتاژی بین دو کریستال P و N به وجود می‌آید. ولتاژ ایجاد شده در ناحیه تخلیه، پتانسیل سد نام دارد و مقدار آن برای دیود سیلیکونی حدود ۰/۷ و برای دیود ژرمانیوم حدود ۰/۲ ولت است. در شکل ۹ــ۱۳ ناحیه تخلیه و پتانسیل سد نشان داده است. به پیوند PN، دیود (Diode) یا دو قطبی می‌گویند زیرا از دو کریستال P و N تشکیل شده است.

شکل ۹ــ۱۳ــ ناحیه تخلیه (سد)

۱۰ــ۱۳ــ ولتاژ بندی یا بایاس (Bias) دیود

اتصال ولتاژ به دیود را ولتاژبندی یا بایاس کردن (Biasing) دیود می‌نامند. اتصال ولتاژ به دیود به دو صورت امکان پذیر است.

الف ــ دیود در بایاس مستقیم (موافق ــ Forward Bias) :

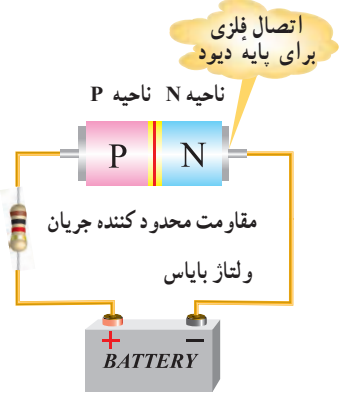

اگر نیمه‌هادی نوع P را به قطب مثبت باتری و نیمه‌هادی نوع N را به قطب منفی آن متصل کنیم، دیود در بایاس مستقیم قرار می‌گیرد. (شکل ۱۰ــ۱۳).

شکل ۱۰ــ۱۳ــ پیوند PN در بایاس موافق

CarGeek.Live

CarGeek.Live

ب ــ دیود در بایاس معکوس (مخالف ــ Reverse Bias) :

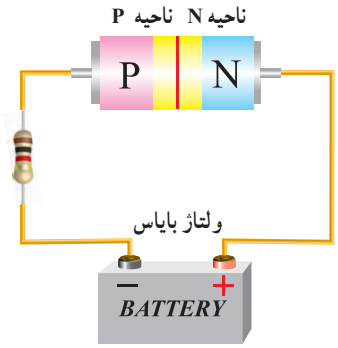

در صورتی که نیمه‌هادی نوع P را به قطب منفی باتری و نیمه‌هادی نوع N را به قطب مثبت آن وصل نماییم، این حالت را بایاس معکوس می‌نامند. (شکل ۱۱ــ۱۳).

شکل ۱۱ــ۱۳ــ پیوند PN در بایاس مخالف

۱۱ــ۱۳ــ رفتار دیود در بایاس مستقیم :

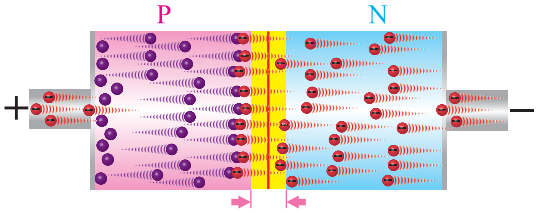

شکل ۱۲ــ۱۳ تصویر پیوند دیود (PN) را در هنگام اتصال باتری در بایاس مستقیم نشان می‌دهد.

شکل ۱۲ــ۱۳ــ رفتار دیود در بایاس مستقیم

کار گروهی

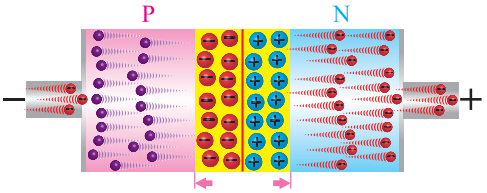

با توجه به لایه سدکه در شکل‌های ۱۲ــ۱۳ و ۱۳ــ۱۳ می‌بینید، با اعضاء گروه، رفتار دیود در بایاس مستقیم و بایاس معکوس را مورد تجزیه و تحلیل قرار دهید و نتیجه را به کلاس ارائه کنید.

شکل ۱۳ــ۱۳ــ بایاس معکوس (مخالف)

بارش فکری

رفتار دیود در در بایاس مستقیم و بایاس معکوس در مدارهای الکتریکی چه کاربردی می‌تواند داشته باشد؟

۱۲ــ۱۳ــ منحنی مشخصه ولت آمپر دیود در بایاس مستقیم

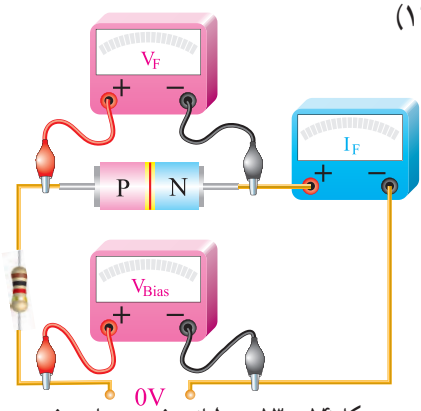

اگر دیودی را در بایاس مستقیم قرار دهیم و ولتاژ متصل شده به آن را به تدریج از صفر ولت افزایش دهیم و جریان عبوری از دیود را به وسیله میلی‌آمپرمتر اندازه بگیریم، در ولتاژ صفر جریان عبوری از دیود صفر است.(شکل ۱۴ــ۱۳)

شکل ۱۴ــ ۱۳ ــ ولتاژ صفر ــ جریان صفر

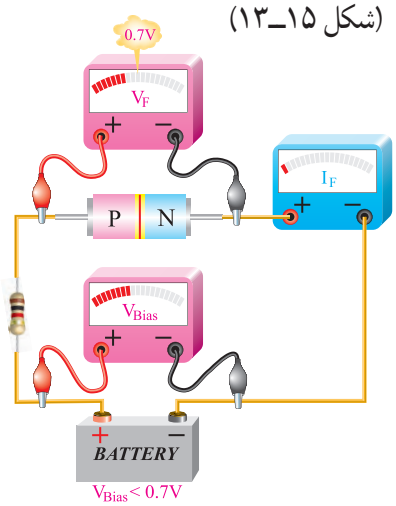

با افزایش ولتاژ جریان عبوری از دیود هم افزایش می‌یابد. هنگامی‌که ولتاژ بایاس برای یک دیود سیلیکونی کم‌تر از ۰/۷ ولت است، جریان بسیار ناچیزی از دیود عبور می‌کند. (شکل ۱۵ــ۱۳)

شکل ۱۵ــ۱۳ــ ولتاژ کمتر از ۰/۷ ولت، جریان بسیار کم

CarGeek.Live

CarGeek.Live

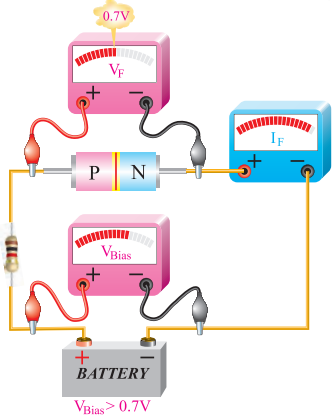

اگر ولتاژ بایاس زیاد شود (یعنی پتانسیل خارجی بیشتر از ۰/۷ ولت شود)، این پتانسیل بر پتانسیل سد غلبه می‌کند و سد شکسته می‌شود و سرانجام جریان عبوری از دیود به‌طور ناگهانی افزایش می‌یابد. برای محدود کردن جریان عبوری از دیود لازم است مقاومتی را با آن به صورت سری ببندیم، شکل(۱۶ــ۱۳).

شکل ۱۶ــ۱۳ــ ولتاژ بیشتر از ۰/۷ ولت، از دیود جریان عبور می‌کند.

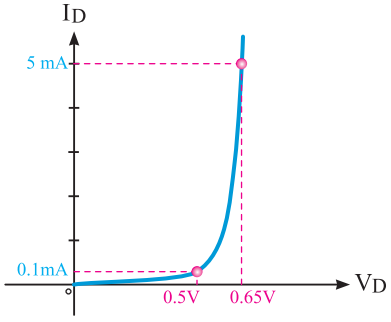

چنان‌چه در محورهای مختصات، به محور x مولفه ولتاژ و به محور y مؤلفه جریان را اختصاص دهیم، با استفاده از مقادیر مختلف اندازه‌گیری شده، می‌توانیم منحنی مشخصه دیود را ترسیم کنیم. شکل ۱۷ــ۱۳ منحنی ولت‌آمپر دیود در بایاس موافق نشان داده شده است.

شکل ۱۷ــ۱۳ــ منحنی ولت‌آمپر دیود در بایاس موافق

نرم افزار

با استفاده از نرم‌افزاری که در اختیار دارید، مدار بایاسینگ دیود را ببندید وآن را تجربه کنید.

۱۳ــ۱۳ــ منحنی مشخصه ولت آمپر دیود در بایاس معکوس

اگر دیود را به طور معکوس بایاس کنیم جریان بسیار ناچیز نشتی از دیود می‌گذرد. با افزایش ولتاژ معکوس، در یک ولتاژ معین که «ولتاژ شکست دیود» (breakdown) نامیده می‌شود. در این حالت جریان عبوری از دیود به سرعت افزایش می‌یابد و دیود آسیب می‌بیند.

فیلم

فیلم دیود در ولتاژ موافق و مخالف و چگونگی ترسیم منحنی دیود را ببینید.

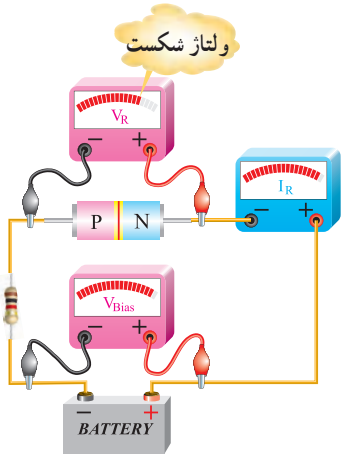

شکل ۱۸ــ۱۳ حالتی را نشان می‌دهدکه ولتاژ بایاس دیود به حد ولتاژ شکست رسیده است. در این حالت جریان عبوری از دیود به شدت افزایش یافته است.

شکل ۱۸ــ۱۳ــ ولتاژ شکست دیود در بایاس مخالف

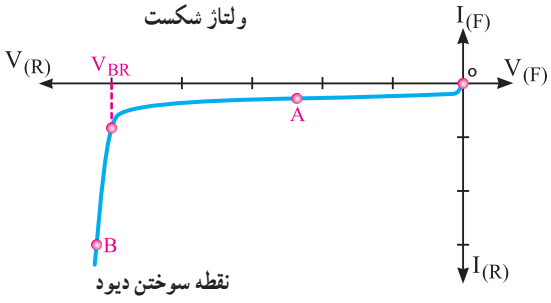

در شکل ۱۹ــ۱۳ منحنی مشخصه ولت آمپر دیود در گرایش معکوس نشان داده شده است.

پژوهش

با مراجعه به منابع مختلف درباره جریان نشتی دیود پژوهش کنید و نتیجه را در کلاس به بحث بگذارید.

CarGeek.Live

CarGeek.Live

نرم افزار

با استفاده از یک دیود زنر(zener) موضوع شکست دیود را در ولتاژ مخالف تجربه کنید.

شکل ۱۹ــ۱۳ــ منحنی ولت ــ آمپردیود در بایاس مخالف

۱۴ــ۱۳ــ علامت اختصاری و شکل ظاهری دیود معمولی

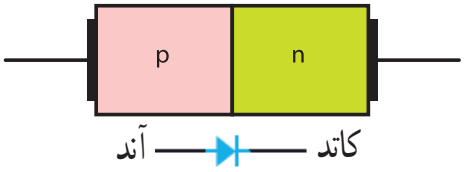

در شکل ۲۰ــ۱۳ ساختمان کریستالی و علامت اختصاری یک دیود معمولی نشان داده شده است.

شکل ۲۰ــ۱۳ــ ساختمان کریستالی و علامت اختصاری دیود

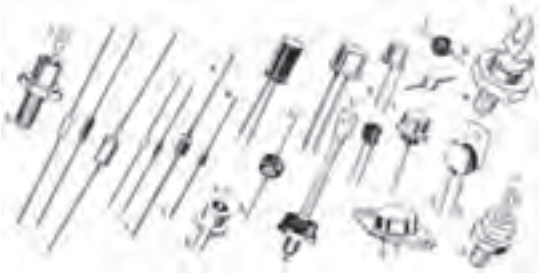

نیمه‌هادی نوع P آند و نیمه‌هادی نوع N کاتد نام دارد. همان‌گونه که دیده می‌شود علامت اختصاری دیود مانند یک پیکان از سمت آند به جانب کاتد بوده که معرف این نکته است که جریان قرار دادی به راحتی از سمت آند به کاتد عبور می‌کند. در شکل ۲۱ــ۱۳ شکل ظاهری چند نمونه دیود را مشاهده می‌کنید. در این شکل پایه‌های آند و کاتد برخی از دیودها روی شکل ظاهری آن‌ها نشان داده شده است.

شکل ۲۱ــ۱۳ــ شکل ظاهری چند نمونه دیود

جست‌وجو کنید

آیا از نظر شکل ظاهری انواع دیگری از دیودها وجود دارد؟ نتیجه را به کلاس ارائه دهید.

۱۵ــ۱۳ــ بررسی دیود در حالت ایده‌آل

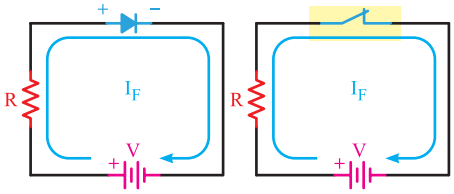

چون دیود در بایاس مستقیم جریان را به راحتی عبور می‌دهد و در بایاس معکوس جریان بسیار ناچیز از دیود عبور می‌کند، پس در حالت ایده‌آل در بایاس مستقیم مانند هادی و در بایاس معکوس مانند عایق عمل می‌کند. عملکرد دیود را در حالت ایده‌آل در بایاس موافق می‌توان با یک کلید وصل مقایسه کرد. در بایاس معکوس یک دیود ایده‌آل مانند یک کلید باز عمل می‌کند. در شکل ۲۲ــ۱۳ دیود ایده‌آل در بایاس موافق نشان داده شده است. مقاومت R در مدار به عنوان محدودکننده جریان بکاررفته است.

شکل۲۲ــ۱۳ــ دیود ایده‌آل در بایاس موافق

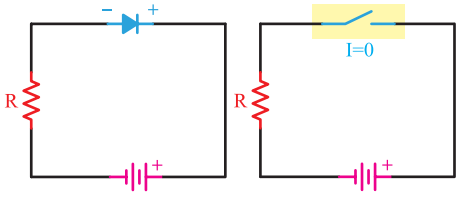

هم چنین در شکل ۲۳ــ۱۳ معادل دیود ایده‌آل در بایاس مخالف نشان داده شده است.

شکل ۲۳ــ۱۳ــ دیود ایده‌آل در بایاس مخالف

۱۶ــ۱۳ــ انواع دیودهای نیمه‌هادی و نمایشگرها

انواع متعددی از دیودهای پیوندPN وجود دارند که از لحاظ نوع کار، مشخصّه و زمینه کاربرد با هم متفاوت‌اند. از انواع این دیودها، می‌توان دیود اتصال نقطه‌ای، دیود زنر، دیود نوردهنده (LED) و دیود واراکتور، فتو دیود،

CarGeek.Live

CarGeek.Live

دیود شاتکی، دیود منتشرکننده اشعه مادون قرمز، دیود لیزری و دیود جریان ثابت را نام برد.

دیود یک‌سوکننده معمولی (Rectifiers Diods)

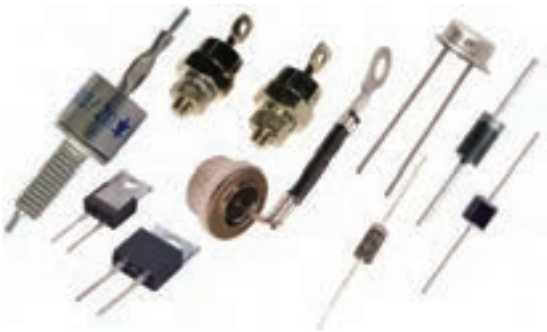

این نوع دیود برای یک‌سوسازی یا یک طرفه کردن ولتاژهای متناوب (معمولاً سینوسی) به کار می‌رود و با جریان متوسط (I_F) حدود ۵۰ mA تا ۱۰۰۰ آمپر ساخته می‌شود. دیودهای یک‌سوکننده معمولی در محدوده فرکانس ۵۰ یا ۶۰ هرتز کار می‌کنند. لذا برای یک‌سوسازی فرکانس‌های بالاتر باید از دیودهای سریع استفاده شود. شکل ۲۴ـ۱۳ شکل ظاهری چند نمونه از دیود یک‌سوکننده معمولی را نشان می‌دهد.

شکل ۲۴ـ۱۳ـ چند نمونه دیود یک‌سوکننده معمولی

پژوهش

دیودهای ولتاژ زیاد (high voltage) حداکثر دارای چه ولتاژ و جریانی هستند؟

دیود اتصال نقطه‌ای (Point Contact Diode)

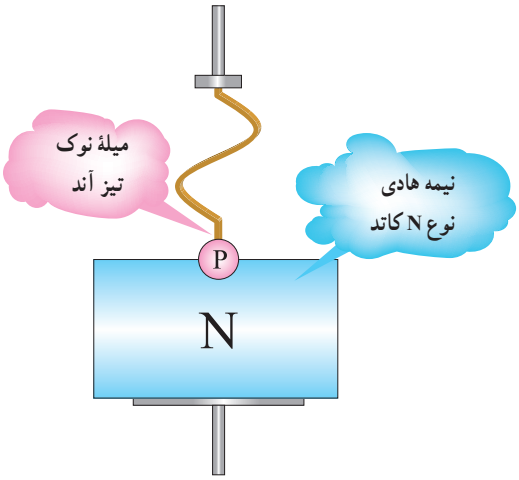

اگر بخواهیم دیودها را در فرکانس‌های بالا به کار ببریم، باید ظرفیت خازنی آنها را در بایاس مخالف کم کنیم. برای کم کردن ظرفیت خازن، ساده‌ترین راه، کم کردن سطح اتصال هادی‌ها و سطح اتصال محل پیوند است. بر این اساس دیودهای اتصال نقطه‌ای برای فرکانس‌های بالا ساخته می‌شود. شکل ۲۵ـ۱۳ ساختمان ساده یک دیود اتصال نقطه‌ای را نشان می‌دهد.

نکته

معمولاً مشخصات فنی و کاربرد دیودها را با توجه به شماره فنی آن در برگه اطلاعات دیود (data sheet) می‌نویسند. برگه‌های اطلاعات با شماره دیود از شبکه‌های مجازی از جمله سایت alldatasheet . com قابل بارگیری است.

شکل ۲۵ـ۱۳ـ نمایش ساختمان دیود اتصال نقطه‌ای

دیود زنر (Zener Diode)

ساختمان دیود زنر: دیود زنر، مانند دیود معمولی از دو نیمه‌هادی نوع P و N ساخته می‌شود. اگر یک دیود معمولی را در بایاس معکوس اتصال دهیم و ولتاژ معکوس را اضافه نماییم، در یک ولتاژ خاص، دیود در بایاس معکوس به حد ولتاژ شکست می‌رسد و دیود آسیب می‌بیند. دانشمندی به‌نام زنر (zener) اقدام به ساخت نوعی دیود نمود که می‌تواند در ولتاژ شکست کار کند و دوباره به حالت اولیه برگردد. در این دیودها ولتاژ شکست را ولتاژ «زنر» می‌نامند.

پژوهش

با مراجعه به فضای مجازی درباره زندگی‌نامه zener تحقیق کنید و نتیجه را به کلاس ارائه دهید.

CarGeek.Live

CarGeek.Live

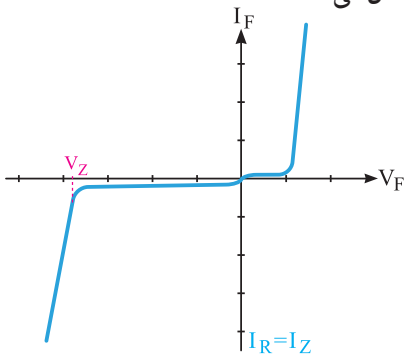

شکل ۲۶ــ۱۳ منحنی مشخصه «ولت ــ آمپر» یک دیود زنر را نشان می‌دهد.

شکل ۲۶ــ۱۳ــ منحنی مشخصه ولت‌ــآمپر

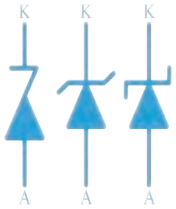

دیود زنر، در بایاس معکوس استفاده می‌شود. با توجه به این که ولتاژ زنر تقریباً در جریان‌های مختلف معکوس ثابت است. از این خاصیت جالب زنر، برای تثبیت ولتاژ استفاده می‌کنند. نمادهای فنی دیود زنر در شکل ۲۷ــ۱۳ و شکل ظاهری چند نمونه دیود را در شکل ۲۸ــ۱۳ ملاحظه می‌کنید.

شکل ۲۷ــ۱۳

پژوهش

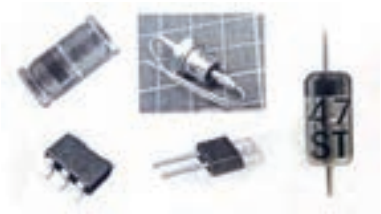

با مراجعه به فضای مجازی از جمله سایت roshd. ir مقادیر استاندارد دیودهای زنر را بیابید و به کلاس ارائه دهید. هم‌چنین موارد درج شده در کادر را ببینید و از صحت آن اطمینان حاصل کنید.

شکل ۲۸ــ۱۳

معمولاً مقدار تولرانس را روی بدنه دیود زنر می‌نویسند. برای تلرانس ۵ درصد از حرف C و برای تلرانس ۱۰ درصد از حرف D استفاده می‌کنند. مثلاً ولتاژ دیود زنر BZX ۳۲ / C۳ V۹، ۳/۹ ولت و تلرانس آن (C) ۵ درصد است. در نامگذاری دیود علامت V به جای ممیز بکار می‌رود.

توان زنر : جریانی که در بایاس معکوس، از دیود زنر عبور می‌کند اگر زیاد شود به سوختن دیود منجر می‌شود. مقدار جریان ماکزیممی‌که دیود زنر می تواند تحمل کند به توان دیود زنر و ولتاژشکست زنر بستگی دارد.

$$P_Z=I_Z\times V_Z$$

نکته

معمولاً مشخصات فنی و کاربرد دیودهای زنر را با توجه به شماره فنی آن در برگه اطلاعات دیود (data sheet) می‌نویسند. این موارد شامل توان مجاز، ولتاژ موافق و مخالف است. امروزه دیودهای زنر را همراه با سایر قطعات در داخل آی‌سی رگولاتور مانند ۷۸۰۵ قرار می‌دهند، این آی‌سی می‌تواند ولتاژ ۵ ولت و جریان یک آمپر تولید کند و جایگزین دیود زنر شود.

دیود جریان ثابت(Constant Current Diode)

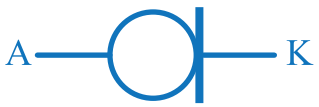

این دیود که به آن رگولاتور جریان گفته می‌شود برعکس دیود زنر که ولتاژ دوسرآن ثابت و جریان عبوری ازآن تغییر می‌کند، جریان را ثابت نگه می‌دارد. به عبارت دیگر از این دیود می‌توان به عنوان رگولاتور جریان استفاده کرد. نماد فنی دیود در شکل۲۹ــ۱۳ رسم شده است.

شکل ۲۹ــ۱۳ــ نماد مداری دیود جریان ثابت

CarGeek.Live

CarGeek.Live

نکته

معمولاً مشخصات فنی این نوع دیودکه شامل ولتاژ کار و جریان ثابت است را با توجه به شماره فنی آن در برگه اطلاعات دیود (data sheet) می‌نویسند.

جست‌وجو کنید

با مراجعه به فضای مجازی مشخصات دیودهای ۱N۵۳۱۴ و۱N۵۲۸۳ را پیدا کنید و به کلاس ارائه دهید.

دیود نوردهنده (LED) :Light Emitting Diode

همان‌طور که از نام LEDپیداست این دیود مولد نور است. دیود نوردهنده، ازدو قطعه نیمه‌هادی نوع N و P تشکیل شده است. هرگاه این دیود، در بایاس مستقیم قرار گیرد و شدت جریان عبوری از آن به اندازه کافی باشد، دیود از خود نور پخش می‌کند. نورLED در محل پیوند PN به وجود می‌آید. در شکل‌های ۳۰ـ۱۳ و۳۱ـ۱۳ چند نمونه LED و ساختمان داخلی و نماد فنی آن‌ها نشان داده شده است.

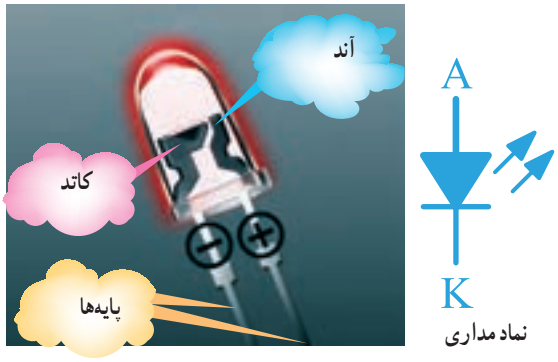

شکل ۳۰ـ۱۳ــ نماد فنی و ساختمان داخلی LED

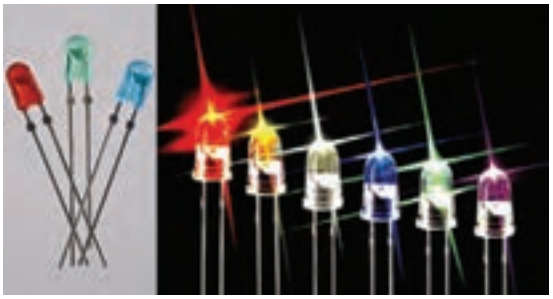

شکل ۳۱ـ۱۳ــ نمونه‌هایی از انواع LED

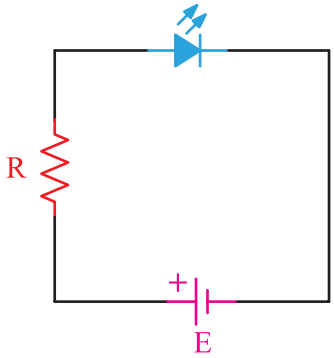

چنانچه مطابق شکل ۳۲ـ۱۳ LED را در بایاس مستقیم قرار دهیم، به شرط عبور جریان نامی از دیود، LED از خود نور پخش می‌کند. همواره برای محدود کردن جریان و ممانعت از سوختن دیود باید مقاومتی را با LED سری کنیم.

نکته

با استفاده از نرم‌افزار Electronic Assistance مقدار مقاومت سری با LEDها را با شرط داشتن جریان و ولتاژ نامی دیود و ولتاژ تغذیه، محاسبه و صحت آن را با نرم‌افزار دیگر بررسی و تجربه کنید.

شکل ۳۲ـ۱۳ــ نحوه بایاس نمودن LED

پژوهش

مشخصات فنی LED را با توجه به شماره فنی آن در برگه (data sheet) می‌دهند. در مورد LEDهای با شدت نور بالا HB = High Brightness پژوهش کنید و نتیجه را به کلاس ارائه دهید.

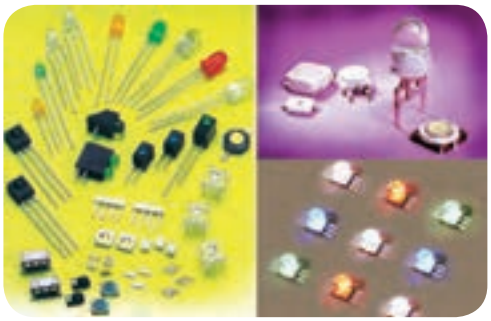

در شکل ۳۳ـ۱۳ چند نمونه LED نمایش داده شده است.

شکل ۳۳ـ۱۳ــ چند نمونه LED

CarGeek.Live

CarGeek.Live

LEDها در انواع گوناگون ساخته می‌شوند که به تشریح برخی از آنها می‌پردازیم :

LEDهای دو رنگ

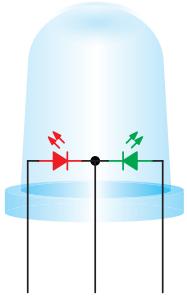

ساختار این نوع LEDها معمولاً ترکیبی از دوLED مجزا به رنگ‌های سبز و قرمز است که در داخل قطعه معمولی جاسازی شده است. LEDهای دو رنگ دارای سه پایه هستند، یکی از پایه‌ها مشترک و دو پایه دیگر هر کدام مربوط به LED های قرمز و سبز است. (شکل ۳۴ـ۱۳)

شکل ۳۴ـ۱۳ـ LED دو رنگ

با استفاده از نرم‌افزار چند نمونه LED را ببندید و عملکرد آن را تجربه کنید.

LEDهای سه رنگ

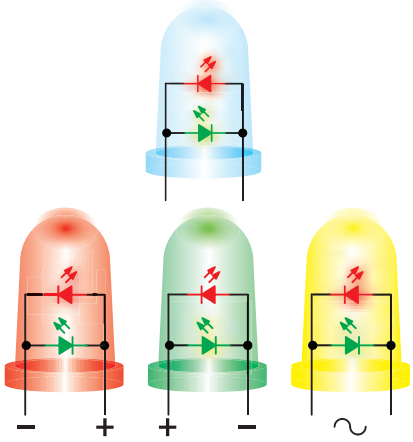

نوع دیگری از LED وجود دارد که دارای دو پایه هستند و سه رنگ مختلف را تولید می‌کنند. شکل ۳۵ـ۱۳یک نمونه LED دو پایه و چگونگی اتصال ولتاژ را به آن نشان می‌دهد.

شکل۳۵ـ۱۳ ـ LED سه رنگ دو پایه

پرسش : آیا با LED شکل ۳۴ـ۱۳ می‌توان سه رنگ تولید کرد؟

LED با نور فوق‌العاده زیاد

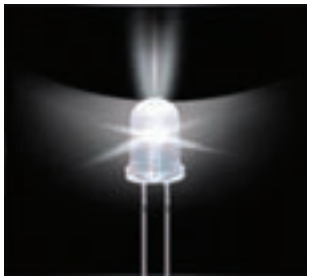

LEDهای با نور فوق‌العاده زیاد نوع دیگری از LED است که با نام Ultra Bright LED ساخته شده است. میزان نوردهی آنها فوق‌العاده زیاد است و ده‌ها برابر یک LED معمولی نور تولید می‌کنند. این LEDها در رنگ‌های آبی، سبز، قرمز و سفید در بازار یافت می‌شود. (شکل۳۶ـ۱۳)

شکل ۳۶ـ۱۳ ـ یک نمونه LED بانور فوق‌العاده زیاد

استفاده از LEDهای پر نور امروزه در سطح بسیار گسترده‌ای توسعه یافته است. استفاده از ریسه‌های LED، ترمز اتومبیل، تابلوی روان و نور تزئینی، تعدادی از موارد کاربرد LEDهای پرنور است. آرایه‌های LED پرنور سفید به تدریج جایگزین لامپ‌های فلورسنت می‌شوند، زیرا این نوع LEDها به‌راحتی در هوای بد نورافشانی می‌کنند و نور آنها صدبرابر بیشتر است. LED های پرنور سفید و رنگی به خانه‌ها، مغازه‌ها و مراکز تجاری نیز وارد شده‌اند و جای لامپ‌های کنونی را گرفته‌اند. همچنین این نوع LEDها وارد صنایع اتومبیل‌سازی نیز شده‌اند. در چراغ‌های جلوی خودروها از LEDهای پرنور استفاده می‌شود.

LED های ارگانیک Organic LED(OLED)

کلمه ارگانیک به معنای سازگاری با محیط و بدن انسان است. LEDهای ارگانیک از دو یا سه لایه مواد ارگانیک پلی‌مری ساخته شده‌اند که در اثر اعمال ولتاژ می‌توانند نور تولید کنند. در صورتی که آند و پایه اصلی نیز از مواد شفاف ساخته

CarGeek.Live

CarGeek.Live

شوند، نور از هر دو طرف پخش می‌شود. در این حالت می‌توانیم از OLEDها برای صفحات نوردهنده دوطرفه استفاده کنیم. برای ساختنOLEDها امروزه به‌راحتی می‌توان مانند پخش جوهر روی یک صفحه، OLEDها را روی یک پایه اصلی قرار داد. این تکنولوژی باعث شده است که بتوانند صفحات بزرگ نمایشگر را با لایه‌های بسیار نازک طراحی و تولید کنند.

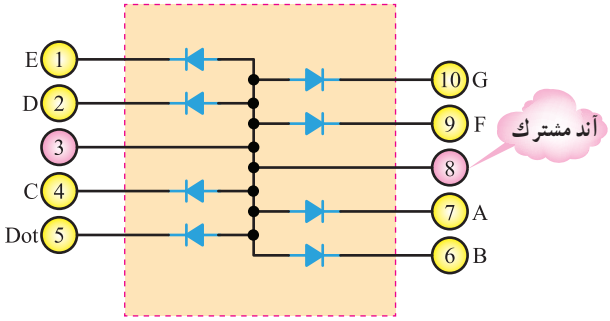

شکل۳۸ــ۱۳ ــ نمایشگر آند مشترک

پژوهش

با مراجعه به فضای مجازی انواع دیگر LED را بیابید و به کلاس ارائه کنید.

نمایشگر هفت قطعه‌ای (Segment ــ۷)

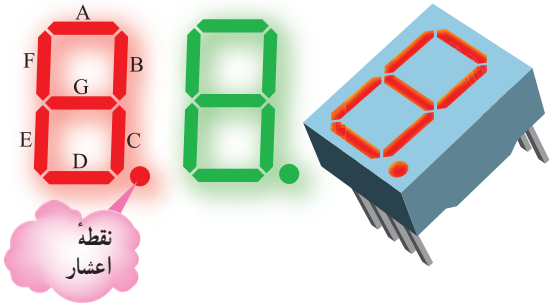

اگر هفت قطعه LED را به فرم خاص کنار هم قرار دهند، به شکل عدد ۸ انگلیسی در می‌آید که به وسیله آن می‌توان اعداد از ۰ تا ۹ انگلیسی و نیز برخی حروف نظیر A، B، C، D، E و F را نمایش داد. شکل ظاهری نمایشگر ۷ قطعه‌ای با نقطه اعشار را در شکل۳۷ــ۱۳ مشاهده می‌کنید.

شکل۳۷ــ۱۳ــ نمایشگر۷ قطعه‌ای

نمایشگر ۷ قطعه‌ای به دو صورت

- **آند مشترک (CommonAnode)**
- **کاتد مشترک(Common Cathode)**

ساخته می‌شوند. شکل ۳۸ــ ۱۳نمایشگر ۷ قطعه‌ای آند مشترک را نشان می‌دهد.

فعالیت

با توجه به نمایشگر هفت قطعه‌ای آند مشترک، نقشه مدار نمایشگرکاتد مشترک را رسم کنید.

نقشه مدار نمایشگر کاتد مشترک

نمایشگرهای ترکیبیLED

امروزه LEDها به طور گسترده برای نمایش پیام‌ها، علائم بزرگ و کوچک در فضاهای داخلی و خارجی و به عنوان تلویزیون صفحه بزرگ به کار می‌رود. نمایش سیگنال‌ها می‌تواند به صورت چند رنگ و تمام رنگی باشد. در نمایشگرهای تمام رنگی ازگروه‌های LED فشرده با نور زیاد که تشکیل نقطه نورانی رنگی را می‌دهند استفاده

CarGeek.Live

CarGeek.Live

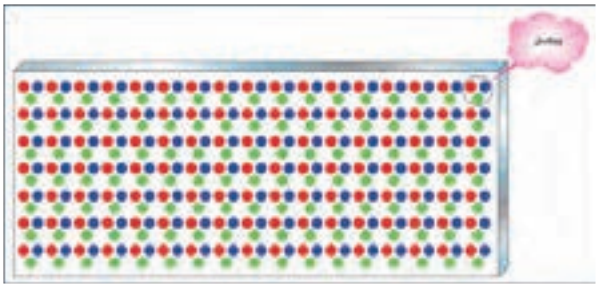

می‌شود. این نقاط رنگی را پیکسل (Pixel) می‌گویند. پیکسل‌ها از سه رنگ قرمز (R_Red) سبز(G_Green) و آبی(B_Blue) شکل می‌گیرند که اصطلاحاً آن را RGB می‌نامند. (شکل ۳۹ـ۱۳)

شکل ۳۹ـ۱۳ـ پیکسل‌های LED به کار رفته در صفحه نمایش

فتو دیود(Photo Diode)

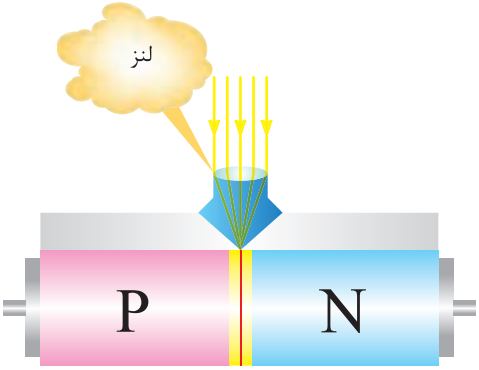

ساختمان فتو دیود، مانند یک دیود معمولی با پیوند PN است، با این تفاوت که محل پیوندPN را، جهت تابانیدن نور به آن از مواد پلاستیکی سیاه، نمی‌پوشانند. این ناحیه توسط شیشه یا پلاستیک شفاف پوشیده می‌شود تا نور بتواند به آسانی به آن بتابد. روی اکثر فتودیودها، یک لنز بسیار کوچک نصب می‌شود تا نور تابانیده شده به آن را متمرکز کند و به محل پیوند برساند. (شکل ۴۰ـ۱۳)

شکل ۴۰ـ۱۳ـ فتودیود همراه با لنز

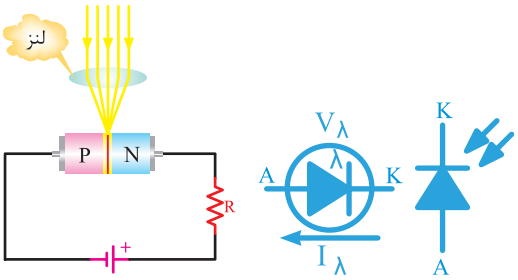

فتودیود همیشه در بایاس معکوس به کار می‌رود و با تابش نور به محل پیوند آن، جریان معکوس آن افزایش می‌یابد. افزایش جریان به علت شکستن پیوندها با انرژیِ نور است. شکل ۴۱ـ۱۳نماد فنی و چگونگی بایاس کردن دیود را نشان می‌دهد.

شکل ۴۱ـ۱۳ـ نماد و بایاس فتو دیود

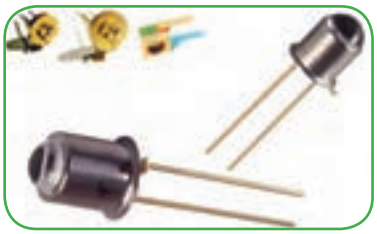

در شکل ۴۲ـ۱۳ شکل ظاهری چند نمونه فتودیود نشان داده شده است. از این دیود برای مواردی مانند تشخیص نور، سنجش نوردر دستگاه‌های نورسنج، شمارش سریع یا سوئیچ کردن استفاده می‌شود.

شکل۴۲ـ۱۳ـ شکل ظاهری چند نمونه فتودیود

نکته

مشخصات فنی و کاربرد فتو دیودها رابا توجه به شماره فنی آن در برگه اطلاعات دیود (data sheet) می‌نویسند.

دیود لیزری (Laser Diode) :

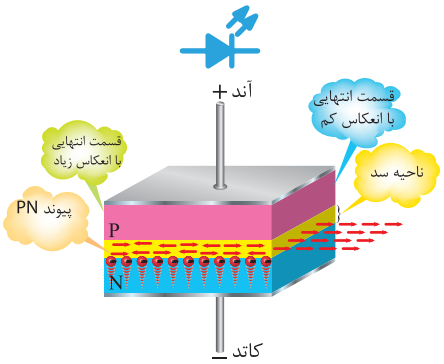

دیود لیزری دیودی است که می‌تواند نور تک رنگ تولید کند. نور لیزر را نور ذاتی یا نورخالص نیز می‌نامند. زیرا نور پخش شده یک نور با طول موج مشخص است. ساختمان داخلی و نماد فنی دیود لیزری را در شکل۴۳ـ۱۳مشاهده می‌کنید.

شکل۴۳ـ۱۳ـ ساختمان داخلی و نماد دیود لیزری

CarGeek.Live

CarGeek.Live

دیود خازنی (واراکتور) (Varactor)

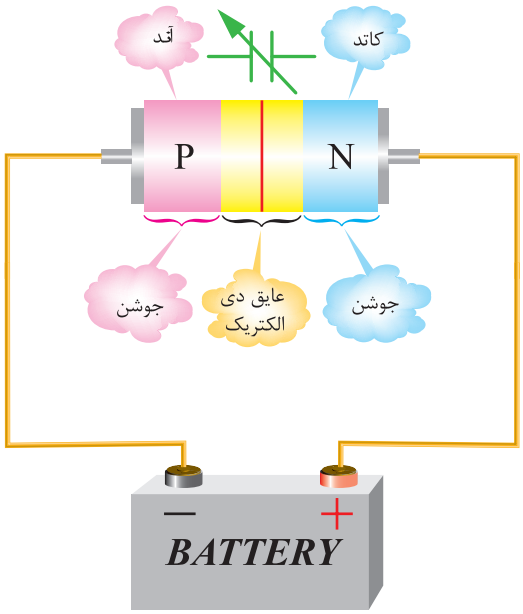

دیود خازنی، مانند یک دیود معمولی است و از دو قطعه نیمه‌هادی نوع P و N، که معمولاً از جنس سیلیسیوم است، ساخته می‌شود. همان‌طور که قبلاً یاد گرفتیم، یک دیود معمولی، بدون بایاس در محل پیوند، یک لایه سد دارد. این لایه به صورت یک عایق بین نیمه‌هادی P و N قرار می‌گیرد. اگر دو نیمه هادیP وN را به عنوان دو هادی و لایه سد را به عنوان عایق به حساب بیاوریم، این مجموعه عملاً یک خازن است که در منطقه تخلیه به وجود می‌آید. ظرفیت خازن منطقه تخلیه حدود پیکوفاراد (PF) است. (شکل ۴۴ـ۱۳)

شکل ۴۴ـ۱۳ ــ ایجاد ظرفیت خازنی در دیود واراکتور

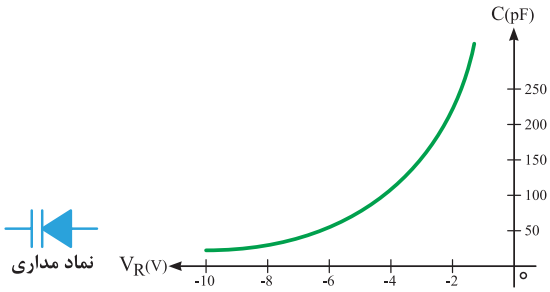

از دیودهای وارکتور، در مدارهای رادیو و تلویزیون به صورت یک خازن متغیر استفاده می‌شود، زیرا حجمی بسیار کم، ظریف و محکم دارند. شکل ۴۵ـ۱۳ منحنی تقریبی ظرفیت خازن نسبت به ولتاژ معکوس و نماد دیود خازنی را نشان می‌دهد.

شکل ۴۵ـ۱۳ ــ منحنی «ظرفیت ــ ولتاژ» و نماد دیود خازنی

دیود شاتکی(Schottky)

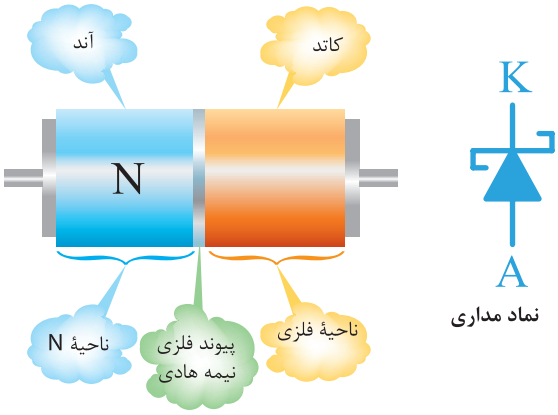

دیودهای معمولی اتصال PN، نمی‌توانند خیلی سریع قطع و وصل شوند. برای بالا بردن سرعت قطع و وصل در یک دیود در حد چند میلیارد بار در ثانیه، ازدیود شاتکی استفاده می‌کنند. ساختمان دیود شاتکی و نماد فنی آن در شکل ۴۶ـ۱۳ نشان داده شده است.

شکل ۴۶ـ۱۳ ــ ساختمان و نماد دیود شاتکی

CarGeek.Live

CarGeek.Live

الگوی پرسش (ارزشیابی واحد یادگیری ۱۳ از فصل پنجم) :

۱ خصوصیات و اصول کار دیود زنر را توضیح دهید.

۲ ولتاژ شکست و درصد خطای دیود زنر با شماره فنی BZX ۳۲ / C۳ V۹ چقدر است؟

۳ دیود واراکتور در چه بایاسی کار می‌کند؟ عامل متغیر در دیود واراکتور را نام ببرید.

۴ فتودیود در چه بایاسی کار می‌کند؟

۵ چه المانی می‌تواند جایگزین فتو دیود شود؟ نام ببرید.

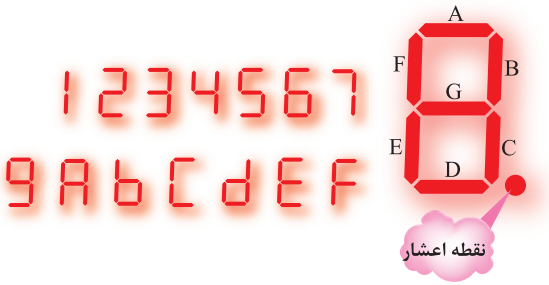

۶ برای نوشتن هر یک از اعداد و حروف شکل ۱۳ـ۴۷ کدام LEDها در هفت قطعه‌ای باید روشن شود؟

شکل ۱۳ـ۴۷ـ روشن کردن هفت قطعه‌ای

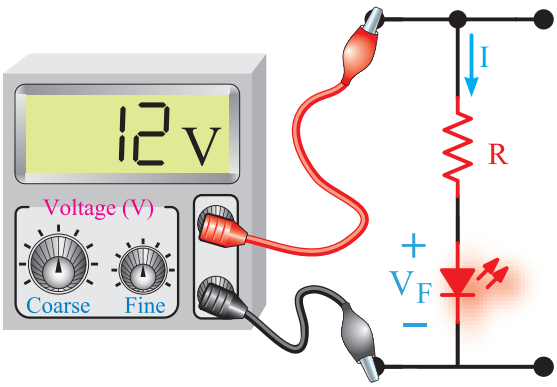

۷ درشکل ۱۳ـ۴۸ درصورتی که ولتاژ تغذیه E=۱۲ ولت باشد، مقدار R را طوری محاسبه کنید که LED نور مناسب داشته باشد.

V_F=۳V , I=۱۰mA

شکل ۱۳ـ۴۸ـ محاسبه مقاومت سری با LED

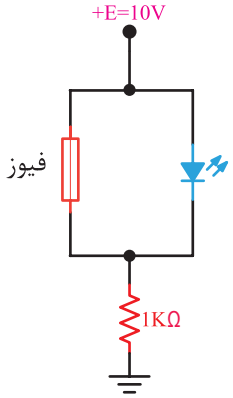

۸ در شکل ۱۳ـ۴۹، درصورتی که فیوز بسوزد یا سالم باشد، در نورLED چه تغییری به وجود می‌آید؟ شرح دهید.

شکل۱۳ـ۴۹ـ فیوز موازی با LED

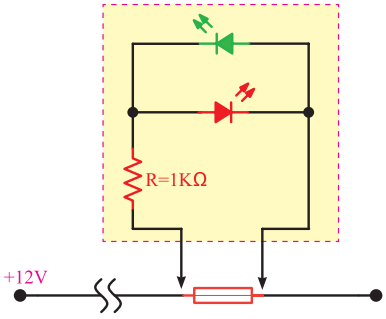

۹ درمدار شکل ۱۳ـ۵۰ اگر فیوز سوخته یا سالم باشد، در نور LED چه تغییری ایجاد می‌شود؟ شرح دهید. دو LED که به طور معکوس بسته شده‌اند چه نقشی در مدار دارند؟

شکل ۱۳ـ۵۰ـ تست فیوز توسط LED

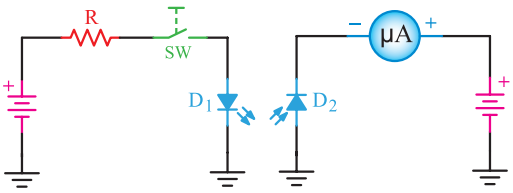

۱۰ در شکل ۱۳ـ۵۱ چنانچه کلید SW بسته شود، در صورتی که دیودهای D_1 و D_2 ازنظر نوری به هم کوپل شده باشند، چه تغییری در جریان میکروآمپرمتر رخ می‌دهد؟

شکل ۱۳ـ۵۱ـ کوپل نوری توسط دیود

CarGeek.Live

CarGeek.Live

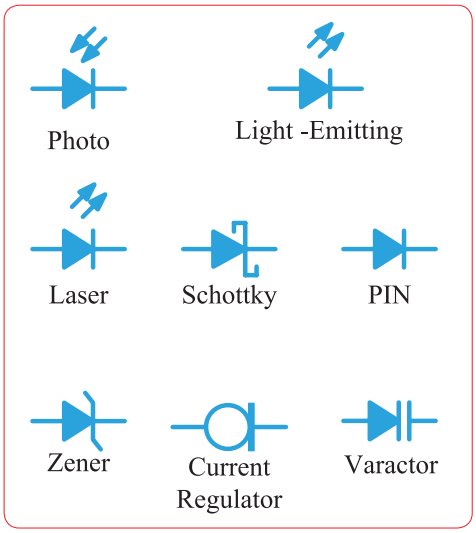

۱۱ هریک از دیودهای شکل ۵۲ـ۱۳ در چه بایاسی می‌توانند عمل کنند (موافق یا مخالف)؟

شکل ۵۲ـ۱۳ــ تعیین نوع بایاس در دیودها

۱۷ـ۱۳ــ کاربرد دیودها

در مطالب گذشته به شرح ساختمان، مشخصات و معرفی انواع دیودهای نیمه‌هادی پرداختیم. در ادامه با کاربرد دیود در مدارهای مختلف، ازجمله یک‌سوکننده‌های دیودی، چندبرابرکننده‌ها و تغییردهنده‌های شکل موج آشنا خواهید شد. هرچند محدوده کاربرد دیودها زیاد است ولی اصول کار آن در زمینه‌های مختلف یکسان است.

۱۸ـ۱۳ــ مدارهای یک‌سوکننده دیودی

مدارهای یک‌سوکننده دیودی، مدارهایی هستندکه ولتاژ متناوب را به ولتاژ مستقیم(یک طرفه) تبدیل می‌نمایند.

فیلم

فیلم یک‌سوکننده‌ها و صافی‌ها را ببینید.

به طور کلی سه نوع مدار یک‌سوکننده یک فازه وجود دارد.

۱ــ مدار یک‌سوکننده نیم‌موج Half wave rectifier

۲ــ مدار یک‌سوکننده تمام‌موج با ترانس سر وسط full wave rectifier

۳ ــ مدار یک‌سوکننده تمام موج‌پل Bridge rectifier

الف ــ مدار یک‌سوکننده نیم‌موج :

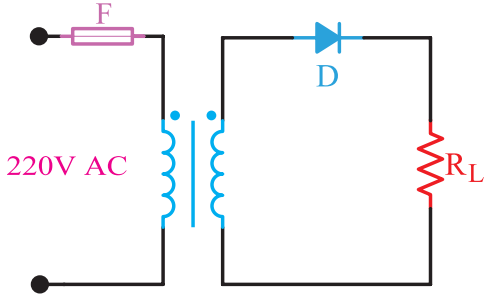

یک‌سوکننده‌های نیم موج، نیم سیکل مثبت یا نیم سیکل منفی را یک‌طرفه (یک‌سو) می‌کنند. شکل ۵۳ـ۱۳ مدار یک‌سوکننده نیم‌موج را نشان می‌دهد. در این مدار یک‌سوکننده و مدارات دیگر، فرض می‌شود که دیودهای به کار برده شده ایده‌آل هستند، یعنی، هیچ‌گونه افت ولتاژی در دو سر آنها به وجود نخواهد آمد، ولی در عمل حدود۰/۷ تا ۱/۵ ولت (بسته به جریان عبوری از دیود) در دو سردیود افت می‌کند.

شکل ۵۳ـ۱۳ــ یک‌سوساز نیم‌موج (دیود ایده‌آل)

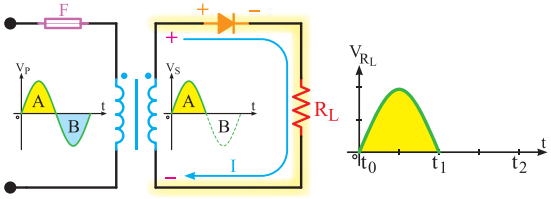

در مدار شکل ۵۳ـ۱۳، در مدت نیم سیکل مثبت ورودی، دیود در بایاس مستقیم قرار می‌گیرد و هادی است. لذا، جریان در نیم سیکل مثبت از دیود و مقاومت بار عبور می‌کند و مسیر خود را می‌بندد. بنابراین، تمام ولتاژ ثانویه ترانسفورماتور در نیم سیکل مثبت دو سر بار، ظاهر خواهد شد.(شکل۵۴ـ۱۳)

شکل ۵۴ـ۱۳ ــ در نیم سیکل مثبت دیود وصل است.

در مدت نیم سیکل منفی، دیود در بایاس معکوس قرار دارد و قطع است. لذا از مدار جریان عبور نمی‌کند. بنابراین، ولتاژ دو سر بار در نیم سیکل منفی، صفر است.

CarGeek.Live

CarGeek.Live

متوسط ولتاژ دو سر بار : اگر ولت‌متر جریان مستقیم (dc) را در دوسر بار قرار دهیم، ولت‌متر چه ولتاژی را نشان می‌دهد؟ همان‌طور که می‌دانیم، ولت‌متر جریان مستقیم، مقدار ولتاژ متوسط را و ولت‌متر جریان متناوب، مقدار ولتاژ مؤثر را نشان می‌دهد. چون در این مدار نوع ولتاژ مستقیم (یک طرفه) است. در این حالت ولت‌متر مقدار ولتاژ متوسط سیکل‌های یک‌سو شده را نشان خواهد داد. مقدار متوسط این ولتاژ یک طرفه، برابر است با :

$$V_{DC} = \frac{V_m}{\pi} = ۰/۳۱۸\ V_m$$

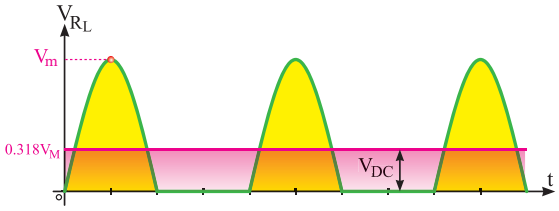

درشکل ۵۵ـ۱۳ مقدار ولتاژ متوسط(dc) نشان داده شده است.

شکل ۵۵ـ۱۳ـ ولتاژ متوسط یک‌سوساز نیم‌موج

مثال۱

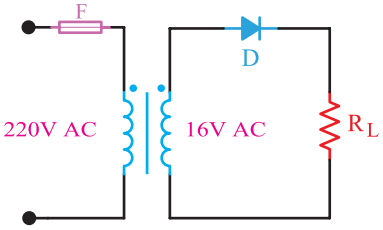

ـ مقدار ولتاژ dc شکل ۵۶ـ۱۳چه قدر است؟ ولتاژ مؤثر ثانویه ترانسفورماتور ۱۶ ولت است و دیود نیز ایده‌آل فرض می‌شود.

شکل ۵۶ـ۱۳ـ محاسبه ولتاژDC در یک‌سوساز نیم‌موج

$$V_{dc} = ۰/۳۱۸ \times V_m$$

$$V_m = \sqrt{۲} \times V_e = ۱/۴۱ \times ۱۶ = ۲۲/۵۶V$$

$$V_{dc} = ۰/۳۱۸ \times V_m = ۰/۳۱۸ \times ۲۲/۵۶ = ۷/۱۷V$$

نوع دیگری از یک‌سوسازها وجود دارند که تمام موج، یعنی نیم سیکل مثبت و منفی را یک‌سو می‌کنند. در این یک‌سوسازها معدل ولتاژ دو سر بار، (مقدار ولتاژ متوسط خروجی) دو برابر ولتاژ یک‌سو شده نیم‌موج است، یعنی :

$$V_{dc} = ۲\frac{V_m}{\pi} = ۲ \times (۰/۳۱۸V_m) = ۰/۶۳۶V_m$$

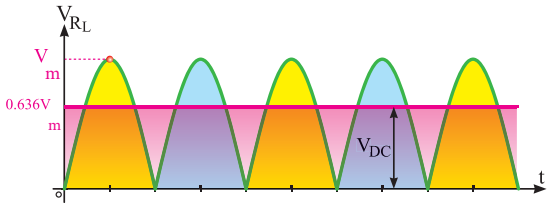

شکل ۵۷ـ۱۳ـ معدل ولتاژ دو سر بار را در یک‌سوساز تمام‌موج نشان می‌دهد.

شکل ۵۷ـ۱۳ـ ولتاژ متوسط یک‌سوساز تمام‌موج

بارش فکری

چگونگی عملکرد یک‌سوساز تمام‌موج با ترانس سر وسط را به طور اجمالی با دیدگاه ترکیب دو یک‌سوساز نیم‌موج، مورد بحث قرار دهید.

مقادیر حد در دیودها : حداکثر ولتاژ معکوس دو سر دیود (Peak Inverse Voltage =PIV) :

همان‌طور که می‌دانیم، یکی از پارامترهای مهم مشخصات الکتریکی دیود، تحمل حداکثر ولتاژی است که در بایاس معکوس دوسر دیود قرار می‌گیرد. باید دید در یک‌سوکننده نیم‌موج حداکثر ولتاژی که دو سر دیود در بایاس معکوس قرار می‌گیرد تا دیود نسوزد، چقدر است؟

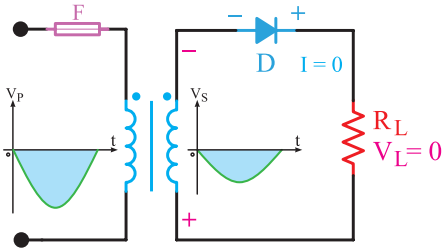

باتوجه به شکل۵۸ـ۱۳ هنگامی‌که دیود در بایاس معکوس قرار دارد (در نیم سیکل منفی) جریان در مدار صفر و افت ولتاژ دو سر بار نیز صفر است. لذا، تمام ولتاژ نیم سیکل منفی در دو سردیود قرار می‌گیرد.

CarGeek.Live

CarGeek.Live

شکل ۵۸ــ۱۳ــ ولتاژ دیود درباياس معکوس

حداکثر این ولتاژ برابر با حداکثر دامنه (Vm) است. ولتاژ معکوسی که دو سر دیود قرار می‌گیرد با حروف PIV و به صورت رابطه زیر برای یک‌سوساز نیم‌موج نشان داده شده است.

$$PIV = V_{max}$$

PIV = Peak Inverse Valtage

نکته

با توجه به شماره فنی دیود، در برگه اطلاعات دیود (data sheet) یکی از مشخصات فنی دیودکه مقدار ولتاژ معکوس قابل تحمل توسط دیود (PIV) را می‌نویسند.

ب ــ مدار یک‌سوساز تمام‌موج پل: نوع دیگری از یک‌سوکننده تمام‌موج، یک‌سوکننده پل است. شکل ۵۹ــ۱۳یک مدار یک‌سوکننده پل را همراه با شکل موج یک‌سوشده، نشان می‌دهد. تصویر نرم‌افزاری این مدار را، که توسط مولتی‌سیم بسته شده است، در شکل ۶۰ــ۱۳ مشاهده می‌کنید.

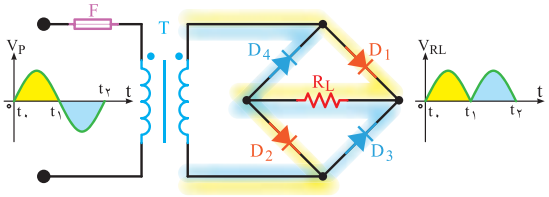

شکل ۵۹ــ۱۳ــ یک‌سوساز تمام‌موج پل

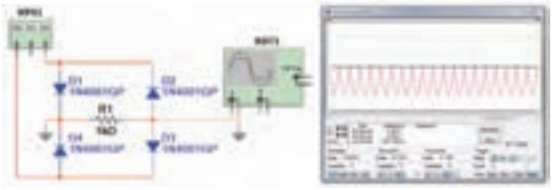

شکل ۶۰ــ۱۳ــ یک‌سوساز تمام‌موج پل در نرم‌افزار

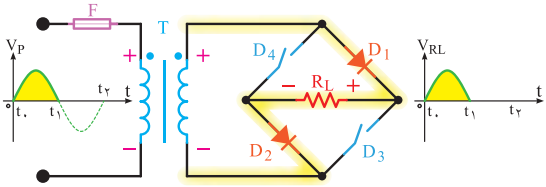

همان‌طوری که از شکل ۵۹ــ۱۳ پیداست، در این مدار یک‌سوکننده، ازچهار دیود و یک سیم‌پیچ برای ولتاژ ثانویه ترانسفورماتور استفاده شده است. با توجه به شکل۶۱ــ۱۳، در مدت نیم سیکل مثبت، دیودهای D_1 وD_2 در باياس مستقیم و دیودهای D_3 و D_4 در باياس معکوس قرار دارند. بنابراین، جریان از دیود D_1 و بار R_L و دیود D_2 مسیر خود را می‌بندند. با توجه به اینکه دیودها ایده‌آل فرض شده‌اند، لذا تمام ولتاژ ثانویه ترانسفورماتور دردو سر بار ظاهر می‌شود.

شکل۶۱ــ۱۳ــ رفتاریک‌سوساز پل دیود درنیم سیکل مثبت

کار گروهی

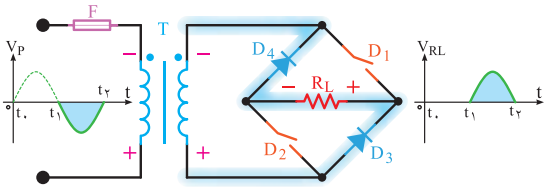

با توجه به شکل۶۲ــ۱۳ عملکرد دیود در نیم سیکل منفی را به صورت کار گروهی در کلاس به بحث بگذارید و نتایج را به کلاس ارائه کنید.

شکل۶۲ــ۱۳ــ رفتاریک‌سوساز پل دیود در نیم سیکل منفی

CarGeek.Live

CarGeek.Live

مقدار ولتاژ متوسط یک‌سوساز پل نیز برابر با یک‌سوکننده تمام‌موج با ترانس سر وسط است.

$$V_{dc}=۰/۶۳۶\ V_m$$

پاسخ دهید : در مدار یک‌سوکننده پل، حداکثر ولتاژی که در بایاس معکوس دو سر هر دیود قرار می‌گیرد، برابر با V_m است. چرا؟

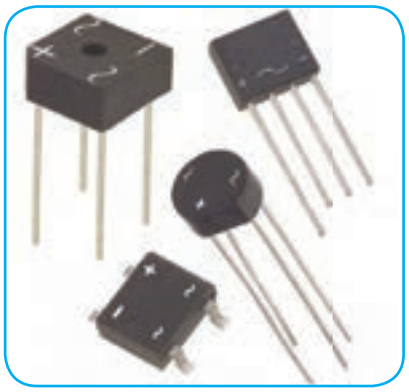

معمولاً چهار عدد دیود مجزا از هم را که به صورت پل بسته می‌شوند، به صورت قطعه یکپارچه می‌سازند. شکل۶۳ـ۱۳ نمونه‌هایی از این نوع پل دیود را نشان می‌دهد. این قطعه دارای چهار پایه است، دو پایه آن را با علامت (~) مشخص می‌کنند (ولتاژ متناوب به این دو پایه وصل می‌شود). دو پایه دیگر پل، ولتاژ خروجی و یک‌سوشده را به ما می‌دهد که با علامت (+) (قطب مثبت) و (ـ) (قطب منفی) مشخص می‌شود.

شکل۶۳ـ۱۳ـ نمونه‌هایی از پل دیود

پژوهش

با مراجعه به فضای مجازی، برگه اطلاعات یک نمونه دیودپل را بیابید، بارگیری کنید و مشخصات مهم کاربرد آن را استخراج و به کلاس ارائه دهید.

بارش فکری

یک‌سوساز نیم‌موج و پل را با هم مقایسه کنید و نتایج را در یک جدول دسته‌بندی کرده و به کلاس ارائه دهید.

۱۹ـ۱۳ـ صافی‌ها (Filters)

همان‌طورکه دیدیم، توسط دیودها می‌توان ولتاژ متناوب را به ولتاژ یک طرفه (dc) تبدیل نمود، اما این ولتاژ یک‌سو شده دارای نوسان‌هایی است (فرکانس ۱۰۰ هرتز در یک‌سوکننده تمام‌موج و ۵۰ هرتز در یک‌سوکننده نیم‌موج). در الکترونیک بیشتر به یک ولتاژ ثابت نیاز داریم. برای این‌که بتوانیم این ولتاژ نوسان‌دار را به یک ولتاژ ثابت تبدیل کنیم، باید از قطعاتی استفاده کنیم که بتوانند انرژی الکتریکی را در خود ذخیره کنند و در زمان مناسب، انرژی ذخیره شده را به مصرف‌کننده پس بدهند. المان‌هایی که می‌توانند انرژی را در خود ذخیره کنند سلف و خازن هستند. در توان‌های کم از خازن و در توان‌های زیاد از سلف استفاده می‌شود. ضمن اینکه در توان‌های بالا یک‌سوکننده‌های چند فازه را به‌کار می‌برند.

در مدارهای الکترونیکی، برای ثابت کردن ولتاژ یک‌سو شده، کمتر از سلف استفاده می‌شود، زیرا سلف دارای حجم، وزن و قیمت زیاد است، لذا خازن را که دارای حجم کم و قیمت ارزان‌تر است به کار می‌برند.

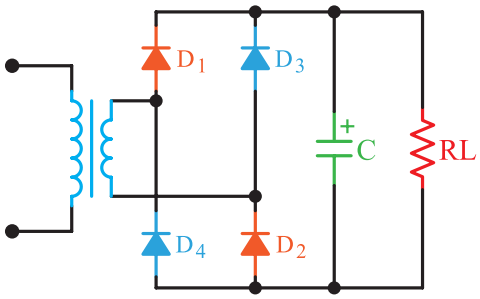

صافی خازنی : زمانی که خازن به صورت صافی به کار می‌رود به طور موازی با بار قرار می‌گیرد. (شکل۶۴ـ۱۳)

شکل۶۴ـ۱۳ـ مدار یک‌سوساز پل با صافی خازن

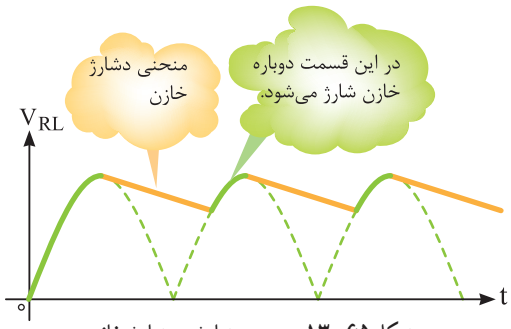

شکل۶۵ـ۱۳منحنی شارژ و دشارژ خازن را نشان می‌دهد. مشاهده می‌شود شکل موج دو سر بار دارای ضربان است.

CarGeek.Live

CarGeek.Live

شکل ۶۵ــ۱۳ــ منحنی شارژ و دشارژ خازن

پژوهش

برای کاهش ضربان (ریپل) موج دو سر بار چه راهکاری وجود دارد؟ در این مورد تحقیق کنید و نتیجه را به کلاس ارائه دهید.

۲۰ــ۱۳ــ چند برابرکننده‌های ولتاژ

با استفاده از دیود و خازن می‌توان، ضمن یک‌سو کردن ولتاژ متناوب، آن را چند برابر نیز نمود. کاربرد چند برابرکننده‌ها، در مواردی است که جریان زیاد مورد نیاز نباشد (حدود چند صد میکروآمپر). چند برابرکننده‌ها معمولاً در ولتاژهای بسیار بالا (حدود کیلوولت) به کار می‌روند. مواردی مانند قسمت ولتاژ زیاد (high voltage) تلویزیون‌ها و مانیتورهای قدیم، دستگاه‌های پزشکی و خودرو از مواردی هستند که نیاز به ولتاژ زیاد دارند. در این دستگاه‌ها ولتاژی درحدود ۲۵ کیلو ولت مورد نیاز است. ابتدا ولتاژی حدود ۵ کیلو ولت را توسط ترانسفورماتور ایجاد می‌کنند، سپس آن را توسط یک مدار ۵ برابرکننده به مقدار حدود ۲۵ کیلو ولت می‌رسانند. مزایای این عمل صرفه‌جویی در حجم و قیمت ترانسفورماتور افزاینده ولتاژ است. زیرا عایق کاری ترانسفورماتور ۲۵ کیلو ولت مشکل است، ضمن اینکه میدان‌های مغناطیسی زیادی را در اطراف خود تولید می‌نماید. همچنین ولتاژ معکوس در دیودهای به کار رفته در مدارهای یک‌سوکننده در مقایسه با دیودهای چند برابرکننده، کاهش می‌یابد. در این قسمت جهت آشنایی به تشریح اجمالی مدارهای ۲، ۳ و ۴ برابرکننده، می‌پردازیم.

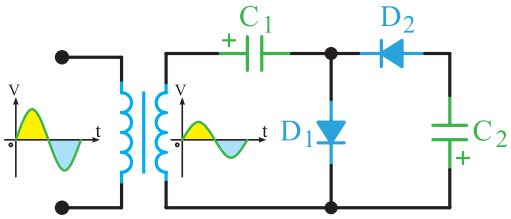

الف ــ دو برابر کننده‌های ولتاژ : شکل ۶۶ــ۱۳ یک مدار دو برابرکننده ولتاژ نیم‌موج را نشان می‌دهد.

شکل ۶۶ــ۱۳ــ مدار دو برابرکننده ولتاژ

در این مدار، بعد از چند سیکل خازن C_1 تا ماکزیمم ولتاژ ثانویه ترانسفورماتور(V_m) و خازن (C_2) تا $2V_m$ شارژ می‌شود. از توضیح چگونگی شارژ خازن‌ها صرف‌نظر شده است.

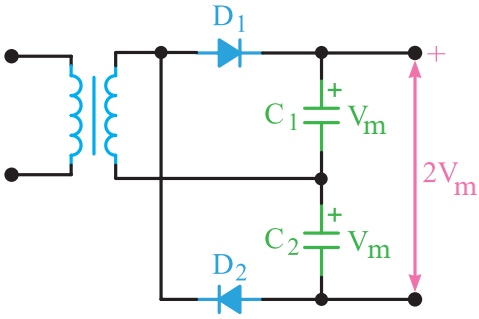

نوع دیگر مدار دو برابرکننده ولتاژ، درشکل ۶۷ــ۱۳ رسم شده است. این مدار، دو برابرکننده ولتاژ تمام‌موج نام دارد.

شکل ۶۷ــ۱۳ــ نوع دیگری از مدار دو برابرکننده ولتاژ

بارش فکری

عملکرد مدار شکل ۶۷ــ۱۳ را از طریق بارش فکری تجزیه و تحلیل کنید.

ب ــ مدارهای سه و چهار برابرکننده ولتاژ :

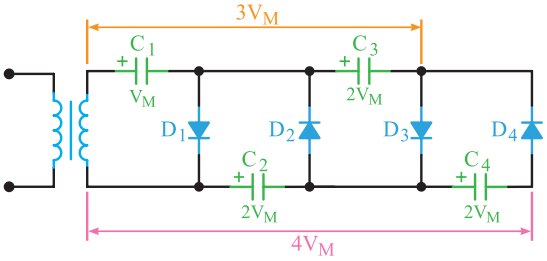

در شکل ۶۸ــ۱۳ یک مدار سه و چهار برابرکننده ولتاژ نشان داده شده است. در حقیقت این مدار، یک مدار دو برابرکننده ولتاژ است که در صفحات پیش مورد بررسی

CarGeek.Live

CarGeek.Live

قرار گرفت. با این تفاوت که به ازای هر یک برابر افزایش ولتاژ، یک خازن و یک دیود به آن اضافه شده است. این مدار می‌تواند با اضافه شدن متوالی دیودها و خازن‌ها به عنوان مدارهای پنج و شش برابرکننده، به کار آید.

شکل۶۸ــ۱۳ــ مدار سه وچهار برابرکننده ولتاژ

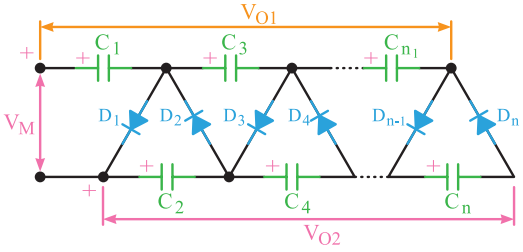

شکل ۶۹ــ۱۳،یک مدار n برابرکننده را نشان می‌دهد. خازن‌های ردیف بالا، نمایشگر ضرایب فرد مقدار شارژ، نسبت به ابتدای مدار و خازن‌های ردیف پایین، نمایشگر ضرایب زوج مقدار شارژ، نسبت به ابتدای مدار است. امروزه اغلب مدارهای چند برابرکننده را به صورت یکپارچه (ماجول modular) می‌سازند.

شکل ۶۹ــ۱۳ــ مدار n برابرکننده ولتاژ

کار با نرم‌افزار

حداقل دو نمونه از مدارهای چند برابرکننده را با نرم‌افزار تجربه کنید.

فیلم

فیلم مدارهای برش‌دهنده و قیچی‌کننده را ببینید.

۲۱ــ۱۳ــ برش‌دهنده‌ها (Clipper)

در بسیاری از موارد، از جمله در دیجیتال و کامپیوتر لازم می‌شود که دامنه سیگنال‌ها از قسمت مثبت یا منفی یا هر دو به اندازه معینی محدود شود. این عمل به وسیله مدارهای برش‌دهنده انجام می‌شود.

الف ــ مدار برش‌دهنده مثبت : مدار برش‌دهنده مثبت، قادر است قسمت مثبت سیگنال‌ها را، به هرمقدار که لازم باشد، محدود کند. شکل الف ــ ب ــ ۷۰ــ۱۳ یک مدار برش‌دهنده مثبت را نشان می‌دهد. برای سادگی کار، دیود را ایده‌آل در نظر می‌گیریم.

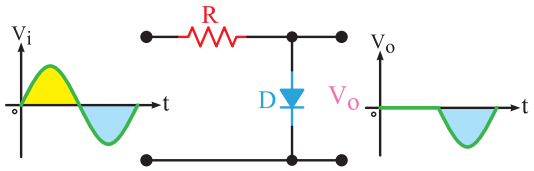

الف ــ مدار برش‌دهنده نیم سیکل مثبت

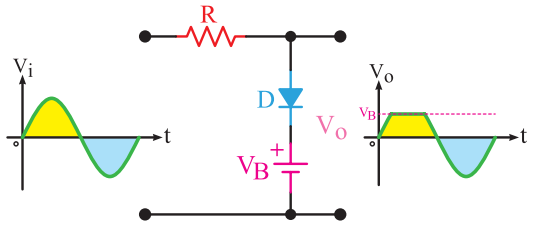

ب ــ مدار برش‌دهنده قسمتی از نیم سیکل مثبت

شکل ۷۰ــ۱۳ــ مدارهای برش‌دهندهٔ مثبت

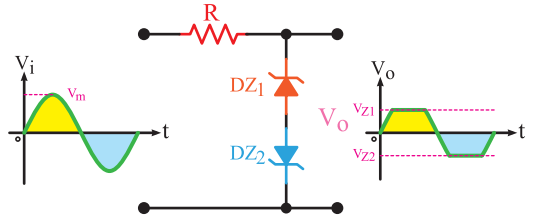

بارش فکری

مدار شکل ۷۱ــ۱۳ ولتاژهای دو سر دیود زنر و ولتاژ پیک ورودی را به‌دلخواه تعیین کنید و عملکرد مدار را به بحث بگذارید.

شکل۷۱ــ۱۳ــ برش‌دهنده با استفاده از دیود زنر

CarGeek.Live

CarGeek.Live

۲۲ــ۱۳ــ مدارهای مهارکننده (Clampers)

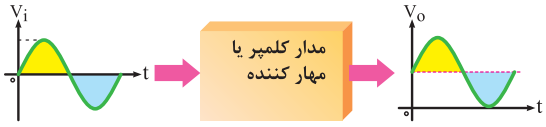

در مدار مهارکننده، تنها کاری که انجام می‌گیرد، اضافه شدن مؤلفه DC به سیگنال است. عمل مهارکنندگی در شکل۷۲ــ۱۳ نشان داده شده است. توجه داشته باشید که در مهارکننده‌ها باید ولتاژ DC باتری با V_M (مقدار ماکزیمم دامنه موج AC) برابر باشد.

شکل۷۲ــ۱۳ــ عمل مهارکنندگی

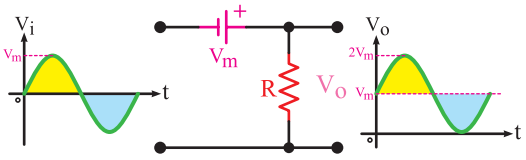

در حقیقت مهارکننده، فقط روی سیگنال، یک تغییر مکان عمودی می‌دهد. این تغییر مکان می‌تواند به سمت بالای خط صفر(مثبت) و یا زیر خط صفر (منفی) باشد، که به ترتیب مهارکننده مثبت و منفی نام دارد. شکل۳۷ــ۱۳، مهارکننده را نشان می‌دهد.

شکل۷۳ــ۱۳ــ مدار مهارکننده مثبت

فعالیت

عملکرد مدار شکل۷۳ــ۱۳ را تحلیل کنید.

نکته

امروزه مدارهای برش‌دهنده را به صورت مدارهای مجتمع (آی سی) می‌سازند و به بازار عرضه می‌کنند.

پژوهش

در مورد کاربردهای مهارکننده پژوهش کنید و نتیجه را در کلاس ارائه دهید.

۲۳ــ۱۳ــ نام‌گذاری دیودها

برای نام‌گذاری دیودها، معمولاً سه روش وجود دارد. هرچند، برخی از کارخانجات سازنده در گوشه و کنار دنیا از روش‌های دیگری برای نام‌گذاری استفاده می‌نمایند.

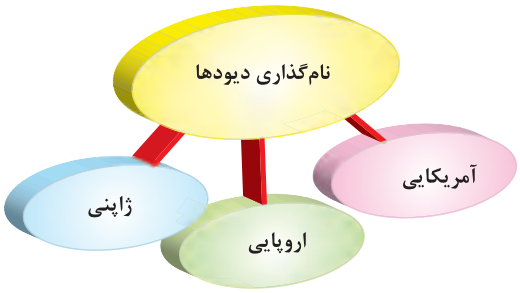

این سه روش مطابق شکل۷۴ــ۱۳ عبارت‌اند از :

۱ــ روش ژاپنی ۲ــ روش اروپایی ۳ــ روش آمریکایی

شکل۷۴ــ۱۳ــ روش‌های نام‌گذاری دیود

اینک چگونگی نام‌گذاری هر یک از سه روش فوق را توضیح می‌دهیم :

روش ژاپنی : در این روش نام‌گذاری از عدد ۱ و حرف S، که به دنبال آن می‌آید استفاده می‌شود و به دنبال آن تعدادی شماره خواهد آمد که با مراجعه به جدول می‌توان مشخصات الکتریکی آن‌ها را به دست آورد. دراین روش، جنس و نوع دیود مشخص نمی‌شود. برای مثال، دیود ۱SC۱۰A دیود زنر است (در موارد زیادی برای دیودهای زنر حرف A را در انتهای شماره‌ها می‌آورند) و دیود ۱S۳۱۰ یک دیود معمولی و دیود ۱S۲۰۴۹ دیود واراکتور است.

روش اروپایی : در روش اروپایی تا سال۱۹۶۰ تمامی دیودها را با حروف OA با تعدادی شماره به دنبال آن مشخص می‌کردند، که با مراجعه به جدول می‌توانستیم مشخصات الکتریکی آنها را به‌دست آوریم. مانند دیود OA۳۴. اما از سال۱۹۶۰ به بعد این روش نام‌گذاری تغییر کرد. نحوه تغییر به این صورت بود : دیودهایی که بیشتردر مدارات رادیو و تلویزیون به کار می‌روند، با دو حرف و سه شماره مشخص می‌شوند. و دیودهایی که کاربرد آنها در مدارات مخصوصی است با سه حرف و دو شماره معین می‌گردند.

درذیل روش نام‌گذاری دو حرفی و سه شماره‌ای را شرح می‌دهیم. **حرف اول**، جنس نیمه‌هادی به کار رفته در دیود را مشخص می‌کند، اگر دیود از جنس ژرمانیوم باشد آن

CarGeek.Live

CarGeek.Live

را با حرف A و اگر از جنس سیلیسیم باشد با حرف B مشخص می‌نمایند. **حرف دوم** نوع دیود را مشخص می‌کند.

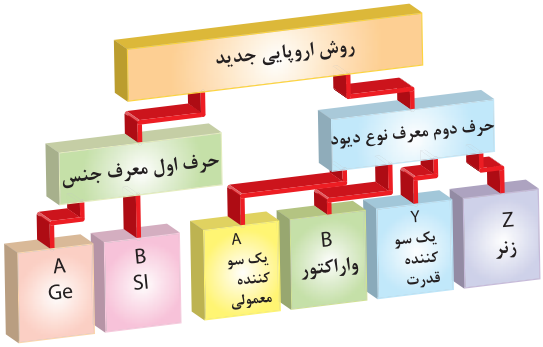

A ــ دیود معمولی یک‌سوکننده Y ــ دیود یک‌سوکننده قدرت B ــ دیود واراکتور Z ــ دیود زنر. (شکل ۷۵ــ۱۳)

شکل ۷۵ــ۱۳ــ نام‌گذاری دیودها به روش اروپایی

بعد از حروف، شماره‌هایی آورده می‌شود که می‌توان با مراجعه به جدول، مشخصات الکتریکی آن را به دست آورد. یادآوری می‌شود در اکثر مواقع در مورد نام‌گذاری دیود زنر، ولتاژ زنر را نیز روی آن قید می‌نمایند.

روش آمریکایی : دراین روش از عدد ۱ و حرف N و تعدادی شماره، که به دنبال آن می‌آید، استفاده می‌شود. در این روش جنس و نوع دیود مشخص نیست. مانند ۱N۴۰۰۶ که یک دیود یک‌سوکننده است.

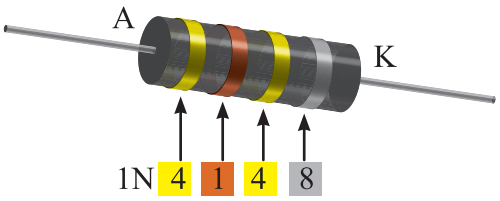

با مراجعه به شماره‌ای که بعد از ۱N می‌آید، می‌توان با مراجعه به جدول مربوطه، مشخصات الکتریکی و نوع دیود را تعیین کرد. بعضی مواقع نیز به جای ارقام بعد از ۱N، از کدهای رنگی استفاده می‌شود. زمانی که از کدهای رنگی استفاده می‌شود از چاپ حرف و عدد ۱N صرف‌نظر می‌گردد. کدهای رنگی مانند مقاومت‌ها هستند، با این تفاوت که شماره رنگ‌ها به دنبال هم قرار می‌گیرند، مثلاً شکل ۷۶ــ۱۳ دیود ۱N۴۱۴۸ را نشان می‌دهد.

شکل ۷۶ــ۱۳ــ نام‌گذاری دیودها با نوار رنگی جدید

نکته

معمولاً در ابتدای کتاب‌های دستینه (handbook) و کتاب‌های اطلاعات قطعات (databook) روش نام‌گذاری قطعات توسط کارخانه سازنده بیان می‌شود.

الگوی پرسش (ارزشیابی و احیادگیری ۱۳ از فصل پنجم) :

۱ یک‌سوسازی را تعریف کنید و انواع آن را نام ببرید.

۲ یک‌سوسازی نیم‌موج را با رسم شکل و شکل موج‌های ورودی و خروجی، توضیح دهید.

۳ حداکثر ولتاژ معکوس دو سر دیود یک‌سوساز نیم‌موج، چقدر است؟

۴ یک‌سوساز پل را توضیح دهید. شکل مدار و شکل موج‌های ورودی و خروجی آن را رسم کنید.

۵ رابطه حداکثر ولتاژ معکوس دیود در یک‌سوکننده تمام‌موج را بنویسید.

۶ صافی(فیلتر) را تعریف کنید و اثرات آن را در یک‌سوکننده‌های نیم‌موج، تمام‌موج و پل با هم مقایسه کنید.

۷ اصول کار چند برابرکننده‌های ولتاژ را توضیح دهید.

۸ مدار شکل ۶۸ــ۱۳ را توضیح دهید.

۹ کاربرد چند برابرکننده‌های ولتاژ را نام ببرید.

۱۰ اصول کار مدارهای محدودکننده را توضیح دهید.

CarGeek.Live

CarGeek.Live

۱۱ برش‌دهنده‌های مثبت ومنفی را با رسم شکل توضیح دهید.

۱۲ روش‌های نام‌گذاری دیود را نام ببرید.

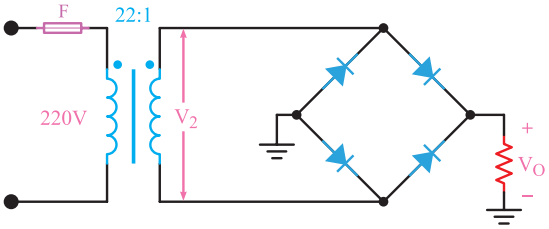

۱۳ با توجه به شکل ۷۷ــ۱۳ اگر نسبت دور ترانسفورماتور ۱ :۲۲ باشد میانگین ولتاژ دو سر بار و PIV هر دیود چقدر است؟ (دیودها ایده‌آل هستند).

شکل۷۷ــ۱۳ ــ مدار سؤال ۱۳

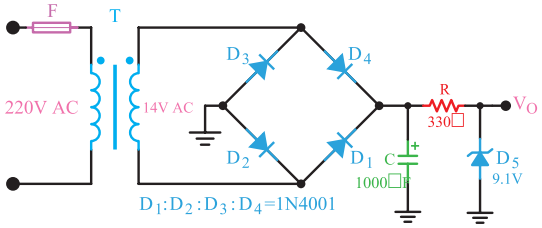

۱۴ با توجه به مدار شکل ۷۸ــ۱۳ که مربوط به منبع تغذیه ۹ ولت است، در صورت ایده‌آل بودن دیودها، ولتاژ کار خازن چند ولت باشد تا آسیب نبیند؟

شکل۷۸ــ۱۳ ــ مدار سؤال ۱۴

۱۵ ۱N۴۱۴۸ نام‌گذاری دیود با روش ..... و OA۹۰ نام‌گذاری دیود با روش ..... است.

CarGeek.Live

CarGeek.Live

واحد یادگیری ۱۴

ترانزیستور

۱ـ۱۴ـ ساختمان ترانزیستور

ترانزیستور معمولی یک المان سه پایه است که از سه کریستال نیمه‌هادی نوع N و P، که در کنار هم قرار دارند، تشکیل شده است. ترتیب قرار گرفتن نیمه‌هادی‌ها در کنار هم، به دو صورت انجام‌پذیر است :

الف) دو قطعه نیمه‌هادی نوع N در دو طرف و نیمه‌هادی نوع P در وسط.

ب) دو قطعه نیمه‌هادی نوع P در دو طرف و نیمه‌هادی نوع N در وسط.

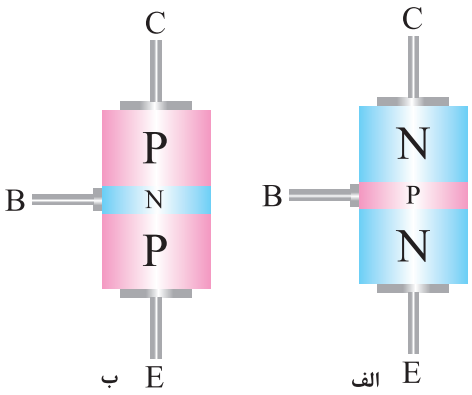

درحالت (الف)، ترانزیستور را NPN و در حالت (ب)، ترانزیستور را PNP می‌نامند. شکل ۱ـ۱۴ ترتیب قرار گرفتن نیمه هادی‌ها را کنار هم نشان می‌دهد.

شکل ۱ـ۱۴ ـ ساختمان ترانزیستور

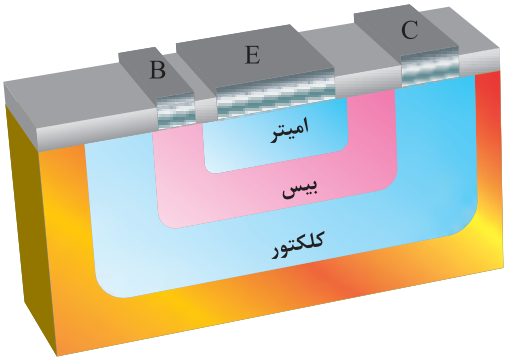

در شکل ۲ـ۱۴، لایه‌های ترانزیستور را مشاهده می‌کنید. پایه‌های خروجی ترانزیستور را به ترتیب امیتر (منتشرکننده=Emitter)، بیس (پایه=Base) و کلکتور (جمع‌کننده =Collector) نام‌گذاری کرده‌اند.

امیتر را با حرف E، بیس را با حرف B وکلکتور را با حرف C نمایش می‌دهند.

شکل ۲ـ۱۴ـ لایه‌های ترانزیستور

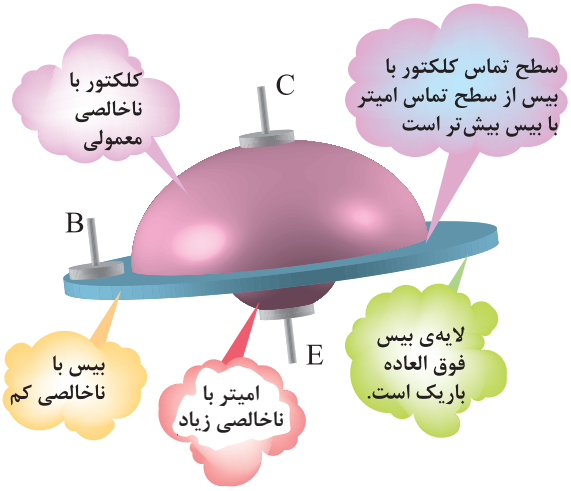

نیمه‌هادی نوع P یا N که به عنوان امیتر به کار می‌رود، نسبت به لایه بیس وکلکتور، ناخالصی بیشتری دارد. ضخامت این لایه حدود چند ده میکرون است (عملاً حدود ۲۰ـ۲۰۰μm) و سطح تماس آن نیز به میزان فرکانس وقدرت ترانزیستور بستگی دارد.

نکته

فیلم فناوری ساخت ترانزیستور را ببینید.

لایه بیس، نسبت به کلکتور و امیتر، ناخالصی کمتری دارد و ضخامت آن نیز به مراتب از امیتر و کلکتور کمتر است و عملاً از چند میکرون تجاوز نمی‌کند.

ناخالصی لایه کلکتور از امیتر کمتر و از بیس بیشتر است. ضخامت این لایه به مراتب از امیتر بزرگ‌تر است، زیرا تقریباً تمامی تلفات حرارتی ترانزیستور در کلکتور ایجاد می‌شود. شکل ۳ـ۱۴ تصویری از نسبت تقریبی لایه‌ها را نشان می‌دهد. سطح تماس کلکتور با بیس، حدوداً ۹ برابر سطح تماس امیتر با بیس است.

CarGeek.Live

CarGeek.Live

شکل ۳ــ۱۴ــ نمایش نسبت تقریبی لایه‌های ترانزیستور

این نوع ترانزیستورهارا به اختصار ترانزیستور دو قطبی تک پیوندی یا (Bipolar Junction Transistor) یا BJT می‌نامند.

پژوهش

به چه دلیل این نوع ترانزیستور را Bipolar یا دو قطبی نامیده‌اند.

۲ــ۱۴ــ معادل دیودی ترانزیستور

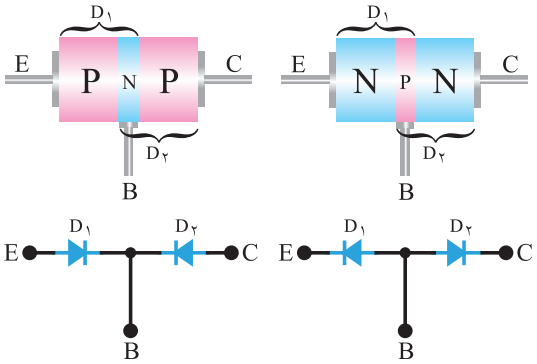

هرترانزیستور، دارای سه پایه و ۲ پیوند است. هر پیوند را می‌توان به صورت یک دیود نشان داد. در نتیجه، معادل دیودی یک ترانزیستور به صورت شکل ۴ــ۱۴ نشان داده می‌شود.

شکل ۴ــ۱۴ــ معادل دیودی ترانزیستور

قطعاتی مانند مقاومت، خازن، دیود و ترانزیستور که به صورت تکی ساخته می‌شوند، را قطعات مجزا از هم یا دیسکریت (Discrete) می‌نامند. امروزه از قطعات دیسکریت کمتر استفاده می‌شود و اغلب به صورت مدار مجتمع یا آی‌سی (IC ــ Integrated Circuit) به بازار عرضه می‌گردد.

۳ــ۱۴ــ عملکرد ترانزیستور

بایاس ترانزیستور: برای اینکه بتوان از ترانزیستور به عنوان مدارهایی مانند تقویت‌کننده و سوئیچ استفاده نمود، ابتدا باید ترانزیستور را از نظر ولتاژ DC تغذیه کرد، عمل تغذیه ولتاژ پایه‌های ترانزیستور را بایاس ترانزیستور می‌نامند.

با توجه به اینکه ترانزیستور دارای سه پایه مجزا است می‌توانیم یکی از پایه‌ها را پایه مشترک و دو پایه دیگر را ورودی و خروجی آن در نظر بگیریم.

اتصال ولتاژ DC به پایه‌های ترانزیستور، نحوه عملکرد آن را در مدار بیان می‌کند. نظر به اینکه تعداد پایه‌های ترانزیستور ۳ عدد است، می‌توانیم ولتاژ DC را به فرم‌های مختلف به ترانزیستور متصل کنیم. در این قسمت به شرح انواع اتصال ولتاژ DC به ترانزیستور می‌پردازیم. با این توضیح که در این جا بیس بین ورودی و خروجی، مشترک گرفته شده است.

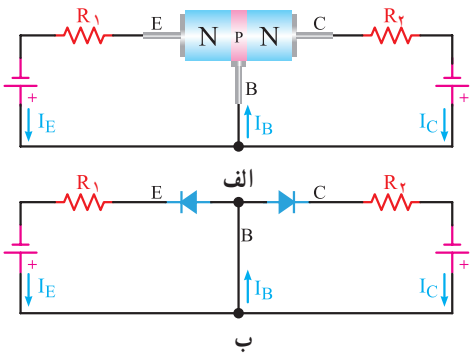

الف) هر دو اتصال بیس ــ امیتر و اتصال بیس ــ کلکتور نیز در بایاس مستقیم است. شکل الف ۵ــ۱۴ این نوع بایاس را نشان می‌دهد. مقاومت‌های R_1 و R_2 در این شکل برای کنترل جریان به کار رفته است.

شکل ب ۵ــ۱۴ مدار معادل شکل الف ۵ــ۱۴ است.

شکل ۵ــ۱۴ــ بایاس موافق در مدار معادل دیودی

همان‌طوری که از شکل مدار معادل پیداست، در این حالت بایاس، دو جریان I_E (جریانی که از امیتر عبور

CarGeek.Live

CarGeek.Live

می‌کند) و I_C (جریانی که از کلکتور عبور می‌کند) هر کدام مسیر جداگانه‌ای در دو حلقه طی می‌کنند، فقط در پایه بیس با یکدیگر جمع می‌شوند و دوباره تقسیم می‌گردند.

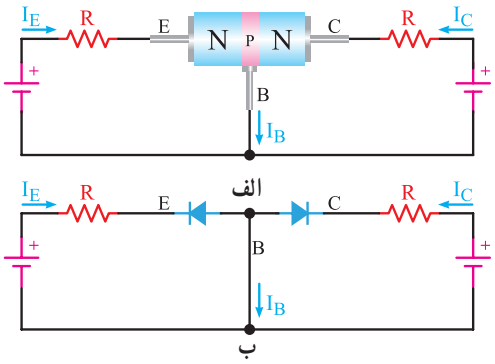

ب) هر دو اتصال بیس ــ امیتر و اتصال بیس ــ کلکتور نیز در بایاس معکوس است. این نوع اتصال در شکل الف ــ ۶ــ۱۴ نشان داده شده است. شکل ب ــ۶ــ۱۴ مدار معادل شکل الف ــ۶ــ۱۴ است. همان‌طوری که از مدار معادل پیداست، هردو دیود در بایاس معکوس قرار گرفته و قطع‌اند. لذا جریان I_E و I_C برابرصفر است. البته جریان بسیار ضعیفی در اثر شکستن پیوندها در دمای معمولی از مدار عبور می‌کند که از آن صرف‌نظر می‌کنیم. در این حالت نیز ترانزیستور هیچ عملی انجام نمی‌دهد.

شکل۶ــ۱۴ــ بایاس مخالف

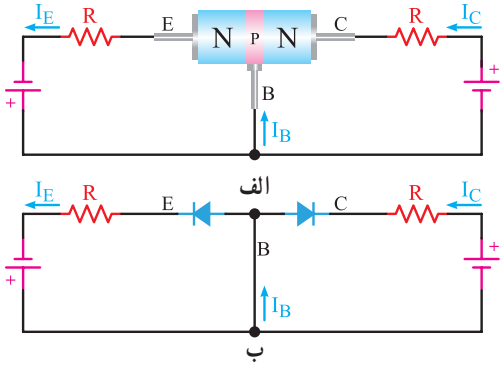

پ) اتصال بیس ــ امیتر در بایاس مستقیم و اتصال بیس ــ کلکتور در بایاس معکوس است. شکل الف و ب ــ۷ــ۱۴ این حالت بایاس را نشان می‌دهد.

شکل ۷ــ۱۴ــ بایاس موافق و مخالف

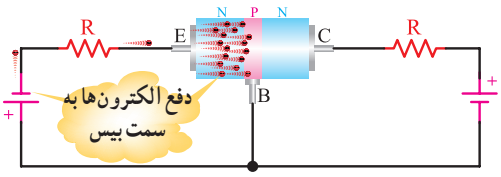

همان‌طوری که از شکل ۷ــ۱۴ پیداست، اتصال بیس ــ امیتر در بایاس مستقیم است، لذا باید یک جریان در مدار بیس ــ امیتر داشته باشیم. (در این قسمت استثنائاً جهت جریان را در جهت واقعی الکترون‌ها در نظر می‌گیریم). (شکل ۸ــ۱۴)

شکل ۸ــ۱۴ــ حرکت الکترون‌ها

همان‌طوری که از شکل ۸ــ۱۴ پیدا است، الکترون‌های نیمه‌هادی نوع N، توسط ولتاژ منفی باتری به سمت بیس رانده می‌شوند. گفتیم که لایه بیس نسبت به امیتر و کلکتور ناخالصی کمتری دارد و ضخامت آن نیز، نسبت به دو لایه دیگر فوق‌العاده کم است. در اینجا سؤالی پیش می‌آید که آیا این جریان الکترون‌ها مسیر خود را از طریق امیتر ــ بیس می‌بندد یا اتفاق دیگری می‌افتد؟

در نگاه اول چنین به نظر می‌آید که جریان الکترون‌ها مسیر خود را باید از طریق بیس ــ امیتر ببندد، ولی عملاً این طور نیست و قسمت اعظم این جریان از طریق کلکتور بسته می‌شود. دلیل این عمل به شرح زیر است:

- به کلکتور ولتاژ مثبت وصل شده است و این ولتاژ قادر است، الکترون‌ها را به طرف خود جذب کند.
- لایه بیس بسیار نازک است و الکترون‌ها به محض وارد شدن به لایه بیس به دلیل کم بودن این فاصله با کلکتور جذب می‌شوند. ثالثاً، سطح کلکتور حدود ۹ برابر بزرگ‌تر از سطح امیتر است، لذا نسبت به ورود الکترون‌ها به لایه بیس احاطه کامل دارد و تقریباً تمام آنها را جذب می‌کند.
- ناخالصی بیس کم است و الکترون‌ها با حفره‌ها کمتر ترکیب می‌شوند. لذا تقریباً بیش از ۹۵٪ الکترون‌هایی که به لایه بیس وارد می‌شوند، مدار خود را از طریق

CarGeek.Live

CarGeek.Live

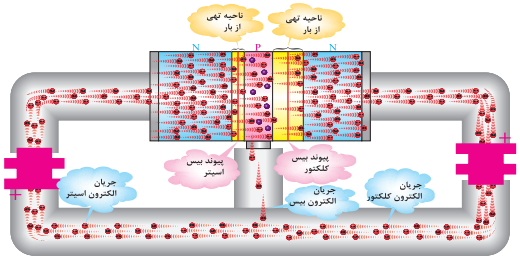

کلکتور می‌بندند. شکل ۹ــ۱۴، نسبت تقسیم تقریبی الکترون‌ها بین کلکتور و بیس را نشان می‌دهد.

شکل ۹ــ۱۴ــ الکترون‌های عبوری از بیس و کلکتور

فیلم

فیلم ولتاژبندی ترانزیستور و روابط بین I_E، I_B و I_C را ببینید.

۴ــ۱۴ــ نماد فنی ترانزیستور

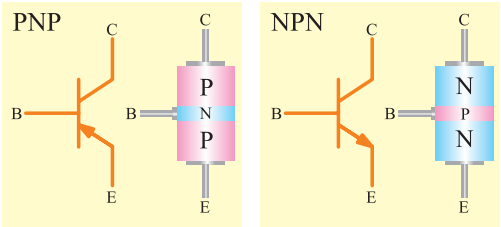

برای ساده‌تر نشان دادن ترانزیستورها در نقشه‌ها از علامت اختصاری استفاده می‌شود. شکل ۱۰ــ۱۴، نماد فنی ترانزیستورهای PNP و NPN را نشان می‌دهد.

شکل ۱۰ــ۱۴ــ علامت قرار دادی ترانزیستورهای PNP و NPN

جهت فلش در نماد فنی ترانزیستور نشان‌دهنده جهت دیود امیترــ بیس است.

۵ــ۱۴ــ جهت جریان‌ها در ترانزیستور

جریانی که ازکلکتور عبور می‌کند با I_C، جریانی که از بیس عبور می‌کند با I_B و جریانی که از امیتر عبور می‌کند با I_E نشان داده می‌شود. همان‌طوری که در شکل ۱۱ــ۱۴ نشان داده شده است، جریانی که از امیتر عبور می‌کند به دو انشعاب تقسیم می‌شود. قسمت بسیار کمی از جریان از بیس و قسمت اعظم آن از کلکتور عبور می‌کند، لذا جریان امیتر با مجموع جریان بیس و جریان کلکتور برابر است.

یعنی : $I_E = I_C + I_B$

برای سادگی و درک جهت جریان، معمولاً جهت قراردادی را در نظر می‌گیرند. درجهت قراردادی، جریان از قطب مثبت باتری یا منبع تغذیه خارج و پس از عبور از مدار خارجی، به قطب منفی آن وارد می‌شود. در شکل‌های ۱۱ــ۱۴ و ۱۲ــ۱۴ جهت قراردادی جریان در ترانزیستورهای NPN و PNP نشان داده شده است. جهت قراردادی جریان، همیشه با جهت دیود بیس ــ امیتر مطابقت دارد.

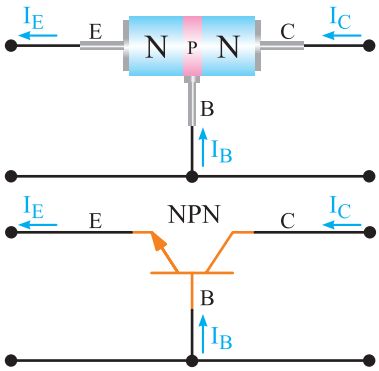

شکل ۱۱ــ۱۴ــ جهت قراردادی جریان در ترانزیستور NPN

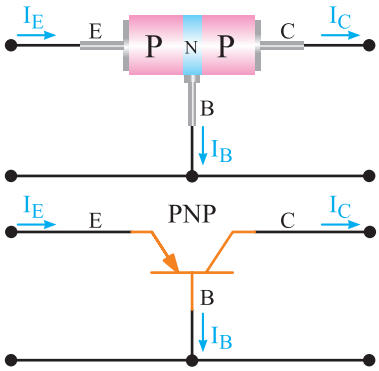

شکل ۱۲ــ۱۴ــ جهت قراردادی جریان در ترانزیستور PNP

کار گروهی

با توجه به شکل‌های ۱۱ــ۱۴ و ۱۲ــ۱۴ در مورد جهت جریان واقعی و قراردادی بحث کنید و شکل‌های مربوط به جهت واقعی جریان را با در نظر گرفتن قطب‌های ولتاژ ترسیم کنید.

CarGeek.Live

CarGeek.Live

۶ــ۱۴ــ نام‌گذاری ولتاژهای ترانزیستور

برای اینکه بتوان از ترانزیستور به عنوان مداری مانند تقویت‌کننده سیگنال‌های الکتریکی استفاده کرد، باید ترانزیستور با ولتاژ DC تغذیه شود. در هر حالت، ولتاژهایی که به قسمت‌های مختلف ترانزیستور اعمال می‌شوند، با هم فرق می‌کنند در این قسمت به نام‌گذاری ولتاژ قسمت‌های مختلف می‌پردازیم.

ولتاژ که به پایه‌های بیس و امیتر وصل می‌شود با V_{BE}، ولتاژی که به پایه‌های کلکتورــ بیس داده می‌شود با V_{CB}، ولتاژی که بین کلکتور ــ امیتر وصل می‌شود با V_{CE}، ولتاژ منبع‌تغذیه کلکتور را با V_{CC} و ولتاژی که انرژی بیس را تأمین می‌کند با V_{BB} نشان می‌دهند.

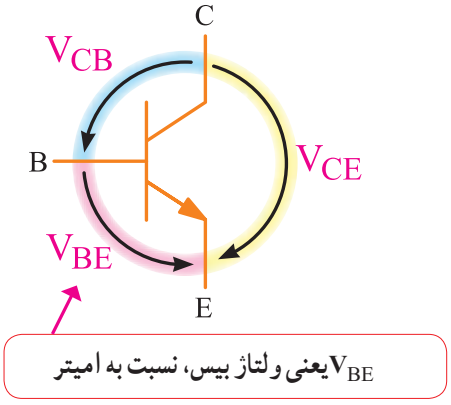

در شکل ۱۳ــ۱۴، ولتاژهای قسمت‌های مختلف ترانزیستور را مشاهده می‌کنید. بین ولتاژهای ترانزیستور، رابطه $V_{CE}=V_{CB}+V_{BE}$ برقرار است.

شکل ۱۳ــ۱۴ــ نام‌گذاری ولتاژ بین پایه‌های ترانزیستور

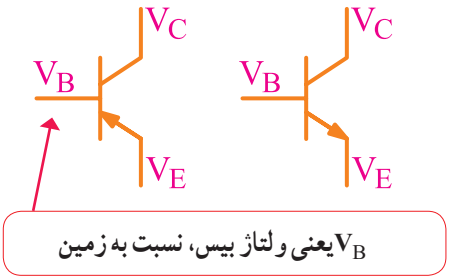

ولتاژهر پایه، را نسبت به زمین یا نسبت به هر مرجع دیگری، با حرف V و نام پایه مورد نظر نشان می‌دهند. مثلاً V_C پتانسیل (ولتاژ) پایه کلکتور نسبت به زمین است. در شکل ۱۴ــ۱۴ ولتاژ نقاط مختلف یک ترانزیستور نسبت به زمین نشان داده شده است.

شکل۱۴ــ۱۴ــ ولتاژ هر پایه ترانزیستور نسبت به زمین

فیلم

فیلم حالات مختلف عملکرد ترانزیستور را ببینید.

۷ــ۱۴ــ ترانزیستور درحالت قطع

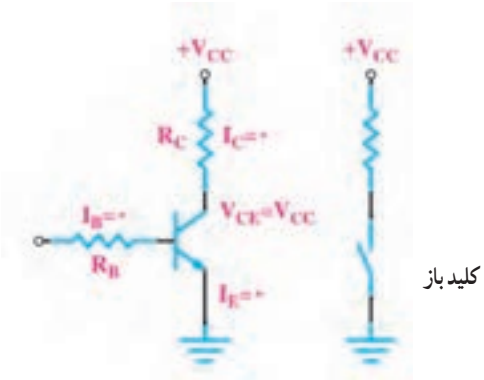

در شکل ۱۵ــ۱۴ یک ترانزیستور در حالت قطع نشان داده شده است. بیس در این حالت بایاس نشده است، از این رو $I_B=0$ بوده، در نتیجه I_C هم صفر است. در دو سر R_C هیچ افت ولتاژی نداریم و همه ولتاژ منبع یعنی V_{CC} در دو سر کلکتورــ امیتر ترانزیستور افت می‌کند. دراین حالت ترانزیستور مانند یک کلید باز است.

شکل۱۵ــ۱۴ــ ترانزیستور در حالت قطع

۸ــ۱۴ــ ترانزیستور در حالت اشباع

وقتی بیس امیتر ترانزیستور را بایاس موافق کنیم و I_B را افزایش دهیم، I_C هم افزایش می‌یابد، هرگاه I_C به حداکثر مقدار خود برسد، $(I_{c\,max}=\frac{V_{cc}}{R_c})$ ولتاژ کلکتور امیتر صفر و ترانزیستور در حالت اشباع است. ترانزیستور

CarGeek.Live

CarGeek.Live

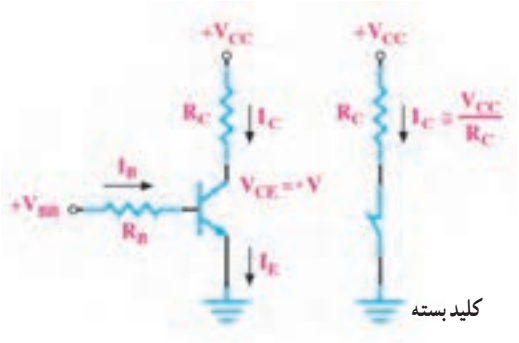

در حالت اشباع به طور ایده‌آل مانند یک کلید بسته عمل می‌کند. (شکل ۱۶ـ۱۴)

شکل ۱۶ـ۱۴ـ ترانزیستور در حالت اشباع

۹ـ۱۴ـ کاربرد ساده ترانزیستور به عنوان کلید

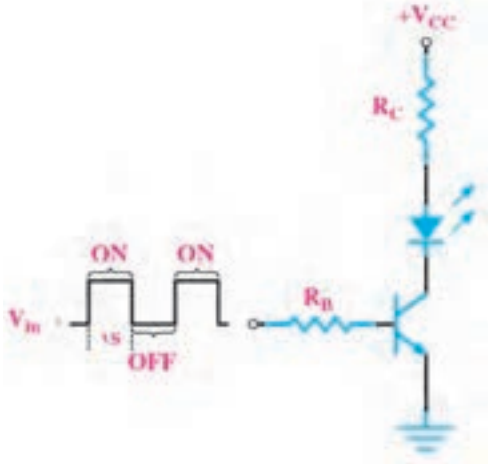

در شکل ۱۷ـ۱۴ کاربرد ساده ترانزیستور به عنوان کلید نشان داده شده است. به بیس ترانزیستور موجی مربعی با زمان تناوب ۲ ثانیه اعمال شده است. در نیم پریودی که موج ورودی صفر و ترانزیستور قطع است، جریان کلکتور صفر و LED خاموش است. زمانی که موج مربعی دارای ولتاژ زیاد است، ترانزیستور وصل و در حالت اشباع قرار می‌گیرد. در این شرایط جریان کلکتور از LED عبور نموده، آن را روشن می‌کند. بدین ترتیب، LED یک ثانیه روشن و یک ثانیه خاموش بوده و چشمک می‌زند.

شکل ۱۷ـ۱۴ـ کاربرد ترانزیستور به عنوان کلید

نرم‌افزار

مدار یک نمونه چشمک‌زن ساده با استفاده از ترانزیستور به عنوان سوئیچ را در نرم‌افزار تجربه کنید.

۱۰ـ۱۴ـ شکل ظاهری چند نمونه ترانزیستور و پایه‌های آن

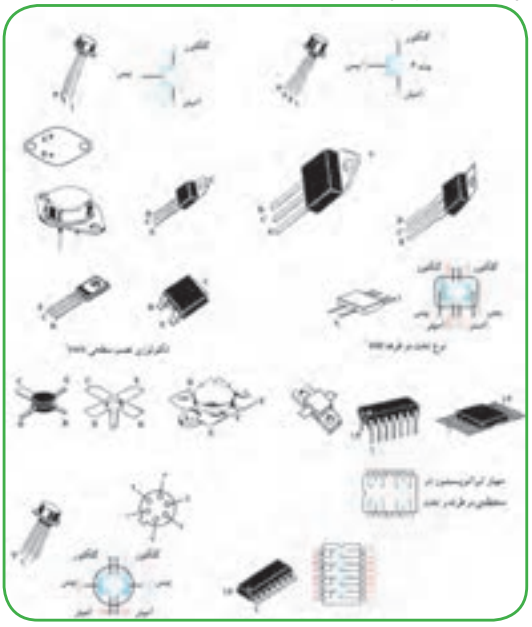

در شکل‌های ۱۸ـ۱۴ انواع ترانزیستور و پایه‌های آن را مشاهده می‌کنید. مانند سایر قطعات الکترونیکی مشخصات فنی ترانزیستور را نیز در برگه اطلاعات (Data Sheet) می‌نویسند. این اطلاعات قابل دسترسی در فضای مجازی است.

شکل ۱۸ـ۱۴ـ انواع ترانزیستور

فیلم

فیلم عمل تقویت‌کنندگی در ترانزیستور را ببینید.

۱۱ـ۱۴ـ چگونگی عمل تقویت‌کنندگی در ترانزیستور

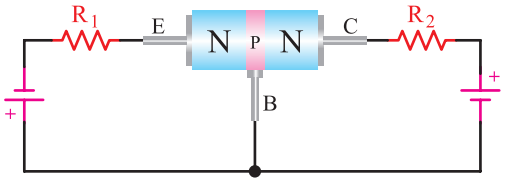

برای تقویت یک سیگنال الکتریکی توسط ترانزیستور، باید سیگنال را به ورودی ترانزیستور داد و از خروجی آن، سیگنال تقویت شده را دریافت نمود، در شکل ۱۹ـ۱۴ پایه بیس پایه مشترک بین ورودی و خروجی، امیترـ بیس

CarGeek.Live

CarGeek.Live

ورودی ترانزیستور وکلکتور ــ بیس خروجی آن در نظر گرفته شده است. اتصال بیس ــ امیتردر بایاس مستقیم و اتصال بیس ــ کلکتور در بایاس معکوس است.

شکل ۱۹ــ۱۴ــ ترانزیستور بایاس شده

نظر به اینکه اتصال بیس ــ امیتر در بایاس مستقیم است، مقاومت آن کم است و اتصال بیس ــ کلکتور در بایاس معکوس و در نتیجه مقاومت آن زیاد است.

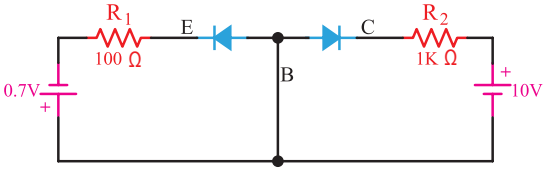

حال یک مقاومت مثلاً ۱۰۰ اهم، را جهت کنترل جریان در ورودی ترانزیستور با اتصال بیس ــ امیتر سری می‌نماییم. از آن جایی که اتصال کلکتور ــ بیس در بایاس معکوس است، سری کردن یک مقاومت زیاد، مثلاً یک کیلو اهم، اثر چندانی روی ترانزیستور ندارد. شکل ۲۰ــ۱۴ معادل دیودی ترانزیستور را که در حالت DC بایاس شده است، نشان می‌دهد.

شکل ۲۰ــ۱۴ــ بایاس DC ترانزیستور

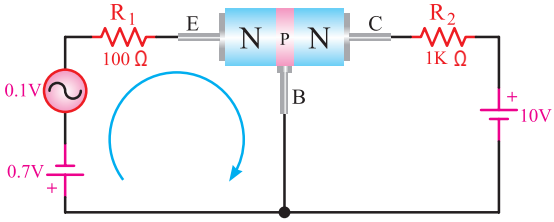

ولتاژ بایاس امیتر ــ بیس را حدود ۰/۷ ولت (زیرا ولتاژ ۰/۷ ولت، دیود امیتر ــ بیس را کاملاً هادی می‌سازد) و ولتاژ باتری کلکتور ــ بیس را حدود ۱۰ ولت انتخاب می‌نماییم. چون دیود کلکتور ــ بیس در بایاس معکوس است، هیچ گونه اشکالی در مدار به وجود نمی‌آید. (شکل ۲۱ــ۱۴)

شکل ۲۱ــ۱۴ــ اتصال سیگنال متناوب به مدار

یک سیگنال متناوب با دامنه مثلاً ۰/۱ ولت را به ورودی ترانزیستور اعمال می‌کنیم. می‌خواهیم ببینیم آیا این سیگنال تقویت خواهد شد یا نه؟ اگر مقاومت دیود امیتر ــ بیس را به هنگام اعمال سیگنال، معادل ۲۰ Ω فرض کنیم در حلقه ورودی، جریان ناشی از سیگنال متناوب برابر است با :

$$I=\frac{۰/۱V}{۱۰۰+۲۰}=۰/۰۰۰۸۳A=۰/۸۳mA$$

همان‌گونه که بیان شد، قسمت اعظم جریان امیتر از طریق کلکتور مسیر خود را می‌بندد. از این رو، این جریان تقریباً از مقاومت $R_۲=۱K\Omega$، که با کلکتور سری شده است، عبور می‌کند ودر دو سر مقاومت $۱K\Omega$ افت ولتاژ متناوبی با دامنه $U_{R۲}=۰/۸۳mA\times۱K\Omega=۰/۸۳V$ ایجاد می‌کند. افت ولتاژ متناوب دو سر $R_۲$ به مراتب از ولتاژ متناوب ورودی بیشتر است. در نتیجه ولتاژ ورودی تقویت می‌شود. اگر ضریب تقویت ولتاژ را با A_V نشان دهیم، رابطه و مقدار A_V برابر است با :

$$A_V=\frac{\text{دامنه سیگنال خروجی}}{\text{دامنه سیگنال ورودی}}=\frac{۰/۸۳}{۰/۱}=۸/۳$$

پس سیگنال متناوب ورودی ۸/۳ مرتبه تقویت شده است. با طراحی مدارهای ترانزیستوری و با تغییر مقدار مقاومت‌ها می‌توان دامنه سیگنال خروجی را روی مقدار مورد نظر تنظیم نمود. همان گونه که مشاهده شد، تمام جریانی که از مقاومت $R_۱$ می‌گذرد تقریباً از مقاومت $R_۲$ هم عبور می‌کند.

این عمل تنها به وسیله ترانزیستور صورت گرفته است. به این ترتیب می‌توان گفت ترانزیستور عمل انتقال مقاومت را انجام داده است. نام ترانزیستور هم از همین عمل انتخاب شده است. Transistor از ترکیب دو کلمه Transfer of resistor گرفته شده است.

CarGeek.Live

CarGeek.Live

فیلم

فیلم فناوری ساخت و چگونگی استفاده از برگه اطلاعات IC را ببینید.

۱۲ــ۱۴ــ معرفی دو نمونه آی‌سی آمپلی فایر

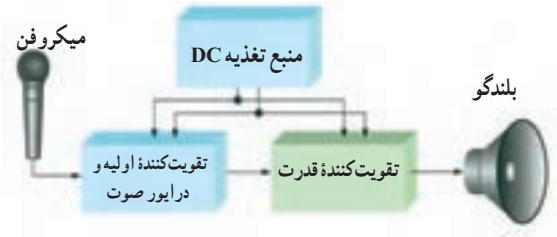

همان‌طور که اشاره شد امروزه مدارهای الکترونیکی را به صورت مدار مجتمع یا IC می‌سازند. در شکل ۲۲ــ۱۴ بلوک دیاگرام یک نمونه تقویت‌کننده صوتی (Audio amplifier) را مشاهده می‌کنید.

شکل ۲۲ــ۱۴ــ بلوک دیاگرام یک نمونه آمپلی‌فایر صوتی

در سال‌های اخیر تعداد متنوعی از تقویت‌کننده‌های قدرت که توانایی تحویل تا چند وات را به مقاومت‌های بارکوچک (مانند بلندگو) دارند، به‌صورت تراشه ساخته شده‌اند.

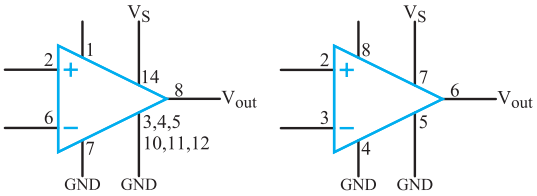

یکی از تراشه‌ها LM۳۸۰ است که شکل ظاهری و نماد آن را در شکل‌های ۲۳، ۲۴ــ۱۴ مشاهده می‌کنید. LM۳۸۰ دربسته‌بندی‌های ۱۴ و ۸ پایه وجود دارد. در بسته‌بندی نوع ۱۴ پایه، تعدادی ازپایه‌ها به زمین وصل شده‌اند و نقش رادیاتور را بر عهده دارند.

ب) نمودار ۱۴ پایه

الف) نمودار ۸ پایه

شکل ۲۳ــ۱۴ــ نماد آی سی

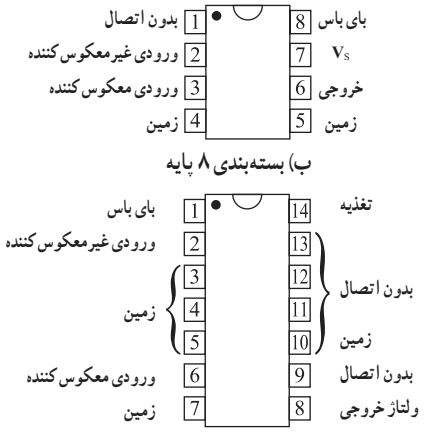

ب) بسته‌بندی ۸ پایه

ت) بسته‌بندی ۱۴ پایه

شکل۲۴ــ۱۴ــ شکل ظاهری

مشخصات فنی مدارهای مجتمع را مانند سایر قطعات در برگه اطلاعات (Data Sheet) می‌آورند.

آی سی LM۳۸۶ نوعی تقویت‌کننده صوتی است که می‌تواند تا چند صد میلی‌وات توان را به خروجی تحویل دهد، این آی‌سی می‌تواند در ولتاژهای کم تا ۴V کار کند.

در زیر تعدادی از مشخصات LM۳۸۶ داده شده است.

توجه : ارزشیابی این اطلاعات با استفاده از Data Sheet صورت می‌گیرد، لذا نیازی به حفظ کردن و به خاطر سپردن اطلاعات نیست.

- توان خروجی ۳۲۵ــ۷۰۰mW
- بهره ولتاژ ۲۰ــ۲۰۰
- ولتاژ تغذیه ۴ــ۱۲v
- مقاومت ورودی ۵۰kΩ
- پهنای باند ۳۰۰ KHz

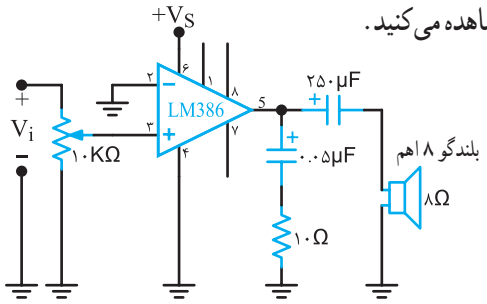

نقشه یک مدار ساده با استفاده از LM۳۸۶ ، نماد فنی و شکل ظاهری آی‌سی را در شکل‌های ۲۵،۲۶،۲۷ــ۱۴ مشاهده می‌کنید.

شکل ۲۵ــ۱۴ــ یک مدار ساده با آی سی LM ۳۸۶

CarGeek.Live

CarGeek.Live

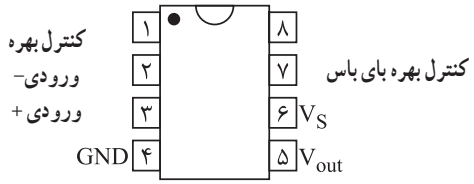

شکل ۲۶ــ۱۴ــ بسته بندی ۸پایه

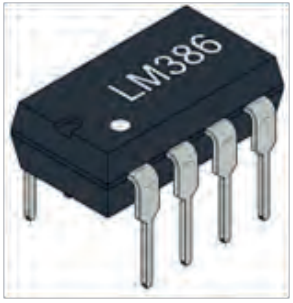

شکل ۲۷ــ۱۴ــ شکل ظاهری

فعالیت

۱ــ در یکی از نرم‌افزارها یکی از مدارهای تقویت‌کننده با IC را ببندید و تجربه کنید.

۲ــ با مراجعه به فضای مجازی، برگه اطلاعات (Data Sheet) آی‌سی تقویت‌کننده LM۳۸۶ را بارگیری کنید و مشخصات آن را با مشخصات داده شده در کتاب تطبیق دهید.

۱۳ــ۱۴ــ نام‌گذاری ترانزیستورها

برای نام‌گذاری ترانزیستورها، سه روش مشهور در دنیا وجود دارد. گرچه تعدادی از کارخانجات در گوشه وکنار دنیا از نام‌گذاری خاصی استفاده می‌نمایند.

این سه روش، عبارت‌اند از :

- نام‌گذاری به روش ژاپنی
- نام‌گذاری به روش اروپایی
- نام‌گذاری به روش امریکایی

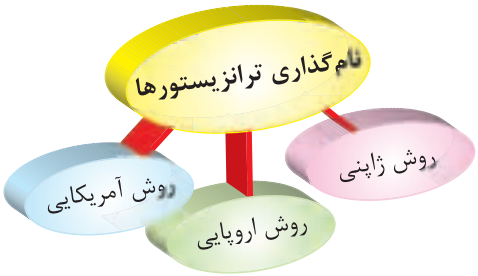

شکل۲۸ــ۱۴ نموداری از نام‌گذاری‌ها را نشان می‌دهد.

شکل ۲۸ــ۱۴ــ روش‌های نام‌گذاری ترانزیستورها

فرایند نام‌گذاری قطعات مانند ترانزیستورها و آی‌سی‌ها در کتاب اطلاعات (Data Book) درج می‌شود و هنرجویان باید قادر باشند این اطلاعات را از منابع مربوطه استخراج و استفاده کنند.

نام‌گذاری به روش ژاپنی

نام‌گذاری ترانزیستورها با روش ژاپنی با عدد ۲ شروع می‌شود و به دنبال آن حرف S می‌آید. بعد از ۲S، یکی از چهار حرف A، B، C و D قرار می‌گیرد، که با توجه به کتاب اطلاعات مفاهیمی‌به شرح زیر دارد :

۱ــ حرف A نشان‌دهنده ترانزیستور از نوع PNP است و در فرکانس‌های بالا، نیز می‌تواند کار کند.

(High frequency=HF)

۲ــ حرف B نشان‌دهنده ترانزیستور از نوع PNP است در فرکانس‌های کم می‌تواند کار کند.

(Low frequency=LF)

۳ــ حرف C نشان‌دهنده ترانزیستور از نوع NPN است و در فرکانس‌های بالا، نیز می‌تواند کار کند.

۴ــ حرف D نشان‌دهنده ترانزیستور از نوع NPN است و در فرکانس‌های کم نیز می‌تواند کار کند.

- بعد از این حروف تعداد ۲یا ۳ یا ۴ رقم عدد قرار می‌گیرد که با مراجعه به جدول می‌توان مقادیر مشخصه‌های الکتریکی آن را به دست آورد. در این سیستم، حروف روی ترانزیستور، مشخص‌کننده جنس نیمه‌هادی به کار

CarGeek.Live

CarGeek.Live

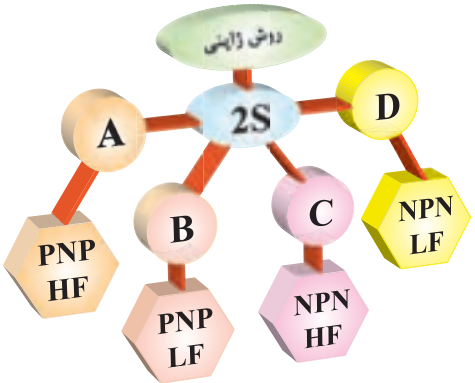

رفته (ژرمانیوم یا سیلیسیم) و همچنین حدود قدرت آن نیست. مثلاً المان سه پایه به شماره ۲S۳۰۸۲۹ نشان‌دهنده ترانزیستور از نوع NPN با محدوده فرکانسی بالا است. بر روی اکثر ترانزیستورها، حرف ۲S را قید نمی‌نمایند، مثلاً C۸۲۹ همان ۲SC۸۲۹ است. (شکل۲۹ـ۱۴)

شکل۲۹ـ۱۴ــ نام‌گذاری ترانزیستورها به روش ژاپنی

نام‌گذاری به روش اروپایی

در نام‌گذاری روش اروپایی، تا سال۱۹۶۰، ترانزیستور را با حرف OC وOD و با ۳،۲ یا ۴ عدد به دنبال آن مشخص می‌کردند که OC برای ترانزیستورهای کم قدرت و OD برای ترانزیستورهای پرقدرت به کار می‌رفت. مانند OC۷۲، در این روش نام‌گذاری، نوع ترانزیستور (PNP_NPN) یا جنس نیمه‌هادی به کار رفته یا محدوده فرکانسی آن مشخص نبود.

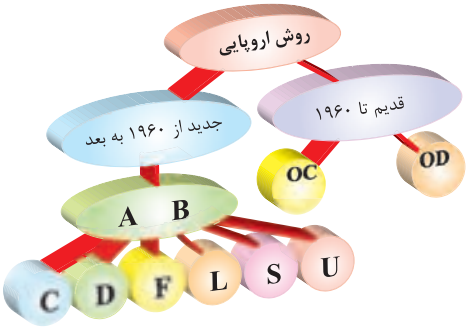

از سال ۱۹۶۰ به بعد، سیستم نام‌گذاری ترانزیستورها تغییر کرد. به این طریق که ترانزیستورهای به کار رفته در رادیو وتلویزیون و یا در وسایل الکترونیکی عمومی بیشتر با دو حرف و سه شماره و ترانزیستورهای خاص، با سه حرف و دو شماره مشخص می‌شوند. مانند ترانزیستور شماره BUX۳۸، که این ترانزیستور در فرکانس‌های رادیویی با جریان و ولتاژ زیاد به کار برده می‌شود. در این مبحث روش نام‌گذاری با دو حرف و سه شماره گفته خواهد شد. (شکل۳۰ـ۱۴)

معمولاً مفاهیم مربوط به هر یک از حروف و اعداد را در جایگاه خود در کتاب اطلاعات ترانزیستور می‌نویسند و برای استخراج آن باید به منابع مربوطه مراجعه کنید.

شکل۳۰ـ۱۴ــ نام‌گذاری ترانزیستورها به روش اروپایی

حرف اول در این روش، نشان دهنده جنس نیمه‌هادی است که اگر ژرمانیوم باشد آن را با حرف A و اگر سیلیسیم باشد با حرفB مشخص می‌نمایند.

حرف دوم را از حروف C، D، F، L، S، یا U استفاده می‌نمایند که معانی هر یک از این حروف به شرح زیر است :

C : ترانزیستور کم قدرت ــ فرکانس کارکم.

D : ترانزیستورقدرت ــ فرکانس کار کم

F : ترانزیستور کم قدرت ــ فرکانس کارزیاد

L : ترانزیستور قدرت ــ فرکانس کارزیاد

S : ترانزیستور کم قدرت که به صورت سوئیچ به کار می‌رود.

U : ترانزیستور قدرت، به صورت سوئیچ به کار می‌رود.

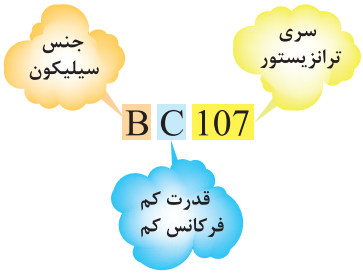

سه شماره بعد، نشان‌دهنده سری ترانزیستور است، که با استفاده از این سه شماره و جدول مشخصات، می‌توان مشخصات الکتریکی ترانزیستور را به دست آورد. برای مثال مشخصات ترانزیستور BC۱۰۷ در شکل ۳۱ـ۱۴ نشان داده شده است :

شکل ۳۱ـ۱۴ــ مشخصات ترانزیستور BC۱۰۷

CarGeek.Live

CarGeek.Live

همچنین برخی از مشخصات فنی ترانزیستور BF۴۸۰، ترانزیستور کم قدرت بوده، و جنس آن از سیلیسیم است و با فرکانس زیاد (۱GHZ) نیز می‌تواند کار کند. در این سیستم نام‌گذاری نوع ترانزیستور (NPN_PNP) از روی حروف ترانزیستور مشخص نیست.

نام‌گذاری به روش آمریکایی

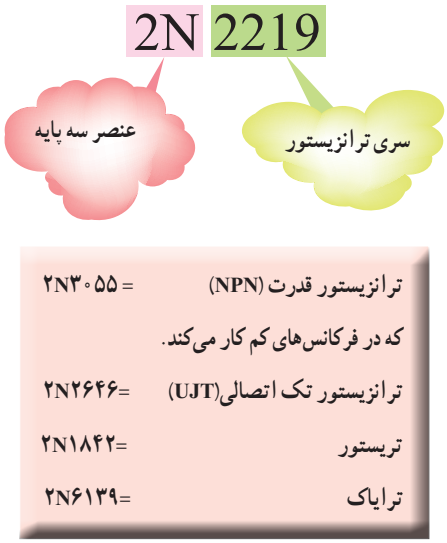

دراین روش نام‌گذاری، ترانزیستور و المان‌های ۳ قطبی را با حرف و عدد ۲N مشخص می‌کنند و تعدادی رقم را برای شماره سری به دنبال آن می‌آورند. حرف N و عدد۲ فقط المان‌های ۳ قطبی را از المان‌های ۲ قطبی (مانند دیود) مشخص می‌سازد. با توجه به شماره‌های بعدی که به دنبال آن می‌آورند و با توجه به جدول مشخصات المان‌ها، نوع المان و همچنین مشخصات الکتریکی آنها را باید به دست آورد. برای مثال مشخصات ترانزیستور ۲N۲۲۱۹ و چند المان سه قطبی را در شکل ۳۲ـ۱۴ مشاهده می‌کنید.

شکل ۳۲ـ۱۴ـ مشخصات ظاهری چندالمان سه قطبی

الگوی پرسش(ارزشیابی واحدیادگیری۱۴ از فصل پنجم) :

۱ ساختمان ترانزیستور را شرح دهید.

۲ بایاسینگ ترانزیستور را شرح دهید.

۳ درمورد انتخاب نام ترانزیستورتوضیح دهید.

۴ شمای مداری و معادل دیودی ترانزیستورNPN و PNP را رسم کنید.

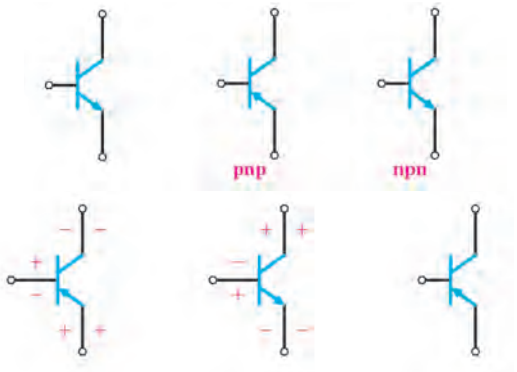

۵ پایه‌ها و جهت قراردادی جریان و ولتاژهای ترانزیستورهای شکل ۳۳ـ۱۴ را تعیین کنید.

شکل ۳۳ـ۱۴ـ مدار سؤال ۵

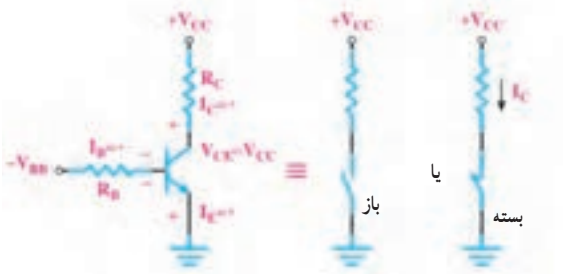

۶ ترانزیستور شکل ۳۴ـ۱۴ آیا معادل یک کلید باز است یا کلید بسته؟

شکل۳۴ـ۱۴ـ مدار سؤال ۶

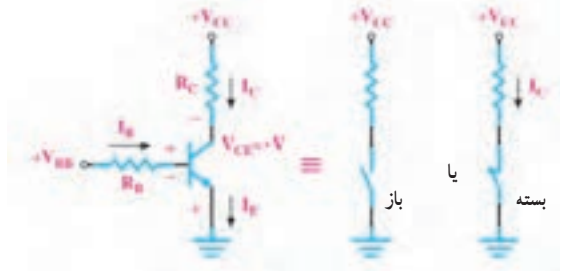

۷ ترانزیستور شکل۳۵ـ۱۴ معادل یک کلید باز است یا بسته؟

شکل۳۵ـ۱۴ـ مدار سؤال ۷

CarGeek.Live

CarGeek.Live

ارزشیابی شایستگی پودمان ۵ : الکترونیک و کاربرد آن

رشته تحصیلی : الکترونیک		پایه : دهم			سال تحصیلی : ۹۷ــ۱۳۹۶	
کد رشته : ۷۱۴۱۰		کد درس :			کد کتاب : ۲۱۰۲۷۵	
عنوان پودمان	تکالیف عملکردی (واحدهای یادگیری)	استاندارد عملکرد	نتایج ممکن	شاخص تحقق		نمره
پودمان ۵ : الکترونیک و کاربرد آن	۱ــ دیود و کاربرد آن	۱ــ مفاهیم و تعاریف دیود و ترانزیستور و ولتاژبندی آنها		بالاتر از حد انتظار	اجرای همهٔ بندها و ارائه موارد دیگری از کاربردهای دیود و ترانزیستور	۳
	۲ــ ترانزیستور و کاربرد آن	۲ــ انواع دیود		در حد انتظار	اجرای بند ۲، ۳ و ۴	۲
		۳ــ کاربردهای دیود		پایین‌تر از حد انتظار	اجرای فقط ۲ بند	۱
		۴ــ کاربردهای ترانزیستور				
نمره مستمر از ۵						
نمره شایستگی پودمان						
نمره پودمان از ۲۰						

ــ نمره شایستگی پودمان منحصراً شامل نمرات ۱، ۲ یا ۳ است.

ــ زمانی هنرجو شایستگی کسب می‌کند که در ارزشیابی پودمان حداقل نمره شایستگی ۲ را اخذ کند.

ــ حداقل نمره قبولی پودمان ۱۲ از ۲۰ است.

ــ نمره کلی درس زمانی لحاظ می شود که هنرجو در کلیه پودمان‌ها، شایستگی مورد نیاز را کسب نماید.

CarGeek.Live

CarGeek.Live

منابع و مآخذ مورد استفاده

۱ــ برنامه درسی رشته الکترونیک ــ دفتر تألیف کتاب‌های درسی فنی وحرفه‌ای و کاردانش ــ ۱۳۹۳

۲ــ اصول الکترونیک، گروپ، ترجمه احمد ریاضی، سید محمود صموتی، محمود همتایی دانشکده شهید شمسی‌پور

۳ــ فلوید توماس، اصول و مبانی مدارهای الکتریکی، مترجم مهرداد عابدی، انتشارات جهاد دانشگاهی، دانشگاه امیرکبیر

۴ــ اندرسن چارلز، دورهٔ جامع برق و الکترونیک، مترجم محمدرضا محمدی‌فر، انتشارات سپهر

۵ــ Electronic devices and Circuit theory by robert Boylestad Louis Nashilsky

۶ــ Ttransistor Fundamentals by Robert J Brite

۷ــ Transistor Circuit action by Henry C. Vealch

۸ــ Electronic Devices Electron Flow Version Flord

۹ــ مبانی برق کد ۳۵۸/۱۸ مؤلفان فریدون قیطرانی، عین‌اله احمدی ــ حسین مظفری ــ محمود همتایی ــ مسعود تجلی‌پور، انتشارات شرکت چاپ و نشر کتاب‌های درسی ایران ــ ۱۳۹۴

۱۰ــ مبانی الکتریسیته، کد ۶۰۴/۷، مؤلف شهرام خدادادی، شرکت چاپ و نشر کتاب‌های درسی ایران ــ ۱۳۹۴

۱۱ــ الکترونیک عمومی، مؤلفان ابوالقاسم جاریانی ــ فتح‌اله نظریان ــ محمود همتایی ــ سید محمود صموتی ــ شهرام نصیری سوادکوهی، ۱۳۹۴

۱۲ــ آزمایشگاه مجازی ۱، کد ۳۵۸/۳، مؤلفان مهین ظریفیان جولایی ــ سید محمود صموتی ــ محمود شبانی ــ سید علی صموتی، ۱۳۹۴، شرکت چاپ و نشر کتاب‌های درسی ایران

۱۳ــ آزمایشگاه مجازی ۲، کد ۴۶۶/۶، مؤلفان مهین ظریفیان جولایی ــ سید محمود صموتی ــ سید علی صموتی ــ محمود شبانی، ۱۳۹۴، شرکت چاپ و نشر کتاب‌های درسی ایران

۱۴ــ الکترونیک پایه، کد ۶۰۹/۱۷، مؤلفان فتح‌اله نظریان ــ سید محمود صموتی ــ شهرام نصیری سوادکوهی ــ فرشته داودی لعل‌آبادی ــ سهیلا ذوالفقاری، ۱۳۹۴، شرکت چاپ و نشر کتاب‌های درسی ایران

۱۵ــ الکترونیک عمومی، کد ۴۹۰/۵، مؤلفان سید محمود صموتی ــ شهرام نصیری سوادکوهی ــ یداله رضازاده ــ غلامحسین نصری ــ فتح‌اله نظریان، ۱۳۹۴، شرکت چاپ و نشر کتاب‌های درسی ایران

۱۶ــ برگه اطلاعات (Data sheet) انواع قطعات الکتریکی و الکترونیکی (بارگیری از اینترنت)

۱۷ــ کتاب اطلاعات (Data book) انواع قطعات الکتریکی و الکترونیکی (بارگیری از اینترنت)

۱۸ــ دستینه (Hand book) انواع مدارها و قطعات (بارگیری از اینترنت)

CarGeek.Live